www.konkur.in

۱– معنای چند واژه صحیح نیست؟

ناورد (پیکار)، منتشا (بی‌ارزش)، عیار (آزمون)، زهره (کیسه صفرا، مجازاً شجاعت)، متبلور (آشکار)، می‌تراود (می‌چکد)، پور (پدر)، زال (سپید موی)

۱) دو ۲) چهار ۳) یک ۴) سه

۲– هر دو واژهٔ کدام گزینه درست معنا شده‌اند؟

۱) خلاب (باتلاق)، کوپال (سپر آهنی)

۲) مقتضی (موجب)، ضجرت (ستیزه‌کاری)

۳) مداعبت (بیتوته کردن)، سودایی (دیوانه)

۴) سلوک (طریق)، آثار (خبر)

۳– املای هر دو ترکیب کدام گزینه صحیح است؟

۱) عبث و بیهوده، صورت و تندی ۲) شِعر محزِ خوب، نقّال آتشین پیغام

۳) تکبیرة الاحرام علف، شقاد و رستم ۴) هریوهٔ پاک آیین، عقده و بغض

۴– کدام بیت فاقد غلط املایی است؟

۱) هر زمان از رشک و غیرت پیش و پس / صد هزاران پاسبان است و هرس

۲) آن میر مطربان که ورا نام بلبل است / مست است و عاشق گل از آن است خوش هنین

۳) آثار خرد بی تو بود محمل و موقوف / اسباب هنر بی تو بود مشکل و مبهم

۴) به رغبت و به نشاط و به رقت و به نیاز / به گونه گونه مناجات مهر می‌افزود

۵– پدیدآورندگان چند اثر در کمانک مقابل آن نادرست ذکر شده است؟

«مسافرهای شب (جمال میرصادقی) ـ قصص‌الانبیا (حسین‌بن اسعد دهستانی) ـ تاریخ نبوی (عبدالرحیم تبریزی) ـ براده‌ها (سیدحسن حسینی) ـ تبسم‌های شرقی (سهیل محمودی) ـ انسان کامل (سعدالدین حمویی) ـ منطق‌الطیر (مولانا جلال‌الدین) ـ صوفیانه‌ها و عارفانه‌ها (ایرج افشار)»

۱) پنج ۲) سه ۳) چهار ۴) دو

۶– در کدام بیت هیچ یک از آرایه‌های «ایهام یا ایهام تناسب» وجود ندارد؟

۱) بی‌نوا چون بلبلم، بی‌برگ چون شاخ رزان / کز جمال گل بود، در مهرگان افتاده دور

۲) آن چنان کانداخت چشم بد مرا دور از رخت / باد چشم بد ز رویت آن چنان افتاده دور

۳) ما چو اشکیم از فراقش مانده در خون جگر / برکناری وز میان مردمان افتاده دور

۴) ما نمی‌بینیم عالم جز به نور طلعتت / گرچه از ماهی چو ماه از آسمان افتاده دور

Konkur.in

forum.konkur.in

www.konkur.in

۷– در همهٔ گزینه‌ها جملهٔ استثنایی مشهود است به‌جز:

۱) زندگی بی‌عشق یعنی دانه‌ای در زیر خاک / حیف از اوقاتی که بی‌شغل محبّت بگذرد

۲) افسوس که سی پارهٔ این ماه مبارک / از دست به یک بار چو اوراق خزان رفت

۳) می‌روی خندان و می‌گویی مبارک باد عید / همچو عید ما مبارک نیست عید هیچ کس

۴) ذکرش به خیر ساقی فرخنده فال من / کز در مدام با قدح و ساغر آمدی

۸– کدام گزینه با بیت زیر قرابت مفهومی دارد؟

«در آن کویر سوخته، آن خاک بی‌بهار / حتّی علف اجازهٔ زیبا شدن نداشت»

۱) همه به راه وطن داده جان خویش ز دست / همه به یاد وطن کرده خون خویش هدر

۲) قابیلیان بر قامت شب می‌تنیدند / هابیلیان بوی قیامت می‌شنیدند

۳) آه که بگشاد دست، باد خزان بر بها / آتش غم برفروخت، در دل مرغان زار

۴) در آن چمن که تو دیدی گلی به بار نماند / خزان درآمد و سرسبزی بهار نماند

۹– بیت کدام گزینه با بیت «گر برود جان ما در طلب وصل دوست / حیف نباشد که دوست، دوست‌تر از جان ماست» تقابل معنایی دارد؟

۱) نی‌ام پروانهٔ آتش که پرّ و بال خود سوزم / منم پروانهٔ سلطان که بر انوار می‌گردم

۲) امشب غنیمت دارمت، باشم غلام و چاکرت / فردا ملک بی‌هش شود هم عرض بشکافد قبا

۳) هستی‌ات در هست آن هستی نواز / همچو مس در کیمیا اندر گداز

۴) بی‌کرامت محو گردد جان اگر بیند که او / چون زر سرخ است خندان‌دل درون آن شرار

۱۰– در کدام گزینه، ابیات دوگانه تناسب مفهومی ندارند؟

۱) مزن بر سنگ پیش سخت‌رویان گوهر خود را / به هر آیینه تاریک منما جوهر خود را

من آنم که در پای خوکان نریزم / مر این قیمتی درّ لفظ دری را

۲) زبان در دهان ای خردمند چیست؟ / کلید درِ گنج صاحب‌هنر

هر آن کو نکورای و دانا بود / نه زیبا بود گر نه گویا بود

۳) ای حیات عاشقان در مردگی / دل نیابی جز که در دل‌بردگی

مرده و مرد را ز مرگ چه باک / جز دورنگی نشد ز مرد هلاک

۴) نیست جای خواب و آسایش گذرگاه جهان / تا به کی سازی به پهلو بستر بیگانه گرم

عمر برف است و آفتاب تموز / اندکی ماند و خواجه غرّه هنوز

۱۱– در چه دوره‌ای از عصر شعر نیمایی، شعر نو تغزلی گسترش یافت و زبان رمزگونه و ادبیات اجتماعی و حماسی که چندان خوشایند رژیم سلطنت نبود، رواج پیدا کرد؟

۱) اول ۲) دوم

۳) سوم ۴) چهارم

forum.konkur.in

www.konkur.in

۱۲– یکی از آرایه‌های مقابل کدام بیت، نادرست است؟

۱) گوشه‌گیران قفس را نکهت گلشن بس است / دیدهٔ کنعانیان را بوی پیراهن بس است (تلمیح، جناس)

۲) از دل پر خون تراوش کم کند اسرار عشق / پرده پوش راز گوهر سینهٔ دریا بس است (استعاره، کنایه)

۳) همچو طوق قمریان آغوش ما گستاخ نیست / جلوه‌ای از دور از آن سرو روان ما را بس است (واج‌آرایی،استعاره)

۴) خطّ عذار یار که بگرفت ماه از او / خوش حلقه‌ای است لیک به در نیست راه از او (ایهام، تشبیه)

۱۳– آرایه‌های: تضاد، ایهام، تناقض، تشخیص و حسن تعلیل، به ترتیب در کدام ابیات یافت می‌شود؟

الف) دلی کز خرمن شادی نشد یک دانه‌اش حاصل/ چنین در دام غم تا کی به بوی دانه بنشیند

ب) زان رو به کوی دوست گذارم نمی‌فتد/ بگرفت اشک دیدهٔ من رهگذار من

ج) چو تو برخیزی و از ناز خرامان گردی/ سرو بر طرف گلستان ز حیا بنشیند

د) در راه عشق، بُعد منازل حجاب نیست/ دوری گمان مبر که بود مانع وصال

هـ) حلقهٔ دام نجات است خم طرهٔ دوست/ وای بر حالت مرغی که در این دام نبود

۱) ب، الف، هـ ج، د
۲) ج، د، الف، هـ ب
۳) د، الف، هـ ج، ب
۴) د، ج، الف، ب، هـ

۱۴– در کدام بیت، تقدیم «مضاف‌الیه بر مضاف» صورت گرفته است؟

۱) درخت قد صنوبر خرام انسان را/ مدام رونق نوباوه‌ی جوانی نیست

۲) رونق عهد شباب است دگر بستان را/ می‌رسد مژده‌ی گل بلبل خوش‌الحان را

۳) بوستانی است مرا از گل و از روی کمال/ به سرا آمدی ای بلبل خوش‌گو بسرای

۴) گر تشنگان بادیه را جان به لب رسد/ تو خفته در کجاوه به خواب خوش اندری

۱۵– در منظومهٔ زیر، جملات اوّل، چهارم و پنجم به ترتیب چند جزئی است؟

«من دویدم در باغ / و کسی را دیدم / که به دستش سبدی خاطره داشت، / داشت در پای چناری غمگین، تخم آواز قناری می‌کاشت، / ناگهان شوق تپش در دل و جانم جوشید.»

۱) دو جزئی – سه جزئی با مفعول – دو جزئی

۲) دو جزئی – سه جزئی با مفعول – سه جزئی با متمّم

۳) سه جزئی با متمّم – چهار جزئی با متمّم و مفعول – دو جزئی

۴) سه جزئی با متمّم – چهار جزئی با متمّم و مفعول – سه جزئی با متمّم

سایت کنکور
Konkur.in

forum.konkur.in

www.konkur.in

۱۶- در کدام بیت «وابستهٔ مضاف‌الیه» اسم مرکّب است؟

۱) مـــــــــرغ دل صاحب‌نظران صید نکردی/ الّا به کمـــــــان مهرهٔ ابروی خمیده

۲) صبای روضهٔ رضوان ندانمت که چـــه بادی/ نسیم وعدهٔ جانان ندانمت که چه بویی

۳) من از این هر دو کمان خانهٔ ابروی تو چشم/ بـــــر نگیرم وگرم چشم بدوزند به تیر

۴) چـــــــون تو بتی بگذرد سرو قد سیم ساق/ هـــــر که در او ننگرد، مرده بود یا حقیر

۱۷- منظومهٔ زیر، با کدام بیت قرابت مفهومی دارد؟

«دست‌ها می‌سایم/ تا دری بگشایم/ بر عبث می‌پایم/ که به در کس آید»

۱) مشکل بود گرفتن چیزی ز دست خـلق/ دست کسی بگیر اگر دست مـــــی‌دهد

۲) هـــــــر چند شمع رهروانم چو آفتاب/ از احتیاط دست به دیوار مـــــــی‌کشم

۳) یا مـــــــرا یک روزگـــــاری دست ده/ یـــا کـــــه دست از روزگـــار من بدار

۴) نشسته‌ام در انتـــــظار این غبار بی‌سوار/ دریغ کز شبی چنین سپیده سر نمی‌زند

۱۸- کدام بیت با مفهوم کلّی منظومهٔ «خوان هشتم» تناسب ندارد؟

۱) نامردَم اگر زنم سر از مهر تـــو باز/ خـــواهی بکشم به هجر و خواهی بنـواز

۲) گـر کار جهان به زور بودی و نبرد/ مـــرد از ســـر نـــامرد بـــرآوردی گـرد

۳) هرکه بی‌باکی کند در راه دوسـت/ رهـــزن مـردان شد و نـــامـــرد اوست

۴) از آن بـی‌حمیّت ببـاید گـــریخت/ که نـــامردیش آب (آبرو) مردم بریخت

۱۹- مفهوم همهٔ ابیات با یکدیگر یکسان است، به‌جز:

۱) اشک است غمگسار دل داغ‌دیدگان / شبنم کند خنک جگر داغ لاله را

۲) دیده از اشک و دل از داغ و لب از آه پر است / عشق در هر گذری رنگ دگر می‌ریزد

۳) با اشک مگر آتش دل را بنشانیم / ما را که نصیب از تو به جز چشم تری نیست

۴) چه شکوه می‌کنی از اشک تلخ خود صائب / تو را شراب از این خوش‌گوارتر ندهند

۲۰- مفهوم بیت: «چون به دریا می‌توانی راه یافت/ سوی یک شبنم چرا باید شتافت»، در کدام بیت وجود ندارد؟

۱) قانع به رنگ و بوی گل بی‌وفا مشو/ بر روی آفتاب چو شبنم نظر گشا

۲) رخت بر بند از این خانهٔ ظلمانی خاک/ نور پاکی، وطنت نیست به جز عالم نور

۳) چه کند کز پی دوران نرود چون پرگار/ هر که در دایرهٔ گردش ایّام افتاد

۴) می‌توان بر توسن گردون به همّت شد سوار/ از چه سرگردان در این مشت غبار عالمی

سایت کنکور
Konkur.in

forum.konkur.in

www.konkur.in

۲۱- «کلّما أتذکّر کلام أبی، أُفکّر لحظةً و أخافُ من عاقبة أمری!»:

۱) هر زمان سخن پدرم را به خاطر می‌آورم، لحظاتی به فکر فرو می‌روم و از سرنوشت خود می‌ترسم!

۲) هربار حرف پدرم را به یاد می‌آورم، لحظه‌ای فکر می‌کنم و از سرانجام کار خودم می‌ترسم!

۳) هرگاه سخن پدرم را یادآوری می‌کنم، لحظه‌ای می‌اندیشم تا از سرنوشت کار ترسان شوم!

۴) هربار پدرم حرفی را به من تذکّر می‌دهد، لحظه‌ای می‌اندیشم و از سرانجام کار خودم می‌ترسم!

۲۲- «یجیب الجاهل قبل أن یُسمع کلام النّاس، فهو الّذی یحکم فی اُمور النّاس دون العلم!»: نادان ...

۱) قبل از این‌که سخن مردم شنیده شود پاسخ می‌دهد، پس او کسی است که در کارهای مردم، بدون علم داوری می‌کند!

۲) جواب می‌دهد قبل از آن‌که حرف مردم را کاملاً بشنود، پس او کسی است که کم‌تر از دانشش در کار مردم داوری می‌نماید!

۳) پیش از این‌که حرف‌های دیگران را بشنود، جواب می‌دهد، پس اوست که در کار مردم از روی نادانی حکم می‌کند!

۴) پاسخ حرف مردم را که شنیده نمی‌شود، می‌دهد، چه اوست که بی‌علم در کارشان حکم می‌کند!

۲۳- عیِّن الخطأ:

۱) «کان لکلّ من الأنبیاء معجزة و سبب الإختلاف فیها یعود إلی الدّهر،»: هر یک از پیامبران معجزه‌ای داشت و علت اختلاف در آن به روزگار باز می‌گشت،

۲) «علی سبیل المثال أظهر الله مقدرة موسی أمام السّحرة بعصاً سحریّة،»: به‌طور مثال، خداوند توانایی موسی را در برابر ساحران با عصایی سحرآمیز آشکار نمود،

۳) «ولکن حینَما نشاهد أنواعاً مختلفة من هذه المقدرات عند الرسل نتعجّب کثیراً،»: امّا زمانی‌که انواع گوناگونی از این توانایی‌ها را نزد فرستاده‌شدگان (پیامبران) مشاهده می‌کنیم، بسیار تعجّب می‌نماییم،

۴) «لأنَّ کلّ هذه سببها یعود إلی الرحمن و ما للإنسان شیء إلّا منحه الله إیّاهُ!»: چون همهٔ این علت‌ها به (خدای) رحمان باز می‌گردد و انسان چیزی ندارد مگر این‌که خداوند آن را به او بخشیده باشد!

۲۴- عیِّن المختلف فی المفهوم:

۱) مازالَ الحَسَدُ یَقتُلُ صاحِبَهُ!

۲) رشک می‌بردند شهری بر من و احوال من / کرد ضایع کار من این بخت بی اقبال من

۳) هر آن کس که دل تیره دارد ز رشک / مر آن درد را دور باشد پزشک

۴) لایَجتَمِعُ الحَسد و الایمانُ فی قَلب اِمرِیءٍ!

سایت کنکور
Konkur.in

۲۵- «باید به دختربچهٔ ستم‌دیده‌ای که در شهر می‌بینیم، کمک کنیم!»:

۱) الطّفلة المظلومة الّتی نشاهده فی المدینة یطلب المساعدة!

۲) لننصر الطّفل المظلوم الّذی فی المدینة و نشاهدها!

۳) هذا واجب علینا أن ینصر الطّفلة الّتی شاهدناها فی المدینة!

۴) علینا أن ننصر الطّفلة المظلومة الّتی نشاهد فی المدینة!

۲۶- «نه صفحه از درس دوم عربی را یک روز قبل از شروع ماه چهارم امسال مطالعه کرده بودم!»:

۱) قد قرأت الصفحة السّابعة من درس العربیّ الثانی فی یوماً قبل بدء الشهر الرّابع من هذه السنة!

۲) قبل بدء شهر رابع من هذه السنة کنت قد قرأت یومین سبع صفحات من درس العربیّ الاوّل!

۳) قبل بدء أربعة أشهر من هذه السنة کنت قد قرأت تسعة صفحات من درس العربیّ الثّانی!

۴) کنت قد قرأت تسع صفحات من درس العربیّ الثّانی یوماً قبل بدء الشهر الرّابع من هذا العام!

forum.konkur.in

www.konkur.in

منذ ۱۹۶۷ تشكلت فی المناطق الفلسطينية ثقافة جديدة هی ثقافة المواجهة و المقاومة و هذه الثقافة شكلت سلاحاً هاماً للشعب الفلسطينی فی معاركه الوطنية الحضارية من اجل الحرية و الاستقلال و استطاعت هذه الثقافة ان تغرس جذورها فی الارض الفلسطينية و فی اعماق الجماهير، هی استفادت من التوظيفات الفنية و الجمالية فی الأدب التقدمی الإنسانی المعاصر، و لها ادباء كانوا يدافعون عن هويّتهم فی انواع الكتابة الأدبيّة. انّ الثقافة الفلسطينية التی ولدت ونمت أمام المستكبرين فی ظلال احتلال هی ثقافة وطنية تمتلک رؤية فنية ناضجة تتفاعل مع الاحداث و الواقع و مشاعر الناس و احاسيسهم، ولذلک هی آية فی الاصالة و الإلتزام.

۲۷- «الثقافة ... إستفادت من الأدب الّذی ... للمقاومة أمام مستكبری العالم!». عيِّن الصّحيح للفراغين:

۱) الفلسطينيّة/ تمتلک رؤية فنيّة
۲) المقاومة / ولد منذ ۱۹۶۷
۳) الوطنيّة/ يتفاعل مع الواقع
۴) الجديدة فی فلسطين/ مسلّحةٌ

۲۸- عيِّن الصّحيح على حسب النّصّ:

۱) الادباء الفلسطينيّون يعارضون الأعداء خارج فلسطين ملتزمين!
۲) الثقافة الفلسطينيّة المعاصرة تحكی عمّا يوجد فی حياة الشّعب الفلسطينی!
۳) لم يدافع أحد عن هويّة الشّعب إلّا بالإستفادة من أنواع الكتابة الأدبيّة!
۴) لاينسی الفلسطينيّون أهميّة دور الأدباء فی تقدّم العلوم الدينيّة فی هذه الفترة!

۲۹- ثقافة المواجهة و المقاومة ...

۱) تشكّلت فی الإحتلال و يتأثر النّاس بها كثيراً!
۲) تسبّب تقدّم أنواع الكتابة الأدبيّة فی جميع المجالات!
۳) تغرس جذورها فی العالَم و هی تثبت إلتزامها!
۴) آية فی الأصالة لأنّها تدافع عن الحرّية و الإستقلال!

سایت کنکور
Konkur.in

۳۰- «إستطاعت هذه الثقافة ان تغرس جذورها فی الأرض الفلسطينية و فی أعماق الجماهير!»:

۱) الثقَافَةِ ـ تَغرِسَ ـ أعماقِ ـ الجَماهِيرِ
۲) تُغرَسَ ـ جُذُورُ ـ أعماقِ ـ الجَماهِيرَ
۳) تَغرسُ ـ الفلسطينيَّةِ ـ أعماقِ ـ الجَماهِيرِ
۴) إستَطاعَتْ ـ جُذُورَ ـ الأرضِ ـ أعماقِ

۳۱- «انّ الثقافة الفلسطينية الّتی ولدت و نمت أمام المستكبرين فی ظل الاحتلال هی ثقافة وطنية!»:

۱) الفلسطينيَّةَ ـ وَلَدَتْ ـ أمَامِ ـ ظلِّ
۲) الثّقَافَةُ ـ نَمتْ ـ الإحتِلالِ ـ ثقَافَةً
۳) وُلِدَتْ ـ أمَامَ ـ الإحتِلالِ ـ وَطنيَّةٌ
۴) نَمَتْ ـ أمَامِ ـ المُستكبِرينَ ـ ثقَافَةٌ

forum.konkur.in

www.konkur.in

۳۲- «التقدّمی»:

۱) إسم ـ مفرد مذکّر ـ جامد ـ منقوص / مجرور بحرف الجرّ بعلامة ظاهریّة للإعراب

۲) مشتق (مصدره: تقدّم) ـ معرب / مجرور بحرف جارّ بعلامة أصلیّة للإعراب

۳) مفرد مذکّر ـ معرّف بأل ـ صحیح الآخر / نعت و مجرور بالتّبعیّة

۴) جامد ـ معرب ـ نکرة ـ منصرف/ نعت و مجرور تقدیراً

۳۳- «کانوا»:

۱) فعل ـ للغائبینَ ـ مبنی ـ معتل / فعل و فاعله الضّمیر البارز؛ خبر مقدّم و مرفوع

۲) فعل ماض ـ مبنیّ/ فعل من الأفعال النّاقصة و إسمه ضمیر «واو» البارز

۳) للغائبینَ ـ مزید ثلاثی / فعل من النّواسخ؛ نعت و مرفوع محلّاً

۴) ماضٍ ـ معتلّ / فعل و إسمه الضّمیر البارز؛ جملة وصفیة و منصوب بالإعراب المحلّی

۳۴- فی أیّ جملة جاء «ما» موصولاً:

۱) قالَ أبی: ما ذهبَ أمّک إلی السّوق حتّی الآن!

۲) اللّهمّ أنزل علینا ما ترضی لأنّک علیم جداً!

۳) أیّها النّاس ما تزرع فی الدّنیا تحصد فی الآخرة!

۴) ما نوع الأطعمة الّتی تأکلین لحفظ صحّتک!

۳۵- عیِّن ما لیسَ فیه من العلامات الفرعیّة للإعراب:

۱) یُشاهد الوالدان بعض الرّجال فی المزرعة!

۲) هل تسافرین مع أُسرتک إلی الجیلان؟!

۳) نشتری المصابیح الجمیلة لمساجد البلد!

۴) المؤمنات لا یُبطلن صدقاتهنّ بالمنّ و الأذی!

۳۶- عیِّن نائب الفاعل:

۱) ﴿و لو شاءَ الله لجَعَلکم أُمّة واحدة و لکن یُضلّ من یشاء﴾

۲) کأنّ إرضاء جمیع النّاس غایة لاتُدرک فلا نحاول حتّی نُرضیهم!

۳) ﴿فادخُلوا أبواب جهنَّم خالدین فیها فلبئسَ مَثوی المُتکبّرینَ﴾

۴) بعض النّاس یُحبّون أن یُطالعوا کتباً نافعة لمدّة طویلة!

۳۷- عیِّن ما لیس فیه مفعول‌به ثانٍ:

۱) نسمّی هذا المعلّم عادلاً لأنّه یقوم بأداء حقّ التّلامیذ بدقّة!

۲) جعل النّاس بهلولاً مسؤولاً عن بناء مسجد و هو لم یَبْنِ شیئاً!

۳) أکل الطّفل تفّاحاً حریصاً علی الفواکه و أنا أنظر إلیه مسروراً!

۴) کنّا نحسبک غافلاً عن الامتحان و لکنّک کنت جاهلاً عن موعده!

۳۸- عیِّن ما لیس فیه أُسلوب الشّرط:

۱) ﴿فَمن یعمل مثقالَ ذرّةٍ خیراً یَرَه﴾

۲) ینتفع بالتّجارب من یعتبر منها و یهتمّ بعمل بها!

۳) مَن بادَرَ الصّید مَع الفجر قَنَص فابتدر سعیک!

۴) و مَن إستفاد ممّا بُنی علی العقل یَصِلْ إلی غایته!

forum.konkur.in

www.konkur.in

۳۹- عیِّن ما لیس فیه المفعول فیه:

۱) لا یَنسَی المؤمن الیوم أعماله الیومیّة!

۲) أُحِبُّ هذه الأیّام أن أُساعِد الضُّعفاء!

۳) ما أردت إلّا الیوم الّذی ذهبتُ فیه إلی المدرسة!

۴) ﴿و ما تُقَدِّموا لأنفسکم مِن خیرٍ تَجدوهُ عند الله﴾

۴۰- عیِّن النعت فی محل الرفع:

۱) إنّ المحمّد کان من عبادنا المخلصین!

۲) قرأت دروس المدرسة قراءة عمیقة!

۳) فی طریقی زرت قریة ما کان فیها أحد!

۴) عندی کنز ذهبیّ لایوجد مثله أبدا!

۴۱- مطابق با آیات قرآن کریم «داشتن پاداش نزد پروردگار» حاصل توجه به کدام یک از مفاهیم زیر می‌باشد؟

۱) مصون بودن از گناه و ایمان به خداوند

۲) اطاعت از خدا و رسول و اولی الامر

۳) ایمان به توحید و معاد به عنوان اولین و دومین معیار تمدن اسلامی

۴) استفاده از زینت‌های دنیوی در عین توجه به آخرت به عنوان معیار «اعتدال گرایی» از معیارهای تمدن اسلام

۴۲- آیهٔ شریفهٔ «قال موسی لقومه استعینوا باللّه و اصبروا انَّ الارض للّه ...» به کدام مفهوم اشاره دارد و در راستای کدام‌یک از حوزه‌های برنامهٔ رسیدن به تمدن اسلامی است؟

۱) تأکید بر محتوای عقلانی و خردمندانهٔ دین در ذیل حضور مؤثر و فعال در جامعهٔ جهانی

۲) تقویت ایمان و اراده در ذیل تقویت توانایی‌های فردی

۳) تقویت عزت نفس عمومی در ذیل تقویت بنیان‌های جامعهٔ خود

۴) همراه کردن دیگران با خود در ذیل تقویت بنیان‌های جامعهٔ خود

۴۳- بیان این نکته که «بهشتیان تنها به اعمال و کردار خود متکّی نیستند» از دقّت در پیام کدام آیهٔ شریفه مفهوم می‌گردد؟

۱) «الّذی اعطی کلّ شیء خلقه ثم هدی»

۲) «رسلاً مبشرین و منذرین لئلایکون للنّاس علی اللّه حجة بعد الرُّسل»

۳) «انّا انزلنا علیک الکتاب للنّاس بالحقّ فمن اهتدی فلنفسِه»

۴) «قالوا الحمد للّه الّذی هدانا لهذا و ما کنّا لنهتدی لولا ان هدانا اللّه»

۴۴- «عصمت پیامبران در تعلیم و تبیین تعالیم دین» چه ره‌آوردی را به دنبال داشته است ؟

۱) عدم انحراف در تعالیم الهی – جلب اعتماد مردم به دین

۲) عدم گمراهی و انحراف مردم – جلب اعتماد مردم به دین

۳) عدم انحراف در تعالیم الهی – سرمشق گرفتن مردم از ایشان

۴) عدم گمراهی و انحراف مردم – سرمشق گرفتن مردم از ایشان

۴۵- «رسایی در معنا» و «رسایی تعبیرات» به ترتیب مربوط به کدام یک از جنبه‌های اعجاز قرآن کریم می‌باشند؟

۱) لفظی – محتوایی ۲) محتوایی – لفظی ۳) لفظی – لفظی ۴) محتوایی – محتوایی

forum.konkur.in

www.konkur.in

۴۶– در آیات قرآن کریم عامل خروج از «ضلال مبین» مربوط به کدام یک از حوزه‌های رسالت پیامبر اکرم (ص) می‌باشد؟

۱) مهربانی و رأفت با مردم
۲) تعلیم و تبیین تعالیم وحی
۳) اجرای قوانین الهی از طریق ولایت بر جامعه
۴) ولایت معنوی

۴۷– توالی اسامی امامان را می‌توان در کدام‌یک از احادیث یافت و حدیث شریف «لا ضرر و لا ضرار فی الاسلام» بیانگر کدام یک از راه‌های پاسخ‌گویی به نیازهای زمان است؟

۱) منزلت و سلسة الذّهب – اختیارات حاکم و نظام اسلامی
۲) جابر و سلسلة الّذهب – وجود قوانین تنظیم کننده
۳) جابر و غدیر – وجود قوانین تنظیم کننده
۴) منزلت و غدیر – اختیارات حاکم و نظام اسلامی

۴۸– چه کسانی در قرآن کریم بهترین مخلوقات خوانده شده‌اند؟

۱) «مَن أراد الآخرة و سعی لها سعیها»
۲) «الّذین یعملون الصّالحات»
۳) «الّذین آمنوا و عملوا الصّالحات»
۴) «من آمن باللّه و الیوم الآخر و عمل صالحا»

۴۹– جعل روایات پس از رحلت حضرت رسول (ص) تابع کدام عوامل بود؟

۱) منع نوشتن احادیث – تفسیر آیات قرآن توسط برخی عالمان وابسته به قدرت
۲) تحریف در معارف اسلامی - تفسیر آیات قرآن توسط برخی عالمان وابسته به قدرت
۳) منع نوشتن احادیث – نیاز حاکمان ستمگر به توجیه موقعیت خود
۴) تحریف در معارف اسلامی - نیاز حاکمان ستمگر به توجیه موقعیت خود

۵۰– بر اساس آیهٔ شریفهٔ «فبما رحمة من الله لنت لهم ...» خداوند به پیامبر اکرم (ص) می‌فرماید پس از مشورت با مردم، چه کاری را انجام دهد؟

۱) «فاعف عنهم»
۲) «فَاستقم کما امرت»
۳) «فاذا عزمت»
۴) « استغفر لهم»

۵۱– چرا برقراری حکومت اسلامی در عصر غیبت کبری ضرورت دارد؟

۱) اجرای احکام اسلامی- جلوگیری از هرج و مرج
۲) اجرای احکام اسلامی- ایجاد آمادگی برای ظهور
۳) برقراری حکومت عدل جهانی- جلوگیری از هرج و مرج
۴) برقراری حکومت عدل جهانی- ایجاد آمادگی برای ظهور

سایت کنکور
Konkur.in

forum.konkur.in

www.konkur.in

۵۲– مقصود امام رضا (ع) از انتخاب نحوهٔ بیان خاص حدیث «سلسلة الذهب» چه بود؟

۱) پس از اعتقاد به توحید در خالقیت نوبت به سایر اقسام آن یعنی توحید در ربوبیت خواهد رسید.

۲) اگر احادیث به شکل خاص مطرح شوند قابلیت ماندگاری در ذهن مردم را دارند.

۳) توحید تنها یک لفظ و شعار نیست، بلکه باید در زندگی اجتماعی ظاهر شود.

۴) زندگی اجتماعی انسان‌ها، پس از تعاون و همکاری امکان‌پذیر خواهد بود.

۵۳– راه تعالی جامعهٔ اسلامی از دیدگاه پیامبر اسلام (ص) چیست و چه چیزی موجب شکسته شدن سدّ جاهلیت و خرافه‌گرایی شد؟

۱) پناه بردن به عبادتگاه‌ها و رها شدن از تنگناهای مادی- حضور در جوامع مترقی و سفر برای کسب علم

۲) تلاش برای زندگی دنیوی در عین توجه به رستگاری اخروی- حضور در جوامع مترقی و سفر برای کسب علم

۳) پناه بردن به عبادتگاه‌ها و رها شدن از تنگناهای مادی- دعوت قرآن به خردورزی و تشویق دائمی پیامبر (ص)

۴) تلاش برای زندگی دنیوی در عین توجه به رستگاری اخروی-دعوت قرآن به خردورزی و تشویق دائمی پیامبر (ص)

۵۴– برنامه‌ای که ما را در راه دستیابی به هدف بزرگ تلاش برای جامعه و تمدن آرمانی اسلام یاری نماید، باید چه خصوصیاتی داشته باشد؟

۱) روش درست تبلیغ را بیان کند و در گام نخست با مطالعهٔ برنامه، به پرسش‌های افراد پاسخ صحیح دهد.

۲) ما را به سطح لازم از توانمندی ارتقا دهد و قدرت لازم برای ایفای نقش در جهان کنونی را به ما ببخشد.

۳) زمینهٔ پیشرفت علمی را برای استقلال فراهم سازد و هنگام برتری بیگانگان ما را در کسب علم یاری نماید.

۴) رسالت متعالی را برای همهٔ دوستان و دشمنان تبیین نماید تا آنان نیز به مسئولیت خود آگاه شوند و پشتیبان آن گردند.

۵۵– وعدهٔ قطعی خداوند به اهل ایمان همراه با عمل صالح چیست؟

۱) «یَعْبُدونَني لا یُشْرِکونَ بي شَیْئاً»

۲) «وَ نَجعَلَهُم أئمَّةً وَ نَجعَلَهُمُ الوَارِثینَ»

۳) «لِیُظهرهُ عَلَی الدینِ کُلِّهِ وَ لَو کَرِهَ المُشرکونَ»

۴) «لَیَسْتَخْلِفَنَّهُمْ فِي الْأَرْضِ کَمَا اسْتَخْلَفَ الَّذینَ مِنْ قَبْلِهِمْ»

۵۶– مردم جامعهٔ اسلامی در عین حال که برای آخرت تلاش می‌کنند، چه چیزی را فراموش نمی‌کنند و پیام کدام آیه، بیانگر آن است؟

۱) از زیورهای دنیا غافل نیستند- «اعلَموا أنَّما الحیاةُ الدُّنیا لَعِبٌ وَ لَهوٌ وَ زینَةٌ وَ تَفاخُرٌ بَینَکُم . . .»

۲) از زیورهای دنیا استفاده می‌کنند- «قُل مَن حَرَّمَ زینةَ اللهِ الّتی أخرَجَ لِعبادِهِ وَ الطَّیِّباتِ مِنَ الرِّزقِ . . .»

۳) از رزق پاکیزهٔ آخرت بی‌بهره نیستند- «قُل مَن حَرَّمَ زینةَ اللهِ الّتی أخرَجَ لِعبادِهِ وَ الطَّیِّباتِ مِنَ الرِّزقِ . . .»

۴) از گرفتاری در لعب و لهو دنیا در امان باشند- «اعلَموا أنَّما الحیاةُ الدُّنیا لَعِبٌ وَ لَهوٌ وَ زینَةٌ وَ تَفاخُرٌ بَینَکُم . . .»

۵۷– در آیهٔ شریفهٔ «رُسُلاً مُبَشِّرِینَ وَ مُنْذِرِینَ لِئَلَّا یَکُونَ لِلنَّاسِ عَلَی اللهِ حُجَّةٌ بَعْدَ الرُّسُل وَ کَانَ اللهُ عَزیزاً حَکیماً» به ترتیب، کدام مفاهیم به دست می‌آید؟

۱) ارسال حجت نهان و اختیاری بودن هدایت

۲) اتمام حجت بر انسان و بهره‌مندی از حجت الهی

۳) ارسال حجت نهان و بهره‌مندی از حجت الهی

۴) اتمام حجت بر انسان و اختیاری بودن هدایت

forum.konkur.in

www.konkur.in

۵۸– بزرگ‌ترین نیروی محرکه برای پیمودن راه و گذر از گردنه‌های سخت، کدام است؟

۱) همراه کردن دیگران با خود
۲) استحکام بخشیدن به نظام
۳) تقویت عزت نفس عمومی
۴) تلاش برای پیشگام شدن در علم

۵۹– با توجه به آیهٔ شریفهٔ «یَا أَیُّها الرَّسُولُ بَلِّغ مَا أُنزِلَ إِلَیکَ مِن رَبِّکَ وَ إِن لَم تَفعَل فَمَا بَلَّغتَ رِسَالَتَهُ . . .» اهمیت این فرمان در کدام جمله است و خداوند به پیامبر اکرم (ص) وعده می‌دهد که او را از چه چیزی، حفظ خواهد کرد؟

۱) «مَا أُنزِلَ إِلَیکَ مِن رَبِّکَ»- سرکشی‌های قوم کافرین
۲) «مَا أُنزِلَ إِلَیکَ مِن رَبِّکَ»- خطرات احتمالی منافقان
۳) «فَمَا بَلَّغتَ رِسَالَتَهُ»- سرکشی‌های قوم کافرین
۴) «فَمَا بَلَّغتَ رِسَالَتَهُ»- خطرات احتمالی منافقان

۶۰– اهل کتاب شرط هدایت یافتن را چه می‌دانستند و پیامبر اکرم (ص) چه پاسخی به آن‌ها دادند؟

۱) «کونُوا هُوداً أو نَصَارَی»- «بَل مِلَّةَ إبراهیمَ حَنیفاً»
۲) «کونُوا هوداً أو نَصَارَی»- «اللهُ أعلَمُ حَیثُ یَجعَلُ رسالَتَهُ»
۳) «ما وَصَّینَا به إبراهیمَ وَ موسَی و عیسی»- «بَل مِلَّةَ إبراهیمَ حَنیفاً»
۴) «ما وَصَّینَا به إبراهیمَ وَ موسَی و عیسی»- «اللهُ أعلَمُ حَیثُ یَجعَل رسالَتَهُ»

61- A: Where are the letters I put on the desk?

B: I …and took them to the post office.

1) picked up letters
2) picked letters up
3) picked them up
4) picked up them

62- Becoming a successful football player in real life isn't as easy as it seems. It takes lots of … .

1) action
2) part
3) practice
4) skill

63- Unlike the previous edition, the necessary results of the first three articles are … at the end of the chapter.

1) summarized
2) observed
3) concentrated
4) explored

forum.konkur.in

www.konkur.in

64- Psychologists are trying to find a solution to the process of getting into … habits such as smoking too much.

1) scientific
2) addictive
3) reasonable
4) irrelevant

65- Some movies have been forbidden on the … of not being completely proper for kids.

1) basis
2) reason
3) fact
4) event

Education is the process of teaching or learning, especially in a school or college, or the knowledge that you get from this. Education is the most important factor which plays a great …(66)… in the development of a/ an …(67)… as well as a country. Nowadays, it has become a vital factor for the future brightness of the new generation of any society. Education …(68)… lives of everyone in positive ways and teaches us to solve any big or small problem in life. Even after the public …(69)… of the necessity of education for everyone, the percentage of education is still not the same in different …(70)… of the country.

66- 1) habit 2) role 3) effect 4) pace

67- 1) individual 2) explanation 3) committee 4) friendship

68- 1) refers 2) occurs 3) influences 4) admires

69- 1) consciousness 2) amount 3) preparation 4) denial

70- 1) values 2) reasons 3) services 4) areas

71- The refrigerator is full of fruit and vegetables. My father … to the store.

1) must go
2) should go
3) should have gone
4) must have gone

72- We were having … lot of fun at the party that I didn't want it to finish.

1) so
2) too
3) such a
4) much a

سایت کنکور
Konkur.in

forum.konkur.in

www.konkur.in

Many are surprised to learn that Antarctica is nearly twice the size of the United States. The name Antarctica was created to mean "opposite to the Arctic." It is just that in many ways. Antarctica is a high, ice-covered landmass. In the Arctic the landmasses are grouped around the ice-covered Arctic Ocean.

Largely because of this difference, the climate of the two areas is very different .

Antarctica is the coldest area in the world. On the average it is about 30 degrees colder than the Arctic. At the South Pole, nearly 10,000 feet high, monthly average temperatures run well below zero. Only in regions near the ocean do temperatures sometimes rise about freezing in the summer (December to March). In contrast, near the North Pole monthly average temperatures often rise above freezing.

At both poles, daily temperatures may drop far below the monthly average. At the American South Pole Station, winter temperatures sometimes fall below -100 degrees Fahrenheit. Elsewhere, on higher parts of the south polar region, even lower temperatures are recorded. A temperature of -127 degrees Fahrenheit was measured in August 1960. It is the world's record low temperature.

Partly because of this climate difference, the land animals and plants of the two regions are very different.

73- It can be concluded from the passage that there are many people who … .

1) think there is no Antarctica
2) cannot imagine how cold Antarctica is
3) do not know how great in size Antarctica is
4) do not have a clear idea about the landmasses in Antarctica

74- By the phrase "this difference" in paragraph 2, the author refers to a difference in … .

1) size
2) physical features
3) climate
4) geography

75- Which of the following is NOT true about the climate in Antarctica, according to the passage?

1) On the average, it is colder than the Arctic region.
2) It doesn't have the same average temperature all over.
3) It is the coldest place in the world after the Arctic region.
4) In some parts of it, temperatures sometimes rise about freezing in the summer.

76- The passage most probably continues with a discussion of … .

1) why animals and plants are rare in cold regions
2) the effect of the climate on plant and animal life
3) how animals and plants adapt themselves to their environment
4) some differences between Antarctica and Arctic in relation to animal and plant life

forum.konkur.in

www.konkur.in

Leonardo da Vinci was born in 1452 in the area of Florence, Italy. He did many things. He was a scientist, inventor, musician, mathematician, and architect. He knew about animals and plants, too. He could do many things well. Leonardo was famous for his painting. He painted the Mona Lisa and The Last Supper. They are his most famous paintings, and many people know about them. He started working on The Last Supper in 1495 in Milan and finished it in 1498. He started working on the Mona Lisa in 1503 in Italy and finished it a short time before he died. It is now in France. Leonardo's paintings were very good. He understood how human bodies worked. Besides, he knew how happy or sad people looked because he knew how emotion looked on people's faces. Since he understood nature, light, and shadow, his paintings looked real. Leonardo had many ideas for inventions. He drew plans for a helicopter as well as a tank. He even had an idea for a calculator. He had an idea for making solar power, which is power that comes from the sun. Leonardo lived at the same time as Michelangelo and Raphael. He was 27 years older than Michelangelo and 31 years older than Raphael. Leonardo died in 1519.

77- According to the passage, which of the following was Leonardo NOT good at?

1) Art
2) Biology
3) Chemistry
4) Psychology

78- What does the word "them" in line 4 refer to?

1) Many people
2) Animals and plants
3) All Leonardo's paintings
4) Mona Lisa and The Last Supper

79- Which of the following can be concluded from the passage?

1) Mona Lisa took a longer time to finish than The Last Supper.
2) Leonardo painted Mona Lisa when he was still young.
3) Leonardo finished Mona Lisa in a short time.
4) Leonardo painted Mona Lisa in France.

80- Which of the following do we understand about Leonardo?

1) He never thought of inventing something that could be used during war time.
2) He was interested in finding ways of obtaining energy from the sun.
3) He was aware of all natural elements when he made an invention.
4) He died when the famous artist Michelangelo was only 27.

سایت کنکور
Konkur.in

forum.konkur.in

www.konkur.in

۸۱- صفحهٔ دایره‌ای‌شکل عقربه‌دار، با ۵ رنگ سفید، آبی، قرمز، سبز و زرد، به‌ترتیب از راست به چپ با زاویه‌های ۸۰°، ۱۱۰°، ۵۰°، ۹۰° و ۳۰° رنگ‌آمیزی شده است. با چرخش تصادفی، با کدام احتمال، عقربه در ناحیهٔ سبز قرار می‌گیرد؟

۱) $\frac{۱}{۱۲}$ ۲) $\frac{۲}{۹}$ ۳) $\frac{۱}{۴}$ ۴) $\frac{۱}{۵}$

۸۲- از ۱۲ لیوان موجود در یک جعبه، ۴ تا شکسته است. اگر دو لیوان از بین آن‌ها به تصادف برداریم، با کدام احتمال هر دو لیوان شکسته است؟

۱) $\frac{۱}{۲۲}$ ۲) $\frac{۱}{۱۱}$ ۳) $\frac{۳}{۲۲}$ ۴) $\frac{۲}{۱۱}$

۸۳- می‌خواهیم از بین اعداد طبیعی کوچک‌تر از ۲۱، دو عدد به تصادف انتخاب کنیم. احتمال این‌که هر دو عدد زوج باشند، کدام است؟

۱) $\frac{۷}{۳۸}$ ۲) $\frac{۷}{۱۸}$ ۳) $\frac{۹}{۳۸}$ ۴) $\frac{۱۱}{۱۸}$

۸۴- از ۱۲ بار پرتاب یک تاس ۳ بار عدد ۵ رو شده است. احتمال نظری رو شدن عدد ۵ با تخمین احتمال تجربی رو شدن عدد ۵ چه‌قدر اختلاف دارد؟

۱) $\frac{۱}{۱۲}$ ۲) $\frac{۵}{۱۲}$ ۳) $\frac{۱}{۴}$ ۴) $\frac{۱}{۲}$

۸۵- از مجموعهٔ $A=\{۱,۲,۳,۴,۵\}$، دو عدد متمایز به تصادف انتخاب می‌کنیم. احتمال آن‌که مجموع دو عدد فرد باشد، کدام است؟

۱) $\frac{۳}{۵}$ ۲) $\frac{۱}{۲}$ ۳) $\frac{۳}{۱۰}$ ۴) $\frac{۲}{۵}$

۸۶- یک تاس و یک سکه را با هم پرتاب می‌کنیم. احتمال آن‌که تاس بزرگ‌تر از ۴ و سکه رو بیاید، کدام است؟

۱) $\frac{۱}{۲}$ ۲) $\frac{۱}{۸}$ ۳) $\frac{۱}{۶}$ ۴) $\frac{۱}{۴}$

۸۷- ۶ مهرهٔ سفید و ۴ مهرهٔ سیاه داخل ظرفی قرار دارند. اگر یک مهره به تصادف از بین آن‌ها بیرون آوریم، با کدام احتمال این مهره سفید است؟

۱) $\frac{۲}{۳}$ ۲) $\frac{۳}{۴}$ ۳) $\frac{۳}{۵}$ ۴) $\frac{۲}{۵}$

۸۸- کارمندان اداره‌ای مطابق جدول زیر دسته‌بندی شده‌اند. اگر کارمندی به تصادف از بین کارمندان این اداره انتخاب شود، با کدام احتمال، کارمند مردی با سن بیش‌تر از ۴۰ سال است؟

جنسیت / سن	زن	مرد
کم‌تر از ۴۰ سال	۶۳	۳۷
بیش‌تر از ۴۰ سال	۵۵	۴۵

۱) $\frac{۹}{۴۰}$ ۲) $\frac{۹}{۲۰}$ ۳) $\frac{۸}{۴۵}$ ۴) $\frac{۴۵}{۸۲}$

۸۹- از کیسه‌ای که در آن ۵ مهرهٔ سفید و ۳ مهرهٔ سیاه وجود دارد، سه مهره به تصادف، هم‌زمان خارج می‌کنیم. احتمال آن‌که حداقل دو مهرهٔ انتخاب شده سیاه باشد، چه‌قدر است؟

۱) $\frac{۱}{۳}$ ۲) $\frac{۳}{۴}$ ۳) $\frac{۲}{۷}$ ۴) $\frac{۵}{۸}$

۹۰- سکه‌ای سالم را ۶۰ بار پرتاب کرده‌ایم و ۳۲ بار رو ظاهر شده است. قدرمطلق تفاضل تخمین احتمال تجربی و احتمال نظری رو شدن سکه در این آزمایش چه‌قدر است؟

۱) $\frac{۱}{۱۲}$ ۲) $\frac{۱}{۸}$ ۳) $\frac{۱}{۱۵}$ ۴) $\frac{۱}{۳۰}$

۹۱- ساده شدهٔ عبارت $A=\left|۲-\sqrt{۳}\right|+\sqrt{۳}+\frac{۴\frac{۱}{۲}-\frac{۱}{۳}}{\frac{۱}{۲}+\frac{۱}{۳}}$ کدام است؟

۱) ۳ ۲) $۳+۲\sqrt{۳}$ ۳) ۷ ۴) $۷-۲\sqrt{۳}$

۹۲- اگر $A=\{x|x\in N\ ,\ x<۱۰\}$ ، $B=\{۲x+۱|x\in A\}$ باشد، مجموعهٔ $A-B$ چند عضو دارد؟

۱) ۵ ۲) ۳ ۳) ۴ ۴) صفر

forum.konkur.in

www.konkur.in

۹۳- حاصل عبارت $A=\left(1\frac{1}{2}\right)^{5}\times(0/09)^{-3}\times(\frac{9}{25})^{3}\times 4^{2}$ کدام است؟

۱) $(\frac{3}{2})^{6}$ ۲) 3^{5} ۳) 15^{5} ۴) 6^{5}

۹۴- اگر مجموعهٔ $A\cup B$ دارای ۱۰ عضو، مجموعهٔ A دارای ۷ عضو و مجموعهٔ $A-B$ دارای ۴ عضو باشد، مجموعهٔ $A\cap B$ چند عضو دارد؟

۱) ۳ ۲) ۲ ۳) ۴ ۴) ۱

۹۵- حاصل عبارت $A=(1-x)(1+x)(x^{2}+1)$ به ازای $x=-2$ کدام است؟

۱) ۱۵ ۲) -15 ۳) ۱۷ ۴) -17

۹۶- حاصل عبارت $\frac{\sqrt{12}-\sqrt{125}+\sqrt{27}}{\sqrt{5}-\sqrt{3}}$ کدام است؟

۱) $\frac{1}{5}$ ۲) $-\frac{1}{5}$ ۳) ۵ ۴) -5

۹۷- معادلهٔ خطی با شیب ۳ که از نقاط $(1,a)$ و $(a,-1)$ می‌گذرد، کدام است؟

۱) $y=3x+7$ ۲) $y=3x-\frac{5}{2}$ ۳) $y=3x-1$ ۴) $y=3x+3$

۹۸- سه نقطهٔ $A=\begin{bmatrix} x+1 \\ 2 \end{bmatrix}$، $B=\begin{bmatrix} 4 \\ 5 \end{bmatrix}$ و $C=\begin{bmatrix} 2x \\ 3 \end{bmatrix}$ روی یک خط راست قرار دارند. شیب خط AB کدام است؟

۱) $\frac{3}{2}$ ۲) ۲ ۳) $\frac{5}{2}$ ۴) ۳

۹۹-

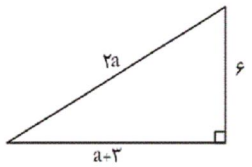

در مثلث روبه‌رو، سینوس زاویهٔ حادهٔ بزرگ‌تر، کدام است؟

۱) ۰/۴ ۲) ۰/۶

۳) ۰/۸ ۴) ۰/۵

۱۰۰- حاصل عبارت $A=\frac{\sin^{2}35^{\circ}+\sin^{2}55^{\circ}}{\sin 30^{\circ}-\tan 60^{\circ}}$، کدام است؟

۱) $\frac{-1+\sqrt{3}}{2}$ ۲) $-\frac{2+4\sqrt{3}}{11}$ ۳) $\frac{1+2\sqrt{3}}{11}$ ۴) $\frac{1-\sqrt{3}}{2}$

۱۰۱-

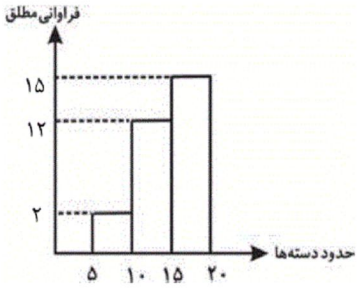

نمودار مستطیلی یک جدول فراوانی مانند شکل زیر است. مساحت زیر نمودار چندبر فراوانی متناظر این داده‌ها، کدام است؟

۱) ۱۰۰

۲) ۱۵۰

۳) ۱۴۵

۴) ۱۲۰

سایت کنکور
Konkur.in

forum.konkur.in

www.konkur.in

۱۰۲- اگر از همهٔ داده‌های ۲,۵,x,۱۰ یک واحد کم کنیم، میانگین اعداد حاصل برابر ۵ خواهد شد. واریانس داده‌های ۲,۵,x,۱۰ کدام است؟

۱) $\frac{۵}{۲}$ ۲) ۱۷ ۳) $\frac{۱۷}{۲}$ ۴) $\frac{۱۷}{۴}$

۱۰۳- ضریب تغییرات داده‌های ۴ ، ۵ ، ۶ ، ۸ ، ۱۲ کدام است؟

۱) $\frac{۲\sqrt{۲}}{۷}$ ۲) $\frac{\sqrt{۲}}{۷}$ ۳) $\frac{۲}{۷}$ ۴) $\frac{۸}{۷}$

۱۰۴- جدول توزیع فراوانی زیر، چهار دسته با طول مساوی دارد. مقدار $a+b+c+d$ کدام است؟

مرکز دسته	دسته‌ها
e	$[۲,a)$
b	$[x,۶)$
c	$[y,z)$
f	$[z,d]$

۱) ۱۸

۲) ۲۶

۳) ۳۰

۴) ۳۲

۱۰۵- نوع کدام متغیر زیر کمی پیوسته است؟

۱) وضعیت تأهل کارمندان یک شرکت

۲) رنگ اتومبیل‌های موجود در یک نمایشگاه اتومبیل

۳) مقاومت یک ترانزیستور

۴) مزهٔ غذا

۱۰۶- کدام گزینه درست است؟

۱) خطای اندازه‌گیری همواره کوچک‌تر از واحد اندازه‌گیری و مقداری مثبت است.

۲) جامعهٔ آماری مجموعه‌ای از افراد یا اشیاء است که دربارهٔ اعضای آن، موضوع یا موضوعاتی را مطالعه می‌کنیم.

۳) نمونه باید از بخش محدودی از جامعه انتخاب شود.

۴) اندازهٔ نمونه از اندازهٔ جامعه بزرگ‌تر است.

سایت کنکور
Konkur.in

forum.konkur.in

www.konkur.in

۱۰۷- اگر $f(x)=\frac{\sqrt{x+1}}{\sqrt{x}}$ و $g(x)=\frac{\sqrt{x+1}}{\sqrt{x-1}}$ باشد، حاصل $\frac{2f(\frac{4}{5})}{3g(\frac{5}{4})}$ کدام است؟

۱) $\frac{1}{3}$ ۲) $\frac{3}{2}$ ۳) $\frac{1}{9}$ ۴) $\frac{4}{9}$

۱۰۸-

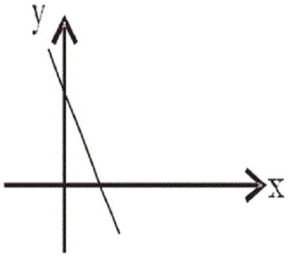

شکل مقابل، نمودار کدام تابع زیر می‌تواند باشد؟

۱) $y=2x+3$ ۲) $y=2x-3$

۳) $y=-2x+3$ ۴) $y=-2x-3$

۱۰۹- نمودار خطی به معادلهٔ $x-2y+1=0$، از کدام ناحیه‌های دستگاه مختصات می‌گذرد؟ (y برحسب x)

۱) اول، دوم و چهارم ۲) اول، سوم و چهارم

۳) اول، دوم و سوم ۴) دوم، سوم و چهارم

۱۱۰- برای حل معادلهٔ $x^2-3x=\frac{1}{2}$ به روش مربع کامل‌کردن، به طرفین آن کدام عدد را باید اضافه کنیم؟

۱) $\frac{1}{2}$ ۲) $\frac{1}{4}$ ۳) $\frac{9}{4}$ ۴) $\frac{7}{2}$

۱۱۱- به‌ترتیب، عبارات کدام گزینه مبین پاسخ صحیح پرسش‌های زیر است؟

الف) انسان به دنبال نیاز، تصمیم به برطرف ساختن آن می‌گیرد و بعد از رفع نیاز ...

ب) چرا انسان باید ابتدا آن گروه از نیازهای خود را که اولویت بیشتری دارند، برطرف سازد؟

ج) هدف علم اقتصاد چیست؟

د) آن‌چه در مقابل پول خریداری می‌شود ...

۱) الف) احساس رضایت می‌کند. ب) زیرا انسان نمی‌تواند همهٔ خواسته‌هایش را با استفاده از امکانات موجود برطرف کند. ج) راهنمایی انسان برای به‌کارگیری بهترین روش جهت استفاده از منابع، د) فقط در اشیای فیزیکی خلاصه نمی‌شود.

۲) الف) نیازهای تازه‌ای در او شکل می‌گیرد. ب) زیرا انسان نمی‌تواند همهٔ خواسته‌هایش را با استفاده از امکانات موجود برطرف کند. ج) راهنمایی انسان جهت دستیابی به روش‌های افزایشی تولید در جامعه، د) فقط در اشیای فیزیکی خلاصه نمی‌شود.

۳) الف) با عطش بیشتری درصدد رفع نیازهای جدید برمی‌آید. ب) چون آن نیازها ضرورت بیشتری دارند و زندگی انسان را تحت‌الشعاع قرار داده‌اند. ج) راهنمایی انسان جهت دستیابی به روش‌های افزایشی تولید در جامعه، د) برای تأمین و رفع یکی از نیازهای انسان مورد استفاده قرار می‌گیرد.

۴) الف) با گذشت زمان تمام نیازهای انسان برطرف می‌شود. ب) زیرا انسان نمی‌تواند همهٔ خواسته‌هایش را با استفاده از امکانات موجود برطرف کند. ج) راهنمایی انسان برای به‌کارگیری بهترین روش جهت استفاده از منابع، د) برای تأمین و رفع یکی از نیازهای انسان مورد استفاده قرار می‌گیرد.

forum.konkur.in

www.konkur.in

۱۱۲- با توجه به مندرجات جدول زیر و هم‌چنین چنان‌چه مجموع ارزش اقلام: مواد غذایی، ماشین‌آلات، پوشاک در یک جامعهٔ فرضی: ۱۸۵ میلیون ریال باشد در این صورت، الف) تولید خالص داخلی سرانه، ب) تولید خالص داخلی و ج) تولید خالص ملی، کدام است؟

A	هزینهٔ استهلاک	$\frac{۱}{۵}$ تولید مردم کشور که در خارج اقامت دارند
B	خدمات ارائه شده	$\frac{۲}{۳}$ ارزش تولید خارجیان مقیم کشور
C	جمعیت کل کشور	۸۵ میلیون نفر
D	تولید خارجیان مقیم کشور	۳۰ میلیون ریال
E	تولید مردم کشور که در خارج اقامت دارند.	۸۵ میلیون ریال

۱) الف) ۲/۵۶، ب) ۲۸۱، ج) ۲۷۳
۲) الف) ۳/۶۵، ب) ۲۸۱، ج) ۲۳۷
۳) الف) ۲/۵۶، ب) ۲۱۸، ج) ۲۷۳
۴) الف) ۳/۶۵، ب) ۲۱۸، ج) ۲۳۷

۱۱۳- جدول فرضی زیر نمایانگر مقدار کالا و قیمت آن‌ها در سه سال متوالی ۹۰، ۹۱ و ۹۲ می‌باشد.

طبق اطلاعات مندرج در جدول (با فرض اینکه سال ۹۰ به عنوان سال پایه در نظر گرفته شده است.) کدام گزینه پاسخ صحیح پرسش‌های زیر است؟

کالا	سال ۹۰		سال ۹۱		سال ۹۲	
	مقدار تولید (به کیلو)	قیمت (به دلار)	مقدار تولید (به کیلو)	قیمت (به دلار)	مقدار تولید (به کیلو)	قیمت (به دلار)
A	۵۰۰	۲۰	۶۰۰	۳۲	۷۵۰	۴۰
B	۱۲۰۰	۱۵	۱۵۰۰	۲۰	۲۰۰۰	۲۵

الف) میزان افزایش تولید کل جامعه ناشی از افزایش مقدار تولید در سال ۹۱ چند دلار است؟

ب) کدام گزینه در خصوص سال ۹۲ صحیح است؟

۱) الف) ۶,۵۰۰، ب) از ۵۲,۰۰۰ دلار افزایش تولید کل در سال ۹۲ نسبت به سال پایه، ۲۸,۰۰۰ دلار آن ناشی از افزایش مقدار تولید است.
۲) الف) ۶,۵۰۰، ب) از ۵۲,۰۰۰ دلار افزایش تولید کل در سال ۹۲ نسبت به سال پایه، ۳۵,۰۰۰ دلار آن ناشی از افزایش قیمت‌هاست.
۳) الف) ۵,۰۰۰، ب) از ۶۵,۰۰۰ دلار افزایش تولید کل در سال ۹۲ نسبت به سال پایه، ۳۵,۰۰۰ دلار آن ناشی از افزایش قیمت‌هاست.
۴) الف) ۵,۰۰۰، ب) از ۶۵,۰۰۰ دلار افزایش تولید کل در سال ۹۲ نسبت به سال پایه، ۴۵,۰۰۰ دلار آن ناشی از افزایش مقدار تولید است.

۱۱۴- ظرفیت تولید برق نیروگاهی در یک کشور ۱۴,۷۰۰ مگاوات است و جمعیت کل این کشور ۱۰۵ میلیون نفر است و هر خانوار شامل ۷ نفر است. با این فرض که ۳۵٪ از خانوارهای این کشور هر کدام ۴ لامپ ۱۰۰ واتی از مجموع روشنایی مورد مصرف خود بکاهند، مقدار قابل توجهی از ظرفیت کارکرد نیروگاه صرفه‌جویی می‌شود. چنانچه این مقدار انرژی صرفه‌جویی شده، یک جامعه با $\frac{۱}{۵}$ جمعیت این کشور با خانوارهای ۳ نفری را تأمین انرژی برق نماید در این صورت:

الف) مقدار انرژی برق صرفه‌جویی شده برای این نیروگاه چند مگاوات است؟

ب) چند میلیون خانوار جدید از این مقدار انرژی صرفه‌جویی شده استفاده می‌کنند؟

ج) این مقدار صرفه‌جویی چه نسبتی از ظرفیت تولید برق نیروگاه مذکور است؟

۱) الف) ۱۲۰۰، ب) ۱۵، ج) $\frac{۱}{۵}$
۲) الف) ۲۱۰۰، ب) ۷، ج) $\frac{۱}{۷}$
۳) الف) ۱۲۰۰، ب) ۷، ج) $\frac{۱}{۷}$
۴) الف) ۲۱۰۰، ب) ۱۵، ج) $\frac{۱}{۵}$

سایت کنکور
Konkur.in

forum.konkur.in

www.konkur.in

۱۱۵-

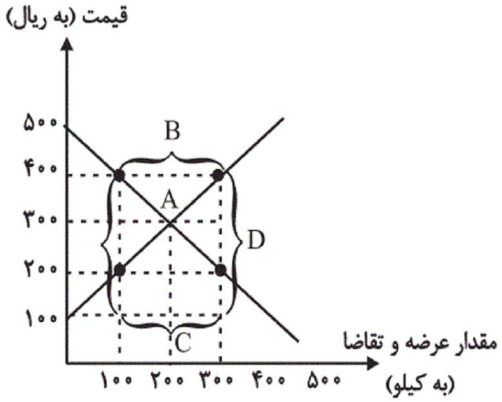

نمودار زیر وضعیت بازار در یک کالای خاص را در کشور ایران نشان می‌دهد. در این صورت، به‌ترتیب:

الف) کدام نقاط نشانگر نقطهٔ تعادلی و مازاد عرضه هستند؟

ب) قیمت تعادلی چند ریال است؟

ج) به‌ترتیب در قیمت ۲۰۰ ریال و ۴۰۰ ریال وضعیت بازار چگونه است؟

۱) الف) **A** ، **C**، ب) ۲۰۰، ج) ۲۰۰ کیلو مازاد تقاضا ـ ۲۰۰ کیلو مازاد تقاضا

۲) الف) **A** ، **B**، ب) ۳۰۰، ج) ۲۰۰ کیلو مازاد تقاضا ـ ۲۰۰ کیلو مازاد عرضه

۳) الف) **A** ، **B**، ب) ۳۰۰، ج) ۱۰۰ کیلو کمبود تقاضا ـ ۱۰۰ کیلو مازاد عرضه

۴) الف) **C** ، **A**، ب) ۲۰۰، ج) ۱۰۰ کیلو کمبود تقاضا ـ ۱۰۰ کیلو مازاد عرضه

۱۱۶- به‌ترتیب کدام گزینه مبین پاسخ صحیح پرسش‌ها و یا تکمیل‌کنندهٔ جاهای خالی در عبارات زیر است؟

الف) طرفداران حضور دولت در اقتصاد می‌گویند که بخش خصوصی ...

ب) به نظر طرفداران اقتصاد آزاد جوامع غربی چه زمانی توانستند حرکت به سمت توسعه را شروع کنند؟

ج) توسعهٔ کشور آلمان در نیمهٔ دوم قرن نوزدهم توسط کدام گروه از نظریه‌پردازان اقتصادی مدنظر قرار می‌گیرد؟

د) از نظر طرفداران دخالت دولت در اقتصاد، کشورهای توسعه‌یافته امروزی زمانی شروع به پیشرفت کردند که ...

۱) الف) در کشورهای در حال توسعه، تجربهٔ کافی برای تصدی فعالیت ندارد و به همین دلیل، لازم است از حمایت دولت برخوردار باشند، ب) زمانی که دخالت دولت در اقتصاد محدود شد، ج) طرفداران اقتصاد آزاد، د) در دیگر کشورهای جهان، اندیشهٔ پیشرفت و توسعه مفهومی نداشت.

۲) الف) به دلیل اهمیت بعضی از حوزه‌های فعالیت در اقتصاد، چون به سود خود توجه دارند شاید صلاحیت لازم را برای تصدی چنین فعالیت‌هایی نداشته باشد، ب) زمانی که دخالت دولت در اقتصاد محدود شد، ج) طرفداران دخالت دولت در اقتصاد، د) در دیگر کشورهای جهان اندیشهٔ پیشرفت و توسعه مفهومی نداشت.

۳) الف) به روش بسیار بهتر و با مدیریت کارآمدتر می‌تواند از عهدهٔ ادارهٔ فعالیت‌های اقتصادی برآید، ب) زمانی که تحرک بخش خصوصی کاهش یافت، ج) طرفداران اقتصاد آزاد، د) از همان ابتدا رقیبان بزرگ و پرقدرتی در کنار خود داشتند.

۴) الف) در کشورهای در حال توسعه، تجربهٔ کافی برای تصدی فعالیت ندارد و به همین دلیل لازم است از حمایت دولت برخوردار باشند، ب) زمانی که کارایی بخش خصوصی گسترش یافت، ج) طرفداران دخالت دولت در اقتصاد، ج) طرفداران دخالت دولت در اقتصاد، د) از همان ابتدا رقیبان بزرگ و پرقدرتی در کنار خود داشتند.

Konkur.in

forum.konkur.in

www.konkur.in

۱۱۷- با فرض جدول مالیاتی زیر:

A	درآمدهای تا ۱۵ میلیون ریال	معاف از مالیات
B	درآمدهای تا ۲۵ میلیون ریال	با نرخ ۱۰ درصد نسبت به مازاد ۱۵ میلیون ریال
C	درآمدهای تا ۳۵ میلیون ریال	با نرخ ۱۵ درصد نسبت به مازاد ۲۵ میلیون ریال
D	درآمدهای تا ۶۵ میلیون ریال	با نرخ ۱۸ درصد نسبت به مازاد ۳۵ میلیون ریال
E	درآمدهای بالاتر از ۶۵ میلیون ریال	با نرخ ۲۴ درصد نسبت به مازاد ۶۵ میلیون ریال

الف) میزان مالیات ماهانهٔ تولیدکننده‌ای که در ماه ۸۵ میلیون ریال درآمد دارد، کدام است؟

ب) میزان ماندهٔ خالص ماهانهٔ او چقدر است؟

ج) نام نرخ مالیاتی مورد محاسبه چیست؟

د) چنان‌چه این شخص $\frac{۱}{۳}$ ماندهٔ خالص ماهانهٔ خود را برای سرمایه‌گذاری جدید به کار گیرد، چه مقدار از این پول برای سایر هزینه‌های او باقی خواهد ماند؟

۱) الف) ۱۲,۷۰۰,۰۰۰، ب) ۷۳,۲۰۰,۰۰۰، ج) تصاعدی کلی، د) ۴۲,۸۰۰,۰۰۰

۲) الف) ۱۷,۲۰۰,۰۰۰، ب) ۷۲,۳۰۰,۰۰۰، ج) تصاعدی کلی، د) ۴۲,۸۰۰,۰۰۰

۳) الف) ۱۷,۲۰۰,۰۰۰، ب) ۷۳,۲۰۰,۰۰۰، ج) تصاعدی طبقه‌ای، د) ۴۸,۲۰۰,۰۰۰

۴) الف) ۱۲,۷۰۰,۰۰۰، ب) ۷۲,۳۰۰,۰۰۰، ج) تصاعدی طبقه‌ای، د) ۴۸,۲۰۰,۰۰۰

۱۱۸- کالای سرمایه‌ای به ارزش ۲۲۰ میلیون ریال را درنظر بگیرید. اگر عمر مفید این دستگاه ۲۰ سال باشد، به‌ترتیب:

الف) مجموع هزینهٔ استهلاک ۶ سال این دستگاه چند میلیون ریال است؟

ب) اگر قیمت این دستگاه در ۵ سال آخر عمرش، ۳۰ درصد افزایش قیمت داشته باشد، مجموع هزینهٔ استهلاک ۳ سال آخر عمر مفید این دستگاه چند میلیون ریال است؟

ج) تفاضل قیمت جدید دستگاه با قیمت قدیم آن چند میلیون ریال است؟

۱) الف) ۶۶، ب) ۴۹/۲، ج) ۶۸

۲) الف) ۶۶، ب) ۴۲/۹، ج) ۶۶

۳) الف) ۶۸، ب) ۴۲/۹، ج) ۶۸

۴) الف) ۶۸، ب) ۴۹/۲، ج) ۶۶

forum.konkur.in

www.konkur.in

۱۱۹- کدام گزینه مبین پاسخ صحیح و کامل پرسش‌های زیر است و جاهای خالی عبارت‌های داده شده را به‌درستی تکمیل می‌کند؟

الف) توسعه برخلاف مفهوم رشد کدام‌یک از ویژگی‌های زیر را دارا می‌باشد؟

ب) ... اعم از ... است.

ج) نام شاخصی که از ترکیب چند شاخص برای تشخیص توسعه‌یافتگی به وجود آمده، کدام است؟

د) چگونه امکان مقایسهٔ وضعیت جوامع مختلف با تعداد جمعیت متفاوت فراهم می‌شود؟

هـ) درآمد سرانهٔ کدام کشور با شاخص‌های توسعهٔ آن هماهنگ نمی‌باشد؟

۱) الف) بلندمدت بودن، ب) توسعه ـ پیشرفت، ج) **H.I.D**، د) نخست درآمد ملی یک کشور را برحسب پول داخلی آن محاسبه می‌کنیم؛ سپس با توجه به نرخ دلار در آن کشور، درآمد سرانه برحسب دلار اعلام می‌شود. هـ) ژاپن

۲) الف) کمی بودن، ب) رشد ـ توسعه، ج) **H.D.I**، د) نخست درآمد ملی یک کشور را برحسب پول داخلی آن محاسبه می‌کنیم؛ سپس با توجه به نرخ دلار در آن کشور، درآمد سرانه برحسب دلار اعلام می‌شود. هـ) موزامبیک

۳) الف) کیفی بودن، ب) توسعه ـ رشد، ج) **H.D.I**، د) نخست درآمد سرانهٔ یک کشور را برحسب پول داخلی آن محاسبه می‌کنیم؛ سپس با توجه به نرخ دلار در آن کشور، درآمد سرانه برحسب دلار اعلام می‌شود. هـ) قطر

۴) الف) کوتاه بودن، ب) پیشرفت ـ توسعه، ج) **H.I.D**، د) نخست درآمد داخلی را برحسب پول داخلی آن محاسبه می‌کنیم؛ سپس با توجه به نرخ دلار در آن کشور، درآمد سرانه برحسب دلار اعلام می‌شود. هـ) چین

۱۲۰- اطلاعات مندرج در جدول زیر، بیانگر چگونگی توزیع درآمد مربوط به کشوری در طول یک‌سال است. براساس این داده‌ها:

وضعیت توزیع درآمد در کشور A در سال ۱۹۹۸ میلادی	
سهم دهک اول	۳
سهم دهک دوم	۴
سهم دهک سوم	؟
سهم دهک چهارم	۶
سهم دهک پنجم	۹
سهم دهک ششم	؟
سهم دهک هفتم	۱۳
سهم دهک هشتم	؟
سهم دهک نهم	۱۶
سهم دهک دهم	۱۷
۱۰۰ درصد جمعیت کشور	۱۰۰ درصد درآمد ملی

الف) سهم دهک‌های سوم، ششم و نهم به‌ترتیب چند درصد است؟

ب) شاخص دهک‌های ۲۰ درصد بالای جامعه به ۲۰ درصد پایین جامعه کدام است؟

ج) کدام عبارت در خصوص وضعیت توزیع درآمد در این جامعه، درست است؟

د) اگر مجموع جمعیت افراد دهک‌های چهارم تا هفتم ۲۰ میلیون نفر باشد، جمعیت کل کشور چند میلیون نفر است؟

هـ) اگر درآمد ملی معادل ۵۰,۰۰۰ میلیارد دلار باشد، به‌ترتیب سهم دهک‌های دوم و هفتم چند میلیارد دلار است؟

۱) الف) پنج ـ ده ـ شانزده و نیم، ب) ۴/۷، د) ۶۷٪ درآمد ملی به ۵۰٪ پر درآمد جامعه و ۳۳٪ درآمد ملی به ۵۰٪ پایین جامعه تعلق می‌گیرد. د) ۵۰، هـ) **۲,۰۰۰ ـ ۴,۰۰۰**

۲) الف) سه و نیم ـ شش ـ هفده، ب) ۵/۶، د) ۵۰٪ درآمد ملی به ۳۳٪ پر درآمد جامعه و ۵۰٪ درآمد ملی به ۶۷٪ دیگر جامعه تعلق می‌گیرد. د) ۴۵، هـ) **۲,۵۰۰ ـ ۶,۵۰۰**

۳) الف) پنج ـ دوازده ـ پانزده، ب) ۴/۷، د) ۳۳٪ درآمد ملی به ۲۰٪ پر درآمد جامعه و ۶۷٪ درآمد ملی به ۸۰٪ دیگر جامعه تعلق می‌گیرد. د) ۵۰، هـ) **۲,۰۰۰ ـ ۶,۵۰۰**

۴) الف) چهار و نیم ـ سیزده ـ چهارده و نیم، ب) ۵/۶، د) ۳۳٪ درآمد ملی به ۵۰٪ پر درآمد جامعه و ۶۷٪ درآمد ملی به ۵۰٪ پایین جامعه تعلق می‌گیرد. د) ۴۵، هـ) **۲,۵۰۰ ـ ۶,۰۰۰**

forum.konkur.in

www.konkur.in

۱۲۱-بیت «عشق آن شعله‌ست کو چون برفروخت / هرچه جز معشوق باقی جمله سوخت» با کدام بیت قرابت معنایی ندارد؟

۱) جمله معشوق است و عاشق پرده‌ای / زنده معشوق است و عاشق مرده‌ای

۲) گفت اکنون چون منی ای من در آ / نیست گنجایی دو من را در سرا

۳) رها کن تا چو خورشیدی قبایی پوشم از آتش / در آن آتش چو خورشیدی جهانی را بیارایم

۴) هم خویش را بیگانه کن، هم خانه را ویرانه کن / وآنگه بیا با عاشقان همخانه شو همخانه شو

۱۲۲- مفهوم «حیات از عشق می‌شناس و ممات بی‌عشق می‌یاب» با کدام گزینه مضمونی مشترک ندارد؟

۱) عشق شیری است قوی‌پنجه و می‌گوید فاش / هرکه از جان گذرد بگذرد از بیشهٔ ما

۲) کسی کز عشق خالی شد فسرده است / گرش صد جان بود بی‌عشق مرده است

۳) هر کو شراب عشق نخورده است و دُرد دَرد / آن است کزحیات جهانش نصیب نیست

۴) زنده نه آن است که جانی در اوست / اوست که از عشق نشانی در اوست

۱۲۳- مفهوم بیت زیر با کدام بیت تناسب معنایی بیشتری دارد؟

«تا که این دیوار عالی گردن است / مانع این سر فرود آوردن است»

۱) روی در دیوار کن تنها نشین / وز وجود خویش هم خلوت گزین

۲) تیغ حلمم گردن خشمم زده است / خشم حق بر من چو رحمت آمده است

۳) مال خس باشد چو هست ای بی‌ثبات / در گلویت مانع آب حیات

۴) هیچ کنجی بی‌دد و بی‌دام نیست / جز به خلوتگاه حق آرام نیست

۱۲۴- مفهوم «آب» در چند بیت مفهوم معنوی است؟

الف) هر که عاشق‌تر بود بر بانگ آب / او کلوخ زفت‌تر کند از حجاب

ب) کشتی شما ماند برین آب شکسته / ماهی صفتان یک دم ازین آب برآیید

پ) دانهٔ دل کاشته‌ای زیر چنین آب و گلی / تا به بهارت نرسد او شجری می‌نشود

ت) گر برفت آب روی کمتر غم / جای عاشق برون آب و هواست

ث) پیر و جوان کو خورد آب حیات / مرگ بر او نافذ و میسور نیست

۱) یک ۲) دو ۳) سه ۴) چهار

۱۲۵- مفهوم بیت «حجاب چهرهٔ جان می‌شود غبار تنم / خوش آن دمی که از این چهره پرده برفکنم» با همهٔ گزینه‌ها به‌جز ... یکسان می‌باشد.

۱) اگر غبار تعلّق فشاندمی، چو صدف / دلِ سبک چو نسیم بهار داشتمی

۲) هر سرِ موی تو را با زندگی پیوندهاست / با چنین دلبستگی از خود بریدن مشکل است

۳) از خس و خاشاک بگذر گرد گل‌ها کن طواف / تا چو زنبور عسل پر شهد سازی خانه را

۴) سیم‌کُشان کآتشِ زر کشته‌اند / دشمن خود را به شکر کشته‌اند

forum.konkur.in

www.konkur.in

۱۲۶- در کدام گزینه غلطی می‌یابید؟

۱) یکی از آثار درخشان طنز در قرن نهم اشعار بواسحق اطعمه است که به تقلید از عبید و حافظ سروده است.

۲) آثار انتقادی عبید زاکانی از درخشان‌ترین نمونه‌های طنز و انتقاد تلخ اجتماعی فارسی به شمار می‌روند.

۳) طنز نوعی تنبیه اجتماعی است و هدف آن اصلاح و تزکیه است نه ذمّ و قدح و مردم‌آزاری.

۴) اندیشهٔ انتقاد در شعر و نثر فارسی در قرن‌های هشتم و نهم شدت بیشتر دارد.

۱۲۷- عبارت «تا پدرت زیر آن سنگ‌های گران بر خود بجنبیده باشد، پدر من به بهشت رسیده باشد» با کدام بیت قرابت معنایی دارد؟

۱) آن تعلق چو پایبندم کرد / حلقه در حلقهٔ کمندم کرد

۲) تعلق حجاب است و بی‌حاصلی / چو پیوندها بگسلی واصلی

۳) همگان مرد نیانند، نمایند و نپایند / تو بیا کآب حیاتی که ز تو نیست گریزم

۴) بتان که اهل تعلق به قیدشان بندند / غریب سخت‌دلی چند سست پیوندند

۱۲۸- پیام بیت زیر به مفهوم کدام بیت نزدیک‌تر است؟

«چون که بی‌تمییزیان‌مان سرورند / صاحب خر را به جای خر برند»

۱) جاهل آسوده فاضل اندر رنج / فضل مجهول و جهل معتبر است

۲) عـقـل باشد راه‌بنـد هـر خطا / جهل باشد منشأ جور و جفا

۳) حافظ از چشمه حکمت به کف آور جامی/ بو که از لوح دلت نقش جهالت برود

۴) از شاه وفادارتر امروز کسی نیست / خر جانب او ران که ترا هیچ نراند

۱۲۹- مفهوم بیت «بشوی اوراق اگر هم‌درس مایی / که درس عشق در دفتر نباشد» در همهٔ ابیات به‌جز ... یافت می‌شود.

۱) عاشقان را شد مدرس حسن دوست / دفتر و درس و شبستان روی اوست

۲) ای که از دفتر عقل آیت عشق‌آموزی / ترسم این نکته، به تحقیق نتانی دانست

۳) غیرت عشق زبان همه خاصان ببرید / کز کجا سرّ غمش در دهن عام افتاد

۴) خاطر خیاط عقل گرچه بسی بخیه زد / هیچ قبایی ندوخت در خور بالای عشق

سایت کنکور
Konkur.in

forum.konkur.in

www.konkur.in

۱۳۰- مفهوم مقابل کنایهٔ مصراع دوم بیت زیر در کدام بیت آمده است؟

«نه بیل زدم نه پایه / انگور خورم به سایه»

۱) آسایش دو گیتی تفسیر این دو حرف است / با دوستان مروت با دشمنان مدارا

۲) ای دیدنت آسایش و خندیدنت آفت / گوی از همه خوبان بربودی به لطافت

۳) نخورده یکی ساغر از غم تمام / دمادم فراز آردم ساغری

۴) من در تک خونستم وز خوردن خون مستم / گویی که نی‌ام در خون در شیرهٔ انگورم

۱۳۱- روی هم رفته، اشعاری که به عنوان نخستین شعرهای فارسی دری در تذکره‌ها نقل شده، غالباً یک‌دست نیستند. برخی از آن‌ها نمونهٔ سادگی فکر و بیان است. در ترکیب الفاظ بعضی از این ابیات - به ویژه ابیاتی که نویسندهٔ ... نقل کرده است - درشتی و خشونت و ناپختگی در وزن و آهنگ مشهود است و بیش‌تر از همه می‌تواند نخستین شعر فارسی قلمداد شود.

۱) تاریخ سیستان ۲) هزار افسان

۳) چهارمقاله ۴) بحرالفواید

۱۳۲- همهٔ گزینه‌های زیر در مورد تاریخ ادبیات فارسی صحیح است؛ به‌جز ... .

۱) در خط پهلوی شکل علامت‌های نوشتاری واحد در هجاهای گوناگون، دگرگونی می‌پذیرد.

۲) تشویق و حمایت سامانیان از شعر و ادب دری خالی از انگیزهٔ سیاسی نبود اما غالباً جنبه‌های ذوقی و علاقه‌های قلبی را نیز به همراه داشت.

۳) دوران شاعری کسایی با اواخر عهد سامانی و اوایل کار غزنویان همزمان بود.

۴) تکیهٔ اصلی جریان شعر عصر فردوسی بر منظومه‌سرایی اخلاقی، نزدیکی به طبیعت و آمیختگی با موسیقی است.

۱۳۳- کدام اثر «سنایی» کاملاً درست معرفی شده است؟

۱) طریق‌التحقیق: یکی از مثنوی‌های سنایی، به وزن و شیوهٔ حدیقةالحقیقه که سرودن آن در سال ۵۲۵ تمام شده است.

۲) کارنامهٔ بلخ: مبنای این اثر بر مزاح و مطایبه است و به همین جهت آن را «مطایبه‌نامه» هم گفته‌اند و حدود پانصد بیت بیشتر نیست.

۳) حدیقةالحقیقه: مهم‌ترین مثنوی سنایی است. کار سرودن این مثنوی که «الهی‌نامه» هم خوانده می‌شود، در سال ۵۲۸ پایان یافته است.

۴) سیرالعباد الی‌المعاد: شامل حدود هزار بیت است و در آن به طریق تمثیل، از خلقت انسان و نفوس و عقل‌ها و موضوعات اخلاقی دیگر، سخن رفته است.

۱۳۴- کدام یک از متون دینی زیر به زبان پارسی تألیف نشده است؟

۱) روض‌الجنان و روح‌الجنان ۲) مجمع‌البیان

۳) کشف‌الاسرار و عدةالابرار ۴) تفسیر کمبریج

۱۳۵- بیش‌ترین شهرت انوری به خاطر سرودن کدام قالب شعری است و مضمون قطعات وی چیست؟

۱) قصیده ـ ستایش، خواهشگری، بدزبانی و هجاگویی

۲) قطعه ـ ستایش شاهان، وصف طبیعت و هجو دشمنان

۳) قصیده ـ ستایش شاهان، وصف طبیعت و هجو دشمنان

۴) قطعه ـ ستایش، خواهشگری، بدزبانی و هجاگویی

۱۳۶- انتساب چند اثر به نویسندهٔ آن نادرست است؟

«منظومهٔ سندبادنامه (عنصری) - الابنیه عن حقایق الادویه (موفق هروی) - گرشاسپ‌نامه (دقیقی) - تاریخ سیستان (ابن فندق) - شرح تعرّف (مستملی بخاری) - یزدان‌شناخت (عین‌القضات) - اسرارالتّوحید (ابوسعید ابوالخیر)»

۱) یک ۲) دو ۳) سه ۴) چهار

forum.konkur.in

www.konkur.in

۱۳۷- کدام گزینه نادرست است؟

۱) از آثار منثور خواجوی کرمانی می‌توان به مناظرهٔ شمس و سحاب اشاره کرد.

۲) خواجوی کرمانی در قصیده از سنایی و در غزل از سعدی تقلید کرده است.

۳) عشاق‌نامهٔ عراقی کتابی است مشتمل بر ابیاتی در قالب مثنوی و چند غزل که همگی در وزن حدیقهٔ سنایی سروده شده‌اند.

۴) عبید زاکانی برای پرداختن هزلیات خود به سعدی و سیف فرغانی نظر داشته است.

۱۳۸- از دیدگاه تاریخ ادبیّات، کدام موارد غلط است؟

الف) از آثار منظوم بیدل، می‌توان به «نکات و مراسلات» وی اشاره کرد.

ب) قصاید و غزلیّات آذر بیگدلی، بیش‌تر بر شیوهٔ شاعران عصر سعدی و حافظ است.

ج) تذکرهٔ آتشکدهٔ بیگدلی، شرح حال مختصر و گلچینی از اشعار ۷۵۰ شاعر پارسی‌گوی است.

د) رواج سفرنامه‌نویسی، یکی از عوامل تحوّل نثر فارسی و رواج ساده‌نویسی پس از قائم‌مقام است.

۱) الف، د ۲) الف، ج ۳) ج، د ۴) ب، د

۱۳۹- متن زیر کدام شخصیت را معرّفی می‌کند؟

«از اهالی خور و بیابانک بود. زندگی را با فقر آغاز کرد و عمری را در سرگردانی و آوارگی گذراند. از او نامه‌هایی به دوستان و بستگان و دانشمندان عصر خویش باقی است. جالب‌ترین اشعار او هزلیّات است. در آثار خود، چه نظم و چه نثر، مظالم و فجایع عصر خویش را بی‌پروا برملا می‌کند.»

۱) عبید زاکانی ۲) سیف فرغانی

۳) یغمای جندقی ۴) نشاط اصفهانی

۱۴۰- به‌ترتیب کدام سرودهٔ نیما در مجلهٔ نوبهار به چاپ رسید و کدام شعر او با عنوان «دل‌های خونین» در کتاب منتخبات آثار چاپ شد؟

۱) افسانه ـ قصهٔ رنگ پریده ۲) ای شب ـ قصهٔ رنگ پریده

۳) افسانه ـ ای شب ۴) قصهٔ رنگ پریده ـ ای شب

۱۴۱- توضیح کدام یک از آثار «نیما» نادرست است؟

۱) منظومهٔ خانوادهٔ یک سرباز را در مسیر کمال بخشیدن به ساخت بیرونی افسانه سرود. در این شعر، او به نوعی واقع‌گرایی ادبی و هنری و حتی گونه‌ای تفکر اجتماعی نزدیک می‌شود.

۲) افسانه، بیان سرگذشت بی‌دلی‌ها و ناکامی‌های خود شاعر است که به طرز لطیفی با سرنوشت جامعه و روزگار او پیوند خورده است.

۳) ققنوس همان شکل و بیان کاملاً تازهٔ شعر فارسی است که هم از قید تساوی و قافیهٔ سنتی آزاد است و هم تخیل و شکل ارائهٔ آن با آن‌چه در شعر گذشتهٔ فارسی بود، به کلی تفاوت دارد.

۴) نیما منظومه‌های مرغ غم، خواب زمستانی، مرغ آمین و آب در خوابگه مورچگان را در قالب نو نیمایی سروده و در عین حال، صورت تمثیلی را در آن‌ها حفظ کرده است.

۱۴۲- در کدام گزینه به علل دشواری شعر «ادیب‌الممالک فراهانی» اشاره نشده است؟

۱) کاربرد لغات ترکی و مغولی فراوان ۲) اشارات مهجور به اقوال و امثال عرب

۳) دلبستگی به دانش‌های گذشته ۴) استفاده از واژگان دساتیری

forum.konkur.in

www.konkur.in

۱۴۳- اگر بخواهیم ابیات زیر را به ترتیب از نظرداشتن آرایهٔ مجاز به علاقه‌های «لازمیّه، جزئیّه، سببیّه، محلیّه و آلیه» مرتب کنیم؛ کدام گزینه درست است؟

الف) و این سر که تو داری ای ستمکار / بس سر برود بر آستانت

ب) برآشفت عابد که خاموش باش /تو مرد زبان نیستی گوش باش

پ) گراینده شد هر دو لشکر به خون / عَلَم برکشیدند چون بیستون

ت) تسلیم تو سعدی نتواند که نباشد / گر سر بنهد، ور ننهد دست تو بالاست

ث) پیش دیوار آنچه گویی، هوش دار / تا نباشد در پس دیوار گوش

۱) پ ـ ث ـ ت ـ الف ـ ب
۲) پ ـ ث ـ ت ـ ب ـ الف
۳) الف ـ ب ـ پ ـ ت ـ ث
۴) ث ـ ت ـ پ ـ ب ـ الف

۱۴۴- نوع سجع به‌کار رفته در کدام بیت متفاوت است؟

۱) آن چه تیرانداز با تو کرده است اضعاف آن از جهت تو بر دیگران رفته است.

۲) این سخن را بی‌محاباتر بران، و به براهین و حجتها موکد گردان.

۳) خردمندان سزاوارند بدانچه این اشارت را در فهم آرند و این تجارت را مقتدای عقل و طبع گردانند.

۴) صنایع خود را به انواع امتحان بر سنگ زند و عیار رای و رویت و اخلاص و مناصحت هریک معلوم گرداند.

۱۴۵- در همهٔ گزینه‌ها به‌جز گزینهٔ ... آرایهٔ جناس دیده می‌شود.

۱) دل خانهٔ خداست چو مُصحف عزیز دار / زان پیشتر که سیل شرابش کند خراب

۲) عرق‌فشانیِ آن گل‌عذار را دریاب / ستاره‌ریزی صبحِ بهار را دریاب

۳) درون گنبد گردون فتنه‌بار مَخُسب / به زیر سایهٔ پُل موسم بهار مَخُسب

۴) دستم نداد قوت رفتن به پیش دوست / چندی به پای رفتم و چندی به سر شدم

۱۴۶- اگر بخواهیم ابیات زیر را به ترتیب از نظر داشتن آرایه‌های « مجاز – کنایه – تکرار – جناس - موازنه» مرتب کنیم؛ کدام گزینه درست است؟

الف) چون زنخ را بست خواهند ای صنم / آن به آید که زنخ کمتر زنم

ب) ای به زَربفت و کمر آموخته / آخِرستت جامهٔ نادوخته

پ) ای گلبن خرامان، با دوستان نگه کن / تا بگذرد نسیمی بر ما ز بوستانت

ت) روزگاری است که سودای تو در سر دارم / مگرم سر برود تا برود سودایت

ث) دل به امّید روی او همدم جان نمی‌شود / جان به هوای کوی او خدمت تن نمی‌کند

۱) الف ـ پ ـ ت ـ ب ـ ث
۲) الف ـ ب ـ پ ـ ت ـ ث
۳) الف ـ ب ـ ت ـ پ ـ ث
۴) ث ـ ت ـ پ ـ ب ـ الف

۱۴۷- هر دو آرایهٔ مذکور در مقابل کدام بیت صحیح است؟

۱) امشب چه فتنه بود که انگیخت چشم او / کاهل صلاح و گوشه‌نشینان شدند مست (جناس، استعاره)

۲) هم نیستی که دارد، ملک فنا بقایی / هم درد چون ندارد در دو دوا دوامی (تشبیه، موازنه)

۳) ز شرح شوق دیدارت، مقصر شد زبان من / قلم را برتراشیدم که گوید حال مشتاقی (استعاره، مجاز)

۴) گلرخا برخیز و بنشان سرو را بر طرف جوی / روی بنمای و رخ گل را به خون دل بشوی (مجاز، تشبیه)

forum.konkur.in

www.konkur.in

۱۴۸- در کدام ابیات به‌ترتیب «جناس تام، ناقص اختلافی، ناقص حرکتی، ناقص افزایشی» وجود دارد؟

الف) تنگ است خانه ما را تنگ است ای برادر / بر جای ما بیگانه ننگ است ای برادر

ب) بردوخته‌ام دیده چو باز از همه عالم / تا دیدهٔ من بر رخ زیبای تو باز است

ج) ساقیا درمان ندارد خشک‌ریش روزگار / باده در ده تا فروریزم به روی درد، دُرد

د) در حسرت رخسار تو ای زیباروی / در ناله چو نال گشتم از مویه چو موی

۱) الف، ب، ج، د ۲) الف، ج، د، ب

۳) ب، الف، ج، د ۴) ب، ج، الف، د

۱۴۹- آرایهٔ نوشته‌شده در مقابل چند بیت نادرست است ؟

الف) شب همه شب انتظار صبح‌رویی می‌رود / کان صباحت نیست این صبح جهان‌افروز را (اشتقاق)

ب) اگر تو فارغی از حال دوستان یارا / فراغت از تو میسّر نمی‌شود ما را (موازنه)

پ) ای خوشه‌چین سنبل زلف تو مشک ناب / شبنم گدای گلشن حُسن تو آفتاب (واج آرایی)

ت) گرفتم آتش پنهان خبر نمی‌داری / نگاه می‌نکنی آب چشم پیدا را (تشبیه)

ث) به دوستی که اگر زهر باشد از دستت / چنان به ذوق و ارادت خورم که حلوا را (استعاره)

۱) سه ۲) چهار ۳) دو ۴) یک

۱۵۰- آرایه‌های مقابل تمام عبارات به‌استثنای ... صحیح است.

۱) مرا در عهد جوانی با جوانی اتفاق مخالفت بود و صدق مودت. (جناس ناقص - سجع ناقص)

۲) بعد از مفارقت وی عزم کردم که بقیت زندگانی فرش هوس درنوردم و گرد مجالست نگردم. (تشبیه - کنایه)

۳) ناگهی پای وجودش به گل عدم فرو رفت و دود فراقش از دودمانش برآمد. (استعاره - اشتقاق)

۴) چندان که ملاطفت کرد پرسیدش که از کجایی، در قعر بحر مودت چنان غریق بود که مجال نفس کشیدن نداشت. (واج‌آرایی - تشبیه)

۱۵۱- «تربّی الأمّهاتُ الأجیال النّشیطة لأنّ مستقبل المجتمع فی أیدیها!»:

۱) مادران نسل‌های فعالی را تربیت کردند برای این‌که آیندهٔ جامعه در دست آن‌هاست!

۲) همانا آیندهٔ اجتماع در دست نسل‌های با نشاط است به همین خاطر مادران آن‌ها را تربیت کردند!

۳) مادران نسل‌های فعال را تربیت می‌کنند برای این‌که آیندهٔ جامعه در دستان آن‌ها است!

۴) مادران نسلی با نشاط را تربیت می‌کنند برای این‌که آیندهٔ اجتماع در دستان آن‌ها است!

سایت کنکور
Konkur.in

forum.konkur.in

www.konkur.in

۱۵۲- «ما إشتریتُ من المعرضِ شیئاً إلّا کتاباً أدبیّاً کان سعرُه رخیصاً جداً!»:

۱) چیزی از نمایشگاه نخریدم مگر کتابی ادبی که بهای آن واقعا ارزان بود!

۲) چیزی که از نمایشگاه خریدم، فقط یک کتاب ادبی با قیمتی جداً ارزان بود!

۳) تنها یک کتاب ادبی که بهایش واقعا ارزان بود از نمایشگاه خریدم!

۴) از نمایشگاه هیچ خریدی نکردم به جز کتاب ادبیات که واقعا قیمت آن ارزان بود!

۱۵۳- «ای دزدان آیا انتظار دارید که به شما بگویم این گردن من است آن را قطع سازید، به حق منطق عجیبی است!»:

۱) یا أیّها اللّصوص هل تنتظرون قلتُ لکم: هذه رقبتی إقطعوا؛ منطق عجیب حقّاً!

۲) یا أیّتها اللّصوصّ هل تنتظرون أن أقول: هذا رقبتی إقطعوه؛ منطق عجیب حقّاً!

۳) منطق عجیب حقّاً! یا أیّها اللّصوص هل تنتظرون أن أقول لکم: هذه رقبتی إقطعوها!

۴) منطق عجیب حقّاً! یا أیّتها اللّصوص هل ینتظرون أن أقول لکم: هذه رقبتی إقطعوها!

۱۵۴- عیِّن الخطأ:

۱) «این مؤمنان به‌خاطر نزدیکی به خداوند، خودشان را فدا می‌کنند!»: هؤلاء المؤمنون یضحّون بأنفسهم قربةً إلی الله!

۲) «ای کسانی که ایمان آورده‌اید، پروردگارتان را بسیار یاد کنید!»: یا أیّها الّذین آمنوا! أذکروا ربّکم کثیراً!

۳) «این آرزو همان چیزی است که افراد کوشا برای رسیدن به آن تلاش می‌کنند!»: هذه الأمنیّة الّتی یجتهد المجدّین للوصول إلیها!

۴) «به عمل و اخلاق پای‌بند باشید که همان‌ها اساس پیروزی هستند!»: العمل و الأخلاق فإنّهما أساس النّجاح!

۱۵۵- عیِّن الصّحیح فی التّشکیل: «حاجة الامّة إلی نبوغ طالب العلم أکثر من حاجتها إلی نبوغ غیره!»

۱) الأُمَّةِ ـ العِلمِ ـ نبوغٍ ـ غیرَ

۲) الأُمَّةِ ـ نبوغِ ـ طالِبُ ـ غَیرِ

۳) حاجَةُ ـ طالِبِ ـ أکثَرُ ـ نبوغِ

۴) العِلمِ ـ أکثَرَ ـ مِنْ ـ غَیرِ

۱۵۶- عیِّن الصّحیح فی الإعراب و التّحلیل الصّرفی: «إنّما المؤمنونَ الّذین إذا ذکر الله وَجِلَت قلوبهم!»

۱) «المؤمنون»: جمع مذکر ـ معرفة (ذواللّام) ـ معرب ـ صحیح الآخر/ مبتدأ و مرفوع محلاً

۲) «الّذین»: اسم ـ موصول خاص ـ نکرة ـ صحیح الآخر/ خبر و مرفوع محلّاً

۳) «وَجِلت»: للغائبة ـ مجرّد ثلاثی ـ معتل (مثال) ـ مبنی علی الفتح/ فعل و فاعله «قلوب»

۴) «هم»: ضمیر متّصل للنّصب أو الجرّ ـ للغائبَینِ ـ معرفة/ مضافٌ الیه و مجرور محلّاً

forum.konkur.in

www.konkur.in

۱۵۷- عیِّن کلمة «مؤمن» مبنیّة علی الضّمّ:

۱) أحترم المؤمن الّذی یذکّرنی دائماً بطاعة الله و نعمه!

۲) مؤمن؛ لا تغفل عن ذکر الله فإنّه أنیس أوقات الوحشة!

۳) أیّها المؤمن؛ ما أکثر اجتهادک للوصول إلی رضی الرّحمن!

۴) أفضل النّاس مؤمن یضحّی براحته و أمواله و نفسه فی طریق الحقّ!

۱۵۸- عیِّن الصحیح للفراغ: «الجیرانُ لم یَدْعُونا إلی تناول العَشاء إلّا ... .»

۱) جار واحدٌ! ۲) جارانِ إثنانِ! ۳) والِدایَ! ۴) إثنینِ منهم!

۱۵۹- عیِّن غیر المناسب للفراغ: یا بنی آدم ...

۱) لن تُدرکوا کنه عظمة الله! ۲) کم یسعون لخدمة أبدانهم!

۳) لا یُدرک أحد کنه عظمة الله! ۴) أحصوا أعمالکم بدل أیّام عمرکم!

۱۶۰- عیِّن العبارة الّتی فیها إعراب کلمة «غیر» یختلف عن الباقی:

۱) لقد ضیّع النّاس کلّهم عمرهم غیر الّذین یجتهدون و لا یتعبون!

۲) ما نجح فی إمتحانات نهایة السّنة غیر التلامیذ المجدّین!

۳) لایدفعنا إلی الجهاد فی سبیل الحقّ غیر رغبة فی عزّة الإسلام!

۴) ما کان مؤثّراً فی نجاحی غیر مساعدة أصدقائی المخلصین!

۱۶۱- کدام گزینه در ارتباط با نشریات صحیح است؟

۱) از جمله ملاک‌های پیشرفت و یا عقب‌ماندگی کشورها، تعداد و تنوع نشریات در هر کشور است.

۲) فصل‌نامهٔ مطالعات تاریخی نمونه‌ای از نشریاتی است که صرفاً عوامل محتوایی، موجب به وجود آمدن آن شده است.

۳) سرعت در تهیه و چاپ نشریات، باعث می‌شود تنوع مطالب نشریات محدود شود.

۴) در آغاز روزنامه‌ها در صفحاتی محدود ولی در تعداد گسترده منتشر می‌شدند.

سایت کنکور
Konkur.in

forum.konkur.in

www.konkur.in

۱۶۲- چرا در بسیاری مواقع اخبار موجود در نشریات با وجود تازه و دست اول بودن، از نظر محتوا کامل نیستند؟

۱) محدودیت وقت، موجب می‌شود اشتباهات چاپی در نشریات راه یابد و محتوا و متن را تحت تأثیر قرار دهد.

۲) فرصت کافی برای تحقیق و بررسی پیرامون درستی یا نادرستی همهٔ اخبار وجود ندارد.

۳) افرادی که اخبار یک نشریه را تنظیم می‌کنند، براساس دیدگاه شخصی خویش، واقعیت‌ها را دستکاری می‌کنند.

۴) این امکان وجود دارد، اطلاعاتی نادرست و غرض‌ورزانه در نشریات وجود داشته باشد.

۱۶۳- کدام گزینه، از موضوعات نشریات در زمان انقلاب مشروطیت نمی‌باشد؟

۱) آفات استبداد و استعمار ۲) ترویج عقاید سیاسی نوین

۳) لزوم استقرار قانون و عدالت ۴) بیان پیشرفت برخی کشورها

۱۶۴- کدام‌یک از منابع زیر در اثر پیشرفت‌های تمدنی و فرهنگی قرون اخیر، به بررسی‌های تاریخی یاری می‌رساند؟

۱) علم و اندیشه ۲) اسناد فرهنگی ۳) حسب حال ۴) نشریات

۱۶۵- کدام گزینه از ویژگی‌های نشریات نمی‌باشد؟

۱) مستقیم ۲) متنوع

۳) مداوم ۴) مفصل

۱۶۶- در دوران پس از انقلاب مشروطیت نقش روزنامه‌ها چگونه بود و در این زمان دولت و گروه‌های سیاسی با ایجاد روزنامه، سعی بر چه امری داشتند؟

۱) با وسعتی بیش‌تر در صحنهٔ سیاسی و اجتماعی کشور نقش‌آفرین بودند. ـ همراه کردن مردم با نظرات و خواسته‌های خویش

۲) تحت تأثیر ملاحظات حکومتی قرار داشتند. ـ آشنا کردن مردم با اندیشه‌های سیاسی و فلسفی غرب

۳) با وسعتی بیش‌تر در صحنهٔ سیاسی و اجتماعی کشور نقش‌آفرین بودند. ـ آشنا کردن مردم با اندیشه‌های سیاسی و فلسفی غرب

۴) تحت تأثیر ملاحظات حکومتی قرار داشتند. ـ همراه کردن مردم با نظرات و خواسته‌های خویش

۱۶۷- قدمت چاپ روزنامه در ایران چند قرن است و نخستین روزنامه در زمان حکومت کدام شاه قاجار منتشر شد؟

۱) دو ـ محمدشاه ۲) سه ـ احمدشاه ۳) دو ـ احمدشاه ۴) سه ـ محمدشاه

۱۶۸- چه عاملی موجب افزایش تعداد نشریات و کیفیت مطالب آن‌ها در تاریخ معاصر ایران شد و چرا روزنامه‌ها هنگام مراجعهٔ مورخان به آن‌ها مورد نقد قرار می‌گیرند؟

۱) کاهش کنترل حکومت و شخص شاه ـ وجود فاصلهٔ زیاد بین تدوین نشریات با وقوع اخبار ذکر شده در آن‌ها

۲) کاهش کنترل حکومت و شخص شاه ـ امکان وجود اطلاعات نادرست و غرض‌ورزانه در نشریات

۳) افزایش آگاهی سیاسی و اجتماعی مردم ـ وجود فاصلهٔ زیاد بین تدوین نشریات با وقوع اخبار ذکر شده در آن‌ها

۴) افزایش آگاهی سیاسی و اجتماعی مردم ـ امکان وجود اطلاعات نادرست و غرض‌ورزانه در نشریات

۱۶۹- نشریات چگونه به پیشرفت علم تاریخ و گسترش بینش تاریخی در جوامع کمک می‌کنند و به کدام علت ممکن است واقعیت‌ها، آن‌گونه که بوده است، در نشریات منعکس نشود؟

۱) با چاپ مطالب به صورت عمومی، تخصصی و تحقیقی دربارهٔ تاریخ ـ ملاحظات سیاسی، اعتقادی و اقتصادی

۲) با شناسایی اهداف دست‌اندرکاران یک نشریه و تأثیر آن‌ها بر محتوای نشریه ـ ملاحظات سیاسی، اعتقادی و اقتصادی

۳) با چاپ مطالب به صورت عمومی، تخصصی و تحقیقی دربارهٔ تاریخ ـ تفصیل و جزئیات زیاد در محتوای نشریات

۴) با شناسایی اهداف دست‌اندرکاران یک نشریه و تأثیر آن‌ها بر محتوای نشریه ـ تفصیل و جزئیات زیاد در محتوای نشریات

۱۷۰- نخستین روزنامهٔ ایران ... نام داشت که به همت ... منتشر شد.

۱) کاغذ اخبار ـ میرزا صالح شیرازی ۲) کاغذ اخبار ـ امیرکبیر

۳) صدای ایران ـ امیرکبیر ۴) صدای ایران ـ میرزا صالح شیرازی

forum.konkur.in

www.konkur.in

۱۷۱- کل مساحت خشکی‌های کرهٔ زمین حدود ... کیلومترمربع است که ... آن به‌عنوان منابع تولیدکننده در اختیار انسان قرار گرفته و حدود ... درصد از کل زمین‌های زراعی جهان، با اقدامات نادرست ساکنان آن، نابود شده است.

۱) ۱۴۹ میلیون ـ یک‌سوم ـ ۱۶
۲) ۵۱۰ میلیون ـ یک‌سوم ـ ۱۶
۳) ۱۴۹ میلیون ـ یک‌هشتم ـ ۲۵
۴) ۵۱۰ میلیون ـ یک‌هشتم ـ ۲۵

۱۷۲- موارد همهٔ گزینه‌ها جزو مخاطرات زیست‌محیطی پیرامون کرهٔ زمین هستند؛ به‌جز ...

۱) افزایش روند فرسایش خاک‌ها، بحران منابع آب، از بین رفتن تنوع زیستی

۲) نابودی زمین‌های زراعی، بیابان‌زدایی، گرسنگی

۳) افزایش آلودگی صدا، جنگل‌زدایی، نابودی گونه‌های گیاهی و جانوری

۴) کاهش ضخامت لایهٔ ازن، جنگل‌زدایی، وقوع سیلاب‌های سهمگین

۱۷۳- عوامل ذکرشده در کدام گزینه، مجموعاً بیش از نیمی از سهم بیابان‌زایی در ایران را به خود اختصاص داده‌اند؟

۱) استخراج معادن، تخریب اراضی کشاورزی، برداشت بی‌رویه از سفره‌های آب زیرزمینی

۲) تخریب اراضی کشاورزی، تخریب جنگل‌ها

۳) تخریب جنگل‌ها، برداشت بی‌رویه از سفره‌های آب زیرزمینی

۴) تخریب مراتع، استخراج معادن

۱۷۴- جغرافی‌دانان برای استفاده از منابع طبیعی سرزمین ابتدا چه اقدامی انجام می‌دهند و بی‌توجهی به بُعد مکانی در برنامه‌ریزی‌ها چه پیامدی را به همراه دارد؟

۱) برنامه‌ریزی دقیق ـ فرسایش شدید خاک و پوشش گیاهی

۲) بررسی دقیق ویژگی‌های آن ـ ایجاد مشکلات زیست‌محیطی و سیاسی

۳) بررسی دقیق ویژگی‌های آن ـ افزایش نابرابری‌های اجتماعی و اقتصادی

۴) برنامه‌ریزی دقیق ـ به‌هم‌خوردن تعادل منطقه‌ای انواع فعالیت‌ها

۱۷۵- در جغرافیا، مدیریت محیط مبتنی بر چیست و محورها و قطب‌های صنعتی ایران چگونه‌اند؟

۱) اولویت‌بندی اجتماعی و اقتصادی ـ متوازن

۲) شناسایی و برنامه‌ریزی متناسب ـ متوازن

۳) اولویت‌بندی اجتماعی و اقتصادی ـ نامتوازن

۴) شناسایی و برنامه‌ریزی متناسب ـ نامتوازن

سایت کنکور
Konkur.in

forum.konkur.in

www.konkur.in

۱۷۶- علت مطرح‌شدن و توجه به مدیریت محیط زیست کدام است؟

۱) دریافتن میزان نقش موجودات زنده در شکل‌گیری محیط زیست

۲) پیامدهایی که فعالیت‌های انسان در راستای توسعه بر محیط زیست داشته است.

۳) به دست آوردن درکی از میزان ارتباط متقابل انسان و محیط

۴) تلاش برای بیشترین استفاده از منابع طبیعی یک سرزمین

۱۷۷- آن‌چه در مدیریت محیط زیست باعث شده که تعادل انسان و محیط حفظ شود، کدام است؟

۱) تلاش انسان در راستای افزایش فعالیت‌های خود برای رسیدن به توسعهٔ هرچه بیشتر

۲) افزایش میزان بهره‌برداری از منابع طبیعی جهت بهبود زندگی انسان‌ها

۳) توجه به انسان به عنوان مهم‌ترین عامل تغییرات زیست‌محیطی

۴) کنش و واکنش میان عوامل زیستی و مکان‌های جغرافیایی

۱۷۸- به‌ترتیب، علت «اجتناب‌ناپذیر بودن تخریب محیط زیست» و «نگاه جامع دین به مقولهٔ محیط زیست»، مطابق با مبادی اخلاق محیط زیستی دین، کدام است؟

۱) دشواری حفاظت از محیط زیست ـ نظام بهره‌وری اخلاقی و توحیدی از محیط زیست

۲) رفتار تخریب‌گرایانه و نامتوازن انسان ـ نقش دین در تقویت وجدان عمومی جامعه

۳) عدم قدردانی از نعمات الهی ـ رسیدن به جامعیتی متوازن در رفتار با محیط

۴) حساس نبودن وجدان فردی و عمومی ـ موزون آفریده‌شدن همه چیز در زمین

۱۷۹- کدام عبارت مصداق تفکر «توسعهٔ پایدار» است؟

۱) دیگران کاشتند و ما خوردیم، ما بکاریم دیگران بخورند.

۲) همهٔ مخلوقات در خدمت بشر قرار داده شده است.

۳) از هر چیزی وسیله‌ای به او بخشیدیم.

۴) از هر آن‌چه آفریده شده، به بهترین نحو استفاده نمایید.

سایت کنکور
Konkur.in

forum.konkur.in

www.konkur.in

۱۸۰- به‌ترتیب، اساس جغرافیای کاربردی و میدان عمل آن در کدام گزینه به‌درستی ذکر شده است و نتایج حاصل از تحقیقات جغرافیایی چگونه باید باشد؟

۱) بهره‌گیری از منابع ـ مدیریت جغرافیایی محیط زیست ـ به توسعه‌ای متعادل و متناسب با ظرفیت مکانی ناحیه منجر شود.

۲) برنامه‌ریزی ـ مسائل مهم مکان‌ها و نواحی جغرافیایی ـ به رفع بخشی از مسائل و مشکلات نواحی منجر شود.

۳) بهره‌گیری از منابع ـ مسائل مهم مکان‌ها و نواحی جغرافیایی ـ به توسعه‌ای متعادل و متناسب با ظرفیت مکانی ناحیه منجر شود.

۴) برنامه‌ریزی ـ مدیریت جغرافیایی محیط زیست ـ به رفع بخشی از مسائل و مشکلات نواحی منجر شود.

۱۸۱- به چه دلیل کمبوجیه در نهایت توانست مصر را فتح کند؟

۱) برخلاف تصور فرعون مصر، حملهٔ ایرانیان از خشکی او را غافلگیر کرد.

۲) با سپاهی که بیشتر آنان ایرانی بودند، به سوی مصر به راه افتاد.

۳) تعدادی از فرمانروایان آن نواحی شورش کرده بودند و سرزمین مصر دچار نابسامانی شده بود.

۴) در زمان حملهٔ کمبوجیه، مصر کانون توطئه‌ها و رقابت‌های درباریان شده بود.

۱۸۲- چرا امام حسن (ع) خلافت را با شرایطی به معاویه واگذار کرد؟

۱) امام (ع) فاقد سپاهی با انگیزه و مطیع بود و جز افراد انگشت‌شمار، بقیه افرادی سست‌عنصر بودند.

۲) تفرقه‌افکنی و شایعه‌پراکنی در سرزمین‌های اسلامی به خصوص عراق که مرکز خلافت امام (ع) بود، به اوج خود رسیده بود.

۳) امام (ع) می‌خواست از وقوع شکستی قطعی در مقابل سپاه معاویه جلوگیری کند.

۴) سستی و زبونی کوفیان در برابر حیله‌گری‌های یاران معاویه سپاه امام (ع) را در آستانهٔ شکست قرار داده بود.

۱۸۳- دولت ... در قسمت شمال امپراتوری مقدس روم به وجود آمد و با تصرف تدریجی ...، بر قلمروش افزوده شد و طولی نکشید که به یک کشور مهم تبدیل شد.

۱) اتریش ـ لهستان ۲) پروس ـ مجارستان ۳) پروس ـ لهستان ۴) اتریش ـ مجارستان

۱۸۴- ایلامی‌ها خط میخی رایج را از ... اقتباس کردند و دستاوردهای فرهنگی تمدن آن‌ها به دورهٔ ... انتقال یافت.

۱) اموری‌ها ـ هخامنشیان ۲) اموری‌ها ـ مادها

۳) سومریان ـ مادها ۴) سومریان ـ هخامنشیان

۱۸۵- دوران فترت خلافت اموی به چه دوره‌ای اطلاق می‌گردد و در عهد خلافت منصور عباسی کدام نواحی فتح گردید؟

۱) فاصلهٔ میان مرگ یزیدبن معاویه تا خلافت عبدالملک مروان ـ دماوند و طبرستان

۲) فاصلهٔ میان مرگ معاویهٔ دوم تا خلافت مروان بنی‌حکم ـ سیستان و خراسان

۳) فاصلهٔ میان مرگ یزیدبن معاویه تا خلافت عبدالملک مروان ـ سیستان و خراسان

۴) فاصلهٔ میان مرگ معاویهٔ دوم تا خلافت مروان بنی‌حکم ـ دماوند و طبرستان

۱۸۶- اوج هنر کاشی‌کاری تمدن ایرانی- اسلامی را در کدام بنا می‌توان مشاهده کرد؟

۱) تاریخانهٔ دامغان ۲) مسجد کبود تبریز

۳) گنبد سلطانیه ۴) مسجد جامع یزد

۱۸۷- در هنگام شروع جنگ‌های صلیبی، شام در دست چه کسانی بود و در هنگام پایان یافتن جنگ اول صلیبی چه کسانی در مرزهای شام حکومت می‌کردند؟

۱) فاطمیان ـ آل‌زنگی ۲) سلجوقیان ـ آل‌زنگی

۳) فاطمیان ـ فاطمیان ۴) سلجوقیان ـ فاطمیان

forum.konkur.in

www.konkur.in

۱۸۸- کارگران انگلستان عامل فقر و بیکاری خود را در سدهٔ هجدهم میلادی چه چیزی می‌دانستند؟

۱) استعمار و غارت ملل مختلف
۲) نظام جدید اقتصادی و صنعتی
۳) تجملات و اسراف شاه
۴) مداخلهٔ فرانسه در امور انگلستان

۱۸۹- مؤسس سلسلهٔ گورکانیان چه کسی بود و در زمان زمامداری کدام پادشاه صفوی به قدرت رسید؟

۱) ظهیرالدین بابر ـ شاه اسماعیل
۲) اکبرشاه ـ شاه تهماسب
۳) ظهیرالدین بابر ـ شاه تهماسب
۴) اکبرشاه ـ شاه اسماعیل

۱۹۰- کدام‌یک از حکومت‌های ایرانی غلامان ترک را در عرصهٔ قدرت سیاسی و نظامی دخالت دادند؟

۱) طاهریان
۲) آل بویه
۳) سامانیان
۴) صفاریان

۱۹۱- جلگهٔ ساحلی خلیج‌فارس و دریای عمان از مصب اروند رود تا چه محدوده‌ای امتداد دارد و به چه صورت است؟

۱) تنگهٔ هرمز ـ کم‌عرض و باریک

۲) مرز پاکستان ـ عریض و طولانی

۳) تنگهٔ هرمز ـ عریض و طولانی

۴) مرز پاکستان ـ کم‌عرض و باریک

۱۹۲- در ارتباط با اشکال سکونتگاه‌های روستایی، عبارات کدام گزینه با یکدیگر هماهنگ نیستند؟

۱) در دسترس بودن آب و خاک حاصلخیز و امکان کار کشاورزی ـ سکونتگاه غالب نواحی جلگه‌ای شمال کشور

۲) استقرار بر دامنهٔ یک کوه ـ قرارگیری در دامنه‌های رو به آفتاب

۳) سکونتگاه غالب نواحی خشک و نیمه‌خشک ـ نامشخص بودن مرزهای روستاها از یکدیگر

۴) قرارگیری زمین‌های کشاورزی در بخش حاصلخیزتر روستاها ـ طبیعی‌ترین نوع شکل‌گیری روستاها

۱۹۳- کدام گزینه دربارهٔ پیدایش و گسترش بیابان‌ها درست است؟

۱) طبیعت، بیابان را به‌وجود نمی‌آورد بلکه این انسان است که با اقدامات خود موجب پیدایش بیابان می‌شود.

۲) طبیعت، بیابان را به وجود می‌آورد ولی انسان موجب گسترش و پیشروی بیابان می‌شود.

۳) انسان، بیابان را به وجود می‌آورد ولی طبیعت موجب گسترش و پیشروی بیابان می‌شود.

۴) انسان، بیابان را به وجود می‌آورد و موجب گسترش و پیشروی بیابان می‌شود.

سایت کنکور
konkur.in

forum.konkur.in

www.konkur.in

۱۹۴-

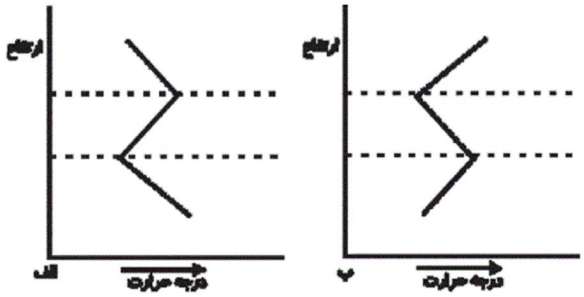

کدام شکل نمایش‌دهندهٔ وارونگی هوا می‌باشد و این حالت در چه شرایطی رخ می‌دهد؟

۱) الف ـ طوفانی و ابری

۲) ب ـ آرام و بدون ابر

۳) الف ـ آرام و بدون ابر

۴) ب ـ طوفانی و ابری

۱۹۵- در کدام منطقه امکان وقوع سیل بیشتر است و در صورت وقوع، بهترین روش در امان ماندن از آن کدام است؟

۱) دامنه‌هایی پوشیده از درختان جنگلی در یک حوضهٔ آبریز ـ رفتن به نقاط مرتفع

۲) کف دره‌هایی با پوشش گیاهی کم ـ رفتن به نقاط مرتفع

۳) دامنه‌هایی پوشیده از درختان جنگلی در یک حوضهٔ آبریز ـ رفتن به پایین‌دست رود

۴) کف دره‌هایی با پوشش گیاهی کم ـ رفتن به پایین‌دست رود

۱۹۶- علت تغییر تعداد گردشگران خارجی واردشده به ایران بعد از سال ۱۳۶۸ چیست؟

۱) تبلیغات استکبار جهانی علیه ایران و ارزش‌های انقلاب اسلامی

۲) توجه روزافزون به توسعه و اهمیت گردشگری در ایجاد اشتغال و تبادلات فرهنگی میان ملت‌ها

۳) باقی‌ماندن خسارات ناشی از جنگ تحمیلی

۴) بحران بیکاری و جنگ در برخی کشورهای همسایهٔ ایران

۱۹۷- نقشهٔ پراکندگی جمعیت در ایران گویای چه چیزی است؟

۱) توزیع همگون جمعیت در سراسر کشور و تراکم بالای جمعیت در بخش مرکزی کشور

۲) توزیع همگون جمعیت در سراسر کشور و تراکم بالای جمعیت در نیمهٔ غربی کشور

۳) ناهمگونی بسیار زیاد توزیع جمعیت و تراکم بالای جمعیت در بخش مرکزی کشور

۴) ناهمگونی بسیار زیاد توزیع جمعیت و تراکم بالای جمعیت در نیمهٔ غربی کشور

سایت کنکور
Konkur.in

forum.konkur.in

www.konkur.in

۱۹۸- حفظ کردن اسامی پایتخت کشورها و سایر اطلاعات جغرافیایی ...

۱) مهم‌ترین بخش جغرافیا را تشکیل می‌دهد.

۲) تمام علم جغرافیا منحصر و محدود در این بخش است.

۳) بخشی از دانش جغرافیاست.

۴) ابزاری برای مطالعه جغرافیایی است که به‌تنهایی می‌تواند کاربرد داشته باشد.

۱۹۹- خاک‌های نواحی قطبی چه ویژگی‌هایی دارند؟

۱) به علت کندشدن عمل تجزیه، خاک این مناطق از نظر هوموس و ترکیبات کربنی فقیر است.

۲) هرچند کانی‌های فراوان دارند اما از نظر مواد آلی فقیرند.

۳) در اثر بارش، کانی‌ها و هوموس آن شسته می‌شود و خاک فقیر می‌گردد.

۴) خاک این ناحیه چرنوزیوم نام دارد و در روسیه و آمریکای شمالی دیده می‌شود.

۲۰۰- با مشاهدهٔ تغییرات سواحل در طول زمان کدام مورد را نمی‌توان نتیجه گرفت؟

۱) این تغییر می‌تواند بر اثر حرکت یخچال‌های طبیعی یا بادها باشد.

۲) عوامل به‌صورت فرسایش، حمل و رسوب‌گذاری در سواحل تغییر ایجاد می‌کنند.

۳) در صورت یکسان‌بودن عوامل تغییر در دو ساحل متفاوت، شاهد تغییرات یکسانی در هر دو خواهیم بود.

۴) همگن یا ناهمگن بودن جنس سنگ‌های سواحل در عملکرد عوامل تغییر بی‌تأثیر نیست.

۲۰۱- به‌ترتیب، در متن زیر عبارت‌های مشخص‌شده، با کدام موارد ارتباط دارند؟

«انقلاب فرانسه دوره‌ای از دگرگونی‌های اجتماعی - سیاسی به‌دست ملت فرانسه بود. ساختار اجتماعی فرانسه، سلطنتی با امتیازات فئودالی برای اشراف بود. پس از انقلاب، نظام سلطنتی به جمهوری امپریالیستی تغییر یافت. بعضی از دلایل اجتماعی و سیاسی شروع انقلاب، نتیجهٔ ظهور ایده‌های عصر روشنگری، مانند آرزوی آزادی و جمهوریت بود.»

۱) انسان کنشگری فعال است. ـ الزام‌ها و پیامدهای این جهان، سایهٔ خود را بر وجود انسان می‌گستراند. ـ انسان می‌تواند در جهت تداوم جهان خود حرکت کند. ـ جهان اجتماعی از بستر خواسته‌های انسان پدید می‌آید.

۲) انسان کنشگری منفعل نیست. ـ انسان در جهانی دیده می‌گشاید که توسط گذشتگان پدید آمده است. ـ انسان می‌تواند در مسیر حرکت به‌سوی جهانی جدید گام بردارد. ـ ساختن جهانی جدید، نیازمند گسترش معرفت، آگاهی و ارادهٔ نوین است.

۳) انسان کنشگری منفعل نیست. ـ الزام‌ها و پیامدهای این جهان، سایهٔ خود را بر وجود انسان می‌گستراند. ـ ساختن جهانی جدید، نیازمند گسترش معرفت، آگاهی و ارادهٔ نوین است. - جهان اجتماعی از بستر خواسته‌های انسان پدید می‌آید.

۴) جهان اجتماعی از بستر خواسته‌های انسان پدید می‌آید. ـ انسان در جهانی دیده می‌گشاید که توسط گذشتگانش پدید آمده است. ـ ساختن جهانی جدید، نیازمند گسترش معرفت، آگاهی و ارادهٔ نوین است. ـ انسان کنشگری منفعل نیست.

forum.konkur.in

www.konkur.in

۲۰۲- چند مورد از عبارات زیر صحیح نیست؟

- هر جامعه طی نسل‌های مختلف با انتقال فرهنگ خود از طریق صفات ارثی، به بازتولید خویش می‌پردازد.

- در لایه‌های عمیق جهان اجتماعی، اجزاء و پدیده‌هایی قرار دارند که تأثیرات همه‌جانبه و فراگیر نسبت به دیگر اجزا دارند و به همین دلیل بیش‌تر در معرض تغییر و تحول قرار می‌گیرند.

- پیامدها و الزام‌های جهان اجتماعی با آگاهی و ارادهٔ آدمیان پدید می‌آید.

- هیچ جامعه‌ای نمی‌تواند با حفظ هویت خود، مسیر فرهنگی دیگر را ادامه دهد.

۱) چهار ۲) سه ۳) دو ۴) یک

۲۰۳- کدام‌یک، در رابطه با موضوع دانش اجتماعی از دیدگاه متفکران مسلمان و جامعه‌شناسی انتقادی، درست نیست؟

۱) متفکران مسلمان که عقل را هم‌چون حس و تجربه به‌عنوان یک ابزار مستقل معرفتی به رسمیت می‌شناسند، برای داوری ارزشی و هنجاری مشکلی ندارند. - جامعه‌شناسی انتقادی در روش خود از محدود کردن شناخت علمی به شناخت تجربی فاصله می‌گیرد.

۲) جامعه‌شناسان مسلمان به‌دلیل این‌که شناخت علمی را به شناخت حسی و تجربی محدود نمی‌کنند، به محدودیت‌های جامعه‌شناسی تفهمی گرفتار نمی‌شوند. - جامعه‌شناسی انتقادی در روش خود از محدود کردن شناخت علمی به شناخت تجربی فاصله می‌گیرد.

۳) متفکران مسلمان با شناخت تفاوت موضوع عقل عملی و نظری، دانش اجتماعی را شبیه علوم طبیعی نمی‌دانستند. - جامعه‌شناسی انتقادی با قرار گرفتن در محدودهٔ علم تجربی و ابزاری، به سطوح دیگری از علم که توان داوری ارزشی و هنجاری داشته باشد، دست نمی‌یابد.

۴) جامعه‌شناسی انتقادی به‌دلیل این‌که از نشان‌دادن معیار و میزانی که فراتر از محصولات اجتماعی و تاریخی انسان بوده، باز می‌ماند، با مشکل مواجه می‌شود. - اما متفکران مسلمان که عقل را هم‌چون حس و تجربه به‌عنوان یک ابزار مستقل معرفتی به رسمیت می‌شناسند، برای داوری ارزشی و هنجاری مشکلی ندارند.

۲۰۴- در رابطه با تاریخچهٔ جامعه‌شناسی، کدام‌یک درست نیست؟

۱) در قرن نوزدهم، نوعی از حس‌گرایی که شناخت علمی را به دانش حسی و تجربی محدود می‌کرد، غالب شد. این جریان را «اثبات‌گرایی» یا «پوزیتیویسم» می‌نامند.

۲) جامعه‌شناسی از پایان قرن نوزدهم با توجه به تفاوت «موضوع» خود، از علوم طبیعی فاصله گرفت و طی قرن بیستم با توجه به تفاوت «روش» خود، به‌تدریج به روش‌های غیرتجربی نیز اهمیت داد.

۳) در پایان قرن نوزدهم و آغاز قرن بیستم، با آن‌که روش تجربی هم‌چنان به‌عنوان روش اصلی شناخت علمی، مورد پذیرش جامعهٔ علمی بود، تعدیل‌هایی در جامعه‌شناسی به‌وجود آمد.

۴) جامعه‌شناسی از پایان قرن نوزدهم با توجه به تفاوت «موضوع» خود، از علوم طبیعی فاصله گرفت و طی قرن بیستم با توجه به تفاوت «هدف» خود، به‌تدریج به روش‌های غیرتجربی اهمیت داد.

سایت کنکور
Konkur.in

۲۰۵- امور مطرح‌شدهٔ زیر، به ترتیب نتیجهٔ چیست؟

«شناسایی سعادت و کمال آدمی توسط علوم اجتماعی عقلی»، «تدبیر پدیده‌های اجتماعی علوم اجتماعی عقلی»، «شناسایی احکام رسیدن به آرمان‌ها توسط علوم اجتماعی عقلی»

۱) استفاده از عقل نظری ـ استفاده از حس، عقل تجربی و کمک فهم عرفی ـ استفاده از عقل عملی

۲) استفاده از عقل نظری ـ استفاده از عقل عملی ـ شناخت ابعاد معنوی انسان و جهان

۳) استفاده از عقل عملی ـ استفاده از حس، عقل تجربی و کمک فهم عرفی ـ شناخت ابعاد معنوی انسان و جهان

۴) استفاده از عقل عملی ـ استفاده از عقل نظری ـ استفاده از عقل عملی

forum.konkur.in

www.konkur.in

۲۰۶- کدام‌یک به‌ترتیب در رابطه با شناخت علمی، وحیانی و شهودی، درست است؟

۱) شناخت مسائل و قوانین کلی و عام است. ـ این شناخت از منبع طبیعت و شناخت عمومی بهره نمی‌گیرد. ـ معنای خاص وحی شامل همهٔ الهامات می‌شود.

۲) برای کشف واقعیت و شناخت درست و نادرست بودن امور و پدیده‌ها است. ـ حس را به‌عنوان یکی از ابزارهای شناخت مورد توجه قرار می‌دهد. ـ ابزار این شناخت، دل و قلب آدمی است.

۳) اندوختهٔ مشترکی از دانش‌ها و آگاهی‌ها است که هنگام تعامل با دیگران از آن استفاده می‌کنیم. ـ با شناخت عقلانی و عمومی مخالفتی ندارد. ـ مشاهده و استدلال هم از روش‌های این شناخت است.

۴) شناخت علمی برای زندگی اجتماعی مانند هوا برای زندگی انسان ضروری است. ـ ناظر به مسائلی است که برای بشر از فرهنگ و شناخت عمومی وجود دارد. ـ انسان از درون خود بدون استفاده از ابزارهای حسی، بسیاری از امور محسوس و غیرمحسوس را می‌شناسد.

۲۰۷- هر یک از موارد «انکار بخش‌های غیرتجربی و غیرحسی علوم»، «ممانعت از آموزش یا گسترش علمی» و «انکار یا طرد بخشی از علوم» به‌ترتیب، نتیجهٔ کدام است؟

۱) رویکرد دنیوی انسان ـ ناسازگاری شناخت عمومی با شناخت علمی ـ مخالفت شناخت عمومی با شناخت علمی

۲) حس‌گرایی ـ روش جامعه‌شناسی انتقادی برای حل مشکل علم تجربی ـ محدود کردن معنای علم به علم تجربی

۳) حس‌گرایی ـ مخالفت شناخت عمومی با شناخت علمی ـ محدود کردن معنای علم به علم تجربی

۴) روش جامعه‌شناسی انتقادی برای حل مشکل علم تجربی ـ حس‌گرایی ـ ناسازگاری شناخت عمومی و شناخت علمی

۲۰۸- عبارات زیر را به‌ترتیب از حیث صحیح یا غلط بودن مشخص کنید.

- پدیده‌های طبیعی از جهت ارتباط با زندگی اجتماعی، درون جهان اجتماعی قرار دارند.

- تفاوت جهان اجتماعی و نظام اجتماعی در این است که نظام اجتماعی از مجموعهٔ پدیده‌هایی حکایت می‌کند که مربوط به اجتماع هستند.

- جامعهٔ بدون فرهنگ وجود ندارد، اما فرهنگ بدون جامعه به وجود می‌آید.

- بخشی از فرهنگ واقعی می‌تواند در حوزهٔ فرهنگ آرمانی باشد.

۱) غ، ص، ص، غ ۲) ص، غ، غ، ص ۳) ص، ص، غ، ص ۴) غ، غ، ص، ص

۲۰۹- به‌ترتیب، هر یک از موارد زیر، مرتبط با کدام گزینه است؟

«نقش تعیین‌کننده در نظام اجتماعی کل»، «ساختار بزرگ‌تر نهاد اجتماعی» و «مفاهیمی که در واقعیت جدا از هم نیستند.»

۱) برطرف کردن یکی از نیازهای اساسی ـ مربوط به جامعه ـ نظام اجتماعی و جهان اجتماعی

۲) نهادهای اجتماعی ـ مربوط به نظام اجتماعی ـ عناصر و ساختار و ساختمان ورزشگاه

۳) آموزش و پرورش ـ مربوط به جامعه ـ ساختار اجتماعی و نظام اجتماعی کل

۴) چینش عناصر نظام اجتماعی ـ مربوط به نظام اجتماعی ـ نظام اجتماعی و جهان اجتماعی و ساختار اجتماعی

۲۱۰- به‌ترتیب هریک از عبارت‌های زیر، به کدام قسمت جدول مربوط است؟

- کنش‌های اجتماعی انسان‌ها و پیامدهای آن‌ها

- ابداع راه‌هایی برای رسیدن به ذخایر زیرزمینی آب در مناطق خشک

- تغییر آرمان‌ها و ارزش‌های زندگی آدمیان و دگرگونی کنش‌های اجتماعی آنان با شناخت خداوند و فرشتگان و جهان ماوراءطبیعی

معیارشناسی پدیده‌های جهان اجتماعی	پدیده‌های درون جهان اجتماعی	بسط جهان اجتماعی
ج	د	الف

۱) د ـ الف ـ ج

۲) الف ـ د ـ ج

۳) د ـ ج ـ الف

۴) ج ـ الف ـ د

forum.konkur.in

www.konkur.in

۲۱۱- اجزاء متناظر با «ساختمان ورزشگاه»، «مجموعهٔ اجزا و عناصر بیمارستان»، «روابط همسری - فرزندی» و «آموزش و پرورش» به‌ترتیب در جامعه کدام‌اند؟

۱) ساختار اجتماعی ـ نظام اجتماعی ـ جهان اجتماعی ـ نهاد فرهنگی

۲) نظام اجتماعی ـ جهان اجتماعی ـ ساختار اجتماعی ـ نهاد اجتماعی و سیاسی

۳) نظام اجتماعی ـ جهان اجتماعی ـ ساختار اجتماعی ـ نهاد اجتماعی و فرهنگی

۴) جهان اجتماعی ـ ساختار اجتماعی ـ نظام اجتماعی ـ نهاد اجتماعی و فرهنگی

۲۱۲- کدام گزینه به‌ترتیب دربارهٔ منورالفکران غرب‌زده، درست و دربارهٔ روشنفکران چپ، نادرست است؟

۱) حضور سیاسی و اقتصادی کشورهای استعمارگر را یک فرصت می‌دانستند. ـ برخی از آنان، حرکت‌های اجتماعی خود را به‌صورت مکاتب الحادی آشکار، مطرح می‌کردند.

۲) اصلاح را در تقلید از رفتار فرنگیان می‌دیدند. ـ برخی از آن‌ها از رویارویی مستقیم با اندیشه و باور دینی مردم خودداری می‌کردند و گاه، اندیشه‌های خود را در پوشش‌های دینی بیان می‌داشتند.

۳) به ناسیونالیسم که اندیشهٔ سیاسی قوم‌گرایانهٔ غرب متجدد بود، روی می‌آوردند. ـ با اتکا به قدرت استعمار جهانی، در جهت حذف ساختارهای اجتماعی پیشین و ایجاد ساختارهای اجتماعی استعماری جدید اقدام می‌کردند.

۴) رهاورد حکومت آن‌ها در کشورهای اسلامی، استبداد استعماری است. ـ حرکت‌های اعتراض‌آمیز آنان در کشورهای مسلمان در دنیای دو قطبی قرن بیستم، اغلب در سایهٔ حمایت‌های بلوک شرق قرار می‌گرفت.

۲۱۳- عامل پیدایش این آسیب‌ها چیست؟

«مخدوش شدن استقلال سیاسی و اقتصادی جوامع اسلامی»، «قرار گرفتن غرب‌زدگان جوامع اسلامی در حاشیهٔ اندیشه‌های لیبرالیستی»، «به ضعف کشیده شدن عزت و استقلال کشورهای اسلامی»

۱) وابستگی حکومت منورالفکران غرب‌زده به کشورهای استعمارگر ـ فروپاشی بلوک شرق ـ رعب و شیفتگی رجال سیاسی جوامع اسلامی نسبت به فرهنگ غرب

۲) تدوین شناسنامه‌ای ویژه برای جوامع اسلامی از طریق اندیشهٔ سیاسی ناسیونالیستی ـ کودتاهای مورد حمایت بلوک شرق ـ تشکیل حکومت‌های سکولار در جوامع اسلامی

۳) رعب و شیفتگی رجال سیاسی جوامع اسلامی نسبت به فرهنگ غرب ـ از بین رفتن جاذبهٔ بلوک شرق در کشورهای اسلامی ـ وابستگی حکومت منورالفکران غرب‌زده به کشورهای استعمارگر

۴) تشکیل حکومت‌های سکولار در جوامع اسلامی ـ هویت‌سازی برای جوامع اسلامی از طریق اندیشهٔ سیاسی ناسیونالیستی ـ نفوذ دولت‌های غربی در کشورهای اسلامی

۲۱۴- از بین عبارات زیر، کدام موارد درست نیستند؟

الف) قدرت حاکمان سکولار در کشورهای مسلمان، ریشه در باورها و اعتقادات و پیشینهٔ تاریخی این کشورها داشت.

ب) نخستین بیدارگران اسلامی، استقلال اقتصادی و فرهنگی جوامع مسلمان را می‌خواستند.

پ) در مقاومت‌های منفی، حاکمیت پادشاه، غیرمشروع دانسته می‌شود و همکاری سیاسی با آن جز در حد واجبات نظامیه انجام نمی‌شود.

ت) برخی از بیدارگران اسلامی حرکت‌های اجتماعی خود را به‌صورت مکاتب الحادی، آشکار می‌کردند.

ث) مهجور ماندن عدالت و فقاهت، پیامد مناسبات قدرت‌های قومی دولت‌های مسلمان بود.

۱) ب ـ ث ـ ت

۲) الف ـ ب ـ ت

۳) الف ـ ت ـ ث

۴) ب ـ پ ـ ث

forum.konkur.in

www.konkur.in

۲۱۵- هر یک از موارد زیر پیامد چیست؟

«تعامل عالمان دینی با دولت‌های کشورهای مسلمان»، «مهجور و ناتوان باقی ماندن مفاهیم برتر فرهنگ اسلامی»، «تغییر موضع بیدارگران اسلامی از مقاومت منفی به فعالیت رقابت‌آمیز»

۱) ضرورت حفظ امنیت ـ بی‌توجهی سلاطین به فرهنگ اسلامی ـ انعقاد قراردادهای استعماری توسط دولت قاجار

۲) لزوم تقابل سازنده ـ مناسبات قدرت‌های قومی ـ مقاومت در برابر بیگانگان

۳) ضرورت حفظ امنیت ـ مناسبات قدرت‌های قومی ـ انعقاد قراردادهای استعماری توسط دولت قاجار

۴) لزوم تقابل سازنده ـ بی‌توجهی سلاطین به فرهنگ اسلامی ـ مقاومت در برابر بیگانگان

۲۱۶- هر یک از موارد زیر، به‌ترتیب، مربوط به کدام‌یک از گروه‌های زیر است؟

«خطر غرب را بیش‌تر در رفتار سیاسی و اقتصادی آن می‌دیدند»، «خواستار اصلاح رفتار دولت‌های کشورهای مسلمان بودند»، «اعتراض به عملکرد اقتصادی نظام سرمایه‌داری»

۱) منورالفکران غرب‌زده ـ نخستین بیدارگران اسلامی ـ منورالفکران غرب‌زده

۲) نخستین بیدارگران اسلامی ـ نخستین بیدارگران اسلامی ـ روشنفکران چپ

۳) نخستین بیدارگران اسلامی ـ مارکسیست‌ها ـ عالمان دینی

۴) عالمان دینی ـ ناسیونالیست‌ها ـ نخستین بیدارگران اسلامی

۲۱۷- کدام‌یک از گزینه‌های زیر به‌ترتیب، به مفهوم اصلاح از دیدگاه نخستین بیدارگران اسلامی و منورالفکران غرب‌زده اشاره دارد و شکل‌گیری روشنفکری التقاطی چپ پیامد چه بود؟

۱) استقلال اقتصادی و سیاسی ـ اندیشه سیاسی قوم‌گرایانه متجدد ـ سازماندهی اندیشه‌های مارکسیستی در چارچوب اندیشه‌های ناسیونالیستی

۲) بازگشت به اسلام ـ تقلید از رفتار فرنگیان ـ بیان اندیشه‌های مارکسیستی با پوشش دینی

۳) بازگشت به اسلام ـ تقلید از رفتار فرنگیان ـ بیان اندیشه‌های ناسیونالیستی با پوشش دینی

۴) استقلال اقتصادی و سیاسی ـ اندیشه‌های ناسیونالیستی ـ سازماندهی اندیشه‌های مارکسیستی در چارچوب اندیشه‌های لیبرالیستی

۲۱۸- کدام‌یک در رابطه با جنبش عدالتخانه درست است و دولت‌های استعمارگر چگونه توانستند از موفقیت حرکت‌هایی که توسط نخستین بیدارگران اسلامی در حال شکل‌گیری بود، جلوگیری کنند؟

۱) به دنبال تأسیس مجلسی بود که قوانین عادلانه را تدوین کند و شاه را ملزم سازد تا در چارچوب قوانین عادلانهٔ الهی عمل کند. این حرکت، حاکمیت را از مدار استبداد به مدار عدالت منتقل می‌ساخت و در فقه اجتماعی و سیاسی تشیع، این نوع حاکمیت نیز مطلوب و آرمانی بود. ـ توسط روشنفکران

۲) جنبش عدالتخانه از آن جهت که ساختار نظام سیاسی جامعه را تغییر می‌داد، یک انقلاب سیاسی بود و هدف تنها اصلاح کار یا رفتار خاصی از پادشاه نبود، بلکه اصلاح شیوهٔ زمامداری پادشاه بود. ـ توسط نخبگان کشورهای غربی و غیرغربی

۳) هدف تنها اصلاح کار یا رفتار خاصی از پادشاه نبود، بلکه اصلاح شیوهٔ زمامداری پادشاه بود و حاکمیتی بود که فساد آن از استبداد کم‌تر بود، به همین جهت عالمان مسلمان نام مشروطه بر آن نهادند و منظور آنان مشروطه کردن حاکمیت به احکام عادلانهٔ الهی بود. ـ به کمک مستشرقان و تاریخ‌نگاران غربی

۴) به دنبال تأسیس مجلسی بود که قوانین عادلانه را تدوین کند و شاه را ملزم سازد تا در چارچوب قوانین عادلانهٔ الهی عمل کند و هدف تنها اصلاح کار یا رفتار خاصی از پادشاه نبود، بلکه اصلاح شیوهٔ زمامداری پادشاه بود. ـ به کمک منورالفکران غرب‌زده

۲۱۹- عبارت «در شرق مسلمانان را دیدم و اسلام را ندیدم و در غرب اسلام را دیدم و مسلمانان را ندیدم.» به چه کسی منسوب است و کدام مورد درباره‌ی اعتراض روشنفکران چپ به نسل اول صحیح نیست؟

۱) محمد عبده ـ از جهت گریز از بنیان‌های اسلام و اسلام‌ستیزی بود.

۲) سیدجمال‌الدین اسدآبادی ـ اعتراض به عملکرد اقتصادی نظام سرمایه‌داری بود.

۳) محمد عبده ـ اعتراض به عملکرد اقتصادی نظام سرمایه‌داری بود.

۴) سیدجمال‌الدین اسدآبادی ـ از جهت گریز از بنیان‌های اسلام و اسلام‌ستیزی بود.

forum.konkur.in

www.konkur.in

۲۲۰- به‌ترتیب مصداق‌های الف، ب و ج کدام‌اند؟

جریان‌ها	ویژگی‌ها
بیدارگران اسلامی	ج
الف	خودداری از رویارویی مستقیم با باور دینی مردم
منورالفکران غرب‌زده	ب

۱) روشنفکران چپ ـ ضرورت اصلاحات در کشور ـ آگاهی از خطر جوامع غربی

۲) بیدارگران اسلامی ـ اعتراض به عملکرد اقتصادی نظام های لیبرالیستی ـ اتحاد ملل اسلامی

۳) منورالفکران ـ خودداری از رویارویی با اندیشهٔ دینی ـ اصلاح کشورهای اسلامی

۴) ناسیونالیست‌ها ـ طرح حرکت‌های اجتماعی در قالب مکاتب الحادی ـ بازگشت به اسلام و عمل به آن

۲۲۱- دیدگاه مطرح شده در کدام گزینه مطابق با بیت زیر است؟

«وجود اندر کمال خویش جاری است / تعیّن‌ها امور اعتباری است»

۱) وجود تنها مفهومی است که دارای منشأ واقعی است.

۲) همانند وجود مفهوم ماهیت نیز متعلق به ذهن آدمی است.

۳) وجود نشان‌دهندهٔ شیء خارجی است.

۴) جایگاه ماهیت در ذهن است در حالی‌که مفهوم وجود در ذهن نیست.

۲۲۲- در صورتی می‌گوییم مفهومی اصالت دارد که ...

۱) برای شخص مدرِک، واقعی باشد.

۲) ساخته و پرداختهٔ ذهن باشد.

۳) واقعی و عینی باشد.

۴) جزئی از ماهیت باشد.

۲۲۳- به‌ترتیب نوع مفاهیم کلی «عدد ـ انسان ـ دانایی» در کدام گزینه به درستی ذکر شده است؟

۱) مشکک ـ متواطی ـ مشکک

۲) مشکک ـ مشکک ـ متواطی

۳) متواطی ـ متواطی ـ مشکک

۴) متواطی ـ متواطی ـ متواطی

۲۲۴- نظریهٔ تشکیک وجود در تفسیر کدام مسئله ارائه شده است؟

۱) اشتراک لفظی یا معنوی وجود

۲) اختلاف خواص و آثار اشیا

۳) اصالت وجود یا ماهیت

۴) ملاک نیازمندی معلول به علت

۲۲۵- کدام گزینه در رابطه با نظریهٔ فقر وجودی صدرالمتألهین نادرست است؟

۱) این نظریه بدون پذیرش تشکیک وجودی بی‌معناست.

۲) غنی بالذات هر موجودی است که وجود برای ذاتش واجب شده است.

۳) این نظریه حاقّ واقعیت یعنی وجود و هستی موجودات را مستقل نمی‌داند.

۴) خداوند هم علت ایجاد و هم علت باقی ماندن جهان هستی است.

۲۲۶- در مورد حرکت جوهری طبق نظر ملاصدرا کدام گزینه نادرست است؟

۱) دگرگونی، برخلاف صفات و حالات دیگر شیء، تابع شیء نیست.

۲) هر تغییر باید در متن واقعیت، یعنی در وجود اشیا ایجاد شود.

۳) زمان را می‌توان از ابعاد جسم مادی دانست که فعلیت وجود شیء منوط به آن است.

۴) تغییر و تبدیل ماهیت، لزوماً موجب نفی واقعیت شیء نمی‌شود.

۲۲۷- منکرین اصل علیت کدام مورد را انکار می‌کنند؟

۱) وجود رابطه میان حوادث

۲) تأثیر مشاهدات بر باورها

۳) تأثیر مشاهدات بر باورهای انسان

۴) تعاقب برخی از حوادث نسبت به هم

سایت کنکور Konkur.in

forum.konkur.in

www.konkur.in

۲۲۸- وقتی آتش چوبی را می‌سوزاند، ...

۱) حواس، علت سوختن چوب را درک نمی‌کنند.
۲) حواس سوختن چوب و تجربه علتش را می‌فهمد.
۳) سوختن چوب را عقل می‌فهمد، حس درک نمی‌کند.
۴) تجربهٔ انسان به تدریج و در طی زمان، علت سوختن را می‌فهمد.

۲۲۹- علم انسان به کدام‌یک از قضایای زیر مصداق علم حضوری است؟

۱) هر حادثه علتی دارد.
۲) از رفتارت جلوی بچه‌ها خیلی ناراحت شدم.
۳) من مورد اعتماد دوستانم هستم.
۴) در این دنیا افراد دیگری غیر از من هم وجود دارند.

۲۳۰- علّامه طباطبایی مطالب کتاب اصول فلسفه و روش رئالیسم را در نقد مبانی فلسفه‌های جدید، خصوصاً مارکسیسم و ... بیان نمود و ... از آثار امام خمینی (ره) است.

۱) ماتریالیسم ـ تعلیقات بر شرح مصباح‌الانس
۲) رئالیسم ـ شرح مفتاح‌الغیب
۳) رئالیسم ـ تعلیقات بر شرح فصوص‌الحکم
۴) ماتریالیسم ـ شرح مصباح‌الانس

۲۳۱- به‌ترتیب در کدام گزینه آگاهانه یا ناآگاهانه بودن فعالیت‌های زیر بیان شده است؟

«انتخاب موضوعات تفکر -رعایت ضوابط تفکر -اندیشیدن و تعقل -ساماندهی تفکر برای اشتباه کمتر»

۱) آگاهانه ـ آگاهانه ـ آگاهانه ـ ناآگاهانه
۲) آگاهانه ـ آگاهانه ـ ناآگاهانه ـ ناآگاهانه
۳) ناآگاهانه ـ ناآگاهانه ـ ناآگاهانه ـ آگاهانه
۴) آگاهانه ـ ناآگاهانه ـ ناآگاهانه ـ آگاهانه

۲۳۲- سخن از واقعیت یا عدم واقعیت یک مفهوم با استفاده از ... است و ... چیزی است که ... مفهوم را روشن می‌کند.

۱) تصدیق ـ استدلال ـ هستی
۲) تصور ـ تصدیق ـ هستی
۳) تصور ـ تعریف ـ چیستی
۴) تصدیق ـ تعریف ـ چیستی

۲۳۳- کدام نسبت را می‌توان میان دو مفهوم از مفاهیم زیر پیدا کرد؟

-مشهد
- شهر مذهبی
- کشور

۱) تساوی
۲) عموم و خصوص مطلق
۳) تباین
۴) عموم و خصوص من‌وجه

۲۳۴- کدام مفهوم لازمهٔ یک نوع خاص است؟

۱) جسم نامی نسبت به حیوان
۲) سخن‌گو نسبت به انسان
۳) سیاه نسبت به جسم
۴) شکل نسبت به مثلث

۲۳۵- در رابطه با قضیهٔ ... می‌توان گفت ...

۱) منفصل حقیقی ـ صدق و کذب یک طرف قضیه مجهول است.
۲) شخصیه ـ همواره با سور جزئی شروع می‌شود.
۳) مانعةالخلو ـ ممکن است هر دو طرف آن درست باشد.
۴) شرطی متصل ـ جمله‌ای که در معنای متبوع است، تالی می‌نامیم.

۲۳۶- با توجه به کذب قضایای «بعضی الف ب نیست» و «هر ج ب است»، کدام قضیه لزوماً صادق نیست؟

۱) بعضی ج غیر الف است
۲) بعضی ج الف نیست
۳) بعضی غیر الف ج است
۴) بعضی الف ج نیست

۲۳۷- بحث از قواعد ذهن در علم به عالم خارج می‌تواند فلسفه را با ... پیوند دهد و سخن از اینکه انسان تابع شرایط پایگاه طبقاتی است یا نه مربوط به ... می‌باشد.

۱) فلسفهٔ روان‌شناسی ـ جامعه‌شناسی
۲) روان‌شناسی ـ جامعه‌شناسی
۳) روان‌شناسی ـ فلسفه
۴) فلسفهٔ روان‌شناسی ـ فلسفه

سایت کنکور Konkur.in

forum.konkur.in

www.konkur.in

۲۳۸- کدام عبارت، مورد قبول و استفادهٔ همه دانشمندان علوم تجربی است؟

۱) هر حادثه‌ای در این جهان، با دخالت آگاهانهٔ یک عامل ایجاد می‌شود.

۲) اصل یکنواخت عمل کردن طبیعت، از فرض‌هایی است که به ندرت نقض می‌شود.

۳) حواس به ندرت خطا می‌کنند و بنابراین می‌توان ادراکات آن‌ها را اساس علوم دانست.

۴) روش تجربی روشی است که به کمک آن، می‌توان بسیاری از اسرار طبیعت را کشف کرد.

۲۳۹- کدام‌یک از موارد زیر از نتایج مغالطه‌های سوفسطائیان محسوب می‌گردد؟

۱) تأثیر عمیق و گسترده در تاریخ فلسفه

۲) گسترش بحث‌های استدلالی

۳) مورد توجه واقع شدن فن منطق

۴) تهدید جدی برای تحصیل معرفت

۲۴۰- طبق نظر سقراط کدام گزینه از علل احتمالی محاکمهٔ وی نبود؟

۱) مزاحمت سقراط برای فضل‌فروشان و جاه‌طلبان

۲) مبارزهٔ سقراط با سوفسطائیان و رسوا کردن آن‌ها

۳) ادعای سقراط مبنی بر الهی بودن رسالتش

۴) حسادت مدعیان آموزش و پرورش در اثر علاقهٔ جوانان به سقراط

۲۴۱- به‌ترتیب هریک از ویژگی‌های زیر مربوط به کدام دورهٔ کودکی است؟

(شکل‌گیری مفهوم خود - استفاده از سرنخ‌ها - توانایی انجام تکالیف به صورت دسته‌جمعی - بهبود قابل ملاحظهٔ مهارت‌های حرکتی درشت - لاغر به نظر رسیدن کودکان)

۱) دوم ـ دوم ـ اول ـ اول ـ دوم ۲) اول ـ اول ـ دوم ـ اول ـ دوم ۳) اول ـ دوم ـ دوم ـ دوم ـ اول ۴) اول ـ دوم ـ دوم ـ اول ـ اول

۲۴۲- جملهٔ زیر بیان‌کنندهٔ کدام خصوصیت و جنبهٔ رشد است؟

«رضا اضافه وزن دارد و نمی‌تواند به خوبی با هم‌کلاسی‌هایش فوتبال بازی کند. ناامیدی در ورزش کردن، او را از درس خواندن هم دلسرد کرده است.»

۱) انعطاف‌پذیری

۲) کل‌گرایی

۳) تحت‌تأثیر شرایط بودن

۴) مرحله‌ای و مداوم بودن

سایت کنکور
Konkur.in

۲۴۳- رفتارهایی هم‌چون «لغزش‌های کلامی»، در دیدگاه فروید چگونه تبیین می‌شود؟

۱) عملکرد غیرمستقیم و خارج از حیطهٔ آگاهی فرد

۲) عملکرد مستقیم و خارج از حیطهٔ آگاهی احساسات

۳) عملکرد غیرمستقیم و آگاهانهٔ احساسات

۴) عملکرد مستقیم و آگاهانهٔ رفتارها

forum.konkur.in

www.konkur.in

۲۴۴-اطلاعات توجه‌نشده‌ای که در سیستم شناختی ما مورد تجزیه و تحلیل قرار می‌گیرند، بر حسب چه امری در بخش هشیار ذهن ما حضور می‌یابند؟

۱) ارتباط با موقعیت‌ها و شرایط خاص
۲) میزان تجزیه و تحلیل اطلاعات
۳) محرک‌ها و پاسخ‌ها
۴) رابطهٔ شناخت و تکلیف

۲۴۵- هر کدام از موارد زیر به‌ترتیب، از یافته‌های کدام‌یک از دانشمندان محسوب می‌شود؟

«سندرم تطابق عمومی، پدیدهٔ ناخودآگاه، صدمه به یادگیری موش‌ها در اثر برداشتن قسمتی از کورتکس، مفهوم دلبستگی»

۱) پل بروکا ـ جان بالبی ـ هانس سلیه ـ فروید
۲) هانس سلیه ـ فروید ـ پل بروکا ـ جان بالبی
۳) هانس سلیه ـ فروید ـ کارل لشلی ـ جان بالبی
۴) کارل لشلی ـ فروید ـ کارل لشلی ـ جان بالبی

۲۴۶- زندگی در مناطق گرمسیری، چاقی و تغذیهٔ با کیفیت به‌ترتیب چه تأثیری در سن بلوغ دارند؟

۱) زودتر ـ دیرتر ـ دیرتر
۲) دیرتر ـ زودتر ـ زودتر
۳) زودتر ـ زودتر ـ زودتر
۴) دیرتر ـ دیرتر ـ دیرتر

۲۴۷-

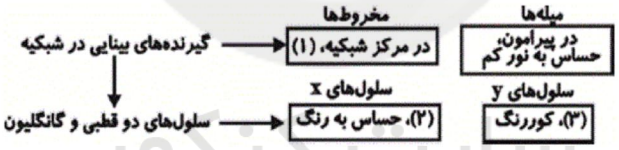

جاهای خالی نمودار زیر به‌ترتیب با کدام‌یک از گزینه‌های زیر تکمیل می‌شوند؟

۱) عدم حساسیت به رنگ و جزئیات ـ سلول‌های کوچک ـ پیرامون شبکیه
۲) عدم حضور در لکهٔ زرد ـ حضور در لکهٔ زرد ـ پیرامون شبکیه
۳) حضور در لکهٔ زرد ـ سلول‌های کوچک ـ پیرامون شبکیه
۴) برای ادراک حرکت ـ حضور در لکهٔ زرد ـ در مرکز شبکیه

۲۴۸- «مریم پس از تصادفی که با ماشین داشته است، نمی‌تواند چهرهٔ افراد را تشخیص دهد و افراد را با هم اشتباه می‌گیرد.» به نظر شما کدام قسمت از مغز وی دچار آسیب شده است؟

۱) لوب پس‌سری
۲) لوب آهیانه‌ای
۳) لوب گیجگاهی
۴) لوب پیشانی

forum.konkur.in

www.konkur.in

۲۴۹- تفکر دربارهٔ خود به واسطهٔ چه توانایی‌هایی در نوجوانان ایجاد می‌شود و اینکه نوجوانان خود را متفاوت از دیگران ببینند، به کدام‌یک از خطرات درون‌نگری در نوجوانان اشاره دارد؟

۱) تفکر فرضیه‌سازی و استدلال قیاسی ـ ویژگی شکست‌ناپذیری

۲) تفکر انتزاعی و استدلال استقرایی ـ ویژگی شکست‌ناپذیری

۳) تفکر انتزاعی و استدلال استقرایی ـ ویژگی قهرمان‌سازی

۴) تفکر فرضیه‌سازی و استدلال قیاسی ـ ویژگی قهرمان‌سازی

۲۵۰- بیت «چشم ظاهربین به کنه روح نتواند رسید / سوزن دجّال چشم، از حال عیسی غافل است» از صائب تبریزی در مذمّت کدام رویکرد روان‌شناسی است؟

۱) روان‌کاوی ۲) رفتاری ۳) انسان‌گرایی ۴) شناختی

سایت کنکور
Konkur.in

forum.konkur.in

www.konkur.in

A : پاسخ نامه(کلید) آزمون ۳۰ فروردین ۱۳۹۸ گروه چهارم انساني دفترچه

1 ✓	51 ✓	101 ✓	151 ✓	201 ✓
2 ✓	52 ✓	102 ✓	152 ✓	202 ✓
3 ✓	53 ✓	103 ✓	153 ✓	203 ✓
4 ✓	54 ✓	104 ✓	154 ✓	204 ✓
5 ✓	55 ✓	105 ✓	155 ✓	205 ✓
6 ✓	56 ✓	106 ✓	156 ✓	206 ✓
7 ✓	57 ✓	107 ✓	157 ✓	207 ✓
8 ✓	58 ✓	108 ✓	158 ✓	208 ✓
9 ✓	59 ✓	109 ✓	159 ✓	209 ✓
10 ✓	60 ✓	110 ✓	160 ✓	210 ✓
11 ✓	61 ✓	111 ✓	161 ✓	211 ✓
12 ✓	62 ✓	112 ✓	162 ✓	212 ✓
13 ✓	63 ✓	113 ✓	163 ✓	213 ✓
14 ✓	64 ✓	114 ✓	164 ✓	214 ✓
15 ✓	65 ✓	115 ✓	165 ✓	215 ✓
16 ✓	66 ✓	116 ✓	166 ✓	216 ✓
17 ✓	67 ✓	117 ✓	167 ✓	217 ✓
18 ✓	68 ✓	118 ✓	168 ✓	218 ✓
19 ✓	69 ✓	119 ✓	169 ✓	219 ✓
20 ✓	70 ✓	120 ✓	170 ✓	220 ✓
21 ✓	71 ✓	121 ✓	171 ✓	221 ✓
22 ✓	72 ✓	122 ✓	172 ✓	222 ✓
23 ✓	73 ✓	123 ✓	173 ✓	223 ✓
24 ✓	74 ✓	124 ✓	174 ✓	224 ✓
25 ✓	75 ✓	125 ✓	175 ✓	225 ✓
26 ✓	76 ✓	126 ✓	176 ✓	226 ✓
27 ✓	77 ✓	127 ✓	177 ✓	227 ✓
28 ✓	78 ✓	128 ✓	178 ✓	228 ✓
29 ✓	79 ✓	129 ✓	179 ✓	229 ✓
30 ✓	80 ✓	130 ✓	180 ✓	230 ✓
31 ✓	81 ✓	131 ✓	181 ✓	231 ✓
32 ✓	82 ✓	132 ✓	182 ✓	232 ✓
33 ✓	83 ✓	133 ✓	183 ✓	233 ✓
34 ✓	84 ✓	134 ✓	184 ✓	234 ✓
35 ✓	85 ✓	135 ✓	185 ✓	235 ✓
36 ✓	86 ✓	136 ✓	186 ✓	236 ✓
37 ✓	87 ✓	137 ✓	187 ✓	237 ✓
38 ✓	88 ✓	138 ✓	188 ✓	238 ✓
39 ✓	89 ✓	139 ✓	189 ✓	239 ✓
40 ✓	90 ✓	140 ✓	190 ✓	240 ✓
41 ✓	91 ✓	141 ✓	191 ✓	241 ✓
42 ✓	92 ✓	142 ✓	192 ✓	242 ✓

سایت کنکور
Konkur.in

forum.konkur.in

43 ☐ ☐ ☐ ☑	93 ☐ ☐ ☐ ☑	143 ☑ ☐ ☐ ☐	193 ☐ ☑ ☐ ☐	243 ☑ ☐ ☐ ☐
44 ☑ ☐ ☐ ☐	94 ☑ ☐ ☐ ☐	144 ☑ ☐ ☐ ☐	194 ☐ ☐ ☑ ☐	244 ☑ ☐ ☐ ☐
45 ☐ ☐ ☑ ☐	95 ☐ ☑ ☐ ☐	145 ☐ ☑ ☐ ☐	195 ☐ ☑ ☐ ☐	245 ☐ ☐ ☑ ☐
46 ☐ ☑ ☐ ☐	96 ☐ ☐ ☐ ☑	146 ☐ ☐ ☑ ☐	196 ☐ ☑ ☐ ☐	246 ☐ ☐ ☑ ☐
47 ☐ ☑ ☐ ☐	97 ☐ ☑ ☐ ☐	147 ☐ ☐ ☑ ☐	197 ☐ ☐ ☐ ☑	247 ☐ ☐ ☑ ☐
48 ☐ ☐ ☑ ☐	98 ☐ ☑ ☐ ☐	148 ☐ ☐ ☑ ☐	198 ☐ ☐ ☑ ☐	248 ☐ ☐ ☑ ☐
49 ☐ ☐ ☑ ☐	99 ☐ ☐ ☑ ☐	149 ☑ ☐ ☐ ☐	199 ☑ ☐ ☐ ☐	249 ☐ ☐ ☐ ☑
50 ☐ ☐ ☑ ☐	100 ☐ ☑ ☐ ☐	150 ☐ ☐ ☑ ☐	200 ☐ ☐ ☑ ☐	250 ☐ ☑ ☐ ☐

سایت کنکور
Konkur.in

www.konkur.in

بنیاد علمی آموزشی قلم‌چی (وقف عام)

پاسخ‌نامهٔ

فارغ‌التحصیلان انسانی

(۳۰ فروردین ماه ۱۳۹۸)

سایت کنکور
Konkur.in

بنیاد علمی آموزشی قلم‌چی (وقف عام)

دفتر مرکزی: خیابان انقلاب بین صبا و فلسطین پلاک ۹۲۳ – بنیاد علمی آموزشی قلم‌چی (وقف عام) ۶۴۶۳-۰۲۱

«تمام دارایی‌ها و درآمدهای بنیاد علمی آموزشی قلم‌چی وقف عام است بر گسترش دانش و آموزش»

forum.konkur.in

www.konkur.in

پدید آورندگان آزمون

گزینشگران و ویراستاران

نام درس	گزینشگر	مسئول درس	ویراستاران علمی
زبان و ادبیّات فارسی	حمید محدثی	حمید محدثی	آناهیتا اصغری، مرتضی منشاری
عربی (۲)	محمدصادق محسنی	محمدصادق محسنی	درویشعلی ابراهیمی
دین و زندگی	حامد دورانی	حامد دورانی	محمد آقا صالح، سکینه گلشنی
زبان انگلیسی	نسترن راستگو	نسترن راستگو	آناهیتا اصغری، فریبا توکلی
ریاضی پایه (سال چهارم)	محمد بحیرایی	محمد بحیرایی	فاطمه فهیمیان، مهدی ملارمضانی
ریاضی (۱)	محمد بحیرایی	محمد بحیرایی	فاطمه فهیمیان، مهدی ملارمضانی
آمار و مدل‌سازی و ریاضی سال سوم	محمد بحیرایی	محمد بحیرایی	فاطمه فهیمیان، مهدی ملارمضانی
اقتصاد	مریم بوستان	مریم بوستان	سارا شریفی، مهسا عفتی
ادبیّات فارسی سال چهارم	نسرین حق‌پرست	نسرین حق‌پرست	محمدحسن احمدی
آرایه‌های ادبی	حمید محدثی	حمید محدثی	محمدحسن احمدی
تاریخ ادبیّات ایران و جهان (۱)	فرهاد علی‌نژاد	فرهاد علی‌نژاد	محمدحسن احمدی
تاریخ ادبیّات ایران و جهان (۲)	فرهاد علی‌نژاد	فرهاد علی‌نژاد	محمدحسن احمدی
عربی سال چهارم	محمدصادق محسنی	محمدصادق محسنی	درویشعلی ابراهیمی
تاریخ‌شناسی	میلاد هوشیار	میلاد هوشیار	مریم بوستان
جغرافیای سال چهارم	محمدعلی خطیبی	محمدعلی خطیبی	مریم بوستان
تاریخ ایران و جهان (۱) و (۲)	میلاد هوشیار	میلاد هوشیار	مریم بوستان
جغرافیای (۱) و (۲)	محمدعلی خطیبی	محمدعلی خطیبی	مریم بوستان
علوم اجتماعی	محمدابراهیم مازنی	محمدابراهیم مازنی	مهسا عفتی
فلسفهٔ سال چهارم	موسی اکبری	موسی اکبری	فرهاد علی‌نژاد
منطق و فلسفهٔ سال سوم	موسی اکبری	موسی اکبری	فرهاد علی‌نژاد
روان شناسی	مهسا عفتی	مهسا عفتی	فرهاد علی‌نژاد

گروه فنی و تولید

مدیر گروه	سارا شریفی (اختصاصی)، علی اسدی (عمومی)
مسئول دفترچه	زهرا دامیار (اختصاصی)، سپیده عرب (عمومی)
گروه مستندسازی	مدیر: مریم صالحی، حامد هوشیاران، مسئول دفترچه (اختصاصی): زهره قموشی
حروف‌چین و صفحه‌آرا	لیلا عظیمی (اختصاصی)، نوشین اشرفی (عمومی)
ناظر چاپ	سوران نعیمی

forum.konkur.in

www.konkur.in

زبان و ادبیات فارسی

۱- گزینهٔ «۱» *(آناهیتا اصغری‌تاری)*

معنای صحیح واژه‌های نادرست: منتشا: مأخوذ از نام شهر «منتشا»؛ عصایی مخصوص از چوب ستبر و گره‌دار که درویشان و قلندران با خود دارند. / پور: پسر

(زبان و ادبیات فارسی پیش دانشگاهی، واژه، ترکیبی)

۲- گزینهٔ «۲» *(حمید مصدّق)*

معنای صحیح واژه‌های نادرست: کوپال: گرز آهنی ـ مداعبت: شوخی کردن، مزاح کردن ـ آثار: جمع اثر، خبرها، روایت‌های دینی

(ادبیات فارسی ۳، واژه، ترکیبی)

۳- گزینهٔ «۴» *(آناهیتا اصغری‌تاری)*

معنای صحیح ترکیب‌های نادرست: سورت و تندی، شعرِ محضِ خوب، شغاد و رستم

(زبان و ادبیات فارسی، املا، ترکیبی)

۴- گزینهٔ «۴» *(حمید مصدّق)*

املای صحیح کلمات نادرست: هرس ← حرس، خوش هنین ← خوش حنین، مُحمل ← مُهمل

(ادبیات فارسی ۳، املاء، ترکیبی)

۵- گزینهٔ «۱» *(حمید مصدّق)*

قصص‌الانبیا: ابواسحق ابراهیم‌بن منصور نیشابوری ـ تبسم‌های شرقی: زکریا اخلاقی ـ انسان کامل: عزیزالدین‌بن محمد نسفی ـ منطق‌الطیر: عطار نیشابوری ـ صوفیانه‌ها و عارفانه‌ها: نادر ابراهیمی

(ادبیات فارسی ۳، تاریخ ادبیات، ترکیبی)

۶- گزینهٔ «۴» *(حمید مصدّق)*

تشریح گزینه‌های دیگر:

۱) «برگ» ایهام تناسب دارد: ۱- برگ درخت، ۲- نغمه که در این معنا با «نوا» تناسب دارد. هم‌چنین «نوا» نیز ایهام تناسب دارد.

۲) «دور از رخت» ایهام دارد: دوری از دیدار سیمای تو، ۲- فعل دعایی به معنای «دور باد»

۳) «مردمان» ایهام دارد: ۱- انسان‌ها، ۲- مردمک‌های چشم

(آرایه، ترکیبی)

۷- گزینهٔ «۳» *(محسن اصغری)*

تمامی جملات این گزینه دارای فعل هستند.

خندان می‌روی – می‌گویی – عید مبارک باد / عید هیچ کس همچو عید ما مبارک نیست.

(زبان فارسی ۳، دستور، صفحه‌های ۴۶ و ۴۷)

۸- گزینهٔ «۲» *(کاظم کاظمی)*

مفهوم مشترک بیت صورت سؤال و بیت گزینهٔ «۲»: چیرگی ظلم و استبداد بر فضای جامعه. *(زبان و ادبیات فارسی پیش دانشگاهی ، مفهوم، صفحهٔ ۱۲۵)*

۹- گزینهٔ «۱» *(سپهر حسن‌خان‌پور)*

بیت صورت سؤال بر فنای عاشق در راه معشوق تأکید دارد اما شاعر در بیت گزینهٔ «۱» می‌گوید که من پروانه‌ای نیستم که خود را فدای آتش شمع کنم.

(ادبیّات فارسی (۳)، مفهوم، صفحهٔ ۶۵)

۱۰- گزینهٔ «۳» *(کنکور سراسری ۹۱)*

ابیات گزینهٔ «۳» قرابت مفهومی ندارند.

بیت اوّل: حیات راستین و زندگی واقعی عاشقان در این است که قربانی معشوق شوند. تنها دلدادگان می‌توانند صاحب‌دل باشند.

بیت دوم: انسان واقعی از مرگ باکی ندارد، آن‌چه سبب هلاک شدن آدمی می‌شود، دورنگی و نفاق است.

بیت اوّل بر «قربانی شدن عاشقان به خاطر معشوقان» و بیت دوم بر«نکوهش دورویی» تأکید دارد.

(ادبیّات فارسی (۳)، مفهوم، صفحه‌های ۵۷، ۵۹، ۶۷ و ۱۳۱)

۱۱- گزینهٔ «۳» *(سراسری هنر- ۹۳)*

در دورهٔ سوم، شعر نو تغزلی گسترش یافت و زبان رمزگونه و ادبیات اجتماعی و حماسی که چندان خوشایند رژیم سلطنت نبود، رواج پیدا کرد.

(زبان و ادبیات فارسی پیش دانشگاهی، تاریخ ادبیات، صفحهٔ ۱۰۲)

۱۲- گزینهٔ «۱» *(سراسری انسانی- ۹۵)*

در بیت گزینهٔ «۱» آرایهٔ «جناس» به کار نرفته است اما تلمیح به داستان حضرت یوسف مشهود است.

تشریح سایر گزینه‌ها:

۲) استعاره: تراوش کردن اسرار، راز گوهر، سینهٔ دریا (هر سه مورد، استعارهٔ مکنیه‌اند)/ کنایه: پرخون بودن دل، تراوش کردن اسرار عشق و پرده‌پوش راز بودن

۳) واج‌آرایی: تکرار واج‌های «س»، و . . .»

استعاره: سرو روان = یار (استعارهٔ مصرّحه)

۴) ایهام: بگرفت ماه از او ← ۱) چهره همچون ماه یار را فراگرفت. (پوشاند) ۲) ماه را دچار خسوف کرد.

به در نیست راه از او ← ۱) مسدود و بسته است. ۲) راه رهایی از آن وجود ندارد.

(آرایه، ترکیبی)

۱۳- گزینهٔ «۳» *(سراسری ریاضی- ۹۴)*

آرایه‌ها به‌ترتیب بر این پایه‌اند:

تضاد: بیت «د»: «دوری» و «وصال»/ ایهام: بیت «الف»: بوی ← ۱- رایحه، ۲- امید/ تناقض: بیت «هـ»: خم طرّهٔ دوست، «دام نجات» است./ تشخیص: بیت «ج»: سرو در گلستان از روی حیا می‌نشیند./ حسن تعلیل: بیت «ب»: به دلیل این‌که اشکِ چشمانم رهگذارم را گرفته‌اند، به کوی دوست گذارم نمی‌افتد.

(آرایه، ترکیبی)

forum.konkur.in

www.konkur.in

۱۴- گزینهٔ «۴» *(سراسری انسانی - ۹۶)*

تشنگان بادیه را جان به لب ←جان به لبِ تشنگان بادیه

(زبان فارسی ۳، دستور، صفحهٔ ۱۱۶)

۱۵- گزینهٔ «۱» *(سراسری هنر- ۹۴)*

جملهٔ اول: من دویدم در باغ ← دو جزئی

جملهٔ چهارم: داشت در پای چناری غمگین، تخم آواز قناری می‌کاشت ← سه جزئی با مفعول

جملهٔ پنجم: ناگهان شوق تپش در دل و جانم جوشید ← دو جزئی

(زبان فارسی ۳، دستور، صفحه‌های ۴۱ تا ۴۷)

۱۶- گزینهٔ «۱» *(سراسری خارج کشور- ۹۶)*

مرغ دل صاحب نظران ← مرغ (هسته) / دل (مضاف الیه) / صاحب نظران (وابسته‌ی مضاف الیه و اسم مرکّب)

(زبان فارسی ۳، دستور، صفحه‌های ۶۰ و ۷۲)

۱۷- گزینهٔ «۴» *(سراسری خارج کشور- ۹۶)*

تلاش برای آگاهی و بیداری مردم در مقابل ظلم و ستم حاکم بر جامعه، و انتظار بیهوده کشیدن برای رسیدن به آزادی، مضمون مشترک منظومهٔ سؤال و گزینهٔ «۴» است.

(زبان و ادبیات فارسی پیش دانشگاهی، مفهوم، صفحه‌های ۱۰۴ و ۱۰۵)

۱۸- گزینهٔ «۱» *(سراسری تجربی- ۹۴)*

مفهوم کلّی شعر «خوان هشتم» به پایان غم‌انگیز کشته شدن رستم و رخش به دست شغاد، برادر ناتنی رستم اشاره دارد که رستم پهلوان حماسی شاهنامه، سرفراز و پیروز از هفت‌خوان گذشته و در بُن چاه نیرنگ و غدر نابرادرِ خود گرفتار شده است.

مفهوم ابیات «۲، ۳ و ۴» هم همانند مفهوم کلّی خوان هشتم به نامردیِ انسان‌های پَست اشاره دارند. در بیت ۱، سخن از وفاداری عاشق به معشوق است.

(زبان و ادبیات فارسی پیش دانشگاهی، مفهوم، صفحهٔ ۱۰۷)

۱۹- گزینهٔ «۲» *(کنکور سراسری انسانی ۹۶)*

ابیات ۱، ۳ و ۴، بیانگر این مفهوم است که اشک غمگسار دل غمدیدهٔ عاشقان و موجب فرونشاندن آتش دل و بسیار خوش‌گوار است. در گزینهٔ «۲»، به پُر بودن چشم از اشک اشاره شده است.

(ادبیات فارسی ۳، مفهوم ، صفحهٔ ۷۰)

۲۰- گزینهٔ «۳» *(کنکور سراسری انسانی ۹۳)*

در بیت صورت سؤال و گزینه‌های «۱، ۲ و ۴» به این امر توصیه شده است که نباید به کم قانع بود و باید به درجات کامل‌تر رسید، ولی مفهوم گزینهٔ «۳» این است که هر کس در دایرهٔ گردش روزگار بیفتد باید تسلیم روزگار باشد.

(ادبیات فارسی ۳، مفهوم، صفحهٔ ۱۲۲)

عربی (۲)

۲۱- گزینهٔ «۲» *(رضا معصومی)*

«کلّما»: هربار/ «أتذکّر»: به یاد می‌آورم/ «کلام أبی»: سخن پدرم / «أفکّر»: فکر می‌کنم/ «لحظةً»: (مفعول فیه) لحظه‌ای، یک لحظه/ «أخافُ»: می‌ترسم/ «عاقبة أمری»: سرانجام کارم

(عربی (۲)، ترجمه، ترکیبی)

۲۲- گزینهٔ «۱» *(سیدمحمدعلی مرتضوی)*

«یجیب»: پاسخ می‌دهد/ «قبل أن»: قبل از این‌که/ «یُسمع کلام النّاس»: (در این‌جا) سخن مردم شنیده شود/ «یحکم»: داوری می‌کند/ «امور النّاس»: کارهای مردم/ «دون العلم»:بدون علم

(عربی (۲)، ترجمه، ترکیبی)

۲۳- گزینهٔ «۴» *(مهران ترکمان)*

«کلّ هذه»: تمام (همهٔ) این‌ها / «سببها»: علتش / «منحه الله إیّاهُ»: خداوند آن را به او بخشیده است

(عربی (۲)، ترجمه، ترکیبی)

۲۴- گزینهٔ «۲» *(علیرضا احمدی)*

بیت گزینهٔ «۲» اشاره به «بداقبالی شاعر» دارد و سایر گزینه‌ها دربارهٔ «مذمت حسادت و رشک» است.

(عربی (۲)، مفهوم، صفحهٔ ۱۰۷)

۲۵- گزینهٔ «۴» *(رضا معصومی)*

«باید ... کمک کنیم»: علینا أن ننصر/ «دختر بچهٔ ستم‌دیده»: الطّفلة المظلومة / «شهر»: المدینة / «می‌بینیم»: نشاهد

(عربی (۲)، تعریب، ترکیبی)

۲۶- گزینهٔ «۴» *(محمدصادق محسنی)*

«نه صفحه»: تسع صفحات / «درس دوم عربی»: درس العربیّ الثّانی / «یک روز»: یوماً / «ماه چهارم امسال»: الرّابع من هذا العام / «مطالعه کرده بودم»: کنت قد قرأت

(عربی (۲)، تعریب، ترکیبی)

ترجمهٔ درک مطلب:

«از (سال) ۱۹۶۷ در مناطق فلسطینی، فرهنگی جدید شکل گرفت که همان فرهنگ مقابله و مقاومت است، این فرهنگ سلاحی مهم را برای امت فلسطینی در جنگ‌های وطنی- تمدنی آن، به خاطر آزادی و استقلال، شکل داد و توانست ریشه‌هایش را در سرزمین فلسطینی و در اعماق توده‌ها برویاند، این فرهنگ از کاربردهای هنری و زیبایی در ادبیات درحال پیشرفت معاصر استفاده نموده و ادیبانی دارد که در انواع نگارش‌های ادبی از هویتشان دفاع می‌نمودند. به راستی که فرهنگ فلسطینی که مقابل مستکبران در سایهٔ اشغال متولد شده و رشد یافت، فرهنگی وطنی است که نگاه هنری تازه‌ای دارد و با حقایق و واقعیت و احساسات مردم سر و کار دارد و از این رو، نشانه‌ای بر اصالت و تعهد است.»

forum.konkur.in

www.konkur.in

۲۷- گزینهٔ «۳» *(زهرا نعمتی)*

«فرهنگ وطنی از ادبیاتی که با حقیقت سر و کار دارد، برای مقاومت در برابر مستکبران جهان استفاده کرد!»

در سایر گزینه‌ها به‌ترتیب: قسمت دوم، قسمت اول و قسمت دوم پاسخ، نادرست آمده‌اند.

(عربی (۲)، درک مطلب، ترکیبی)

۲۸- گزینهٔ «۲» *(زهرا نعمتی)*

«فرهنگ فلسطینی معاصر از آن‌چه در زندگی امّت فلسطینی یافت می‌شود، حکایت می‌کند!» مطابق متن صحیح است.

تشریح گزینه‌های دیگر:

گزینهٔ «۱»: «ادیبان فلسطینی خارج از فلسطین متعهدانه با دشمنان مقابله می‌کنند!»

گزینهٔ «۳»: «کسی جز با استفاده از انواع نگارش ادبی، از هویت امت دفاع نکرده است!»

گزینهٔ «۴»: «فلسطینیان اهمیت نقش ادیبان در پیشرفت علوم دینی در این دوره را فراموش نمی‌کنند!»

(عربی (۲)، درک مطلب، ترکیبی)

۲۹- گزینهٔ «۱» *(زهرا نعمتی)*

«فرهنگ مقابله و مقاومت در اشغال شکل گرفت و مردم بسیار تحت تأثیر آن قرار می‌گیرند!» مطابق متن صحیح است.

تشریح گزینه‌های دیگر:

گزینهٔ «۲»: «... موجب پیشرفت انواع نگارش ادبی در همهٔ زمینه‌ها می‌گردد!»

گزینهٔ «۳»: «... ریشه‌هایش را در جهان می‌کارد و این تعهدش را اثبات می‌کند!»

گزینهٔ «۴»: «... نشانه‌ای در اصالت است، زیرا از آزادی و استقلال دفاع می‌کند!»

(عربی (۲)، درک مطلب، ترکیبی)

۳۰- گزینهٔ «۴» *(زهرا نعمتی)*

حرکت‌گذاری صحیح تمام عبارت:

«إستَطاعَتْ هذِهِ الثّقافَةُ أنْ تَغرِسَ جُذورَها فِی الأرضِ الفلسطینیَّةِ وَ فِی أعماقِ الجَماهِیرِ!»

(عربی (۲)، اعراب‌گذاری، ترکیبی)

۳۱- گزینهٔ «۳» *(زهرا نعمتی)*

حرکت‌گذاری صحیح تمام عبارت:

«إنَّ الثَّقافَةَ الفِلسطینیَّةَ الَّتی وُلِدَتْ وَ نَمَتْ أمامَ المُستَکبِرینَ فِی ظِلِّ الإحتِلالِ هِیَ ثقافَةٌ وَطَنیَّةٌ!»

(عربی (۲)، اعراب‌گذاری، ترکیبی)

۳۲- گزینهٔ «۳» *(زهرا نعمتی)*

تشریح گزینه‌های دیگر:

گزینهٔ «۱»: «منقوص و مجرور بحرف الجرّ» نادرست است.

گزینهٔ «۲»: «مشتق و مجرور بحرف جارّ» نادرست است.

گزینهٔ «۴»: «نکرة و تقدیراً» نادرست است.

(عربی (۲)، تحلیل صرفی و نحوی، ترکیبی)

۳۳- گزینهٔ «۲» *(زهرا نعمتی)*

تشریح گزینه‌های دیگر:

گزینهٔ «۱»: «فاعله و خبر مقدّم» نادرست است.

گزینهٔ «۳»: «مزید ثلاثی» نادرست است.

گزینهٔ «۴»: «منصوب» نادرست است.

(عربی (۲)، تحلیل صرفی و نحوی، ترکیبی)

۳۴- گزینهٔ «۲» *(سید محمدعلی مرتضوی)*

به ترتیب در گزینه‌های «۱» تا «۴»، «ما» از نوع: «نفی فعل ماضی، موصول، شرط و استفهام (پرسشی)» است.

(عربی (۲)، قواعد اسم، صفحهٔ ۱۲)

۳۵- گزینهٔ «۳» *(مهیر همایی)*

«المصابیح»: مفعول به و منصوب با علامت اعراب اصلی

«مساجد»: مجرور به حرف جر با علامت اعراب اصلی، زیرا مضاف واقع شده است.

تشریح گزینه‌های دیگر:

گزینهٔ «۱»: «الوالدانِ» علامت اعراب فرعی دارد.

گزینهٔ «۲»: «تُسافرینَ» علامت اعراب فرعی دارد.

گزینهٔ «۴»: «صدقاتِ» علامت اعراب فرعی دارد.

(عربی (۲)، انواع اعراب، ترکیبی)

۳۶- گزینهٔ «۲» *(درویشعلی ابراهیمی)*

منظور سؤال این است که در کدام گزینه، فعل مجهول وجود دارد، «لا تُدرک» فعل مجهول و ضمیر «هی» مستتر، نایب فاعل آن است، در سایر گزینه‌ها فعل مجهول وجود ندارد.

(عربی (۲)، انواع جملات، صفحه‌های ۷۴ و ۷۵)

۳۷- گزینهٔ «۳» *(کنکور سراسری ۹۲)*

در این گزینه، «تفّاحاً» مفعول‌به برای فعل «أکَلَ» می‌باشد، در حالی که «حریصاً» و «مسروراً» حال مفرد و منصوب‌اند.

تشریح گزینه‌های دیگر:

گزینهٔ «۱»: «هذا» مفعول‌به اوّل و «عادلاً» مفعول‌به دوم برای فعل «نسمّی»،

گزینهٔ «۲»: «بهلولاً» مفعول‌به اوّل و «مسؤولاً» مفعول‌به دوم برای فعل «جعل»،

گزینهٔ «۴»: ضمیر «کَ» مفعول‌به اوّل و «غافلاً» مفعول‌به دوم برای فعل «نَحْسِبُ» هستند.

(عربی (۲)، منصوبات، ترکیبی)

۳۸- گزینهٔ «۲» *(محمدصادق محسنی)*

«مَن» در این عبارت اسم موصول است.

تشریح گزینه‌های دیگر:

گزینهٔ «۱»: «پس هر کس به اندازهٔ بسیار ناچیزی نیکی کند، آن‌را (اثر آن‌را) می‌بیند»؛ «مَن» شرطی است.

گزینهٔ «۳»: «هر کس به شکار کردن در هنگام سپیده شتاب کند، شکار می‌کند، پس در تلاشت شتاب کن.»؛ «مَن» شرطی است.

گزینهٔ «۴»: «و هر کس از آن‌چه بر مبنای عقل ساخته شده بهره ببرد، به هدفش می‌رسد.»؛ «مَن» شرطی است.

(عربی (۲)، انواع اعراب، صفحه‌های ۶۳ تا ۶۵)

forum.konkur.in

www.konkur.in

۳۹- گزینهٔ «۳» *(محمدصادق محسنی)*

در این عبارت «الیومَ» مستثنی مفرّغ و منصوب به اعراب مفعول‌به است.

تشریح گزینه‌های دیگر:

گزینهٔ «۱»: «الیومَ» مفعول فیه و «اعمالَ» مفعول به است.

گزینهٔ «۲»: «هذه» مفعول فیه و «الأیّام» عطف بیان است.

گزینهٔ «۴»: «عندَ» مفعول فیه است.

(عربی (۲)، منصوبات، صفحه‌های ۱۵۷ و ۱۵۸)

۴۰- گزینهٔ «۴» *(رضا معصومی)*

در این گزینه «کنزٌ» مبتدای مؤخّر است و مرفوع؛ و صفت‌های آن هم به تبع آن، مرفوع می‌شوند: «ذهبیّ» صفت مفرد - «لا یوجدُ» جملهٔ وصفیه (محلّاً مرفوع)

تشریح گزینه‌های دیگر:

گزینهٔ «۱»: المخلصین: مجرور

گزینهٔ «۲»: عمیقة: منصوب

گزینهٔ «۳»: ماکان: منصوب

(عربی (۲)، قواعد اسم، صفحهٔ ۱۳۲)

دین و زندگی (۳) و پیش‌دانشگاهی

۴۱- گزینهٔ «۳» *(فیروز نژاد نجف - تبریز)*

آیهٔ شریفهٔ «من آمن باللّه و الیوم الآخر و عمل صالحاً فلهم اجرهم عندَ ربهم و لا خوف علیهم و لا هم یحزنون: هر کس به خدا و روز قیامت ایمان بیاورد و کار شایسته انجام دهد، برای آنان پاداششان نزد پروردگارشان هست. نه ترسی بر آن‌هاست و نه ناراحت می‌شوند.» به ایمان به خدا (توحید) و معاد، به عنوان اولین و دومین معیار تمدن اسلامی اشاره دارد.

(دین و زندگی پیش دانشگاهی، درس ۸، صفحه‌های ۸۰ و ۸۴)

۴۲- گزینهٔ «۲» *(فیروز نژاد نجف - تبریز)*

تقویت ایمان و اراده از برنامه‌های حوزهٔ تقویت توانایی‌های فردی، از آیهٔ «قال موسی لقومه استعینوا بالله و اصبروا انّ الارض لله ...» به دست می‌آید.

(دین و زندگی پیش دانشگاهی، درس ۹، صفحه‌های ۹۰ و ۹۲)

۴۳- گزینهٔ «۴» *(سید احسان هندی)*

اهل بهشت می‌گویند: «و قالوا الحمد للّه الّذی هدانا لهذا و ما کنّا لنهتدی لولا ان هدانا اللّه» انسان به تنهایی نمی‌تواند به اعمال و کردار خود متکی باشد بلکه نیازمند هدایت الهی است.

(دین و زندگی ۳، درس ۱، صفحهٔ ۱۰)

۴۴- گزینهٔ «۱» *(مصوبه ابتسام)*

اگر پیامبری در تعلیم و تبیین تعالیم دین معصوم نباشد، امکان انحراف در تعالیم الهی پیدا می‌شود و اعتماد مردم به دین از دست می‌رود.

(دین و زندگی ۳، درس ۲، صفحهٔ ۳۰)

۴۵- گزینهٔ «۳» *(فیروز نژاد نجف - تبریز)*

ساختار موزون کلمه‌ها و جمله‌ها، رسایی در معنا با وجود ایجاز و اختصار، زیبایی و شیرینی بیان، موزون بودن کلمات و رسایی تعبیرات همگی مربوط به اعجاز لفظی قرآن کریم می‌باشد.

(دین و زندگی ۳، درس ۳، صفحهٔ ۴۰)

۴۶- گزینهٔ «۲» *(فیروز نژاد نجف - تبریز)*

بر اساس آیهٔ مبارکهٔ «و یعلمهم الکتاب و الحکمة و ان کانوا من قبل لَفی ضلال مبین» عامل خروج از گمراهی آشکار، تعلیم و تبیین تعالیم وحی می‌باشد.

(دین و زندگی ۳، درس ۴، صفحه‌های ۴۹ و ۵۲)

۴۷- گزینهٔ «۲» *(عباس سیدشبستری)*

در حدیث جابر، رسول اکرم (ص) نام مبارک ائمهٔ اطهار (ع) را به عنوان مصادیق اولوا الامر بیان می‌فرماید و در حدیث سلسلة الذّهب امام رضا (ع) نام ائمهٔ پیش از خود را ذکر می‌فرماید و براساس حدیث «لا ضرر و لا ضرار فی الاسلام: اسلام با ضرر دیدن و ضرر رساندن مخالف است» اسلام با وجود چنین قوانین تنظیم کننده‌ای به نیازهای زمان پاسخ می‌دهد.

(دین و زندگی ۳، درس ۲،۵ و ۸، صفحه‌های ۳۲، ۶۶، ۶۷ و ۱۰۰)

۴۸- گزینهٔ «۳» *(ابوالفضل امرزاده)*

خداوند در قرآن کریم می‌فرماید: «انّ الّذین آمنوا و عملوا الصّالحات اولئک هم خیر البریّة: آنان که ایمان آوردند و کارهای شایسته انجام دادند، اینان بهترین مخلوقات‌اند.»

(دین و زندگی ۳، درس ۶، صفحهٔ ۷۷)

۴۹- گزینهٔ «۳» *(مصوبه ابتسام)*

منع نوشتن احادیث پس از رحلت حضرت رسول (ص) و میدان دادن حاکمان به اندیشه‌هایی که به قدرت آنان کمک می‌کرد و مردم را مطیع آنان می‌ساخت و اقدامات مخالف اسلام، زمینه را برای جعل و تحریف احادیث پیامبر (ص) آماده کرد.

(دین و زندگی ۳، درس ۷، صفحه‌های ۸۹ و ۹۰)

۵۰- گزینهٔ «۳» *(عباس سید شبستری)*

خداوند در قرآن کریم می‌فرماید: «فبما رحمة من الله لنت لهم و لو کنت فظاً غلیظ القلب لانفضّوا من حولک فاعف عنهم و استغفر لهم و شاورهم فی الامر فاذا عزمت فتوکل علی اللّه ان اللّه یحب المتوکلین: به مهر الهی با آنان نرم شدی اگر تندخو و سخت دل بودی از گرد تو پراکنده می‌شدند پس از آنان درگذر و برایشان آمرزش بخواه و در کارها با آنان مشورت کن و چون تصمیم گرفتی بر خدا توکل کن، زیرا خداوند توکل کنندگان را دوست دارد.»

(دین و زندگی ۳، درس ۱۲، صفحه‌های ۱۴۳)

۵۱- گزینهٔ «۲» *(کتاب زرد)*

برقراری حکومت اسلامی در عصر غیبت، علاوه بر این که یک ضرورت اساسی در اجرای احکام اسلامی است، به مؤمنان و منتظران حضرت مهدی (عج) فرصت می‌دهد که آن چه را برای آمادگی ظهور لازم است، فراهم سازند.

(دین و زندگی ۳، درس ۱۱، صفحهٔ ۱۳۹)

forum.konkur.in

www.konkur.in

۵۲- گزینهٔ «۳» *(کتاب زرد)*

مقصود امام رضا (ع) از بیان این حدیث «کلمة لا اله الّا الله حصنی ... .» این بود که توحید تنها یک لفظ و شعار نیست. بلکه باید در زندگی اجتماعی ظاهر شود و تجلی توحید در زندگی اجتماعی با ولایت امام که همان ولایت خداست، میسر است. *(دین و زندگی ۳، درس ۸، صفحهٔ ۱۰۰)*

۵۳- گزینهٔ «۴» *(کتاب زرد)*

رسول خدا (ص) تلاش می‌نمود انسان‌هایی تربیت کند که در عین توجه به رستگاری اخروی به عنوان هدف اصلی زندگی، برای رشد و تعالی زندگی دنیوی خود نیز تلاش کنند و دعوت مکرر قرآن به خردورزی و دانش از یک طرف و تشویق‌های دائمی رسول خدا (ص) از طرف دیگر، سد جاهلیت و خرافه‌گویی را شکست.

(دین و زندگی پیش دانشگاهی، درس ۸، صفحه‌های ۸۵ و ۸۶)

۵۴- گزینهٔ«۲» *(کتاب زرد)*

برنامه‌ای که ما را در راه دستیابی به هدف بزرگ تلاش برای جامعه و تمدن آرمانی اسلام یاری نماید باید ما را به سطح لازم از توانمندی ارتقا دهد و قدرت لازم برای ایفای نقش در جهان کنونی را به ما ببخشد.

(دین و زندگی پیش دانشگاهی، درس ۹، صفحهٔ ۹۲)

۵۵- گزینهٔ «۴» *(کتاب زرد)*

خداوند در آیهٔ «وعد الله الّذین آمنوا منکم و عملوا الصّالحات لیستخلفنّهم فی الارض کما استخلف الّذین من قبلهم...»، به ایمان آورندگانی که عمل صالح انجام می‌دهند وعدهٔ جانشینی در زمین را می‌دهد.

(دین و زندگی ۳، درس ۱۰، صفحهٔ ۱۱۷)

۵۶- گزینهٔ «۲» *(کتاب زرد)*

مسلمانان در عین حال که برای آخرت تلاش می‌کنند از زیورهای دنیا نیز استفاده می‌کنند. «قل من حرّم زینة الله الّتی ...»

(دین و زندگی پیش‌دانشگاهی، درس ۸، صفحهٔ ۸۱)

۵۷- گزینهٔ «۴» *(کتاب زرد)*

آیه‌ی شریفهٔ «رسلا مبشّرین و منذرین ...»، بیانگر اتمام حجت خداوند با انسان به دلیل ارسال پیامبران و اختیاری بودن هدایت است.

(دین و زندگی ۳، درس ۱، صفحه‌های ۹ و ۱۰)

۵۸- گزینهٔ «۳» *(کتاب زرد)*

ایمان و باور به این‌که «ما می‌توانیم» زنده‌کنندهٔ تمدن اسلامی و بزرگ‌ترین نیروی محرکه، برای پیمودن راه و گذر از گردنه‌های سخت آن است.(تقویت عزّت نفس عمومی)

(دین و زندگی پیش دانشگاهی، درس ۹، صفحهٔ ۹۴)

۵۹- گزینهٔ «۴» *(کتاب زرد)*

خداوند در آیهٔ ۶۷ سورهٔ مائده می‌فرماید که: «ای پیامبر آن‌چه از پروردگارت بر تو نازل شده ابلاغ کن و اگر انجام ندهی رسالت او را انجام نداده‌ای ...»، پس اهمیت این فرمان در حدی است که بدون ابلاغ آن رسالت پیامبر (ص) به انجام نرسیده است: «فما بلغت رسالته» و در ادامهٔ آیه آمده است که خداوند، پیامبر (ص) را از خطرات حفظ خواهد کرد: «الله یعصمک من النّاس» (خطرات احتمالی منافقان)

(دین و زندگی ۳، درس ۵، صفحه‌های ۶۰ و ۶۹)

۶۰- گزینهٔ «۱» *(کتاب زرد)*

آیهٔ ۱۳۵ سورهٔ بقره: «و قالوا کونوا هودا او نصاری تهتدوا قل بل ملة ابراهیم حنیفاً و ما کان من المشرکین: و گفتند یهودی یا مسیحی باشید تا هدایت شوید بگو فقط آیین ابراهیم حق‌گرا را پیروی می‌کنم و او از مشرکان نبود» *(دین و زندگی ۳، درس ۲، صفحه‌های ۲۱ و ۲۲)*

زبان انگلیسی (۳) و پیش‌دانشگاهی

۶۱- گزینهٔ «۳» *(محمد سهرابی)*

ترجمهٔ جمله: «الف: نامه‌هایی را که روی میز گذاشتم کجا هستند؟ ب: من آن‌ها را برداشتم و به اداره پست بردم.»

نکتهٔ مهم درسی

"Pick up" یک فعل جدا شدنی است و نمی‌توانیم ضمیر را بعد از قسمت دوّم بیاوریم، پس گزینهٔ «۴» حذف می‌شود. گزینه‌های «۱ و ۲» هم به این دلیل حذف می‌شوند که چون قبلا دربارهٔ "letters" صحبت کردیم، این اسم باید "the" داشته باشد. *(گرامر)*

۶۲- گزینهٔ «۳» *(خریده امینی)*

ترجمهٔ جمله: «یک فوتبالیست موفق شدن در زندگی واقعی آن‌طور که به نظر می‌رسد آسان نیست. آن تمرین بسیاری می‌خواهد.»

۱) عمل ۲) بخش
۳) تمرین ۴) مهارت

(واژگان)

۶۳-گزینهٔ «۱» *(نسترن راستگو)*

ترجمهٔ جمله: «برخلاف چاپ قبلی، نتایج ضروری سه مقالهٔ اول در انتهای فصل خلاصه شده است.»

۱) خلاصه کردن ۲) مشاهده کردن
۳) تمرکز کردن ۴) اکتشاف کردن

(واژگان)

۶۴-گزینهٔ «۲» *(جواد مؤمنی)*

ترجمهٔ جمله: «روان‌شناسان سعی می‌کنند که یک راه حل برای فرآیند دچار شدن به عادت‌های اعتیادآور از جمله سیگار کشیدن زیاد، پیدا کنند.»

۱) علمی ۲) اعتیادآور
۳) معقول ۴) نامربوط

(واژگان)

forum.konkur.in

www.konkur.in

۶۵- گزینهٔ «۱» (محمد سهرابی)

ترجمهٔ جمله: «بعضی فیلم‌ها بر این اساس که ممکن است برای بچه‌ها کاملاً مناسب نباشند منع شده‌اند.»

۱) اساس ۲) دلیل
۳) واقعیت ۴) واقعه، رویداد

(واژگان)

۶۶- گزینهٔ «۲» (حبیب‌الله سعادت)

۱) عادت ۲) نقش
۳) اثر ۴) سرعت، گام

(واژگان)

۶۷- گزینهٔ «۱» (حبیب‌الله سعادت)

۱) فرد ۲) توضیح
۳) کمیته ۴) رفاقت

(واژگان)

۶۸- گزینهٔ «۳» (حبیب‌الله سعادت)

۱) ارجاع دادن ۲) اتفاق افتادن
۳) تأثیر گذاشتن ۴) تحسین کردن

(کلوز تست)

۶۹- گزینهٔ «۱» (حبیب‌الله سعادت)

۱) آگاهی، هوشیاری ۲) مقدار
۳) آمادگی ۴) انکار

(کلوز تست)

۷۰- گزینهٔ «۴» (حبیب‌الله سعادت)

۱) ارزش ۲) دلیل
۳) خدمت ۴) منطقه

(کلوز تست)

۷۱- گزینهٔ «۴» (سراسری ریاضی ۹۴)

ترجمهٔ جمله: «یخچال پر از میوه و سبزیجات است. پدرم قطعاً به فروشگاه رفته است.»

نکتهٔ مهم درسی

الگوی "must+have+p.p" نشان‌دهندهٔ قطعیت یا نتیجه‌گیری منطقی در گذشته است (چون یخچال پر است، پس قطعاً پدرم به فروشگاه رفته).

(گرامر)

۷۲- گزینهٔ «۳» (سراسری تجربی ۹۳)

ترجمهٔ جمله: «ما به قدری در مهمانی اوقات خوشی داشتیم که من نمی‌خواستم آن به پایان برسد.»

نکتهٔ مهم درسی

با توجه به ساختار جمله (such a/an) + صفت + اسم + "that"، گزینهٔ «۳» صحیح است.

"a lot of" نقش صفت را برای اسم "fun" ایفا می‌کند.

(گرامر)

۷۳- گزینهٔ «۳» (سراسری منحصراً زبان ۹۵)

ترجمهٔ جمله: «از این متن می‌توان نتیجه گرفت که افراد زیادی وجود دارند که ... »

«نمی‌دانند که اندازهٔ قطب جنوب چه‌قدر بزرگ است.»

(درک مطلب)

۷۴- گزینهٔ «۲» (سراسری منحصراً زبان ۹۵)

ترجمهٔ جمله: «توسط عبارت « این تفاوت» در پاراگراف ۲، نویسنده اشاره می‌کند به یک تفاوت در ... »

«خصوصیات فیزیکی» (درک مطلب)

۷۵- گزینهٔ «۳» (سراسری منحصراً زبان ۹۵)

ترجمهٔ جمله: «با توجه به متن، کدام‌یک از موارد زیر در مورد شرایط آب و هوایی قطب جنوب درست نیست؟»

«قطب جنوب سردترین بخش جهان بعد از قطب شمال است.»

(درک مطلب)

۷۶- گزینهٔ «۴» (سراسری منحصراً زبان ۹۵)

ترجمهٔ جمله: «این متن به احتمال زیاد ادامه پیدا می‌کند با یک بحث در مورد ...»

«بعضی از تفاوت‌های بین گیاهان و حیوانات قطب جنوب و شمال»

(درک مطلب)

۷۷- گزینهٔ «۳» (سراسری انسانی ۹۴)

ترجمهٔ جمله: «طبق متن، در کدام (یک) از (موارد) زیر لئوناردو مهارت نداشت؟»

«شیمی» (درک مطلب)

۷۸- گزینهٔ «۴» (سراسری انسانی ۹۴)

ترجمهٔ جمله: «واژهٔ them در سطر چهارم به چه چیزی اشاره می‌کند؟»

«مونالیزا و شام آخر» (درک مطلب)

۷۹- گزینهٔ «۱» (سراسری انسانی ۹۴)

ترجمهٔ جمله: «کدام (یک) از (موارد) زیر می‌تواند از متن استنتاج شود؟»

«تمام کردن (تابلوی) مونالیزا از شام آخر وقت بیش‌تری گرفت.»

(درک مطلب)

۸۰- گزینهٔ «۲» (سراسری انسانی ۹۴)

ترجمهٔ جمله: «کدام (یک) از (موارد) زیر را دربارهٔ لئوناردو متوجه می‌شویم؟»

«او علاقه‌مند بود که روش‌هایی برای گرفتن انرژی از خورشید پیدا کند.»

(درک مطلب)

forum.konkur.in

www.konkur.in

ریاضی پایه

۸۱- *(لیلا حاجی‌علیا)*

اگر زاویهٔ مربوط به رنگ سبز را با A و مجموع زوایا را با S نمایش دهیم، داریم:

$$\alpha(S)=۳۶۰^\circ$$
$$\alpha(A)=۹۰^\circ$$
$$P(A)=\frac{\alpha(A)}{\alpha(S)}=\frac{۹۰^\circ}{۳۶۰^\circ}=\frac{۱}{۴}$$

(ریاضی پایه، احتمال مقدماتی، صفحه‌های ۱۲۳ تا ۱۲۷)

۸۲- *(لیلا حاجی‌علیا)*

$$n(S)=\binom{۱۲}{۲}=\frac{۱۲!}{۲!(۱۲-۲)!}=\frac{۱۲\times۱۱\times۱۰!}{۲\times۱\times۱۰!}=۶۶$$
$$n(A)=\binom{۴}{۲}=\frac{۴\times۳}{۲}=۶$$
$$\Rightarrow P(A)=\frac{۶}{۶۶}=\frac{۱}{۱۱}$$

(ریاضی پایه، احتمال مقدماتی، صفحه‌های ۱۲۳ تا ۱۲۷)

۸۳- *(حمیدرضا سجودی)*

$S=\{۱,۲,۳,...,۲۰\}$: اعداد طبیعی کوچک‌تر از ۲۱

$A=\{۲,۴,۶,۸,۱۰,۱۲,۱۴,۱۶,۱۸,۲۰\}$: اعداد طبیعی زوج کوچک‌تر از ۲۱

$$P(A)=\frac{n(A)}{n(S)}=\frac{\binom{۱۰}{۲}}{\binom{۲۰}{۲}}=\frac{\frac{۱۰\times۹}{۲}}{\frac{۲۰\times۱۹}{۲}}=\frac{۹}{۲\times۱۹}=\frac{۹}{۳۸}$$

(ریاضی پایه، احتمال مقدماتی، صفحه‌های ۱۲۳ تا ۱۲۷)

۸۴- *(کورش داودی)*

احتمال تجربی آمدن عدد پنج $=\frac{۳}{۱۲}=\frac{۱}{۴}$

احتمال نظری $=\frac{۱}{۶}$

$$\frac{۱}{۴}-\frac{۱}{۶}=\frac{۳-۲}{۱۲}=\frac{۱}{۱۲}$$

(ریاضی پایه، احتمال مقدماتی، صفحه‌های ۱۱۸، ۱۲۳ تا ۱۲۹)

۸۵- *(محمد بحیرایی)*

$$n(S)=\binom{۵}{۲}=\frac{۵\times۴\times۳!}{۳!\times۲!}=۱۰$$

برای آن‌که مجموع دو عدد انتخاب شده فرد باشد، باید یکی فرد و یکی زوج انتخاب شود، بنابراین:

$$n(A)=\binom{۳}{۱}\times\binom{۲}{۱}=۳\times۲=۶$$
$$\Rightarrow P(A)=\frac{۶}{۱۰}=\frac{۳}{۵}$$

(ریاضی پایه، احتمال مقدماتی، صفحه‌های ۱۲۳ تا ۱۲۷)

۸۶- *(محمد بحیرایی)*

فضای نمونه‌ای به‌صورت زیر است:

$$S=\{(۱,ر),(۲,ر),...,(۶,ر),(۱,پ),(۲,پ),...,(۶,پ)\}\Rightarrow n(S)=۱۲$$
$$A=\{(۵,ر),(۶,ر)\}\Rightarrow n(A)=۲$$
$$\Rightarrow P(A)=\frac{n(A)}{n(S)}=\frac{۲}{۱۲}=\frac{۱}{۶}$$

(ریاضی پایه، احتمال مقدماتی، صفحه‌های ۱۱۶، ۱۲۰ و ۱۲۳ تا ۱۲۷)

۸۷- *(محمد بحیرایی)*

تعداد کل مهره‌ها: $n(S)=۶+۴=۱۰$

تعداد مهره‌های سفید: $n(A)=۶$

$$P(A)=\frac{n(A)}{n(S)}=\frac{\binom{۶}{۱}}{\binom{۱۰}{۱}}=\frac{۶}{۱۰}=\frac{۳}{۵}$$

(ریاضی پایه، احتمال مقدماتی، صفحه‌های ۱۲۳ تا ۱۲۷)

۸۸- *(محمد بحیرایی)*

تعداد اعضای فضای نمونه‌ای $=۶۳+۳۷+۵۵+۴۵=۲۰۰$

تعداد اعضای پیشامد $=۴۵$

$$P(A)=\frac{۴۵}{۲۰۰}=\frac{۹}{۴۰}$$

(ریاضی پایه، احتمال مقدماتی، صفحه‌های ۱۲۳ تا ۱۲۷)

۸۹- *(حمیدرضا سجودی)*

$$n(S)=\binom{۸}{۳}=\frac{۸!}{۳!\times۵!}=\frac{۸\times۷\times۶\times۵!}{۳\times۲\times۱\times۵!}=۵۶$$
$$n(A)=\binom{۳}{۲}\times\binom{۵}{۱}+\binom{۳}{۳}=\frac{۳!}{۲!\times۱!}\times\frac{۵!}{۴!\times۱!}+۱=۳\times۵+۱=۱۶$$
$$P(A)=\frac{n(A)}{n(S)}=\frac{۱۶}{۵۶}=\frac{۲}{۷}$$

(ریاضی پایه، احتمال مقدماتی، صفحه‌های ۱۲۳ تا ۱۲۷)

۹۰- *(مهدی ملارمضانی)*

تخمین احتمال تجربی $=\frac{۳۲}{۶۰}=\frac{۸}{۱۵}$

احتمال نظری $=\frac{۱}{۲}$

قدرمطلق تفاضل احتمال نظری و تخمین احتمال تجربی

$$=\left|\frac{۱}{۲}-\frac{۸}{۱۵}\right|=\frac{۸}{۱۵}-\frac{۱}{۲}=\frac{۱۶-۱۵}{۳۰}=\frac{۱}{۳۰}$$

(ریاضی پایه، احتمال مقدماتی، صفحه‌های ۱۱۷، ۱۱۸، ۱۲۳ تا ۱۲۹)

forum.konkur.in

www.konkur.in

ریاضی ۱

۹۱- (محمد بحیرایی)

$$2>\sqrt{3}\Rightarrow\left|2-\sqrt{3}\right|=2-\sqrt{3}$$

$$\frac{4\frac{1}{2}-\frac{1}{3}}{\frac{1}{2}+\frac{1}{3}}=\frac{\frac{9}{2}-\frac{1}{3}}{\frac{1}{2}+\frac{1}{3}}=\frac{\frac{27-2}{6}}{\frac{3+2}{6}}=\frac{25}{5}=5$$

$$\Rightarrow A=2-\sqrt{3}+\sqrt{3}+5=7$$

(ریاضی (۱)، اعداد و نمادها، صفحه‌های ۶ تا ۲۰)

۹۲- (محمد بحیرایی)

$$A=\{1,2,3,4,5,6,7,8,9\}$$

$$B=\{3,5,7,9,\cdots,19\}$$

$$\Rightarrow A-B=\{1,2,4,6,8\}$$

پس مجموعهٔ $A-B$ پنج عضو دارد.

(ریاضی (۱)، مجموعه‌ها، صفحه‌های ۳۹ تا ۴۷)

۹۳- (محمد بحیرایی)

$$A=\left(1\frac{1}{2}\right)^5\times(0/09)^{-3}\times\left(\frac{9}{25}\right)^3\times4^2=\left(\frac{3}{2}\right)^5\times\left(\frac{100}{9}\right)^3\times\left(\frac{3}{5}\right)^6\times2^4$$

$$=\frac{3^5\times2^6\times5^6\times3^6\times2^4}{2^5\times3^6\times5^6}=\frac{2^{10}\times3^{11}\times5^6}{2^5\times3^6\times5^6}=2^5\times3^5=6^5$$

(ریاضی (۱)، توان‌رسانی و ریشه‌گیری، صفحه‌های ۵۰ تا ۵۹)

۹۴- (مهری ملارمضانی)

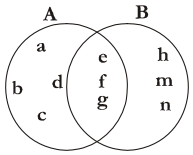

با توجه به اطلاعات مسئله می‌توان برای دو مجموعهٔ A و B، نمودار زیر را مثال زد.

بنابراین $A\cap B=\{e,f,g\}$ دارای ۳ عضو است.

(ریاضی (۱)، مجموعه‌ها، صفحه‌های ۳۵ تا ۴۴)

۹۵- (حمید زرین‌کفش)

$$(1-x)(1+x)=1-x^2=-(x^2-1)$$

$$\Rightarrow A=-(x^2-1)(x^2+1)=-(x^4-1)$$

$$\xrightarrow{x=-2}A=-(16-1)=-15$$

(ریاضی (۱)، چندجمله‌ای‌ها و اتحادها، صفحه‌های ۸۷ تا ۹۵)

۹۶- (مهری ملارمضانی)

$$\frac{\sqrt{4\times3}-\sqrt{25\times5}+\sqrt{9\times3}}{-(\sqrt{3}-\sqrt{5})}=\frac{2\sqrt{3}-5\sqrt{5}+3\sqrt{3}}{-(\sqrt{3}-\sqrt{5})}$$

$$=\frac{5\sqrt{3}-5\sqrt{5}}{-(\sqrt{3}-\sqrt{5})}=\frac{5(\sqrt{3}-\sqrt{5})}{-(\sqrt{3}-\sqrt{5})}=-5$$

(ریاضی (۱)، توان‌رسانی و ریشه‌گیری، صفحه‌های ۶۳ تا ۷۱)

۹۷- (لیلا حاجی‌علیا)

$$m=\frac{a-(-1)}{1-a}=3\Rightarrow\frac{a+1}{1-a}=3$$

$$a+1=3-3a\Rightarrow4a=2\Rightarrow a=\frac{2}{4}=\frac{1}{2}$$

معادلهٔ خط: $y-\frac{1}{2}=3(x-1)\Rightarrow y=3x-3+\frac{1}{2}\Rightarrow y=3x-\frac{5}{2}$

توضیح نکتهٔ درسی:

اگر $A(x_A,y_A)$ و $B(x_B,y_B)$ باشند، شیب خط گذرنده از دو نقطهٔ A و B برابر است با:

$$m=\frac{y_B-y_A}{x_B-x_A}$$

معادلهٔ خط گذرنده از نقطهٔ A با شیب m برابر است با:

$$y-y_A=m(x-x_A)$$

(ریاضی (۱)، معادلات درجهٔ اول و معادله خط، صفحه‌های ۱۰۹ تا ۱۳۱)

۹۸- (امیر زراندوز)

$$m_{AB}=\frac{5-2}{4-x-1}=\frac{3}{3-x}$$

$$m_{BC}=\frac{5-3}{4-2x}=\frac{2}{4-2x}=\frac{1}{2-x}$$

$$m_{AB}=m_{BC}\Rightarrow\frac{3}{3-x}=\frac{1}{2-x}\Rightarrow6-3x=3-x$$

$$\Rightarrow-2x=-3\Rightarrow x=\frac{3}{2}\Rightarrow m_{AB}=\frac{3}{3-\frac{3}{2}}=\frac{\frac{3}{1}}{\frac{6-3}{2}}=2$$

(ریاضی (۱)، معادلات درجهٔ اول و معادله خط، صفحه‌های ۱۰۹ تا ۱۲۵)

۹۹- (مهری ملارمضانی)

طبق قضیهٔ فیثاغورس داریم:

$$(2a)^2=(a+3)^2+6^2\Rightarrow4a^2=a^2+6a+9+36$$

$$\Rightarrow3a^2-6a-45=0\Rightarrow a^2-2a-15=0\Rightarrow(a-5)(a+3)=0$$

$$\Rightarrow\begin{cases}a=5\\a=-3\ \text{غ.ق.ق}\end{cases}$$

پس دو ضلع دیگر مثلث برابر ۸ و ۱۰ خواهند بود و سینوس زاویهٔ حادهٔ بزرگ‌تر، برابر با $\frac{8}{10}=0/8$ می‌باشد.

(ریاضی (۱)، نسبت‌های مثلثاتی، صفحه‌های ۱۴۵ تا ۱۴۷)

سایت کنکور Konkur.in

forum.konkur.in

www.konkur.in

۱۰۰- *(سارا شریفی)*

دو زاویهٔ ۳۵° و ۵۵° متمم هستند $(۳۵^\circ + ۵۵^\circ = ۹۰^\circ)$، بنابراین:

$$\sin ۵۵^\circ = \cos ۳۵^\circ$$

$$\sin^۲ ۳۵^\circ + \sin^۲ ۵۵^\circ = \sin^۲ ۳۵^\circ + \cos^۲ ۳۵^\circ = ۱$$

$$\sin ۳۰^\circ = \frac{۱}{۲},\ \tan ۶۰^\circ = \sqrt{۳}$$

$$A = \frac{۱}{\frac{۱}{۲} - \sqrt{۳}} = \frac{۲}{۱-۲\sqrt{۳}} \times \frac{۱+۲\sqrt{۳}}{۱+۲\sqrt{۳}} = \frac{۲+۴\sqrt{۳}}{۱-۱۲} = -\frac{۲+۴\sqrt{۳}}{۱۱}$$

(ریاضی (۱)، نسبت‌های مثلثاتی، صفحه‌های ۱۵۰ تا ۱۵۴)

آمار و مدل‌سازی و ریاضی سال سوم

۱۰۱- *(محمد بحیرایی)*

مساحت زیر نمودار چندبر فراوانی برابر است با مجموع مساحت‌های مستطیل‌ها در نمودار مستطیلی متناظر:

$$\Rightarrow S = (۵\times۲) + (۵\times۱۲) + (۵\times۱۵) = ۱۰ + ۶۰ + ۷۵ = ۱۴۵$$

(آمار و مدل‌سازی، نمودارها و تحلیل داده‌ها، صفحه‌های ۸۲ تا ۹۱)

۱۰۲- *(مهدی ملارمضانی)*

$$۱,۴,x-۱,۹$$

$$\frac{۱+۴+(x-۱)+۹}{۴} = ۵$$

$$\frac{۱۳+x}{۴} = ۵ \Rightarrow x = ۷ \Rightarrow \bar{x} = \frac{۲+۵+۷+۱۰}{۴} = ۶$$

$$\Rightarrow \sigma^۲ = \frac{(۲-۶)^۲ + (۵-۶)^۲ + (۷-۶)^۲ + (۱۰-۶)^۲}{۴}$$

$$= \frac{۱۶+۱+۱+۱۶}{۴} = \frac{۱۷}{۲}$$

(آمار و مدل‌سازی، شاخص‌های پراکندگی، صفحه‌های ۱۲۵ و ۱۴۸ تا ۱۵۲)

۱۰۳- *(محمد بحیرایی)*

$$\bar{x} = \frac{۴+۵+۶+۸+۱۲}{۵} = \frac{۳۵}{۵} = ۷$$

$$\sigma^۲ = \frac{(۴-۷)^۲ + (۵-۷)^۲ + (۶-۷)^۲ + (۸-۷)^۲ + (۱۲-۷)^۲}{۵}$$

$$= \frac{۹+۴+۱+۱+۲۵}{۵} = ۸ \Rightarrow \sigma = ۲\sqrt{۲} \Rightarrow CV = \frac{۲\sqrt{۲}}{۷}$$

(آمار و مدل‌سازی، شاخص‌های پراکندگی، صفحه‌های ۱۴۸ تا ۱۶۰)

۱۰۴- *(محمد بحیرایی)*

$$\text{طول دسته‌ها} = \frac{۶-۲}{۲} = ۲$$

$$\Rightarrow a = ۴ \text{ و } x = ۴ \Rightarrow b = \frac{۶+۴}{۲} = ۵$$

$$c = b + ۲ \Rightarrow c = ۵ + ۲ = ۷$$

$$y = ۶ \text{ و } z = ۸ \Rightarrow d = ۸ + ۲ = ۱۰$$

$$\Rightarrow a + b + c + d = ۴ + ۵ + ۷ + ۱۰ = ۲۶$$

(آمار و مدل‌سازی، دسته‌بندی داده‌ها و جدول فراوانی، صفحه‌های ۴۴ تا ۵۴)

۱۰۵- *(مهدی ملارمضانی)*

مقاومت یک ترانزیستور متغیر کمّی پیوسته است و نوع متغیر گزینه‌های دیگر کیفی اسمی است.

(آمار و مدل‌سازی، متغیرهای تصادفی، صفحه‌های ۳۶ تا ۳۹)

۱۰۶- *(حمید زرین‌کفش)*

جامعهٔ آماری مجموعه‌ای از افراد یا اشیاء است که دربارهٔ اعضای آن، موضوع یا موضوعاتی را مطالعه می‌کنیم.

تشریح گزینه‌های دیگر:

گزینهٔ «۱»: مقدار خطای اندازه‌گیری می‌تواند مقداری منفی باشد.

گزینهٔ «۳»: نمونه می‌تواند از همهٔ افراد جامعه انتخاب شود.

گزینهٔ «۴»: اندازهٔ نمونه از اندازهٔ جامعه کوچک‌تر یا مساوی آن است.

(آمار و مدل‌سازی، اندازه‌گیری و مدل‌سازی، جامعه و نمونه، صفحه‌های ۹ تا ۲۳)

۱۰۷- *(سارا شریفی)*

$$f(\frac{۴}{۵}) = \frac{\sqrt{\frac{۴}{۵}+۱}}{\sqrt{\frac{۴}{۵}}} = \frac{\sqrt{\frac{۹}{۵}}}{\sqrt{\frac{۴}{۵}}} = \frac{۳}{۲}$$

$$g(\frac{۵}{۴}) = \frac{\sqrt{\frac{۵}{۴}+۱}}{\sqrt{\frac{۵}{۴}-۱}} = \frac{\sqrt{\frac{۹}{۴}}}{\sqrt{\frac{۱}{۴}}} = ۳$$

$$\text{عبارت} = \frac{۲\times\frac{۳}{۲}}{۳\times۳} = \frac{۱}{۳}$$

(ریاضی سال سوم، تابع، صفحه‌های ۱۸ تا ۲۳)

۱۰۸- *(کورش داودی)*

با توجه به نمودار، عرض از مبدأ تابع، عددی مثبت است؛ بنابراین گزینه‌های «۲» و «۴» نادرست است. چون شیب خط منفی است، ضریب x باید منفی باشد، بنابراین گزینهٔ «۳» صحیح است.

(ریاضی سال سوم، تابع، صفحه‌های ۳۵ تا ۳۷)

۱۰۹-

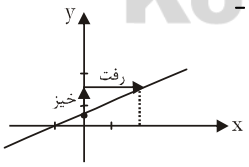

(حمیدرضا سجودی)

$$x - ۲y + ۱ = ۰$$

$$۲y = x + ۱ \Rightarrow y = \frac{۱}{۲}x + \frac{۱}{۲}$$

با توجه به شکل، نمودار خط از ناحیه‌های اول، دوم و سوم می‌گذرد.

(ریاضی سال سوم، تابع، صفحه‌های ۳۳ تا ۳۷)

۱۱۰- *(حمیدرضا سجودی)*

برای حل معادله به روش مربع کامل کردن، هنگامی که ضریب $x^۲$ برابر با یک است، باید مربع (مجذور) نصف ضریب x را به هر دو طرف معادله اضافه کنیم:

$$(\frac{-۳}{۲})^۲ = \frac{۹}{۴}$$

(ریاضی سال سوم، معادله و تابع‌های درجهٔ دوم، صفحه‌های ۵۹ تا ۶۲)

forum.konkur.in

www.konkur.in

اقتصاد

۱۱۱- *(مریم بوستان)*

الف) انسان به دنبال احساس نیاز تصمیم می‌گیرد که آن نیاز را رفع سازد و بعد از رفع نیاز، احساس رضایت می‌کند.

ب) انسان نمی‌تواند همهٔ خواسته‌هایش را با استفاده از امکانات موجود برآورده کند؛ بنابراین باید ابتدا آن گروه از نیازهای خود را که اولویت بیشتری دارند برطرف سازد.

ج) هدف علم اقتصاد راهنمایی انسان برای انجام بهترین انتخاب و به‌کارگیری بهترین روش جهت استفاده از منابع و امکانات خویش است.

د) آن‌چه انسان در مقابل پول خریداری می‌کند و به وسیلهٔ آن نیازهایش را برطرف می‌سازد، فقط در اشیای فیزیکی خلاصه نمی‌شود.

(اقتصاد، مقدمات، صفحه‌های ۲، ۵، ۱۰، ۱۱ و ۱۴)

۱۱۲- *(کنکور سراسری ۹۶، با تغییر)*

= ارزش خدمات ارائه شده

میلیون ریال $۲۰ = ۳۰ \times \frac{۲}{۳} = (\text{ارزش تولید خارجیان مقیم کشور}) \times \frac{۲}{۳}$

= تولید ناخالص داخلی

ارزش ماشین‌آلات + ارزش مواد غذایی + ارزش پوشاک

تولید خارجیان مقیم کشور + ارزش خدمات ارائه شده +

میلیون ریال $۲۳۵ = ۳۰ + ۲۰ + ۱۸۵ =$ تولید ناخالص داخلی

میلیون ریال $۱۷ = ۸۵ \times \frac{۱}{۵} =$ هزینهٔ استهلاک

هزینهٔ استهلاک - تولید ناخالص داخلی = تولید خالص داخلی

میلیون ریال $۲۱۸ = ۱۷ - ۲۳۵ =$ تولید خالص داخلی

ریال $۲/۵۶ = \frac{۲۱۸}{۸۵} = \frac{\text{تولید خالص داخلی}}{\text{جمعیت کشور}} =$ تولید خالص داخلی سرانه

تولید مردم کشور که در خارج اقامت دارند + تولید خالص داخلی = تولید خالص ملی

تولید خارجیان مقیم کشور -

میلیون ریال $۲۷۳ = ۳۰ - ۸۵ + ۲۱۸ =$ تولید خالص ملی

(اقتصاد، مقدمات، صفحه‌های ۲۴ تا ۲۶)

۱۱۳- *(سارا شریفی)*

میزان افزایش تولید کل جامعه ناشی از افزایش مقدار تولید در سال مورد نظر

تولید کل در سال پایه - تولید به قیمت ثابت در آن سال =

میزان افزایش تولید کل جامعه ناشی از افزایش مقدار تولید در سال ۹۱

$= [(۶۰۰ \times ۲۰) + (۱۵۰۰ \times ۱۵)] - [(۵۰۰ \times ۲۰) + (۱۲۰۰ \times ۱۵)]$

$= ۳۴,۵۰۰ - ۲۸,۰۰۰ = ۶,۵۰۰$ دلار

= میزان افزایش تولید کل در سال مورد نظر

تولید کل در سال پایه - تولید کل به قیمت جاری در آن سال

= میزان افزایش تولید کل در سال ۹۲

$= [(۷۵۰ \times ۴۰) + (۲۰۰۰ \times ۲۵)] - [(۵۰۰ \times ۲۰) + (۱۲۰۰ \times ۱۵)]$

$= ۸۰,۰۰۰ - ۲۸,۰۰۰ = ۵۲,۰۰۰$ دلار

میزان افزایش تولید کل جامعه ناشی از افزایش مقدار تولید در سال ۹۲

$= [(۷۵۰ \times ۲۰) + (۲۰۰۰ \times ۱۵)] - [(۵۰۰ \times ۲۰) + (۱۲۰۰ \times ۱۵)]$

$= ۴۵,۰۰۰ - ۲۸,۰۰۰ = ۱۷,۰۰۰$ دلار

میزان افزایش تولید کل در سال ۹۶ ناشی از افزایش قیمت

$= ۵۲,۰۰۰ - ۱۷,۰۰۰ = ۳۵,۰۰۰$ دلار

(اقتصاد، مقدمات، صفحه‌های ۳۱ و ۳۲)

۱۱۴- *(مهسا عفتی)*

تعداد خانوارها $= ۱۰۵,۰۰۰,۰۰۰ \div ۷ = ۱۵,۰۰۰,۰۰۰$

مقدار انرژی صرفه‌جویی شده $= ۱۵,۰۰۰,۰۰۰ \times \frac{۳۵}{۱۰۰} \times ۴ \times ۱۰ = ۲,۱۰۰,۰۰۰,۰۰۰$ وات

$= ۲۱۰۰$ مگاوات

جمعیت جدید استفاده کننده از انرژی برق صرفه‌جویی شده

$\frac{۱}{۵} \times ۱۰۵ = ۲۱$ میلیون نفر

= تعداد خانوار جدید استفاده کننده از انرژی برق صرفه‌جویی شده

$۲۱ \div ۳ = ۷$ میلیون خانوار

$\frac{\text{میزان صرفه‌جویی}}{\text{ظرفیت تولید برق نیروگاه}} = \frac{۲۱۰۰}{۱۴,۷۰۰} = \frac{۱}{۷}$

(اقتصاد، تولید و بازار، صفحهٔ ۴۰)

۱۱۵- *(علیرضا رضایی)*

الف) نقطه **A** که محل تقاطع منحنی عرضه و تقاضا است و در آن عرضه و تقاضا برابر است، نقطهٔ تعادلی نام دارد.

در نقاط بالاتر از قیمت تعادلی شاهد مازاد عرضه خواهیم بود. (نقطهٔ **B**)

ب) قیمت تعادلی ۳۰۰ ریال است.

ج) میزان عرضه - میزان تقاضا = میزان مازاد تقاضا در سطح قیمت ۲۰۰ ریال

کیلو $۲۰۰ = ۱۰۰ - ۳۰۰ =$ میزان مازاد تقاضا در سطح قیمت ۲۰۰ ریال

میزان تقاضا - میزان عرضه = میزان مازاد عرضه در سطح قیمت ۴۰۰ ریال

کیلو $۲۰۰ = ۱۰۰ - ۳۰۰ =$ میزان مازاد عرضه در سطح قیمت ۴۰۰ ریال

(اقتصاد، تولید و بازار، صفحه‌های ۴۶ تا ۴۹)

۱۱۶- *(علیرضا رضایی)*

الف) طرفداران حضور دولت در اقتصاد می‌گویند که بخش خصوصی در کشورهای در حال توسعه تجربهٔ کافی برای تصدی فعالیت ندارد. به همین دلیل، لازم است از حمایت دولت برخوردار باشد. از سوی دیگر با توجه به اهمیت بعضی از حوزه‌های فعالیت در اقتصاد به آن‌ها می‌گویند بخش خصوصی به دلیل توجه به سود خود، شاید صلاحیت لازم برای تصدی چنین فعالیت‌هایی را نداشته باشد.

ب) به عقیدهٔ طرفداران اقتصاد آزاد جوامع غربی فقط زمانی که دخالت دولت در اقتصاد محدود شد، توانستند حرکت به سمت توسعه را شروع کنند.

ج) این موضوع از سوی «طرفداران مداخلهٔ دولت در اقتصاد» مطرح می‌شود.

د) کشورهای توسعه‌یافته امروزی در زمانی شروع به پیشرفت کردند که در دیگر کشورهای جهان اندیشهٔ پیشرفت و توسعه مفهومی نداشت.

(اقتصاد، مدیریت کلان اقتصادی، صفحهٔ ۶۰؛ توسعهٔ اقتصادی، صفحه‌های ۱۰۱ و ۱۰۲)

۱۱۷- *(کنکور خارج کشور ۹۶)*

الف) $(۲۵,۰۰۰,۰۰۰ - ۱۵,۰۰۰,۰۰۰) \times \frac{۱۰}{۱۰۰} = ۱,۰۰۰,۰۰۰$ ریال

$(۳۵,۰۰۰,۰۰۰ - ۲۵,۰۰۰,۰۰۰) \times \frac{۱۵}{۱۰۰} = ۱,۵۰۰,۰۰۰$ ریال

$(۶۵,۰۰۰,۰۰۰ - ۳۵,۰۰۰,۰۰۰) \times \frac{۱۸}{۱۰۰} = ۵,۴۰۰,۰۰۰$ ریال

$(۸۵,۰۰۰,۰۰۰ - ۶۵,۰۰۰,۰۰۰) \times \frac{۲۴}{۱۰۰} = ۴,۸۰۰,۰۰۰$ ریال

مالیات ماهانهٔ فرد $= ۱,۰۰۰,۰۰۰ + ۱,۵۰۰,۰۰۰ + ۵,۴۰۰,۰۰۰ + ۴,۸۰۰,۰۰۰$

forum.konkur.in

www.konkur.in

ریال ۱۲,۷۰۰,۰۰۰ =

ب) مانده خالص ماهانهٔ فرد = ۸۵,۰۰۰,۰۰۰ − ۱۲,۷۰۰,۰۰۰

ریال ۷۲,۳۰۰,۰۰۰ =

ج) نام نرخ مالیاتی مورد محاسبه، «تصاعدی طبقه‌ای» است.

در صورتی که فرد $\frac{۱}{۳}$ مانده خالص درآمد خود را در سرمایه‌گذاری جدید به کار ببرد:

میزان سرمایه‌گذاری = ۷۲,۳۰۰,۰۰۰ × $\frac{۱}{۳}$ = ۲۴,۱۰۰,۰۰۰ ریال

میزان باقی‌ماندهٔ پول = ۷۲,۳۰۰,۰۰۰ − ۲۴,۱۰۰,۰۰۰ = ۴۸,۲۰۰,۰۰۰ ریال

۴۸,۲۰۰,۰۰۰ ریال برایش باقی می‌ماند.

(اقتصاد، مدیریت کلان اقتصادی، صفحه‌های ۷۹ و ۸۰)

۱۱۸- *(مریم بوستان)*

الف) هزینهٔ استهلاک هر سال = ۲۲۰ ÷ ۲۰ = ۱۱ میلیون ریال

مجموع هزینهٔ استهلاک ۶ سال = ۱۱ × ۶ = ۶۶ میلیون ریال

ب) میزان افزایش بهای کالا = ۲۲۰ × $\frac{۳۰}{۱۰۰}$ = ۶۶ میلیون ریال

قیمت جدید دستگاه = ۲۲۰ + ۶۶ = ۲۸۶ میلیون ریال

هزینهٔ استهلاک سالانه با احتساب قیمت جدید = ۲۸۶ ÷ ۲۰ = ۱۴/۳ میلیون ریال

مجموع هزینهٔ استهلاک ۳ سال آخر با احتساب قیمت جدید = ۱۴/۳ × ۳ = ۴۲/۹ میلیون ریال

ج) تفاضل قیمت جدید و قیمت قدیم دستگاه

= ۲۸۶ − ۲۲۰ = ۶۶ میلیون ریال

(اقتصاد، مدیریت کلان اقتصادی، صفحهٔ ۸۳)

۱۱۹- *(مهسا عفتی)*

الف) توسعه در کنار افزایش تولید بر تغییرات و تحولات کیفی دیگری نیز دلالت دارد و از این رو آن را می‌توان یک مفهوم کمی - کیفی دانست.

ب) مفهوم توسعه بر رشد نیز دلالت دارد؛ در واقع توسعه اعم از رشد است.

ج) شاخصی به نام شاخص توسعهٔ انسانی **(H.D.I)** وجود دارد که ترکیبی از چند شاخص برای تشخیص توسعه‌یافتگی است.

د) برای مقایسهٔ وضعیت جوامع مختلف با یکدیگر باید درآمد سرانهٔ کشورهای مختلف را برحسب واحد پول یکسانی محاسبه کنیم. بدین‌ترتیب نخست درآمد سرانهٔ یک کشور را برحسب پول داخلی آن محاسبه می‌کنیم؛ سپس با توجه به نرخ دلار در آن کشور، درآمد سرانه برحسب دلار اعلام می‌شود.

هـ) درآمد سرانهٔ کشورهایی استثنایی، از قبیل چین و یا قطر، با شاخص توسعهٔ آن‌ها ناهماهنگ است.

(اقتصاد، توسعهٔ اقتصادی، صفحه‌های ۸۹ تا ۹۲)

۱۲۰- *(سارا شریفی)*

الف) مجموع سهم تمامی دهک‌ها برابر با ۱۰۰ می‌باشد. از آن‌جا که مجموع سهم دهک‌های معلوم معادل ۶۸ درصد **(۳ + ۴ + ۶ + ۹ + ۱۳ + ۱۶ + ۱۷ = ۶۸)** می‌باشد، بنابراین مجموع سهم سه دهک مجهول برابر با ۳۲ درصد **(۱۰۰ − ۶۸ = ۳۲)** است. هم‌چنین می‌دانیم سهم هر دهک می‌تواند بزرگ‌تر یا مساوی سهم دهک ماقبل خود باشد، که این موارد تنها در گزینه‌های «۳» و «۴» رعایت شده است.

ب) شاخص دهک‌های ۲۰ درصد بالای جامعه به ۲۰ درصد پایین جامعه

$$= \frac{\text{سهم دهک نهم + سهم دهک دهم}}{\text{سهم دهک اول + سهم دهک دوم}} = \frac{۱۶+۱۷}{۳+۴} = \frac{۳۳}{۷} \simeq ۴/۷$$

ج) برای شکل‌گیری شاخص دهک‌ها، مردم کشور را به ده گروه جمعیّتی مساوی تقسیم می‌کنند. در طبقه‌بندی این ده گروه، سطح درآمد از کم‌ترین به بیش‌ترین مدنظر قرار می‌گیرد. به عبارت دیگر، گروه اول که ۱۰ درصد اوّلیّه‌ی جمعیّت را تشکیل می‌دهند،کم‌ترین درصد درآمد ملّی و ۱۰ درصد آخر بیش‌ترین درصد درآمد ملّی را دارند. در این سؤال ۳۳ ٪ درآمد ملی **(۱۶ + ۱۷ = ۳۳)** به ۲۰٪ پر درآمد جامعه (دهک‌های نهم و دهم) و ۶۷٪ درآمد ملی به ۸۰٪ دیگر جامعه (دهک‌های اول تا هشتم) تعلق می‌گیرد.

د) در این طبقه‌بندی، مردم کشور را به ده گروه جمعیتی مساوی تقسیم کرده‌اند. در نتیجه خواهیم داشت:

x = جمعیت افراد در هر طبقه

۴x = ۲۰ ⇒ x = ۵ میلیون نفر = جمعیت افراد دهک‌های چهارم تا هفتم

۱۰x = ۱۰ × ۵ = ۵۰ میلیون نفر = جمعیت کل کشور

هـ) دهک دوم از ۴ درصد درآمد ملی برخوردار است، یعنی:

۵۰,۰۰۰ × $\frac{۴}{۱۰۰}$ = ۲,۰۰۰ میلیارد دلار

دهک هفتم از ۱۳ درصد درآمد ملی برخوردار است، یعنی:

۵۰,۰۰۰ × $\frac{۱۳}{۱۰۰}$ = ۶,۵۰۰ میلیارد دلار

(اقتصاد، توسعهٔ اقتصادی، صفحه‌های ۹۷ و ۹۸)

ادبیات فارسی سال چهارم

۱۲۱- *(فائزه اسماعیلی)*

مفهوم بیت صورت سؤال این است که قدم نهادن در عشق تنها برای کسی ممکن است که خودش را ایثار عشق کرده باشد و چیزی جز عشق در وجود خود طلب نکند. عاشق باید هم خود را ترک کند، هم همهٔ مواهب و لذات دنیایی را. این مفهوم در گزینه‌های «۱، ۲ و ۴» دیده می‌شود ولی در گزینهٔ «۳» وجود ندارد. *(ادبیّات فارسی سال چهارم، سبک‌شناسی، صفحهٔ ۱۵۳)*

۱۲۲- *(سید جمال طباطبایی‌نژاد)*

در گزینهٔ «۱» به جان بازی عاشق اشاره شده است.

مفهوم عبارت سؤال و سه بیت «۲، ۳ و ۴» زندگی بی‌عشق، مرگ است.

(ادبیّات فارسی سال چهارم، سبک‌شناسی، صفحه‌های ۱۵۳ و ۱۵۴)

۱۲۳- *(عارفه‌سادات طباطبایی‌نژاد)*

مفهوم مشترک بیت سؤال و گزینهٔ «۳» ترک تعلقات برای رسیدن به خداست. *(ادبیّات فارسی سال چهارم، سبک‌شناسی، صفحهٔ ۱۵۶)*

۱۲۴- *(سعید جعفری)*

الف) نماد زندگی جاوید و معنوی

ب) نماد زندگی مادی

پ) نماد زندگی مادی

ت) نماد زندگی مادی

ث) نماد زندگی جاوید و معنوی

(ادبیّات فارسی سال چهارم، سبک‌شناسی، صفحه‌های ۱۵۵ تا ۱۵۷)

forum.konkur.in

www.konkur.in

۱۲۵- *(رضا جان‌نثار کهنه‌شهری)*

گزینه‌های «۱، ۳ و ۴»، به ترک علایق و مادیات دنیوی و از خود گذشتن اشاره کرده ولی گزینهٔ «۲» به وابستگی به تعلقات و دشواری ترک آن‌ها اشاره دارد.

(ادبیّات فارسی سال چهارم، سبک‌شناسی، صفحهٔ ۱۵۷)

۱۲۶- *(معصومه گودرزی)*

اندیشهٔ انتقاد در شعر و نثر فارسی در قرن‌های هفتم و هشتم شدت بیشتری دارد. *(ادبیّات فارسی سال چهارم، سبک‌شناسی، صفحه‌های ۱۵۸ و ۱۵۹)*

۱۲۷- *(سعید شیبانی)*

در عبارت صورت سؤال و گزینهٔ «۲» به دوری از تعلقات دنیوی که مانع اصلی رسیدن به خداوند است؛ تأکید می‌شود.

(ادبیّات فارسی سال چهارم، سبک‌شناسی، صفحهٔ ۱۶۱)

۱۲۸- *(سعید جعفری)*

پیام صورت سؤال: فرمانروایانمان نادانند ازین رو در دادرسی دچار لغزش می‌شوند.

پیام گزینهٔ «۲» خرد راه خطا را می‌بندد و نادانی سبب ستم و بیداد می‌شود.

تشریح سایر گزینه‌ها:

گزینهٔ «۱»: نادان آسوده و دانا در رنج است.

گزینهٔ «۳»: در پی شراب عرفانی باش تا از نادانی رهایی یابی.

گزینهٔ «۴»: وجود مادیت را به سوی معنویت بکشان.

(ادبیّات فارسی سال چهارم، سبک‌شناسی، صفحهٔ ۱۶۲)

۱۲۹- *(رضا جان‌نثار کهنه‌شهری)*

گزینه‌های «۱، ۲ و ۴» می‌گویند سخن عشق در کتاب و دفتر و عقل نمی‌گنجد و پای عقل در رسیدن به جوهر عشق عاجز و چوبین است.

(ادبیّات فارسی سال چهارم، سبک‌شناسی، صفحهٔ ۱۶۳)

۱۳۰- *(عارفه‌سادات طباطبایی‌نژاد)*

مفهوم بیت سؤال در آسایش بودن است، در حالی‌که بیت سوم مفهوم در رنج و سختی بودن است.

(ادبیّات فارسی سال چهارم، سبک‌شناسی، صفحهٔ ۱۶۵)

تاریخ ادبیات و آرایه‌های ادبی

۱۳۱- *(سیدجمال طباطبایی‌نژاد)*

مؤلّف تاریخ سیستان، ابیاتی از محمد بن وصیف سیستانی را به عنوان نخستین اشعار پارسی در کتاب خود آورده است که گمان می‌رود نخستین اشعار پارسی دری باشد.

(تاریخ ادبیّات (۱)، تاریخ ادبیّات ایران، صفحهٔ ۲۴)

۱۳۲- *(فرهاد علی‌نژاد)*

تکیهٔ اصلی جریان شعر عصر فردوسی، بر حمایت از فرهنگ قومی و اهمیت و اعتبار بخشیدن به زبان فارسی است.

(تاریخ‌ادبیات (۱)، تاریخ ادبیات ایران، صفحه‌های ۱۰، ۲۶، ۳۶، ۴۲ و ۴۳)

۱۳۳- *(کنکور سراسری ۹۷)*

تشریح گزینه‌های نادرست:

گزینهٔ «۱»: کار سرودن «طریق‌التحقیق» در سال ۵۲۸ هجری به پایان رسیده است.

گزینهٔ «۳»: کار سرودن «حدیقه» در سال ۵۲۵ به پایان رسیده است.

گزینهٔ «۴»: «سیرالعباد الی المعاد» سنایی شامل حدود هفتصد بیت است.

(تاریخ ادبیّات (۱)، تاریخ ادبیّات ایران، صفحه‌های ۱۳۴ و ۱۳۵)

۱۳۴- *(فرهاد علی‌نژاد)*

«مجمع‌البیان» طبرسی یکی از مشهورترین تفاسیر شیعه است که در نیمهٔ اول سدهٔ ششم هجری به زبان عربی تألیف گردیده است. تفاسیر مذکور در سایر گزینه‌ها همگی به زبان فارسی تألیف شده‌اند.

(تاریخ ادبیّات (۱)، تاریخ ادبیّات ایران، صفحه‌های ۹۴، ۱۱۷ و ۱۱۸)

۱۳۵- *(سیدجمال طباطبایی‌نژاد)*

قطعات انوری در مضمون ستایش، خواهشگری، بدزبانی و هجاگویی است. مضمون قصاید انوری ستایش شاهان، وصف طبیعت و هجو مخالفان و دشمنان است. شهرت انوری در قصیده است و برخی او را پیامبر قصیده‌سرایی دانسته‌اند.

(تاریخ ادبیّات (۱)، تاریخ ادبیّات ایران، صفحه‌های ۱۰۳ و ۱۰۴)

۱۳۶- *(فرهاد علی‌نژاد)*

موارد نادرست:

- منظومهٔ سندبادنامه: رودکی
- تاریخ سیستان: مؤلف نامعلوم
- گرشاسپ‌نامه: اسدی توسی
- اسرارالتّوحید: محمّد بن منور

(تاریخ ادبیّات (۱)، تاریخ ادبیّات ایران، ترکیبی)

۱۳۷- *(مرتضی کلاشلو)*

عبید برای پرداختن هزلیات خود به سعدی و سوزنی (شاعر هزل‌گوی قرن ششم) نظر داشته است.

(تاریخ ادبیّات (۲)، تاریخ ادبیّات ایران، صفحه‌های ۹، ۱۰، ۱۳ و ۲۰)

۱۳۸- *(کنکور خارج کشور ۹۷)*

موارد نادرست: الف) نکات و مراسلات از آثار منثور بیدل است.

ج) تذکرهٔ آتشکده شرح حال مختصر و گلچینی از اشعار ۸۵۰ شاعر پارسی‌گوی را دربرمی‌گیرد.

(تاریخ ادبیّات (۲)، تاریخ ادبیّات ایران، صفحه‌های ۵۲، ۵۸، ۵۹ و ۶۸)

۱۳۹- *(فرهاد علی‌نژاد)*

متن صورت سؤال اشاره به «یغمای جندقی» دارد. از او غزلیاتی هم به شیوهٔ معمول زمانه باقی است که نشان از مایه و استعداد او در شاعری دارد.

(تاریخ ادبیّات (۲)، تاریخ ادبیّات ایران، صفحهٔ ۸۷)

۱۴۰- *(فرهاد علی‌نژاد)*

- نیما در ۲۳ سالگی منظومهٔ «قصهٔ رنگ پریده» را سرود که تمرینی واقعی بیش نبود. محمد ضیاء هشترودی در کتاب «منتخبات آثار» قسمت‌هایی از این منظومه را با عنوان «دل‌های خونین» به همراه چند قطعهٔ دیگر از نیما آورده است.

- قطعهٔ «ای شب» که دو سال بعد - یعنی در ۲۵ سالگی - از طبع نیما تراوید، آغاز مرحله‌ای جدی‌تر محسوب می‌شود و به دلیل سوز و شوری که داشت، پس از نشر در «نوبهار» بر سر زبان‌ها افتاد.

(تاریخ ادبیّات (۲)، تاریخ ادبیّات ایران، صفحهٔ ۱۳۲)

forum.konkur.in

www.konkur.in

۱۴۱- *(اعظم نوری‌نیا)*

«آب در خوابگه مورچگان» مجموعهٔ رباعیات نیماست.

(تاریخ ادبیّات (۲)، تاریخ ادبیّات ایران، صفحه‌های ۱۳۵ تا ۱۳۹)

۱۴۲- *(عارفه‌سادات طباطبایی‌نژاد)*

به دلیل احاطه‌ای که ادیب‌الممالک بر تاریخ و ادب عربی دارد، شعرش گاهی از اشارات مهجور و نامأنوس به اقوال و امثال عرب و احوال پیشینیان سرشار می‌گردد. همین امر و دل‌بستگی ویژهٔ او بـه فنـون و دانـش‌هـای گذشـته و برخی لغات ساختگی ـ که از سده‌های پیشین در قلمرو زبان فارسی معمـول شده بود و آن‌ها را واژه‌های دساتیری می‌نامند ـ فهم شعر وی را برای عمـوم دشوار می‌سازد. *(تاریخ ادبیّات (۲)، تاریخ ادبیّات ایران، صفحهٔ ۱۰۰)*

۱۴۳- *(محمدمهدی رفیعی)*

در بیت «پ» واژهٔ «خون» مجاز از «کشتن» به علاقهٔ لازمیّه

در بیت «ث» واژهٔ «گوش» مجاز از«انسان» به علاقهٔ جزئیّه

در بیت «ت» واژهٔ «دست» مجاز از «قدرت» به علاقهٔ سببیّه

در بیت «الف» واژهٔ «سر» مجاز از «فکر و اندیشه» به علاقهٔ محلیّه

در بیت «ب» واژهٔ «زبان» مجاز از «سخن» به علاقهٔ آلیّه

(آرایه‌های ادبی، بیان، صفحهٔ ۸۱)

۱۴۴- *(حمید مصدّقی)*

سجع موجود در این عبارت از نوع «متـوازی» اسـت، در حـالی‌کـه در سـایر ابیات سجع از نوع «مطرف» است. *(آرایه‌های ادبی، بدیع لفظی، صفحهٔ ۱۰۲)*

۱۴۵- *(محمدمهدی رفیعی)*

در گزینهٔ ۲ جناس وجود ندارد. دو واژهٔ دریاب به یک معنا هسـتند و ردیـف می‌باشند.

تشریح سایر گزینه‌ها:

گزینهٔ «۱»: بین دو واژهٔ «شراب» و «خراب» جناس ناقص اختلافی وجود دارد.

گزینهٔ «۳»: بین دو واژهٔ «بار» و «بهار» جناس ناقص افزایشی وجود دارد.

گزینهٔ «۴»: بین دو واژهٔ «دست» و «دوست» جناس ناقص افزایشـی وجـود دارد. *(آرایه‌های ادبی، بدیع لفظی، صفحه‌های ۱۱۲، ۱۱۴، ۱۱۶ و ۱۱۹)*

۱۴۶- *(محمدمهدی رفیعی)*

در بیت «الف» زنخ مجاز از دهان

در بیت «ب» جامهٔ نادوخته: کنایه از کفن

در بیت «ت» واژه‌های سودا تکرار شده است.

در بیت «پ» دوستان و بوستان جناس دارند.

در بیت «ث» سجع‌های متوازن و متوازی وجود دارد که به آن موازنه گویند.

(آرایه‌های ادبی، بیان و بدیع، ترکیبی)

۱۴۷- *(حمید مصدّقی)*

استعاره: «سخن گفتن قلم» و «مقصر بودن زبان» استعاره و تشخیص است / مجاز: «زبان» مجاز از دهان است.

تشریح سایر گزینه‌ها:

گزینـهٔ «۱»: فاقـد جنـاس / اسـتعاره: «فتنـه انگیخـتن چشـم» اسـتعاره و تشخیص است.

گزینهٔ «۲»: تشبیه: ملک فنا / فاقد موازنه

گزینه«۴»: فاقد مجاز / تشبیه: گلرخ، رخ گل

(آرایه‌های ادبی، بیان و بدیع، ترکیبی)

۱۴۸- *(طنین زاهدی‌کیا)*

الف) تنگ و ننگ: جناس ناقص اختلافی

ب) باز (اول) نوعی پرنده / باز (دوم) گشاده

ج) دَرد و دُرد: جناس ناقص حرکتی

د) ناله و نال / مویه و موی: جناس ناقص افزایشی

(آرایه‌های ادبی، بدیع لفظی، صفحه‌های ۱۱۲، ۱۱۴، ۱۱۶ و ۱۱۹)

۱۴۹- *(محمدمهدی رفیعی)*

در بیت الف: بین واژگان صبح و صباحت اشتقاق وجود دارد.

در بیت پ: واج‌آرایی در مصوت کوتاه ـِ وجود دارد.

(آرایه‌های ادبی، بیان و بدیع، ترکیبی)

۱۵۰- *(عارفه‌سادات طباطبایی‌نژاد)*

در عبارت سوم اشتقاق وجود ندارد.

تشریح سایر گزینه‌ها:

گزینهٔ «۱»: جوانی - جوان = جناس ناقص / مخالفت - مودت = سجع

گزینهٔ «۲»: فرش هوس = تشبیه / کنایه = فرش هـوس درنوردیـدن - گـرد مجالست نگشتن

گزینهٔ «۴»: بحر مودت = تشبیه / واج‌آرایی صامت «ر» و «ک»

(آرایه‌های ادبی، بیان و بدیع، ترکیبی)

عربی سال چهارم

۱۵۱- *(ولی‌الله نوروزی)*

در گزینه‌های «۱» و «۲» با توجه به فعل «ترتی» ترجمه «تربیـت کردنـد» نادرست می‌باشد و در گزینهٔ «۴» مفرد بودن و نکره بودن «نسلی» نادرسـت است.

(عربی سال چهارم، ترجمه، ترکیبی)

۱۵۲- *(رضا معصومی)*

«ما اشتریتُ»: نخریدم / «المعرض»: نمایشگاه / «کتاباً أدبیّاً»: کتـابی ادبـی / «سعره»: قیمت آن / «رخیصاً»: ارزان / «جداً»: واقعاً

(عربی سال چهارم، ترجمه، ترکیبی)

۱۵۳- *(ولی‌الله نوروزی)*

«ای دزدان»: یا أیّها اللّصـوص / «آیـا انتظـار داریـد»: هـل تنتظـرونَ / «کـه بگویم»: أن أقول / «این گردن من است»: هذه رقبتی / «آن را قطع سازید»: اقطعوها

(عربی سال چهارم، تعریب، ترکیبی)

۱۵۴- *(محمدصادق محسنی)*

در عبارت عربی ضمیر فصـل «هـی» (معـادل «همـان» در عبـارت فارسـی) تعریب نشده است و «المجدّین» فاعل بوده و باید مرفوع باشد.

صورت صحیح عبارت: «هذه الأمنیّـة هـی الّتـی یجتهـد المجـدّون للوصـول إلیها!»

(عربی سال چهارم، تعریب، ترکیبی)

forum.konkur.in

www.konkur.in

۱۵۵- *(حسین رضایی)*

حرکت‌گذاری درست کل عبارت این‌چنین است: «حاجةُ الامّةِ إلی نبوغِ طالبِ العلمِ أکثرُ مِن حاجتِها إلی نبوغِ غیرِهِ.»

(عربی سال چهارم، اعراب‌گذاری، ترکیبی)

۱۵۶- *(رضا معصومی)*

تشریح گزینه‌های دیگر:

گزینهٔ «۱»: «... مرفوع محلاً» نادرست است؛ رفع «المؤمنونَ» با علامت اعراب فرعی است، نه محلی.

گزینهٔ «۲»: «نکرة» نادرست است؛ موصولات معرفه‌اند.

گزینهٔ «۴»: «للغائبَینِ» نادرست است؛ زیرا «هم» ضمیر برای جمع مذکر غائب است؛ بنابراین «للغائبینَ» صحیح است.

(عربی سال چهارم، تحلیل صرفی و نحوی، ترکیبی)

۱۵۷- *(خارج از کشور ۹۰)*

«مؤمن» یک اسم معرب است، ولی هر اسم معربی در دو حالت، مبنی می‌شود (یعنی بنای عارضی می‌گیرد):

۱) اسم «لا»ی نفی جنس واقع شود؛ که مبنی بر فتح است.

۲) منادای مفرد واقع شود؛ که مبنی بر ضم است.

در این گزینه، «مؤمنُ» منادای مفرد، مبنی بر ضم و محلاً منصوب است.

تشریح گزینه‌های دیگر:

گزینهٔ «۱»: «المؤمنَ» مفعول‌به و منصوب است.

گزینهٔ «۳»: «المؤمنُ» نعت و مرفوع به تبعیّت از لفظ «أیُّ» است.

گزینهٔ «۴»: «مؤمنٌ» خبر و مرفوع با اعراب اصلی است.

(عربی سال چهارم، منصوبات، صفحهٔ ۷۰)

۱۵۸- *(حسین رضایی)*

مستثنی با وجود منفی بودن جمله، مفرّغ نیست بلکه تامّ است، پس «مستثنی» باید منصوب باشد که در گزینهٔ «۴» چنین است.

تشریح گزینه‌های دیگر:

در سایر گزینه‌ها مستثنی با اعراب رفع آمده و خطاست:

گزینهٔ «۱»: «جار» با توجه به صفت آن، مرفوع و خطاست.

گزینهٔ «۲»: «جارانِ»: مرفوع به «الف» و خطاست.

گزینهٔ «۳»: «والدای (والدان + ی)» مرفوع و خطاست.

(عربی سال چهارم، منصوبات، صفحهٔ ۷۰)

۱۵۹- *(خارج از کشور ۸۸)*

این گزینه برای جای خالی مناسب نیست؛ چراکه فعل «یسعون» در صیغهٔ غایب با اسم منادای «بنی‌آدم» که در وضعیّت مخاطب است، مطابقت ندارد. این مطابقت در گزینه‌های «۱ و ۴» لحاظ شده و در گزینهٔ «۳» نیز فعل «لا یُدرک» مطابق با فاعل خود «أحدٌ» آمده است.

(عربی سال چهارم، منصوبات، صفحهٔ ۷۰)

۱۶۰- *(محمدصادق محسنی)*

در این گزینه، «غیرَ» مستثنای تام و منصوب است. در سایر گزینه‌ها، «غیرُ» به‌ترتیب در نقش فاعل، فاعل و اسم مؤخّر «کان» واقع شده و مرفوع است.

(عربی سال چهارم، منصوبات، صفحهٔ ۷۰)

تاریخ‌شناسی

۱۶۱- *(مینا چراغی)*

تعداد و تنوع نشریات در هر کشور، از جمله ملاک‌های پیشرفت یا عقب‌ماندگی آن کشور محسوب می‌شود.

(تاریخ‌شناسی، منابع اطلاعاتی گزشته‌ها، صفحهٔ ۱۴۷)

۱۶۲- *(آزاده میرزایی)*

به دلیل اهمیت مسئلهٔ زمان در تولید نشریات و به ویژه روزنامه‌ها، دست‌اندرکاران آن‌ها به ناچار فرصت کافی برای تحقیق و بررسی پیرامون درستی یا نادرستی همهٔ اخبار و جزئیات آن‌ها را ندارند. بنابراین در بسیاری مواقع اخبار موجود در نشریات با وجود تازه و دست اول بودن، کامل نیستند.

(تاریخ‌شناسی، منابع اطلاعاتی گزشته‌ها، صفحهٔ ۱۵۰)

۱۶۳- *(حبیبه محبی)*

در نشریاتی که پیش یا هم‌زمان با انقلاب مشروطیت ایران چاپ شده‌اند، مطالبی دربارهٔ پیشرفت‌های برخی کشورها، آفات استبداد و استعمار و لزوم استقرار قانون و عدالت در کشور یافت می‌شود.

(تاریخ‌شناسی، منابع اطلاعاتی گزشته‌ها، صفحهٔ ۱۵۲)

۱۶۴- *(خارج از کشور ۹۳)*

در اثر پیشرفت‌های تمدنی و فرهنگی قرون اخیر، منابع دیگری به وجود آمده‌اند که امروزه به مورّخان برای شناخت بهتر این قرون کمک می‌کنند. یکی از این منابع، نشریات است.

(تاریخ‌شناسی، منابع اطلاعاتی گزشته‌ها، صفحهٔ ۱۴۶)

۱۶۵- *(میلاد هوشیار)*

آگاهی‌های موجود در نشریات مستقیم، متنوع و مفصل است.

(تاریخ‌شناسی، منابع اطلاعاتی گزشته‌ها، صفحهٔ ۱۴۹)

۱۶۶- *(آزاده میرزایی)*

در دوران بعد از انقلاب مشروطیت روزنامه‌ها با وسعتی بیش‌تر در صحنهٔ سیاسی و اجتماعی کشور نقش‌آفرین بودند. در این زمان دولت و گروه‌های سیاسی هر کدام با ایجاد روزنامه سعی در همراه کردن مردم با نظرات و خواسته‌های خویش داشتند.

(تاریخ‌شناسی، منابع اطلاعاتی گزشته‌ها، صفحهٔ ۱۵۲)

۱۶۷- *(میلاد هوشیار)*

چاپ روزنامه در ایران قدمتی نزدیک به دو قرن دارد.

نخستین روزنامه در زمان حکومت محمدشاه قاجار منتشر شد.

(تاریخ‌شناسی، منابع اطلاعاتی گزشته‌ها، صفحهٔ ۱۵۱)

۱۶۸- *(بهناز آرون)*

به تدریج و با افزایش آگاهی اجتماعی و سیاسی مردم و به ویژه صاحبان فکر و اندیشه تعداد نشریات و کیفیت مطالب آن‌ها نیز افزایش یافت.

روزنامه‌ها هنگام مراجعهٔ مورخان به آن‌ها مورد نقد قرار می‌گیرند؛ زیرا همواره این امکان وجود دارد که به دلایل مختلف اخبار و اطلاعات نادرست و غرض‌ورزانه در نشریات وجود داشته باشد.

(تاریخ‌شناسی، منابع اطلاعاتی گزشته‌ها، صفحه‌های ۱۵۰ و ۱۵۱)

forum.konkur.in

www.konkur.in

۱۶۹- *(بهناز آرون)*

نشریات به شکل دیگری با تاریخ پیوند می‌یابند و آن این‌که در بسیاری از آن‌ها مطالبی به صورت عمومی، تخصصی و تحقیقی دربارهٔ تاریخ چاپ می‌شود. از این جهت به پیشرفت علم تاریخ و گسترش دانش و بینش تاریخی در جوامع کمک می‌کند.

ملاحظات سیاسی، اعتقادی، اقتصادی و ... باعث می‌شوند واقعیت‌ها آن‌گونه که بوده‌اند، منعکس نشوند.

(تاریخ‌شناسی، منابع اطلاعاتی گذشته‌ها، صفحه‌های ۱۴۹ و ۱۵۰)

۱۷۰- *(آرمین معمار)*

نخستین روزنامهٔ ایران، «کاغذ اخبار» نام داشت که به همت میرزا صالح شیرازی منتشر شد.

(تاریخ‌شناسی، منابع اطلاعاتی گذشته‌ها، صفحهٔ ۱۵۱)

جغرافیای سال چهارم

۱۷۱- *(زهره صادقی)*

کل مساحت کرهٔ زمین ۵۱۰ میلیون کیلومترمربع است که از این مقدار حدود «۱۴۹ میلیون» کیلومترمربع به خشکی‌ها اختصاص دارد که از این مقدار «یک‌سوم» آن شامل زمین‌های کشاورزی، جنگل‌ها، مراتع و ... به‌عنوان منابع تولیدکننده در اختیار انسان‌ها قرار گرفته است. هم اکنون حدود «۱۶ درصد» از کل زمین‌های زراعی جهان، با اقدامات نادرست ساکنان آن نابود شده است.

(جغرافیای سال چهارم، نقش جغرافیا در مدیریت محیط، صفحهٔ ۱۰۴)

۱۷۲- *(فرشاد رودباری)*

کاهش ضخامت لایهٔ ازن، تخریب جنگل‌ها، از بین رفتن تنوع زیستی، بیابان‌زایی، افزایش آلودگی‌های مختلف و وقوع سیلاب‌های سهمگین بخشی از مخاطرات و تهدیدات زیست‌محیطی پیرامون ما است.

(جغرافیای سال چهارم، نقش جغرافیا در مدیریت محیط، صفحهٔ ۱۰۴)

۱۷۳- *(محمدعلی خطیبی بایگی)*

عوامل مؤثر بر روند بیابان‌زایی در ایران عبارت‌اند از:

- تخریب مراتع با ۴۶٪ سهم؛
- برداشت بی‌رویه از آب‌های زیرزمینی با ۲۶٪ سهم؛
- تخریب اراضی کشاورزی با ۱۱٪ سهم؛
- تخریب جنگل‌ها با ۱۰٪ سهم؛
- استخراج معادن با ۷٪ سهم؛

بنابراین مجموع سهم عوامل گزینهٔ «۴» بیش ۵۰٪ می‌شود.

(جغرافیای سال چهارم، نقش جغرافیا در مدیریت محیط، صفحهٔ ۱۰۵)

۱۷۴- *(بهروز یحیی)*

جغرافی‌دانان برای استفاده از منابع طبیعی سرزمین، ابتدا ویژگی‌های آن را دقیقاً بررسی می‌کنند. بی‌توجهی به بعد مکانی در برنامه‌ریزی‌ها، سبب افزایش نابرابری‌های اجتماعی و اقتصادی و به‌هم‌خوردن تعادل منطقه‌ای انواع فعالیت‌ها می‌شود.

(جغرافیای سال چهارم، نقش جغرافیا در مدیریت محیط، صفحهٔ ۱۰۵)

۱۷۵- *(بهروز یحیی)*

در جغرافیا مدیریت محیط مبتنی بر شناسایی و برنامه‌ریزی متناسب با توجه به قابلیت‌های همهٔ مناطق یک سرزمین است. محورها و قطب‌های صنعتی ایران نامتوازن‌اند و بخش زیادی از کارخانه‌ها و صنایع فقط در چند استان کشور متمرکز شده‌اند.

(جغرافیای سال چهارم، نقش جغرافیا در مدیریت محیط، صفحهٔ ۱۰۶)

۱۷۶- *(فاطمه سفایی)*

بدیهی است که فعالیت‌های انسان برای توسعه، پیامدهای مختلفی بر محیط زیست دارد؛ به همین علت، باید فعالیت‌های انسان را به‌گونه‌ای ساماندهی کرد، که به نابودی محیط زیست و منابع طبیعی آن منجر نشود.

(جغرافیای سال چهارم، نقش جغرافیا در مدیریت محیط، صفحهٔ ۱۰۷)

۱۷۷- *(فاطمه سفایی)*

در مدیریت محیط زیست، کنش و واکنش میان عوامل زیستی (انسان، جانوران و گیاهان) و مکان‌های جغرافیایی (شهرها، روستاها و سواحل) سبب شده تا تعادل انسان و محیط حفظ شود.

(جغرافیای سال چهارم، نقش جغرافیا در مدیریت محیط، صفحهٔ ۱۰۸)

۱۷۸- *(محمدابراهیم مازنی)*

دین به مقولهٔ محیط زیست به طور جامع می‌نگرد و در رفتار با آن، به جامعیتی متوازن می‌رسد؛ زیرا همه چیز در زمین موزون آفریده شده است. چنانچه رفتار انسان تخریب‌گرایانه و نامتوازن باشد و وجدان فردی و عمومی جامعه حساس نباشد، تخریب محیط زیست اجتناب‌ناپذیر و یا حفاظت از آن بسیار مشکل خواهد بود.

(جغرافیای سال چهارم، نقش جغرافیا در مدیریت محیط، صفحه‌های ۱۰۸ و ۱۰۹)

۱۷۹- *(آزاده میرزایی)*

نگرش توسعهٔ پایدار با عرف ملی ما ایرانیان همسوست. نظیر: «دیگران کاشتند و ما خوردیم، ما بکاریم و دیگران بخورند» مصداق تفکر توسعهٔ پایدار است.

(جغرافیای سال چهارم، نقش جغرافیا در مدیریت محیط، صفحهٔ ۱۰۹)

۱۸۰- *(مریم بوستان)*

- جغرافیای کاربردی ارتباط نزدیکی با برنامه‌ریزی دارد. در واقع برنامه‌ریزی اساس جغرافیای کاربردی است.
- اصولاً میدان عمل جغرافیای کاربردی، مسائل مهم مکان‌ها و نواحی جغرافیایی است.
- در تحقیقات جغرافیایی باید کوشید تا نتایج مطالعات به رفع بخشی از مسائل و مشکلات نواحی منجر شود.

(جغرافیای سال چهارم، نقش جغرافیا در مدیریت محیط، صفحهٔ ۱۱۱)

forum.konkur.in

www.konkur.in

تاریخ ایران و جهان (۱) و (۲)

۱۸۱- *(بهناز آرون)*

فرعون مصر تصور می‌کرد ایرانیان از راه دریا به این سرزمین هجوم ببرند اما حملهٔ ایرانیان از خشکی، آنان را غافلگیر کرد و در نهایت کمبوجیه توانست مصر را فتح کند.

(تاریخ ایران و جهان (۱)، جهان باستان، صفحهٔ ۵۵)

۱۸۲- *(آزاده میرزایی)*

امام حسن (ع) برای جلوگیری از وقوع شکستی قطعی که می‌توانست جان و مال همهٔ مردم عراق را در مقابل سپاه شصت هزار نفری معاویه به مخاطره اندازد، خلافت را با شرایطی به معاویه واگذار کرد.

(تاریخ ایران و جهان (۱)، ظهور اسلام حرکتی تازه در تاریخ، صفحه‌های ۱۱۶ و ۱۱۷)

۱۸۳- *(علی‌محمد کریمی)*

دولت پروس در قرون جدید در قسمت شمال امپراتوری مقدس روم تأسیس شد و با تصرف تدریجی لهستان، بر قلمروش افزوده شد و طولی نکشید که به یک کشور مهم تبدیل شد.

(تاریخ ایران و جهان (۲)، تاریخ جهان در قرون جدید و معاصر، صفحهٔ ۱۸)

۱۸۴- *(علی‌محمد کریمی)*

ایلامی‌ها خط میخی رایج را از سومریان اقتباس کردند.

دستاوردهای فرهنگی تمدن ایلام به دورهٔ هخامنشیان انتقال یافت.

(تاریخ ایران و جهان (۱)، جهان باستان، صفحهٔ ۴۴)

۱۸۵- *(بهروز یحیی)*

فاصلهٔ میان مرگ یزیدبن معاویه تا خلافت عبدالملک مروان به دوران فترت خلافت اموی معروف شده است.

در دوران خلافت منصور عباسی، دماوند و طبرستان فتح شد.

(تاریخ ایران و جهان (۱)، ظهور اسلام حرکتی تازه در تاریخ، صفحه‌های ۱۲۲ و ۱۲۹)

۱۸۶- *(حبیبه محبی)*

اوج هنر کاشی‌کاری را می‌توان در بنای مسجد کبود تبریز (سدهٔ ۹ ق) مشاهده کرد.

(تاریخ ایران و جهان (۱)، ایران از ورود اسلام تا صفویان، صفحهٔ ۱۸۹)

۱۸۷- *(بهناز آرون)*

در هنگام شروع جنگ‌های صلیبی، شام در دست سلجوقیان طرفدار خلافت عباسی بود.

با پایان یافتن جنگ اول صلیبی آل زنگی که در مرزهای شام حکومت می‌کردند علیه صلیبی‌ها وارد عمل شدند.

(تاریخ ایران و جهان (۱)، اروپا در قرون وسطا و عصر رنسانس، صفحهٔ ۲۱۳)

۱۸۸- *(شیوا شریف‌زاد)*

روز به روز با اختراعات جدید، ماشین‌های تازه جای کارگران را در کارخانه‌ها می‌گرفتند. کارگرانی که بیکار می‌شدند، ماشین‌ها را عامل بیکاری و فقر خود می‌دانستند؛ اما به تدریج متوجه شدند نظام اقتصادی و صنعتی که در آن افزایش تولید و سود اهمیت داشت، مسئول فقر و بیکاری آن‌ها است.

(تاریخ ایران و جهان (۲)، تاریخ جهان در قرون جدید و معاصر، صفحهٔ ۲۴)

۱۸۹- *(بهروز یحیی)*

ظهیرالدین بابر سلسلهٔ گورکانیان هند را تأسیس کرد که همزمان با تشکیل دولت صفوی در ایران، یعنی پادشاهی شاه اسماعیل بود.

(تاریخ ایران و جهان (۲)، تاریخ جهان در قرون جدید و معاصر، صفحهٔ ۳۵)

۱۹۰- *(میلاد هوشیار)*

حکومت سامانیان با پشتیبانی دهقانان شکل گرفت، اما امیران سامانی با به خدمت گرفتن غلامان ترک در دربار و سپاه، به‌تدریج از نفوذ و قدرت سیاسی و نظامی دهقانان کاستند.

(تاریخ ایران و جهان (۱)، ایران از ورود اسلام تا صفویان، صفحهٔ ۱۴۸)

جغرافیای (۱) و (۲)

۱۹۱- *(بهروز یحیی)*

جلگهٔ ساحلی خلیج‌فارس و دریای عمان به طول تقریبی ۱۵۰۰ کیلومتر از مصب اروند رود تا مرز پاکستان امتداد دارد. این جلگه‌ها کم‌عرض و باریک‌اند.

(جغرافیا (۱)، جغرافیای طبیعی ایران، صفحهٔ ۲۱)

۱۹۲- *(محمدابراهیم مازنی)*

سکونتگاه‌های غالب در نواحی خشک و نیمه‌خشک، سکونتگاه‌های متمرکز هستند؛ اما مشخص نبودن مرز روستاها از یکدیگر از ویژگی‌های سکونتگاه‌های پراکنده است.

تشریح سایر گزینه‌ها:

گزینهٔ «۱»: هر دو مورد مربوط به سکونتگاه‌های پراکنده هستند.

گزینهٔ «۲»: هر دو مورد مربوط به سکونتگاه‌های پلکانی هستند.

گزینهٔ «۴»: هر دو مورد مربوط به سکونتگاه‌های متمرکز هستند.

(جغرافیا (۱)، جغرافیای انسانی ایران، صفحهٔ ۳۳)

۱۹۳- *(بهروز یحیی)*

طبیعت، بیابان را به‌وجود می‌آورد ولی انسان موجب گسترش و پیشروی بیابان می‌شود.

(جغرافیا (۱)، بیابان‌ها، صفحهٔ ۵۱)

۱۹۴- *(بهروز یحیی)*

شکل (الف) نشان‌دهندهٔ وارونگی دما می‌باشد که معمولاً در شب‌های آرام و بدون ابر زمستان اتفاق می‌افتد.

(جغرافیا (۱)، آلودگی، صفحهٔ ۶۷)

forum.konkur.in

www.konkur.in

۱۹۵- (فاطمه سقایی)

سیل معمولاً در حریم رودخانه‌ها یا در کف دره‌هایی که دامنهٔ آن‌ها پوشش گیاهی مناسبی نداشته باشند، اتفاق می‌افتد. سیل‌ها معمولاً در پایین‌دست رودها با صدای مهیبی به راه می‌افتند. در این صورت، پناه بردن به نقاط مرتفع از بهترین روش‌های درامان ماندن است.

(جغرافیا (۱)، مخاطرات طبیعی، صفحهٔ ۹۱)

۱۹۶- (محمدعلی خطیبی بایگی)

پس از پیروزی انقلاب اسلامی و با شروع جنگ تحمیلی، گردشگری در ایران رکود پیدا کرد. علاوه بر مسائل مربوط به جنگ، تبلیغات استکبار جهانی علیه کشور ایران و ارزش‌های انقلاب اسلامی نیز موجب کاهش ورود گردشگران خارجی به کشور شد؛ اما در سال‌های اخیر به دلیل اهمیتی که گردشگری در افزایش درآمد، ایجاد اشتغال و تبادل فرهنگی میان ملت‌ها دارد و کشور ما نیز جاذبه‌های فراوانی دارد، توجه به توسعهٔ این بخش روزبه‌روز بیشتر می‌شود؛ این دیدگاه باعث افزایش ورود گردشگران از سال ۱۳۶۸ به بعد، نسبت به سال‌های ۶۰ - ۶۸ شده است.

(جغرافیا (۱)، گردشگری، صفحهٔ ۱۱۴)

۱۹۷- (فاطمه سقایی)

توزیع جمعیت در ایران بسیار ناهمگون است. بعضی از مناطق دارای تراکم زیاد و برخی نواحی دیگر، خالی از جمعیت یا کم‌تراکم است. تراکم جمعیت در نیمهٔ غربی کشور بیشتر است.

(جغرافیا (۱)، جمعیت، صفحهٔ ۱۲۵)

۱۹۸- (مریم بوستان)

در واقع دانستن نام مکان‌ها و پدیده‌ها تنها بخشی از جغرافیاست. مسلماً ابزار به‌تنهایی کاری انجام نمی‌دهد. حفظ کردن اسامی جغرافیایی مکان‌ها یا پدیده‌ها نیز فقط ابزاری برای مطالعه و استدلال جغرافیایی محسوب می‌شود.

(جغرافیا (۱)، جغرافیا، جغرافی‌دانان و توسعهٔ پایدار، صفحه‌های ۱۵۲ و ۱۵۳)

۱۹۹- (زهره صادقی)

در نواحی جنب قطبی شمال کانادا، اروپا و آسیا پوشش گیاهی عمدتاً از نوع جنگل‌های مخروطی است. در این نواحی پوشش گیاهی علف کمتر دیده می‌شود. به علت یخبندان شدید وکندشدن عمل تجزیه، خاک این مناطق از نظر هوموس و ترکیبات کربنی فقیر است. معروف‌ترین خاک این ناحیه پودزول نام دارد.

تشریح سایر گزینه‌ها:

گزینهٔ «۲»: خاک نواحی بیابانی (سیروزوم)

گزینهٔ «۳»: خاک نواحی مرطوب و استوایی (لاتریت)

گزینهٔ «۴»: خاک نواحی معتدل (چرنوزیوم)

(جغرافیا (۲)، ناحیه چیست؟، صفحهٔ ۱۲)

۲۰۰- (مریم بوستان)

فعالیت عوامل تغییر سواحل در همهٔ سواحل یکسان نیست و تحت تأثیر نوع سنگ‌ها و رسوبات، همگن یا ناهمگن جنس سنگ‌ها، ارتفاع ساحل، فعالیت‌های آتش‌فشانی و فعالیت انسانی در سواحل قرار دارد.

(جغرافیا (۲)، نواحی ساحلی، صفحهٔ ۲۹)

علوم اجتماعی

۲۰۱- (الهه خضری)

اقدام ملت برای انقلاب نشان‌دهندهٔ این است که انسان کنشگری فعال است و موجودی منفعل نیست.

نظام سلطنتی فرانسه حکایت از جهانی دارد که توسط گذشتگان پدید آمده است.

تغییر نظام سلطنتی بیانگر حرکت به‌سوی جهانی جدید است.

ایده‌های عصر روشنگری بیانگر گسترش معرفت، آگاهی و ارادهٔ نوین است.

(جامعه‌شناسی (۱)، جهان اجتماعی، صفحهٔ ۶۵)

۲۰۲- (فاطمه رحیمی)

عبارات اول، دوم و سوم، غلط است.

فرهنگ از طریق صفات ارثی از یک نسل به نسل دیگر منتقل نمی‌شود بلکه به‌وسیلهٔ آموزش، تعلیم و تربیت، انتقال پیدا می‌کند. هرگاه یک نسل نتواند فرهنگ خود را حفظ کند یا نتواند آن را به نسل بعد منتقل سازد، جهان اجتماعی آن فرومی‌ریزد یا دگرگون می‌شود. هر جامعه طیّ نسل‌های مختلف، با انتقال فرهنگ خود به بازتولید خویش می‌پردازد.

در لایه‌های عمیق جهان اجتماعی، اجزا و پدیده‌هایی قرار دارند که تأثیرات همه‌جانبه و فراگیر نسبت به دیگر اجزا دارند و کم‌تر در معرض تغییر و تحول قرار می‌گیرند؛ امّا لایه‌های سطحی، هم تأثیرات محدودتری دارند و هم بیش‌تر در معرض تغییرند.

جهان اجتماعی از بستر اعتبار و خواسته‌های آدمیان پدید می‌آید و این پدیده، پس از آن که با کنش و رفتار انسان تحقق پیدا کرد، پیامدها و الزام‌هایی را به‌دنبال می‌آورد که به اعتبار و ارادهٔ ما نیست؛ البته این پیامدها، موقعیت جدیدی برای کنش‌ها و انتخاب‌های بعدی ما به‌وجود می‌آورد.

جوامعی که متعلق به فرهنگ‌های مختلف هستند، با روابط متقابلی که دارند می‌توانند از تجربیات یکدیگر استفاده کنند؛ اما هیچ یک از آن‌ها با حفظ هویت خود نمی‌تواند مسیر فرهنگی دیگر را ادامه دهد.

(جامعه‌شناسی (۱)، جهان اجتماعی، صفحه‌های ۴۷، ۴۸ و ۵۳ و ۶۵ و ۷۲)

forum.konkur.in

www.konkur.in

۲۰۳- *(کنکور سراسری ۹۵)*

متفکران مسلمان با شناخت تفاوت موضوع علم عملی و نظری، دانش اجتماعی را شبیه علوم طبیعی نمی‌دانستند و به همین دلیل، دانش اجتماعی آنان از نوع جامعه‌شناسی پوزیتیویستی نیست.

جامعه‌شناسی انتقادی، به شناخت حسی و تجربی بسنده نمی‌کند، بلکه سطوح دیگری از معرفت و عقلانیت را که در فرهنگ و عرف اجتماعی بشر حضور دارد، برای شناخت علمی به رسمیت می‌شناسد؛ به همین دلیل، داوری‌های ارزشی را نیز با آن‌که معیاری تجربی ندارند، جزء علوم اجتماعی می‌داند. جامعه‌شناسی، این بخش از دانش یعنی داوری‌های ارزشی خود را با روش‌ها و استدلال‌های غیرحسی و غیرتجربی دنبال می‌کند.

(جامعه‌شناسی (۱)، علوم اجتماعی، صفحه‌های ۳۴ و ۳۸)

۲۰۴- *(کنکور سراسری ۹۳)*

جامعه‌شناسی از پایان قرن نوزدهم با توجه به تفاوت موضوع خود، از علوم طبیعی فاصله گرفت و طی قرن بیستم با توجه به تفاوت «روش» خود به‌تدریج به روش‌های غیرتجربی نیز اهمیت داد.

(جامعه‌شناسی (۱)، علوم اجتماعی، صفحه‌های ۳۱، ۳۲ و ۳۳)

۲۰۵- *(الهه فضری)*

علوم اجتماعی عقلی با استفاده از عقل نظری، می‌تواند به شناخت ابعاد معنوی انسان و جهان بپردازد و بر این اساس، سعادت و کمال آدمی را شناسایی کند. هم‌چنین این علم می‌تواند با استفاده از عقل عملی، ارزش‌ها و احکامی را که برای رسیدن به آرمان‌های انسانی مورد نیاز است، بشناسد.

علوم اجتماعی با رویکرد عقلی به‌دلیل توانمندی‌های فوق، (عقل به معنای خاص و با کمک حس و فهم عرفی و عقل تجربی)، قدرت تدبیر پدیده‌های اجتماعی را فراهم می‌آورد.

(جامعه‌شناسی (۱)، شناخت اجتماعی، صفحهٔ ۹۸)

۲۰۶- *(کنکور سراسری ۹۴)*

- شناخت علمی برای کشف واقعیت و شناخت درست و نادرست بودن امور و پدیده‌ها است.

- شناخت وحیانی، حس را نیز به‌عنوان یکی از ابزارهای شناخت مورد توجه قرار می‌دهد.

- ابزار شناخت شهودی، دل و قلب آدمی است؛ انسان از درون خود، بدون استفاده از ابزارهای حسی و عقلی بسیاری از امور محسوس و غیرمحسوس را می‌شناسد.

(جامعه‌شناسی (۱)، شناخت اجتماعی، صفحه‌های ۸۰، ۸۱، ۸۷ و ۱۰۴)

۲۰۷- *(ارغوان عبدالملکی)*

رویکرد دنیوی انسان معاصر، عامل مهمی است که او را، هم به‌سوی حس‌گرایی و هم به‌سوی انکار بخش‌های غیرتجربی و غیرحسی علوم، سوق داد؛ زیرا حس، ابزار دنیوی شناخت بشری است و نقطهٔ قوت علوم حسی و تجربی نیز این است که انسان را در تسلّط بر عالم طبیعت یاری می‌کنند.

اگر عقاید و ارزش‌هایی که در شناخت عمومی وجود دارند با همهٔ علوم یا برخی از آن‌ها ناسازگار باشند، مانع از آموزش یا گسترش علمی می‌شوند.

وقتی شناخت عمومی با بخشی از شناخت علمی مخالف باشد، دو راه بیش‌تر وجود ندارد؛ یا شناخت عمومی جامعه تغییر می‌یابد و اصلاح می‌شود یا آن بخش از علوم انکار و طرد می‌شود.

(جامعه‌شناسی (۱)، شناخت اجتماعی، صفحه‌های ۸۲ و ۸۵ و ۹۱)

۲۰۸- *(اعظم رجبی)*

تشریح عبارات نادرست:

- تفاوت جهان اجتماعی و نظام اجتماعی در این است که جهان اجتماعی از مجموعهٔ پدیده‌هایی حکایت می‌کند که مربوط به اجتماع هستند و نظام اجتماعی همان مجموعه پدیده‌ها را از جهت ساختار و ارتباطی که با هم دارند، مورد توجه قرار می‌دهد.

- فرهنگ و جامعه، جدا از یکدیگر نمی‌توانند باشند. جامعه، بدون فرهنگ وجود ندارد و فرهنگ نیز بدون جامعه پدید نمی‌آید.

(جامعه‌شناسی (۲)، جامعه و فرهنگ، صفحه‌های ۴، ۱۰، ۱۱، ۱۵، ۱۶، ۲۳)

۲۰۹- *(محمدصادق محسنی)*

به هر یک از خرده‌نظام‌ها در صورتی که نقش مهم و تعیین‌کننده‌ای در نظام اجتماعی کل داشته باشد، یعنی یکی از نیازهای اساسی آن را برطرف کند نهاد اجتماعی می‌گویند. مانند آموزش و پرورش که از مهم‌ترین نهادهای اجتماعی است.

هر یک از نهادهای اجتماعی دارای یک ساختار درونی است و همهٔ آن‌ها در یک ساختار بزرگ‌تری که مربوط به جامعه است قرار دارند.

جهان اجتماعی و نظام اجتماعی در واقع از یکدیگر جدا نیستند.

(جامعه‌شناسی (۲)، جامعه و فرهنگ، صفحه‌های ۱۰ و ۱۳)

۲۱۰- *(آزیتا بیدقی)*

عبارت اول با قسمت «د»، عبارت دوم با قسمت «ج» و عبارت سوم با قسمت «الف» مرتبط است.

(جامعه‌شناسی (۲)، جامعه و فرهنگ، صفحه‌های ۳ تا ۶)

forum.konkur.in

www.konkur.in

۲۱۱- *(کنکور سراسری ۹۴)*

جهان اجتماعی: مجموعهٔ پدیده‌هایی است که در گسترهٔ زندگی اجتماعی انسان قرار می‌گیرند.

ساختار اجتماعی: نوع ارتباط و چینش پدیده‌هایی است که جهان اجتماعی را می‌سازند.

نظام اجتماعی: مجموعهٔ پدیده‌های جهان اجتماعی با توجه به ساختار و ارتباط آن‌ها با یکدیگر است.

- مجموعهٔ اجزا و عناصر ورزشگاه متناظر با جهان اجتماعی، ساختار ورزشگاه متناظر با ساختار اجتماعی و ساختمان ورزشگاه متناظر با نظام اجتماعی است. هم‌چنین روابط همسری ـ فرزندی متناظر با ساختار اجتماعی است.

- با آن‌که نهادهای اجتماعی ابعاد فرهنگی دارند، ولی همهٔ آن‌ها نهاد فرهنگی نیستند. نهاد فرهنگی، نهادی است که از طریق تعلیم و تربیت به فعالیت‌های فرهنگی می‌پردازد، فرهنگ را تولید می‌کند و استمرار می‌دهد؛ یا به آن عمق و غنا می‌بخشد؛ مانند: خانواده، رسانه، آموزش و پرورش و آموزش عالی.

(جامعه‌شناسی (۲)، جامعه و فرهنگ، صفحه‌های ۱۰، ۱۱ و ۲۰)

۲۱۲- *(ارغوان عبدالملکی)*

ویژگی‌های منوّرالفکران غرب‌زده عبارت‌اند از:

- نسبت به کشورهای استعمارگر احساس خطر نمی‌کردند؛ بلکه حضور سیاسی و اقتصادی آنان را یک فرصت می‌دانستند.

- خواستار اصلاح رفتار دولت‌های کشورهای مسلمان بودند.

- برخلاف نخستین بیدارگران اسلامی، اصلاح را در بازگشت به اسلام نمی‌دانستند؛ بلکه اصلاح را در تقلید از رفتار فرنگیان می‌دیدند.

- مفهوم امت و ملت اسلامی برای منوّرالفکران، مفهومی بی‌معنا یا منفور بود و در مقابل آن، به ناسیونالیسم که اندیشهٔ سیاسی قوم‌گرایانهٔ غرب متجدد بود، روی می‌آوردند.

منوّرالفکران غرب‌زده که در قدم‌های نخست از ضرورت اصلاحات در دولت‌های کشورهای خود سخن می‌گفتند، در نهایت با حمایت و دخالت کشورهای غربی توانستند حکومت‌های سکولار را در جوامع خود تشکیل دهند.

قدرت حاکمان سکولار در کشورهای مسلمان ریشه در باورها و اعتقادات و پیشینهٔ تاریخی این کشورها نداشت. قدرت آن‌ها وابسته به قدرت جهانی استعمار بود. آنان با اتّکا به این قدرت، در جهت از بین بردن مظاهر دینی و اسلامی و حذف ساختارهای اجتماعی پیشین و ایجاد ساختارهای اجتماعی استعماری جدید اقدام می‌کردند.

روشنفکران چپ، حرکت‌های خود را در چارچوب اندیشه‌های ناسیونالیستی، سوسیالیستی و مارکسیستی سازمان می‌دهند. برخی از آنان، حرکت‌های اجتماعی خود را به‌صورت مکاتب الحادی آشکار مطرح می‌کردند و برخی دیگر از رویارویی مستقیم با اندیشه و باور دینی مردم، خودداری می‌کردند؛ بلکه گاه نیز اندیشه‌های خود را در پوشش‌های دینی بیان می‌داشتند. به این ترتیب، نوعی روشنفکری التقاطی چپ در کشورهای اسلامی پدید آمد. حرکت‌های اعتراض‌آمیز روشنفکران چپ کشورهای مسلمان در دنیای دو قطبی قرن بیستم، اغلب در سایهٔ حمایت‌های بلوک شرق قرار می‌گرفت.

(علوم اجتماعی، جهان اسلام، صفحه‌های ۱۱۱ تا ۱۱۴)

۲۱۳- *(الهه فضری)*

جاذبه‌های کشورهای غربی، دولتمردان و رجال سیاسی جوامع اسلامی را از یکسو مرعوب و از سوی دیگر، شیفتهٔ فرهنگ غرب می‌کرد و این مسئله عزت و استقلال کشورهای اسلامی را به ضعف می‌کشاند.

حکومت منورالفکران غرب‌زده به‌دلیل وابستگی به کشورهای استعمارگر، استقلال سیاسی و اقتصادی جوامع اسلامی را مخدوش می‌ساخت.

با فروپاشی بلوک شرق و از بین رفتن جاذبه‌های روشنفکری چپ در سطح جهانی، این جریان در کشورهای اسلامی نیز جاذبهٔ خود را از دست داد و غرب‌زدگان این جوامع، دیگربار در حاشیهٔ اندیشه‌های لیبرالیستی غربی قرار گرفتند.

(علوم اجتماعی، جهان اسلام، صفحه‌های ۱۰۹، ۱۱۳ و ۱۱۴)

۲۱۴- *(محمدصادق محسنی)*

تشریح عبارات نادرست:

الف) قدرت حاکمان سکولار در کشورهای مسلمان ریشه در باورها، اعتقادات و پیشینهٔ تاریخی این کشورها نداشت.

ب) نخستین بیدارگران اسلامی، استقلال اقتصادی و سیاسی جوامع مسلمان را می‌خواستند.

ت) برخی از روشنفکران چپ، حرکت‌های اجتماعی خود را به صورت مکاتب الحادی آشکار مطرح می‌کردند و برخی دیگر از رویارویی مستقیم با اندیشه و باور دینی مردم خودداری می‌کردند؛ بلکه گاه نیز اندیشه‌های خود را در پوشش‌های دینی بیان می‌داشتند. به این ترتیب، نوعی روشنفکری التقاطی چپ در کشورهای اسلامی پدید آمد.

(علوم اجتماعی، جهان اسلام، صفحه‌های ۱۰۹، ۱۱۰، ۱۱۲، ۱۱۴ و ۱۱۷)

۲۱۵- *(محمدصادق محسنی)*

- اندیشمندان و عالمان دینی، اغلب براساس «ضرورت حفظ امنیت» با قدرت‌های سیاسی تعامل می‌کردند.

- فقاهت و عدالت دو مفهوم برتر فرهنگ اسلامی، اغلب در حاشیهٔ «مناسبات قدرت‌های قومی» مهجور و ناتوان باقی مانده بود.

- هنگامی‌که دولتمردان قاجار به‌دلیل اثرپذیری از دولت‌های استعماری به جای مقاومت در برابر بیگانگان به‌سوی قراردادهای استعماری قدم برداشتند، مقاومت منفی به‌سوی فعالیت رقابت‌آمیز تغییر کرد.

(علوم اجتماعی، جهان اسلام، صفحه‌های ۱۰۸، ۱۰۹ و ۱۱۷)

۲۱۶- *(محمدصادق محسنی)*

- بیدارگران نخستین، به‌رغم رویکرد اعتراض‌آمیز به غرب آشنایی عمیق با فرهنگ غربی نداشتند و خطر غرب را بیش‌تر در رفتار سیاسی و اقتصادی آن می‌دیدند.

نکته: بیدارگران نخستین همان اندیشمندان و عالمان دینی هستند.

- «خواستار اصلاح رفتار دولت‌های کشورهای مسلمان بودن» ویژگی مشترک منورالفکران غرب‌زده و نخستین بیدارگران مسلمان بود.

- اعتراض روشنفکران چپ (ناسیونالیست‌ها و مارکسیست‌ها) از جهت گریز آنان از بنیان‌های فکری اسلامی یا اسلام‌ستیزی آنان نیست؛ بلکه از نوع اعتراضاتی است که طی قرن بیستم در کشورهای غربی نسبت به عملکرد اقتصادی نظام‌های لیبرالیستی و سرمایه‌داری شکل گرفت.

(علوم اجتماعی، جهان اسلام، صفحه‌های ۱۱۰، ۱۱۱ و ۱۱۲)

forum.konkur.in

www.konkur.in

۲۱۷- *(آزیتا بیدقی)*

مفهوم اصلاح از دیدگاه نخستین بیدارگران اسلامی، بازگشت به اسلام و از دیدگاه منورالفکران غرب‌زده، به تقلید از رفتار فرنگیان اشاره دارد و شکل‌گیری روشنفکری التقاطی چپ پیامد پوشش دینی اندیشه‌های مارکسیستی بود.

(علوم اجتماعی، جهان اسلام، صفحه‌های ۱۱۰، ۱۱۱ و ۱۱۴)

۲۱۸- *(فاطمه رحیمی)*

جنبش عدالتخانه به‌دنبال تأسیس مجلسی بود که قوانین عادلانه را تدوین کند و شاه را ملزم سازد تا در چارچوب قوانین عادلانهٔ الهی عمل کند و هدف تنها اصلاح کار یا رفتار خاصی از پادشاه نبود، بلکه اصلاح شیوهٔ زمامداری پادشاه بود. دولت‌های استعمارگر به کمک منورالفکران غرب‌زده توانستند از موفقیت حرکت‌هایی که توسط نخستین بیدارگران اسلامی در حال شکل‌گیری بود جلوگیری کنند.

(علوم اجتماعی، جهان اسلام، صفحه‌های ۱۱۲ و ۱۱۷)

۲۱۹- *(فاطمه رحیمی)*

جمله، منسوب به محمد عبده است و اعتراض روشنفکران چپ به نسل اول از جهت گریز آنان از بنیان‌های فکری اسلام یا اسلام‌ستیزی آنان نیست.

(علوم اجتماعی، جهان اسلام، صفحه‌های ۱۱۰ و ۱۱۳)

۲۲۰- *(اعظم رجبی)*

روشنفکران چپ، حرکات خود را در چارچوب اندیشه‌های ناسیونالیستی، سوسیالیستی و مارکسیستی سازمان می‌دهند. برخی از آن‌ها، حرکات اجتماعی خود را به‌صورت مکاتب الحادی آشکار مطرح می‌کردند و برخی دیگر از رویارویی مستقیم با اندیشه و باور دینی مردم، خودداری می‌کردند. گاه نیز اندیشه‌های خود را در پوشش‌های دینی بیان می‌داشتند.

ویژگی‌های منورالفکران غرب‌زده: نسبت به کشورهای استعمارگر احساس خطر نمی‌کردند، خواستار اصلاح رفتار دولت‌های کشورهای مسلمان بودند، اصلاح را در بازگشت به اسلام نمی‌دانستند؛ بلکه اصلاح را در تقلید از رفتار فرنگیان می‌دیدند، مفهوم امت و ملت اسلامی برای منوّرالفکران مفهومی بی‌معنا یا منفور بود.

مهم‌ترین ویژگی‌های نخستین بیدارگران عبارت‌اند از: متوجه خطر کشورهای غربی برای جوامع اسلامی بودند و استقلال اقتصادی و سیاسی جوامع مسلمان را می‌خواستند، اصلاح رفتار دولت‌های اسلامی را دنبال می‌کردند، راه نجات امت اسلامی را بازگشت به اسلام و عمل به آن می‌دانستند، بسیاری از آنان اتحاد ملل اسلامی، وحدت امت اسلامی یا تشکیل قدرت واحد اسلامی و عزّت جهان اسلام را دنبال می‌کردند و قومیت‌های مختلف را در متن امت واحد اسلامی به رسمیت می‌شناختند.

(علوم اجتماعی، جهان اسلام ، صفحه‌های ۱۱۰، ۱۱۱ و ۱۱۴)

فلسفهٔ سال چهارم

۲۲۱- *(نیما جواهری)*

بیت مطرح شده بیانگر دیدگاه اصالت وجود است. این دیدگاه در پاسخ به این سؤال که به راستی کدام یک از دو مفهوم وجود و ماهیت شیء خارجی را نشان می‌دهد و کدام یک ناشی از فعالیت ذهن است، مفهوم وجود را به عنوان مفهوم اصیل انتخاب می‌کند.

(فلسفهٔ سال چهارم، حکمت متعالیه، صفحهٔ ۱۲۰)

۲۲۲- *(فرهاد علی‌نژاد)*

اگر واقعیت و عینیت، مابه ازاء یک مفهوم باشد می‌توان گفت این مفهوم اصالت دارد. به عبارت دیگر مفهوم اصیل، واقعی و عینی است و نه ساخته و پرداختهٔ ذهن.

(فلسفهٔ سال چهارم، حکمت متعالیه، صفحهٔ ۱۲۰)

۲۲۳- *(نیما جواهری)*

در منطق مفهوم کلی بر دو قسم است: متواطی و مشکک. اگر یک مفهوم کلّی مانند انسان را در نظر بگیریم این مفهوم به یک اندازه بر افراد خود صدق می‌کند. این مفهوم را متواطی می‌گویند. اما اگر صدق مفهومی بر افرادش یکسان نباشد، بلکه بر یک فرد شدیدتر، مقدم‌تر یا سزاوارتر از صدق آن بر فرد دیگر است، آن را مشکک گویند. مانند عدد و دانایی

(فلسفهٔ سال چهارم، حکمت متعالیه، صفحهٔ ۱۲۳)

۲۲۴- *(فرهاد علی‌نژاد)*

در صورت اعتقاد به اصالت وجود، این سؤال مطرح می شود که اگر در عالم، وحدت حاکم است و موجودات از حیث موجود بودن، حقیقتی واحد را تشکیل می‌دهند، پس اختلافی که از نظر خواص و آثار در اشیا دیده می‌شود به چه چیز بازمی‌گردد و چگونه تفسیر می‌شود؟ حکمت متعالیه به این سؤال اینگونه پاسخ می‌گوید که اگرچه وجود، حقیقتی واحد است اما این حقیقت واحد، شدت و ضعف دارد و مشکک است و این اختلاف‌ها به دامنه و حدّ وجودی هریک از موجودات برمی‌گردد (نظریهٔ تشکیک وجود).

(فلسفهٔ سال چهارم، حکمت متعالیه، صفحهٔ ۱۲۳)

۲۲۵- *(نیما جواهری)*

فقط خداوند غنی بالذات است، نه هر موجودی که وجود برای ذاتش واجب شده باشد. چون واجب شدن ذات بیانگر وجود علت تامه برای شیء است. واجب‌الوجود بالغیر بودن باعث تغییری در مرتبه و دامنهٔ وجودی نمی‌شود و غنی بالذات را رقم نمی‌زند.

(فلسفهٔ سال چهارم، حکمت متعالیه، صفحه‌های ۱۲۴ و ۱۲۵)

۲۲۶- *(فرهاد علی‌نژاد)*

تغییر و دگرگونی در صورتی تابع شیء نخواهد بود و شیء را تابع خود خواهد کرد که دیدگاه ما اصالت ماهیت باشد؛ اما در دیدگاه اصالت وجود ملاصدرا، شیء در طول زمان به فعلیت می‌رسد و این تغییرات لازمهٔ وجود موجودات متغیر است.

(فلسفهٔ سال چهارم، حکمت متعالیه، صفحه‌های ۱۲۶، ۱۲۹ و ۱۳۰)

forum.konkur.in

www.konkur.in

۲۲۷- *(کنکور سراسری ۹۷)*

منکرین اصل علیت به تاثیر و تاثر میان حوادث قائل نبوده و می‌گویند که تنها چیزی که ذهن مشاهده می‌کند توالی حوادث است.

(فلسفهٔ سال چهارم، حکمای معاصر، صفحهٔ ۱۳۷)

۲۲۸- *(کنکور خارج کشور ۹۳)*

علیت رابطه‌ای نیست که بتوان آن را از طریق تجربه و مشاهده کشف کرد. برای مثال، اگر وزیدن طوفان شاخه‌های درختی خم شود، با حس و تجربه نمی‌توانیم بگوییم که وزش طوفان، علت و سبب خم شدن شاخه‌های درخت است.

(فلسفهٔ سال چهارم، حکمای معاصر، صفحهٔ ۱۳۷)

۲۲۹- *(فرهاد علی‌نژاد)*

حالات نفسانی مانند غم، شادی، ناراحتی و ... برای شخص به علم حضوری دریافت می‌شوند.

تشریح سایر گزینه‌ها:

گزینهٔ «۱»: رابطهٔ نفس با احوال درونی با انعکاس در ذهن به علم حصولی تبدیل می‌شود و قاعدهٔ کلی علیت ساخته می‌شود.

گزینهٔ «۳»: اعتماد افراد دیگر برای ما از طریق علم حصولی قابل درک است و ما فقط آثار آن را درک می‌کنیم.

گزینهٔ «۴»: باور به وجود افراد دیگر امری بیرونی است که با علم حصولی قابل دسترسی است.

(فلسفهٔ سال چهارم، حکمای معاصر، صفحه‌های ۱۳۹ و ۱۴۰)

۲۳۰- *(فرهاد علی‌نژاد)*

- علّامه طباطبایی در حوالی سال ۱۳۳۰، در جلساتی به نقد مبانی فلسفه‌های جدید و به خصوص ماتریالیسم و مارکسیسم پرداخت. حاصل این مباحث، کتاب «اصول فلسفه و روش رئالیسم» است.

- آثار امام خمینی (ره): تعلیقات بر شرح فصوص الحکم قیصری - شرح مصباح الانس حمزهٔ فناری و ...

(فلسفهٔ سال چهارم، حکمای معاصر، صفحه‌های ۱۳۶ و ۱۴۳)

منطق و فلسفهٔ سال سوم

۲۳۱- *(نیما جواهری)*

اندیشه و تعقل و رعایت ضوابط آن امری غیرارادی و ناخودآگاه است. ما چه بخواهیم چه نخواهیم موجودی متفکر هستیم. اما می‌توانیم مسائل و موضوعات مورد تفکر خود را انتخاب کنیم و دربارهٔ آن‌ها اندیشه نماییم. همچنین می‌توانیم تفکر خود را آن‌چنان سامان دهیم که کمتر دچار اشتباه شویم.

(منطق، تعریف، صفحه‌های ۱ تا ۳)

۲۳۲- *(کنکور خارج کشور ۹۱)*

علم و ادراک آدمی به دو دستهٔ کلی تقسیم می‌شوند:

۱- «تصور» و ۲- «تصدیق».

کاری که برای رسیدن به «چیستی» یک مفهوم و یک تصور انجام می‌دهیم، «تعریف» نام دارد و در تصدیق، برای رسیدن به یک حکم، تصدیق و قضیه، استدلال می‌کنیم. تصدیق همان قضیه یا جملهٔ خبری است که می‌تواند صادق یا کاذب باشد.

(منطق، تعریف، صفحهٔ ۶)

۲۳۳- *(الهه خضری)*

نسب اربع همواره بین دو مفهوم «کلی» از جهت صدق بر افرادشان برقرار است، لذا مشهد که جزئی است با دو مفهوم کلی دیگر از جهت نسب اربع بررسی نمی‌شود. بین شهر مذهبی و کشور رابطهٔ تباین برقرار است.

(منطق، تعریف، صفحه‌های ۱۴ و ۱۵)

۲۳۴- *(موسی اکبری)*

لازمهٔ یک نوع خاص همان عرض خاص آن نوع می‌باشد که می‌توان گفت مفهوم سیاه نسبت به جسم «عرض خاص» است زیرا فقط جسم است که می‌تواند سیاه باشد.

(منطق، تعریف، صفحهٔ ۲۲)

۲۳۵- *(حمید مدرئی)*

منفصل غیرقابل جمع در کذب یا «مانعةالرفع» یا «مانعةالخلو» قضیه‌ای است که محال است هر دو طرف آن غلط باشد. البته ممکن است که یک طرف درست و طرف دیگر غلط باشد و یا هر دو طرف درست باشد.

(منطق، استدلال، صفحه‌های ۳۶، ۳۹، ۴۰ و ۴۲)

۲۳۶- *(حمید مدرئی)*

نقیض قضایای اصل به ترتیب «هر الف ب است» و «بعضی ج ب نیست» بوده که هر دو صادق هستند. با قراردادن «بعضی ج ب نیست» در صغرای قیاس و «هر الف ب است» در کبرا یک قیاس شکل دوم داریم که نتیجهٔ آن «بعضی ج الف نیست» می‌باشد. عکس مستوی «بعضی ج الف نیست» به صورت «بعضی الف ج نیست» درمی‌آید که لازم‌الصدق نمی‌باشد.

(منطق، استدلال، ترکیبی)

۲۳۷- *(علی آزادی)*

بحث شناخت یا بحث معرفت یکی از بحث‌های مهم فلسفه است که در آن ازحقیقت ذهن آدمی و قواعد آن درشناخت عالم خارج سخن به میان آید. آزاد بودن یا مجبور بودن و تابع شرایط پایگاه طبقاتی بودن انسان یک بحث فلسفی است.

(فلسفهٔ سال سوم، معنا و قلمرو فلسفه، صفحه‌های ۹ و ۱۰)

۲۳۸- *(کنکور سراسری ۹۷)*

تشریح سایر گزینه‌ها:

گزینه«۱»: بعضی حوادث عامل آگاهانه ندارند مانند سقوط یک سنگ از کوه.

گزینهٔ «۲»: اصل یکنواخت عمل کردن به هیچ عنوان قابل نقض نیست.

گزینهٔ «۳»: اساس علوم، مبانی فلسفی آن‌ها است نه ادراک حسی.

(فلسفهٔ سال سوم، معنا و قلمرو فلسفه، صفحه‌های ۵ و ۶)

۲۳۹- *(علی آزادی)*

سوفسطائیان با مغالطه‌های خود مبانی علم و حقیقت را متزلزل ساختند. در نتیجه مردم به ویژه نسل جوان را در تحصیل حقیقت سرگردان کردند و امکان دستیابی به معرفت راستین و اخلاق متعالی انسان را با خطری جدی مواجه ساختند.

(فلسفهٔ سال سوم، نخستین فلاسفهٔ بزرگ، صفحهٔ ۲۵)

forum.konkur.in

www.konkur.in

۲۴۰- *(فرهاد علی‌نژاد)*

البته شخصیتی مانند سقراط دیر یا زود آماج کینه‌توزی و بدخواهی افرادی قرار می‌گیرد که قادر به تحمل وسعت نظر و اندیشه‌های سازندهٔ او نیستند. فردی مثل او همیشه خواب راحت را از دیدگاه فضل‌فروشان و جاه‌طلبان می‌ربود. علاقهٔ جوانان به راه و روش و افکار سقراط، سبب می‌شد که حسادت بسیاری از آنان که مدعی تعلیم و تربیت بودند، برانگیخته شود. رویارویی او با ادعاهای سوفسطائیان موجب رسوایی و کسادی بازار آن‌ها می‌شد و این‌ها همه باعث شده بود که توطئه‌ای علیه او طراحی شود.

(فلسفهٔ سال سوم، نخستین فلاسفهٔ بزرگ، صفحه‌های ۴۳ و ۴۴)

روان‌شناسی

۲۴۱- *(رویا رحمانی)*

شکل‌گیری مفهوم خود: کودکی اوّل - استفاده از سرنخ‌ها: کودکی دوم - توانایی انجام تکالیف به صورت دسته‌جمعی: کودکی دوم - بهبود قابل ملاحظهٔ مهارت‌های حرکتی درشت: کودکی اوّل - لاغر به نظر رسیدن کودکان: کودکی اوّل.

(روان‌شناسی، رشد، صفحه‌های ۴۵ تا ۵۱)

۲۴۲- *(مریم احمدی)*

رشد، فرایندی کل‌گراست و جنبه‌های مختلف دارد. امروزه متخصصان رشد به این نتیجه رسیده‌اند که جنبه‌ها و ابعاد مختلف رشد از یکدیگر تأثیر می‌پذیرند و تغییرات در یک جنبه از رشد به تغییرات در جنبه‌های دیگر رشد بستگی دارد.

(روان‌شناسی، رشد، صفحهٔ ۳۶)

۲۴۳- *(مریم احمدی)*

در رویکرد روان‌کاوی، احساسات و افکار به طور غیرمستقیم و خارج از حیطهٔ آگاهی فرد عمل می‌نمایند، لذا ممکن است فردی چنین احساساتی را در رؤیاها و رفتارهای برانگیختهٔ ناخودآگاه، هم‌چون لغزش‌های کلامی بروز دهد.

(روان‌شناسی، کلیات، صفحه‌های ۱۱ و ۱۲)

۲۴۴- *(مریم احمدی)*

همهٔ اطلاعات ورودی به سیستم شناختی ما، چه آن‌هایی که مورد توجه ما واقع شده‌اند و چه آن‌هایی که مورد توجه ما واقع نشده‌اند، مورد تجزیه و تحلیل قرار می‌گیرند، ولی این اطلاعات برحسب اهمیتی که دارند و یا ارتباطی که با موقعیت‌ها و شرایط خاص پیدا می‌کنند، در بخش هشیار ذهن ما حضور می‌یابند.

(روان‌شناسی، فرایندهای شناختی، صفحهٔ ۸۴)

۲۴۵- *(فرهاد تراز)*

سندرم تطابق عمومی: هانس سلیه

پدیدهٔ ناخودآگاه: فروید

صدمه به یادگیری موش‌ها در اثر برداشتن قسمتی ازکورتکس: کارل لشلی

مفهوم دلبستگی: جان بالبی

(روان‌شناسی، کلیات، صفحه‌های ۱۰ تا ۱۲)

۲۴۶- *(نسرین حق‌پرست)*

شروع سن بلوغ در مناطق گرمسیر، در افراد کوتاه، چاق و غیرفعال و افراد دارای تغذیهٔ مناسب پایین‌تر است.

(روان‌شناسی، رشد، صفحهٔ ۵۳)

۲۴۷- *(مینا توکلی‌نژاد)*

مخروط‌ها: در مرکز شبکیه، حساس به رنگ و جزئیات، حضور در لکهٔ زرد

سلول‌های **x**: سلول‌های کوچک، حساس به رنگ و جزئیات، حضور در لکهٔ زرد

سلول‌های **y**: سلول‌های بزرگ‌تر، پیرامون شبکیه، کوررنگ، برای ادراک حرکت

(روان‌شناسی، فرایندهای شناختی، صفحهٔ ۷۸)

۲۴۸- *(مینا توکلی‌نژاد)*

قشر خاکستری گیجگاهی در ادراک بینایی (اشکال پیچیده مانند صورت افراد) و رفتارهای هیجانی و انگیزشی نقش دارد.

(روان‌شناسی، فرایندهای شناختی، صفحهٔ ۸۰)

۲۴۹- *(فرهاد تراز)*

وجود تفکر فرضیه‌سازی و استدلال قیاسی به نوجوانان امکان می‌دهد که دربارهٔ خود به تفکر و وارسی بپردازند.

ویژگی قهرمان‌سازی موجب می‌شود نوجوانان خود را متفاوت از دیگران ببینند.

(روان‌شناسی، رشد، صفحه‌های ۶۰ و ۶۱)

۲۵۰- *(مریم احمدی)*

تأکید رویکرد رفتاری بر این است که نیازی نیست ما به ماورای رفتار قابل مشاهده برویم، زیرا صرفاً روی رفتار قابل مشاهدهٔ مستقیم تأکید می‌شود و به ریشهٔ رفتار توجه خاصی ندارد.

(روان‌شناسی، کلیات، صفحه‌های ۱۳)

forum.konkur.in