www.konkur.in

صبح جمعه
۹۹/۱۲/۸

بنیاد علمی آموزشی قلم‌چی

سال یازدهم انسانی

۱۸ اسفند ماه ۹۹

نام و نام خانوادگی:	شماره داوطلبی:
تعداد سؤال: ۱۵۰	مدت پاسخ‌گویی: ۱۶۵ دقیقه

نام درس	تعداد سؤال	شماره‌ی سؤال	شماره‌ی صفحه	زمان پاسخ‌گویی
فارسی (۲)	۲۰	۱-۲۰	۴-۷	۲۰ دقیقه
عربی زبان قرآن (۲)	۱۰	۲۱-۳۰	۸-۹	۲۰ دقیقه
عربی زبان قرآن (۲) (سؤالات آشنا)	۱۰	۳۱-۴۰	۱۰-۱۱	
دین و زندگی (۲)	۱۰	۴۱-۵۰	۱۲-۱۳	۱۵ دقیقه
زبان انگلیسی (۲)	۲۰	۵۱-۷۰	۱۴-۱۵	۲۰ دقیقه
ریاضی و آمار (۲)	۱۰	۷۱-۸۰	۱۶-۱۷	۱۵ دقیقه
علوم و فنون ادبی (۲)	۱۰	۸۱-۹۰	۱۸-۱۹	۲۰ دقیقه
علوم و فنون ادبی (۲) (سؤالات آشنا)	۱۰	۹۱-۱۰۰	۲۰-۲۱	
تاریخ (۲)	۱۰	۱۰۱-۱۱۰	۲۲-۲۳	۱۰ دقیقه
جغرافیا (۲)	۱۰	۱۱۱-۱۲۰	۲۴-۲۵	۱۰ دقیقه
جامعه‌شناسی (۲)	۱۰	۱۲۱-۱۳۰	۲۶-۲۷	۱۵ دقیقه
فلسفه	۱۰	۱۳۱-۱۴۰	۲۸-۲۹	۱۰ دقیقه
روان‌شناسی	۱۰	۱۴۱-۱۵۰	۳۰-۳۱	۱۰ دقیقه

برای دیدن تحلیل آزمون امروز و آگاهی یافتن از ویژگی‌ها و نکات آموزشی آزمون بعدی همین امروز به سایت www.kanoon.ir مراجعه نمایید.

forum.konkur.in

www.konkur.in

پدیدآورندگان آزمون

طراحان:

نام درس	نام طراحان
فارسی (۲)	حسن پاسیار، حسین پرهیزگار، مهدی تبسمی، محمدجواد قورچیان، ابراهیم رضایی‌مقدم، مسلم ساسانی، مریم شمیرانی، محسن فدایی، نرگس موسوی
عربی زبان قرآن (۲)	علی‌اکبر ایمان‌پرور، بهزاد جهانبخش، خدیجه علی‌پور، ولی‌الله نوروزی، سؤالات آشنا
دین و زندگی (۲)	محمد آقاصالح، عباس سیدشبستری، احمد منصوری
زبان انگلیسی (۲)	فریبا توکلی، سپهر برومند، مهدی محمدی، حمیده رزمجو، شهاب مهران‌فر
ریاضی و آمار (۲)	فاطمه رأی‌زن، امیر زراندوز، امیر محمودیان
علوم و فنون ادبی (۲)	سعید جعفری، افشین کیانی، سمیه قان‌بیلی، اعظم نوری‌نیا، محمد نورانی، سؤالات آشنا
تاریخ (۲)	عباس بهرامی، ملیحه گرجی، مهدی کاردان، آزاده میرزائی، بهروز یحیی
جغرافیا (۲)	مهدی کاردان، حبیبه محبی، آزاده میرزائی، سیدمحمد مدنی دینانی، بهروز یحیی
جامعه‌شناسی (۲)	علیرضا رضایی، آزاده میرزائی، مائده مؤمنی، بهروز یحیی
فلسفه	سعید حسن‌زاده، کوثر دستورانی، عاطفه‌ربابه صالحی، نازنین قاسمی، سیدمحمد مدنی دینانی
روان‌شناسی	کوثر دستورانی، وحید دهقان، نازنین قاسمی، سیدمحمد مدنی دینانی، آزاده میرزائی

گزینشگران و ویراستاران:

نام درس	گزینشگر	مسئول درس	ویراستار استاد	ویراستار دانشجو	مسئول‌درس مستندسازی
فارسی (۲)	محمدجواد قورچیان	محمدجواد قورچیان	مرتضی منشاری، حسن وسکری	فاطمه صفری، فاطمه ایزدی	الناز معتمدی
عربی زبان قرآن (۲)	مریم آقایاری	مریم آقایاری	درویشعلی ابراهیمی، یوسف عباسی اسماعیل یونس‌پور		لیلا ایزدی
دین و زندگی (۲)	احمد منصوری	احمد منصوری	سکینه گلشنی	——	زهره قموشی
زبان انگلیسی (۲)	شهاب مهران‌فر	شهاب مهران‌فر	نگار توکلی	محدثه مرآتی	سپیده جلالی
ریاضی و آمار (۲)	ایمان چینی‌فروشان	ایمان چینی‌فروشان	محمد بحیرایی، مهرداد ملوندی	——	حسین اسدزاده
علوم و فنون ادبی (۲)	اعظم نوری‌نیا	اعظم نوری‌نیا	حسن وسکری، الهام محمدی	فاطمه صفری، فاطمه ایزدی	الناز معتمدی
تاریخ (۲)	حبیبه محبی	حبیبه محبی	——	مائده مؤمنی	محدثه پرهیزکار
جغرافیا (۲)					
جامعه‌شناسی (۲)	پریسا ایزدی	پریسا ایزدی	حبیبه محبی	فاطمه صفری، فاطمه ایزدی	زهره قموشی
فلسفه	عاطفه‌ربابه صالحی	عاطفه‌ربابه صالحی	——	فاطمه صفری، فاطمه ایزدی سیدمحمد مدنی دینانی	
روان‌شناسی	هژبر رحیمی	هژبر رحیمی		فاطمه صفری، پریسا ایزدی مهسا عفتی، سیدمحمد مدنی دینانی	

گروه فنی و تولید

مدیر گروه: لیلا فیروزی

مسئول دفترچه: حبیبه محبی

حروف‌نگاری و صفحه‌آرایی: مهشید ابوالحسنی

مدیر واحد مستندسازی و مطابقت با مصوبات: فاطمه رسولی‌نسب

مسئول دفترچه‌ی مستندسازی: زهره قموشی

نظارت چاپ: سوران نعیمی

forum.konkur.in

www.konkur.in

هدف‌گذاری قبل از شروع هر درس در دفترچهٔ سؤال

لطفاً قبل از شروع پاسخ‌گویی به سؤال‌های درس **فارسی (۲)**، هدف‌گذاری چند از ۱۰ خود را بنویسید:
از هر ۱۰ سؤال به چند سؤال می‌توانید پاسخ صحیح بدهید؟
عملکرد شما در آزمون قبل چند از ۱۰ بوده است؟
هدف‌گذاری شما برای آزمون امروز چیست؟

چند از ۱۰ آزمون قبل	هدف‌گذاری چند از ۱۰ برای آزمون امروز

فارسی [۲]

ادبیات انقلاب اسلامی

(بانگ جرس، یاران عاشق)

صفحهٔ ۸۷ تا ۹۷

وقت پیشنهادی: ۲۰ دقیقه

۱- معنای واژه‌های «آدینه، انکار، سترگ، جرس» در کدام گزینه به‌درستی آمده است؟

۱) روز جمعه، باور نکردن، بزرگ، زنگ
۲) روز شنبه، پذیرفتن، عظیم، زنگوله
۳) روز جمعه، ناباور، ترسناک، زنگوله
۴) روز شنبه، نفی کردن، بزرگ، زنگ

۲- معنای کدام واژه نادرست است؟

۱) بارِ عام: پذیراییِ عمومی، شرفیابی همگانی؛ مقابل بارِ خاص
۲) مدار: مسیری معمولاً دایره‌ای شکل که در آن چیزی به دور چیز دیگر می‌چرخد؛ مسیر
۳) مشک: انبان، خیک، کیسه‌ای از پوست گاو
۴) فرض: واجب گردانیدن، آنچه انجام آن بر عهدهٔ کسی نهاده شده باشد، لازم، ضروری

۳- کدام بیت غلط املایی دارد؟

۱) چو برخیزد آواز طبل رهیل / به خاک اندر آید سر مور و پیل
۲) سینه مالامال درد است ای دریغا مرهمی / دل ز تنهایی به جان آمد خدا را همدمی
۳) چون خیالت بر که آید چشمه‌ها گردد روان / خود گرفتم کاین دل ما جز که و جز خاره نیست
۴) زدوده سنان آنگهی در ربود / درآمد بدو هم به کردار دود

۴- در کدام ابیات غلط املایی نمی‌یابید؟

الف) خونی بک هجران به هزیمت الم انداخت / بر لشکر هجران دل ما را ظفر افتاد

ب) همچون غریبان چمن بی‌پا روان گشته به فن / هم بسته پا هم گام زن عزم غریبستان کنیم

ج) سحن بستان ذوق بخش و صحبت یاران خوش است / وقت گل خوش باد کز وی وقت میخواران خوش است

د) تو بر افروختی درون دماغ / خردی تابناک‌تر ز چراغ

۱) الف، ب
۲) الف، ج
۳) ب، ج
۴) ب، د

۵- شاعر ابیات زیر، به‌ترتیب چه کسانی هستند؟

الف) منکر آیینه باشد چشم کور/ دشمن آیینه باشد روی زرد

ب) ای داور زمانه، ملوک زمانه را / جز بر ارادت تو مسیر و مدار نیست

۱) شهریار عمادی، مسعود سعد سلمان
۲) عمادی شهریاری، مسعود سعد سلمان
۳) شهریار عماد، سیدحسن حسینی
۴) عماد شهریاری، سیدحسن حسینی

پیام مشاوره‌ای: در مبحث تاریخ ادبیات، اسامی شاعران را همان‌طور که هست، یاد بگیرید.

forum.konkur.in

www.konkur.in

۶- آرایه‌های بیت زیر در کدام گزینه به‌درستی بیان شده است؟

«نیست لنگرگیر، دریای پرآشوب جهان / کشتی ما را اگر لنگر نباشد گو مباش»

۱) جناس تام، تشبیه، واج‌آرایی، کنایه
۲) تلمیح، استعاره، مراعات‌نظیر، اغراق
۳) تشبیه، کنایه، استعاره، مراعات‌نظیر
۴) تشخیص، تضاد، کنایه، تکرار

۷- در کدام بیت همهٔ آرایه‌های «تشبیه، متناقض‌نما، کنایه و اغراق» وجود دارد؟

۱) قامت گردون شود چون قد چوگان خم‌پذیر / کلهٔ شیرافکنان چون گوی گردان خاکسار

۲) خنجر تیز تو هامون را کند دریای خون / آتش قهر تو از دریا برانگیزد غبار

۳) از قبولت هر که او چوگان دولت یافته / گوی در میدان این ایوان مینا در زده

۴) ابر دستت بر جهان باران رحمت ریخته / برق تیغت در نهاد دشمنان آذر زده (آذر: آتش)

۸- آرایه‌های مقابل همهٔ گزینه‌ها به‌جز گزینهٔ ... تماماً درست آمده است.

۱) سر ما فرو نیاید به کمان ابروی کس / که درون گوشه گیران ز جهان فراغ دارد (تشبیه ـ کنایه)

۲) پیش از آن کز سیل گردد دست و پای سعی خشک / رخت خود بیرون از این ویرانه می‌باید کشید (پارادوکس ـ استعاره)

۳) خصم اگر چون بیستون بندد به خون ما کمر / پشت ما بر کوه از اقبال بازوی خود است (مجاز ـ مراعات نظیر)

۴) مشوی ای دیده نقش غم ز لوح سینهٔ حافظ / که زخم تیغ دلدار است و رنگ خون نخواهد شد (استعاره ـ حسن تعلیل)

۹- اگر ابیات زیر را به‌ترتیب داشتن آرایه‌های «جناس، حس‌آمیزی، مجاز، استعاره و تضاد» مرتب کنیم کدام گزینه درست است؟

۱- دوستان گویند سعدی خیمه بر گلزار زن / من گلی را دوست می‌دارم که در گلزار نیست

۲- شاهد ما را به هر چشمی چنان بیند که هست / صنع را آینه‌ای باید که بر وی زنگ نیست

۳- سرو زیبا و به زیبایی بالای تو نه / شهد شیرین و به شیرینی گفتار تو نیست

۴- جور تلخ است ولیکن چه کنم گر نبرم / چون گریز از لب شیرین شکر بار تو نیست

۵- ای که شمشیر جفا بر سر ما آخته‌ای / صلح کردیم که ما را سر پیکار تو نیست

۱) ۵، ۴، ۳، ۱، ۲
۲) ۱، ۳، ۵، ۲، ۴
۳) ۴، ۳، ۱، ۲، ۵
۴) ۳، ۲، ۴، ۱، ۵

۱۰- در متن زیر به‌ترتیب چند ترکیب وصفی و چند ترکیب اضافی وجود دارد؟

این معلم شریف باسواد، سفارش کرده بود که اگر سر قبر ویکتور هوگو رفتم، از جانب او فاتحه‌ای برای این نویسندهٔ بزرگ طلب کنم. این نامه مرا به فکر انداخت. متوجه شدم که قدرت قلم این نویسنده، تا چه حد بوده است که فرهنگ و تمدن فرانسوی را حتی در دل دهات دور افتاده ایران مثل پاریز هم، فرا برده است.

۱) نه ـ نه
۲) ده ـ هشت
۳) یازده ـ هفت
۴) ده ـ شش

forum.konkur.in

www.konkur.in

۱۱- در همهٔ گزینه‌ها، دو نوع صفت بیانی مختلف به چشم می‌خورد؛ به‌جز گزینهٔ ...

۱) من این مرقّع رنگین چو گل بخواهم سوخت / که پیر باده فروشش به‌جرعه‌ای نخرید

۲) تیر عاشق‌کش ندانم بر دل حافظ که زد؟ / این قدر دانم که از شعر ترش خون می‌چکید

۳) به صد هزار صنم ساخت مبتلا صائب / درین شکفته چمن، دیدهٔ ندیده مرا

۴) جسم خاکی مانع عمر سبک رفتار نیست / پیش این سیلاب، کی دیوار می‌ماند به‌جا؟

۱۲- نقش دستوری بعضی از واژه‌های مشخص شده در کدام گزینه درست نیست؟

۱) تکبیر زن، لبیک گو، بنشین به رهوار / مقصد دیار قدس، همپای جلودار (مفعول ـ مضافٌ‌الیه)

۲) جانان من برخیز بر جولان برانیم / زان جا به جولان، تا خط لبنان برانیم (منادا ـ متمم)

۳) فرض است فرمان بردن از حکم جلودار / گر تیغ بارد، گو ببارد، نیست دشوار (نهاد ـ نهاد)

۴) باید به مژگان رفت گرد از طور سینین / باید به سینه رفت زین جا تا فلسطین (مفعول ـ متمم)

۱۳- کدام بیت فاقد «صفت فاعلی» است؟

۱) صاحب نام اند از ما عالم و ما تیره روز / چون نگین در حلقه گردون گردانیم ما

۲) گر چه در ظاهر لباس ماست از زنگار غم / از طرب چون پسته زیر پوست خندانیم ما

۳) وحشی دارالامان گوشه تنهایی‌ایم / دشت دشت از سایهٔ مردم گریزانیم ما

۴) پشت چون آیینه بر دیوار حیرت داده‌ایم / واله خار و گل این باغ و بستانیم ما

۱۴- مفهوم «خود اتّهامی» از کدام گزینه دریافت نمی‌شود؟

۱) از هر کران بانگ رحیل آید به گوشم / بانگ از جرس برخاست وای من خموشم

۲) لشکر عشقت سیاهی می‌کند از دور باز / وای بر من کز سلامت می‌شوم مهجور باز

۳) هر که فانی شد درین دریا برست / وای بر من گر به پا خواهم رسید

۴) وای بر من «محتشم» از غایت بیچارگی / در رهی کان را نهایت نیست پیدا می‌روم

۱۵- مفهوم کدام گزینه متفاوت است؟

۱) تا مهر تو زد بر لب من مهر خموشی / آتش ز سرم شعله کشیده ست و خموشم

۲) نیست آسان بحر را در کوزه پنهان ساختن / عارفان را دل به اسرار الهی می‌تپد

۳) لب فرو بستن غوّاص گهر می‌گوید / که درین قُلزم (دریا) خونخوار، نفس، محرم نیست

۴) عشق سیل گوهر راز است در هر جا که هست / شمع نتوانست اشک خویش را پنهان کند

forum.konkur.in

www.konkur.in

۱۶- مفهوم بیت «از چنبر نفس رسته بودند آنها / بت‌ها همه را شکسته بودند آنها» با کدام گزینه ارتباط معنایی کمتری دارد؟

۱) بردار دل ز عالم خاکی، صفا طلب / از تنگنای جسم برون آ، هوا طلب

۲) ز پشت پا که بر این خاکدان زدم صائب / به یک نفس چو مسیح، آسمان‌رکاب شدم

۳) هر که غالب گشت بر نفس و هوا / اوست بی‌شک طالب راه خدا

۴) ای بسا، کز آتش سودای آن مشکین نفس / دود پیچاپیچ من زین آبگون چنبر گذشت

۱۷- مفهوم کدام گزینه از سایر گزینه‌ها متفاوت است؟

۱) چنین که در دل من داغ زلف سرکش توست / بنفشه‌زار شود تربتم چو درگذرم

۲) هر لاله ای که از دل این خاکدان دمید / نو کرد داغ ماتم یاران رفته را

۳) از رفتن روشن‌گهران کیست نسوزد / خورشید چنین داغ دل از ماتم صبح است

۴) خیره گردد دیدهٔ صبح از جلای داغ من / داغ دارد مهر تابان را صفای داغ من

۱۸- مفهوم کدام گزینه با سایر گزینه‌ها متفاوت است؟

۱) ای درد و غم تو راحت دل / هم مرهم و هم جراحت دل

۲) تا خار غم عشقت آویخته در دامن / کوته نظری باشد رفتن به گلستان‌ها

۳) نه دوری دلیل صبوری بود / که بسیار دوری ضروری بود

۴) ما را چو گردباد ز راحت نصیب نیست / راحت کجا و خاطر نا آرمیده‌ای

۱۹- مفهوم بیت «فرض است فرمان بردن از حکم جلودار / گر تیغ بارد، گو ببارد نیست دشوار» با کدام بیت قرابت دارد؟

۱) بر همه ارباب عشق حاکم و والی شده / در همه اسباب حسن چُست و تمام آمده

۲) آن‌که تیغ کهکشان در قبضه فرمان اوست / چون تواند خصم با او تیغ شد در کارزار

۳) جنگیانت کوه را طومار کردندی اگر / ترک کوشش را نه بر ایشان ز تو فرمان رسید

۴) سربنه بر خط فرمان که برات خط سبز / نیست ممکن که به صد تیغ دو دم برگردد

۲۰- مفهوم کدام بیت از عبارت زیر دور است؟

«خورشید در جشنی بی‌غروب بر بام روشن جهان ایستاده بود و تولد جمهوری گل محمدی را کِل می‌کشید.»

۱) دیروز در غربت باغ من بودم و یک چمن داغ / امروز خورشید در دشت آیینه‌دار من و تو

۲) این فصل، فصل من و توست فصل شکوفایی ما / برخیز با گل بخوانیم اینک بهار من و تو

۳) دیروز اگر سوخت ای دوست غم برگ و بار من و تو / امروز می‌آید از باغ، بوی بهار من و تو

۴) آن‌جا در آن برزخ سرد، در کوچه‌های غم و درد / غیر از شب آیا چه می‌دید، چشمان تار من و تو

forum.konkur.in

www.konkur.in

عربی زبان قرآن [۲]

تأثیر اللّغة الفارسیّة علی اللّغة العربیة

المعرفة و النکرة، ترجمة الفعل المضارع (۱)، تمارین

درس ۴

کل درس (۴)

صفحهٔ ۴۵ تا ۵۹

وقت پیشنهادی: ۲۰ دقیقه

هدف‌گذاری قبل از شروع هر درس در دفترچهٔ سؤال

لطفاً قبل از شروع پاسخ‌گویی به سؤال‌های درس **عربی زبان قرآن (۲)**، هدف‌گذاری چند از ۱۰ خود را بنویسید:
از هر ۱۰ سؤال به چند سؤال می‌توانید پاسخ صحیح بدهید؟
عملکرد شما در آزمون قبل چند از ۱۰ بوده است؟
هدف‌گذاری شما برای آزمون امروز چیست؟

چند از ۱۰ آزمون قبل	هدف‌گذاری چند از ۱۰ برای آزمون امروز

۲۱- عیِّن الصّحیح فی التّرجمة: «تضمّ هذه الدّراساتُ أبحاثاً علمیّةً وفقاً لِتجارب الباحثین السابقة عندما نَطَقوها باللّغة العربیّة.»:

۱) این تحقیقات شامل موضوعاتی علمی است که بر طبق تجربه قبلی پژوهشگران است، آن زمانی که آن‌ها را به زبان عربی بیان می‌کردند.

۲) این پژوهش‌ها بحث‌هایی علمی را دربرمی‌گیرد که براساس تجربه‌های پیشین پژوهشگران است زمانی که آن‌ها را به زبان عربی بر زبان آوردند.

۳) این بررسی‌ها دربرگیرنده پژوهش‌های علمی براساس تجربه‌های گذشته تحلیل‌گران است هر وقت که خواستند آن‌ها را به زبان عربی بازگو نمایند.

۴) این‌ها پژوهش‌هایی هستند که موضوعات علمی را دربرمی‌گیرند و این با موافقت تجربه‌های پیشین پژوهش‌گرانی است که آن‌ها را به زبانی عربی بر زبان آورده بودند.

۲۲- عیِّن الخطأ فی التّرجمة:

۱) قد اشتقّت کلماتٌ جدیدةٌ من بعض اللّغاتِ.: از برخی زبان‌ها کلماتی جدید برگرفته شده است.

۲) هذا الدّیباج الجَمیل لایُوجَد فی کُلِّ المُدُنِ.: این یک ابریشم زیباست که در تمام شهرها یافت نشده است.

۳) ازدادت المفردات العربیّة بسبب العامِلِ الدینیّ.: واژگان عربی به خاطر عامل دینی افزایش یافت.

۴) بَیَّنَت المرأةُ رأیها حولَ المشارکة فی الضیافة.: زن نظر خود را پیرامون شرکت در مهمانی آشکار کرد.

۲۳- عیِّن الخطأ:

۱) دولَة: جمعها «دُوَل» و مترادفها «مَملکة»

۲) قُری: مُفردها «قَریة»

۳) سِنّ: جَمعها «سَنوات» و مَعناها «سال»

۴) فَم: جَمعه «أفواه» و معناه «دهان»

۲۴- عیِّن الخطأ علی حَسَب التوضیحات:

۱) عطرٌ یُتَّخَذُ مِن نوعٍ من الغزلانِ. ← المِسک

۲) طائرٌ ینقُرُ جذوع الأشجار و یَصنَعُ عُشّاً فیها ← نقّار الخشب

۳) سائِلٌ یَجری من عیون الإنسانِ أو الحَیوان ← دَمع

۴) قطعَةُ قُماشٍ تُوضَعُ عَلَی السَّریرِ. ← القُطن

۲۵- عیّن «أل» بِمعنی اسم الإشارة:

۱) رَأیتُ أفراساً. کانَت هذه الأفراسُ جَنبَ صاحِبِها!

۲) غرَسَ الفلّاح شجرةً فی حدیقته. سَتُثمرُ الشجرة فی السّنوات القادمة!

۳) أ تُشاهِدُ المرأة وَجهاً فِی الصّورَةِ؟!

۴) ﴿لَن تَنالُوا البِرَّ حَتّی تُنفِقوا مِمّا تُحِبّونَ﴾

پیام مشاوره‌ای: در سؤالات تعریب (ترجمه از فارسی به عربی) نیز مانند ترجمه، به زمان افعال و معلوم و مجهول بودن آن‌ها دقّت کنید!

forum.konkur.in

www.konkur.in

۲۶- عیّن معرفة جاءت مَع التَّنوین:

۱) ﴿أرسَلنا إلَی فِرعَونَ رَسولاً فَعَصَی فِرعَونُ الرَّسولَ﴾

۲) کَیفَ الجَوُّ فِی أردَبیلَ فِی الشِّتاءِ؟

۳) مرقد الامامِ علیٍّ (ع) یَجذِبُ زوّاراً مِن دُوَلِ العالَمِ الإسلامیّة!

۴) هذِهِ الحدیقةُ قُربَ کِرمانَ جَنَّةٌ فِی الصَّحراءِ!

۲۷- عیِّن الخبر معرفةً:

۱) حدیقة شاهزاده قربَ کرمان جَنَّةٌ فی الصَّحراءِ.

۲) هذه ألوانٌ لِلأشجار الجَمیلَةِ نَراها فِی الطبیعَةِ.

۳) إحدی المناطِقِ الّتی سافرتُ بالحافلة مازندرانُ.

۴) نَحن مُسلِمُونَ و نُساعِدُ مظلومی العالَمِ.

۲۸- عیّن ما لیس فیها اسم معرّف بأل و اسم عَلَم معاً:

۱) ذَهَبت اُمّ خدیجة إلی السّوق مَعَ اُختها.

۲) اُحِبُّ بِناءَ مُجتَمَعٍ سَعیدٍ عَلَی العَدالَة.

۳) أجابَ کاظِمٌ لِلمُعَلِّمِ: مَرقَدُهُ فی مَشهد.

۴) الحَکَمُ یَصفرُ للمباراة بینَ فریق الصّداقة و السَّعادَة.

۲۹- عیِّن معرَّفاً بأل یُترجَمُ باسم الاشارة دونَ أن یُذکَرَ:

۱) العلمُ مصباحٌ یُضیءُ طریق حیاتنا.

۲) کَیفَ الجوُّ فی أردبیل فی فصل الشّتاءِ؟

۳) ﴿الله نورُ السَّماواتِ و الأرضِ﴾

۴) المِصباحُ فی زُجاجَةٍ. الزُّجاجةُ کأنَّها کوکبٌ دُرّیٌّ.

۳۰- عیِّن ما لیسَ فیه اسم الفاعِل:

۱) دافِع عَن الحَقِّ و المَظلُومینَ فی جَمیعِ الأحوالِ.

۲) فَانتَظِروا إنّی مَعَکُم مِنَ المُنتَظِرینَ.

۳) أنتَ مُکَرِّمُ الوالدینِ مِنَ البدایة حَتّی الآنَ.

۴) أنا مُوافِقٌ أن اُجالِسَ مَعَ الطُّلّابِ.

forum.konkur.in

www.konkur.in

سؤالات آشنا

پاسخ دادن به این سؤالات اجباری است و در تراز کل شما تأثیر دارد.

■ عیِّن الأصحّ و الأدقّ فی الجواب للتّرجمة أو التّعریب أو المفهوم: (۳۱-۳۵)

۳۱- «قَد عاهَدتُ نَفسی أن أعمَلَ بِما أعِدُ، و لا أنطق إلّا بِما فَعلتُه!»:

۱) با خویشتن عهد کردم که هرگز خلف وعده نکنم، و آنچه را نمی‌توانم انجام دهم هرگز نگویم!

۲) با خویشتن عهد می‌کنم که آنچه وعده می‌دهم انجام دهم، و آنچه را عمل نمی‌کنم هرگز بر زبان نرانم!

۳) با خودم پیمان بسته‌ام که اگر وعده‌ای دادم حتماً عمل کنم، و از گفتن چیزی که انجام نمی‌دهم بپرهیزم!

۴) با خودم عهد کرده‌ام که به آنچه وعده می‌دهم عمل کنم و سخن نگویم مگر درباره آن‌چه، آن را انجام داده‌ام.

۳۲- «لَن یَبقی الإنسانُ فی حُلوِ الحَیاةِ أو مُرِّها حتّی الأبَدِ، وَ سَیَعبرُهما فی یَومٍ مِن الأیّامِ!»:

۱) انسان در شیرینی زندگی یا تلخی آن تا ابد باقی نخواهد ماند، و در روزی از روزها از آن‌دو عبور خواهد کرد!

۲) انسان هرگز در شیرینی زندگی یا تلخی آن برای همیشه باقی نمی‌ماند، و روزی از آن‌ها عبور می‌کند!

۳) انسان در زندگی تلخ و شیرین تا ابد باقی نخواهد ماند، و در روزی از روزها حتماً از آن‌ها خواهد گذشت!

۴) انسان شیرینی زندگی و تلخی آن را تا همیشه باقی نمی‌گذارد، و در یکی از روزها از آن‌دو خواهد گذشت!

۳۳- عیِّن الصّحیحَ فی ترجمةِ العباراتِ:

۱) نظرةٌ إلی الماضی تَقْدِرُ أنْ تُساعِدَنا فی الحیاةِ!: نگاه به گذشته می‌تواند به ما در زندگی کمک کند!

۲) وَصَلْتُ إلی قریةٍ صَغیرةٍ یَعْمَلُ النّاسُ فی مَزارِعِها!: به روستای کوچک رسیدیم که مردم در مزرعه‌هایش کار می‌کردند!

۳) لِإیرانَ تاریخٌ ذَهَبیٌّ وَ علینا أنْ نَسْتَفِیدَ منهُ!: ایران تاریخ زرّینی دارد و ما باید از آن استفاده کنیم!

۴) اِشْتَرَیْتُ کتاباً تاریخیّاً وَ طالَعْتُ خمسینَ صفحةً منهُ!: کتاب تاریخی را خریدم و پنجاه صفحه را مطالعه کردم!

۳۴- عیِّنِ العبارةَ الفارسیَّةَ لا تُناسبُ العِبارةَ العَربیَّةَ:

۱) الصَّبرُ مِفتاحُ الفَرَجِ!: گر صبر کنی ز غوره حلوا سازی!

۲) الخیرُ فی ما وَقَعَ!: هرچه پیش آید خوش آید!

۳) خیرُ الکلامِ ما قلَّ و دَلَّ!: کم گوی و گزیده گوی چون دُر!

۴) البَعید عن العَینِ بعیدٌ عنِ القَلبِ!: نمک خورد و نمکدان شکست!

۳۵- «آیا امروزه جوایز به کسی داده می‌شود که شایستگی آن‌ها را دارد؟»:

۱) أ تمنح الجائزة الّذی هذا الیوم أهل لهذه!

۲) أ یمنح الجائزة هذه الأیّام لما هو أهل لها!

۳) هل تُعطی الجوائز الیوم لمن هو أهلٌ لتلک!

۴) هل نُعطی الجائزات الیوم للشّخص الّذی یستحقّ لها!

forum.konkur.in

www.konkur.in

■ اِقرأ النصّ التّالی بدقّة ثمّ أجب عن الأسئلة: (۳۶–۴۰)

إنَّ اللِّسانَ عُضوٌ صَغیرٌ خَطَؤُهُ أعْظَمُ مِن سَائرِ الْأعْضاءِ لأنَّ أکثَرَ خَطایا ابْنِ آدَمَ مِنْ لِسانِهِ. فإذا أرادَ أنْ یَتَکَلَّمَ فَلْیُفَکِّرْ فی کلامِهِ؛ فإنْ کانَ خَیراً بَیِّنَهُ وَ إن کانَ شرّاً سَتَرَه فی قَلبِهِ. إضافةً إلی هذا، لِلْکَلامِ آدابٌ یَلتزِمُ بِها الْـمُتَحدِّثُ الْـمُجَرَّبُ؛ مِنْها: أنْ یُسَلِّمَ قَبْلَ التّکلُّمِ و لا یَغْفُـلَ عَنِ الِابْتِسامِ عِنْدَ حَدیثِهِ مَعَ النّاسِ، کَما عَلَیْهِ أنْ یُقسِّمَ نَظَرَه بَیْنَ الـمُخاطبینَ بالسَّویةِ، أیْضاً عَدمُ ذِکْرِ أقْوالٍ فیهَا احْتِمالُ الکِذْبِ أوْ ما لَیْسَ لَهُ بِهِ عِلْمٌ، أنْ لایَرْفَعَ صَوتَهُ عِنْدَما یَتَکَلَّمُ مَعَ الآخَرینَ؛ لِأنَّ الـمُسْتمِعَ یَکْرَهُ الصَّوتَ العَالیَ، أنْ لایَهْمِسَ الْإنسانُ إلی الّذی یَجْلِسُ جَنْبَهُ بَعیداً عَنِ الْآخَرینَ، وَ خاصّةً إذا کانَ الحَدیثُ بِکَلامٍ خَفیٍّ أوْ بالإشارَةِ حَتّی لایَشعُرُ غیرُه بأنَّهُ یَتَکَلَّمُ عَنْهُ، «إذا کانوا ثَلاثةً فَلا یَتَـناجَی اثْنانِ دُوْنَ الثّالثِ!» وَ أخیراً أن لا نَنْسَی «إنّ الـمَرْءَ مَخْبوءٌ تحتَ لِسانِهِ!»، فعَلَیْنا أنْ نَحْفَظَ لِسانَنا فی مَجالِسِ النّاسِ!

۳۶- عیِّن ما لا یُناسبُ مفهومَ النّصِّ:

۱) اوّل اندیشه وانگهی گفتار!
۲) تا مرد سخن نگفته باشد / عیب و هنرش نهفته باشد
۳) اَللِّسانُ جِرْمُهُ صَغیرٌ وَ جُرْمُهُ کبیرٌ!
۴) اَلسُّکوتُ أخو الرِّضا!

۳۷- عیِّن الصّحیحَ لِلفراغِ: «عَلَی الْـمُتکلِّمِ ... .»:

۱) أن یُقسّمَ نَظَره بینَ الـمُخاطبینَ سَواءً!
۲) أنْ یَتَحدَّثَ مَعَ مَن یَجْلِسُ قُربَهُ بکَلامٍ خفیّ أو بالإشارةِ!
۳) أنْ یَتَحدَّثَ بالصَّوتِ العالی!
۴) أنْ یَذْکُرَ ما فیه احْتِمالُ الکِذْبِ أو ما لَیْسَ لَهُ به عِلْمٌ!

۳۸- عیِّن ما لیس مِن آدابِ الکلامِ حسبَ النّصِّ:

۱) اَلْکَلامُ قَبْلَ السَّلامِ!
۲) النَّظَرُ إلی الْـمُستمِعینَ مَعَ مُراعاةِ الـمُساواةِ!
۳) الابتِسامُ عندَ الحَدیثِ!
۴) الاجتِنابُ عَن أحادیث لا تُؤیِّدُ صِحَّتُها!

۳۹- عیِّن ما لا یَرتبِطُ بموضوعِ هذا النّصِّ:

۱) وَ لا تَـقُل ما لَیسَ لَکَ به عِلمٌ!
۲) اُخزُنْ لِسانَکَ کَما تَخزُنُ ذَهَبَکَ!
۳) لا تُحَدِّثْ بما یَجلِبُ لَکَ الـمَشاکلَ!
۴) إذا اثنانِ یَتناجیانِ فلا تَدْخُلْ بینَهُما!

۴۰- عَیِّن الصّحیحَ عَنْ نوعیّةِ الکَلماتِ أوْ مَحَلّها الإعْرابیّ: «لِلْکَلامِ آدابٌ یَلتَزِمُ بِها الْـمُتَحدِّثُ الْـمُجَرَّبُ!»

۱) الکلام: الجمع الـمکسَّر / مجرور بحرف الجرّ
۲) الـمُتَحدِّثُ: اسم الفاعل / الفاعل
۳) یَلتزِم: المضارع الـمجهول / الجملة فعلیّةٌ
۴) المُجَرَّب: اسم الفاعل / الصّفة

forum.konkur.in

www.konkur.in

دین و زندگی [۲]

تفکر و اندیشه

(امیای ارزش‌های راستین، جهاد در راستای ولایت ظاهری)

صفحهٔ ۱۲۲ تا ۱۴۴

وقت پیشنهادی: ۱۵ دقیقه

هدف‌گذاری قبل از شروع هر درس در دفترچهٔ سؤال

لطفاً قبل از شروع پاسخ‌گویی به سؤال‌های درس **دین و زندگی (۲)**، هدف‌گذاری چند از ۱۰ خود را بنویسید:

از هر ۱۰ سؤال به چند سؤال می‌توانید پاسخ صحیح بدهید؟

عملکرد شما در آزمون قبل چند از ۱۰ بوده است؟

هدف‌گذاری شما برای آزمون امروز چیست؟

چند از ۱۰ آزمون قبل	هدف‌گذاری چند از ۱۰ برای آزمون امروز

دانش‌آموزان **اقلیت‌های مذهبی**، شما می‌توانید سؤال‌های معارف مربوط به خود را از مسئولین حوزه دریافت کنید.

۴۱- به‌ترتیب با توجه به کلام امام علی (ع) چگونه می‌توان از گمراهی نجات یافت و از حدیث سلسلةالذهب کدام موضوع برداشت می‌شود؟

۱) شناسایی پشت‌کنندگان به صراط مستقیم ـ عبارت «لا اله الا الله»، قلعهٔ محکم خداوند است که مهم‌ترین پایهٔ دین است.

۲) شناسایی پشت‌کنندگان به صراط مستقیم ـ تجلی توحید در زندگی اجتماعی با ولایت امام که ولایت خداست، میسر است.

۳) شناسایی پیمان‌شکنان ـ تجلی توحید در زندگی اجتماعی با ولایت امام که ولایت خداست، میسر است.

۴) شناسایی پیمان‌شکنان ـ عبارت «لا اله الا الله»، قلعهٔ محکم خداوند است که مهم‌ترین پایهٔ دین است.

۴۲- کدام عامل، سبب آغاز مجدد اختناق بر شیعیان را در زمان امام صادق (ع) فراهم آورد و اقدام ایشان در پی این حوادث چه بود؟

۱) اشتباهات مسلمانان ـ علنی کردن مبارزات خود

۲) قیام شیعیان علیه بنی‌عباس ـ علنی کردن مبارزات خود

۳) اشتباهات مسلمانان ـ تداوم جهاد علمی

۴) قیام شیعیان علیه بنی‌عباس ـ تداوم جهاد علمی

۴۳- امامان بزرگوار، در اصول کلی مبارزه با حاکمان در کدام مورد تفاوت‌ها را در نظر می‌گرفتند، در کدام مورد همه را یکسان می‌دیدند و امام صادق (ع) در راستای کدام اصل کلی امامان در مبارزه با حاکمان در روز عرفه سخنرانی کرد؟

۱) تفاوت‌های اخلاقی و رفتاری حاکمان ـ غصب خلافت و جانشینی رسول خدا ـ معرفی خویش به‌عنوان امام بر حق

۲) غصب خلافت و جانشینی رسول خدا ـ تفاوت‌های اخلاقی و رفتاری حاکمان ـ معرفی خویش به‌عنوان امام بر حق

۳) غصب خلافت و جانشینی رسول خدا ـ تفاوت‌های اخلاقی و رفتاری حاکمان ـ عدم تأیید حاکمان

۴) تفاوت‌های اخلاقی و رفتاری حاکمان ـ غصب خلافت و جانشینی رسول خدا ـ عدم تأیید حاکمان

۴۴- امام حسین (ع) وضعیت جامعهٔ اسلامی را در دورهٔ حکومت یزید چگونه توصیف می‌کند و با وجود چنین شرایطی چه حقی را برای انسانی که به تعالیم اسلام ایمان دارد، قائل می‌شود؟

۱) حق و باطل با یکدیگر آمیخته‌اند ـ آماده شدن برای ملاقات با خدا

۲) حق و باطل با یکدیگر آمیخته‌اند ـ اعلان مرگ و فنای اسلام

۳) کسی مانع باطل نمی‌شود ـ آماده شدن برای ملاقات با خدا

۴) کسی مانع باطل نمی‌شود ـ اعلان مرگ و فنای اسلام

۴۵- شروع دوبارهٔ دورهٔ اختناق و سخت‌گیری نسبت به علویان، معلول کدام امر بود و زمان معرفی اسلام اصیل در دورهٔ کدام امام بزرگوار بود؟

۱) پیروزی شامیان بر مسلمانان ـ امام سجاد (ع)

۲) روی آوردن مسلمانان به بنی‌عباس ـ امام باقر (ع)

۳) روی آوردن مسلمانان به بنی‌عباس ـ امام سجاد (ع)

۴) پیروزی شامیان بر بنی‌عباس ـ امام باقر (ع)

پیام مشاوره‌ای: تمرکز و توجه به صورت سؤال و خواستهٔ سؤال از ما، یکی از مهم‌ترین راه‌های پاسخ‌گویی به سؤالات است.

forum.konkur.in

www.konkur.in

۴۶- با توجه به ممنوعیت کتابت حدیث پس از رحلت پیامبر اکرم (ص)، چگونه امامان به تعلیم دین و مرجعیت دینی پرداختند؟

۱) امامان بزرگوار در هر فرصتی که به‌دست می‌آوردند، معارف قرآن کریم را بیان می‌کردند.

۲) حاکمان زمان به افراد فاقد صلاحیت میدان می‌دادند تا قرآن را مطابق با اندیشه‌های باطل خود تفسیر کنند.

۳) امام علی (ع) و حضرت فاطمه (س) سخنان پیامبر را به فرزندان و یاران خود آموختند.

۴) اهل بیت (ع) ضمن توجه به این ممنوعیت، به نشر احادیث نبوی کمک کرده و آنها را ترویج کردند.

۴۷- با شهادت کدام امام، مرحلهٔ بسیار سختی برای شیعیان پدید آمد و کدام زیارت سبب شناخت بهتر امامت می‌شود؟

۱) امام کاظم (ع) ـ عاشورا
۲) امام کاظم (ع) ـ جامعهٔ کبیره
۳) امام رضا (ع) ـ جامعهٔ کبیره
۴) امام رضا (ع) ـ عاشورا

۴۸- به‌ترتیب هر یک از یاران برجستهٔ امام علی (ع) که در زیر ذکر شده‌اند، در کدام زمینه نقش برجسته‌ای داشته‌اند؟

ـ محمدبن ابی‌بکر

ـ رشید هجری

ـ عبدالله بن عباس

۱) پیشتاز جهاد و مبارزه ـ پیشرو عرفان و معنویت ـ مفسر قرآن کریم

۲) پیشتاز جهاد و مبارزه ـ پیشرو عرفان و معنویت ـ پیشرو عرفان و معنویت

۳) پیشرو عرفان و معنویت ـ مفسر قرآن کریم ـ پیشتاز جهاد و مبارزه

۴) مفسر قرآن کریم ـ پیشرو عرفان و معنویت ـ پیشتاز جهاد و مبارزه

۴۹- در عصر امام هادی (ع) چه چیزی مانع از افتراق شیعیان شد و ایشان چگونه مانع نابودی مکتب اهل بیت (ع) شدند؟

۱) نقل زیارت از جانب امام در میان شیعیان ـ استفاده از شاگردان برای انتقال معارف بازمانده

۲) نقل زیارت از جانب امام در میان شیعیان ـ مجاهدهٔ مخفیانه در راستای ولایت ظاهری

۳) تشکیل نظام ارتباطی میان وکلا و شیعیان ـ استفاده از شاگردان برای انتقال معارف بازمانده

۴) تشکیل نظام ارتباطی میان وکلا و شیعیان ـ مجاهدهٔ مخفیانه در راستای ولایت ظاهری

۵۰- به کدام دسته از کتاب‌های زیر، کتب اربعه گفته می‌شود، کدام شاگرد امام سجاد (ع) به‌وسیلهٔ فرماندار اموی به صورتی فجیع به شهادت رسید؟

۱) قرآن کریم، نهج‌البلاغه، مفاتیح الجنان و صحیفهٔ سجادیه ـ ابوحمزه ثمالی

۲) قرآن کریم، نهج‌البلاغه، مفاتیح الجنان و صحیفهٔ سجادیه ـ سعید بن جبیر

۳) کافی، التهذیب، الاستبصار و من لایحضره الفقیه ـ سعید بن جبیر

۴) کافی، التهذیب، الاستبصار و من لایحضره الفقیه ـ ابوحمزه ثمالی

forum.konkur.in

www.konkur.in

زبان انگلیسی [۲]

A Healthy Lifestyle

(Vocabulary Development, ..., Pronunciation)

صفحهٔ (۶ تا ۷)

وقت پیشنهادی: ۲۰ دقیقه

هدف‌گذاری قبل از شروع هر درس در دفترچهٔ سؤال

لطفاً قبل از شروع پاسخ‌گویی به سؤال‌های درس **زبان انگلیسی (۲)**، هدف‌گذاری چند از ۱۰ خود را بنویسید:

از هر ۱۰ سؤال به چند سؤال می‌توانید پاسخ صحیح بدهید؟

عملکرد شما در آزمون قبل چند از ۱۰ بوده است؟

هدف‌گذاری شما برای آزمون امروز چیست؟

چند از ۱۰ آزمون قبل	هدف‌گذاری چند از ۱۰ برای آزمون امروز

PART A: Grammar and Vocabulary

Directions: Choose the word or phrase (1), (2), (3), or (4) that best completes each sentence. Then mark the answer on your answer sheet.

51- Since they ... her that she might have to leave, she ... much harder to prove herself.

1) have told - has worked
2) told - has worked
3) have told - worked
4) told - have worked

52- I think she will easily pass the test. She has studied ... about 6 months to prepare for it.

1) since
2) ever
3) yet
4) for

53- Children are in bed. If you don't stop shouting, you will ... .

1) turn them round
2) call them back
3) wake them up
4) give them up

54- Because his family traveled from place to place, he ... more than ten schools as a child.

1) influenced
2) attended
3) played
4) paired

55- He ... teaching in the school because the children were really rude.

1) disliked
2) changed
3) produced
4) learned

56- One of the greatest ... of happiness is balancing your wishes and loving what you already have.

1) cases
2) situations
3) secrets
4) events

57- Do you think it is a good idea for governments to spend trillions of dollars on ... to Mars?

1) ways
2) inventions
3) experiences
4) missions

58- Our boss believes that heavy workload and long hours of work are the two main reasons employees decide to ... .

1) quit
2) decrease
3) surf
4) pray

59- To be honest, it gives me great pleasure to accept your kind ... .

1) conversation
2) condition
3) invitation
4) creation

60- Because both her parents worked full time, she was left in the ... of a babysitter for over 2 years.

1) lifestyle
2) goal
3) health
4) care

forum.konkur.in

www.konkur.in

61- A large number of local people have ... the campaign to end hunting in the area.

1) retired 2) joined 3) slept 4) spent

PART B: Cloze Test

Directions: Read the following passage and decide which choice (1), (2), (3), or (4) best fits each space. Then mark the correct choice on your answer sheet.

Graffiti refers to writing and drawing on public spaces, usually without permission. It is a/an ...(62)... of visual communication that involves stylistic symbols or phrases. Graffiti can be ...(63)... as antisocial behaviour, but it also can be seen as a kind of art.

During the 20th century, graffiti in the United States and Europe was closely connected with gangs, who used it for different purposes such as ...(64)... dead gang members. Graffiti became important in New York City in 1970s and 80s. Large detailed colourful graffiti on building walls and subway cars was a known city landscape. The art world's attraction to artists who ...(65)... outside traditional galleries, created an interest in this new way of self-expression.

In most countries, graffiti is seen as a damage to public property. Governments are spending a lot of money to clean up the cities from graffiti, and some ...(66)... programs or "free walls". This will provide legal opportunities for young people in cities to express their artistic creativity.

62- 1) blank 2) image 3) emotion 4) form

63- 1) climbed 2) understood 3) saved 4) filled

64- 1) using 2) remembering 3) taking part in 4) changing

65- 1) finished 2) visited 3) cured 4) functioned

66- 1) have introduced 2) has introduced 3) have introduce 4) has introduce

PART C: Reading Comprehension

Directions: Read the following passage and answer the questions by choosing the best choice (1), (2), (3), or (4). Then mark the correct choice on your answer sheet.

Zeus is probably the most well-known ancient Greek god. The ancient Greeks believed Zeus was the god of the sky. He was very powerful. He controlled lightning and thunder. If he was angry at someone, he could throw lightning at them. He could also change the weather from a stormy day to a pleasant one.

Zeus lived on top of Mount Olympus. This is a real mountain. It is very tall at almost 3,000 meters. Eleven other Greek gods also lived there with him. Zeus ruled over all of the gods who lived there. He was also the king of all men. The Greeks believed that he was a kind and fair ruler. However, he would soon punish anyone who displeased him.

Zeus was married to Hera. They had three children together. Their first child, Ares, was the god of war and the second, Hebe, was the goddess of beauty. Their third child, Eileithyia, was the goddess of childbirth. Zeus also had another child called Athena, and she was the goddess of intelligence. She was his favorite child. He had many other children too.

67- According to the passage, it is TRUE that ... .

1) Mars was the god of war
2) Athena was Zeus' favorite child
3) Zeus was always worried about the ancient Greeks
4) Hebe was the goddess of intelligence

68- The underlined word "punish" in paragraph 2 is closest in meaning to ... .

1) harm 2) warn 3) protect 4) involve

69- The underlined word "Their" in paragraph 3 refers to .... .

1) Hebe and Ares 2) Mars and Athena
3) Hera and Zeus 4) Eileithyia and Zeus

70- It can be logically inferred from the passage that ... .

1) Zeus had no more than five children
2) Zeus was not popular among the ancient Greeks
3) One of Zeus' sons later changed his name to Mars
4) Twelve Greek gods lived on top of Mount Olympus

forum.konkur.in

www.konkur.in

هدف‌گذاری قبل از شروع هر درس در دفترچهٔ سؤال

لطفاً قبل از شروع پاسخ‌گویی به سؤال‌های درس **ریاضی و آمار (۲)**، هدف‌گذاری چند از ۱۰ خود را بنویسید:
از هر ۱۰ سؤال به چند سؤال می‌توانید پاسخ صحیح بدهید؟
عملکرد شما در آزمون قبل چند از ۱۰ بوده است؟
هدف‌گذاری شما برای آزمون امروز چیست؟

چند از ۱۰ آزمون قبل	هدف‌گذاری چند از ۱۰ برای آزمون امروز

ریاضی و آمار [۲]

تابع

(توابع پلکانی و قدرمطلق تا ابتدای تابع قدرمطلق)

صفحهٔ ۳۴ تا ۳۹

وقت پیشنهادی: ۱۵ دقیقه

۷۱- کدام تابع، پلکانی نیست؟ ([ ]، نماد جزء صحیح است.)

۱) $y=\begin{cases}۴ & , \quad x\geq ۳\\ -۴ & , \quad x<۳\end{cases}$

۲) $y=[x]+۲$

۳) $y=\begin{cases}۲x-۱ & , \quad x\geq ۰\\ ۲x+۱ & , \quad x<۰\end{cases}$

۴) $y=\text{sign}(x)$

۷۲-

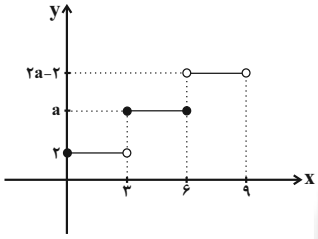

اگر نمودار تابع پلکانی f به صورت زیر و $f(\sqrt{۱۰})\times f(۷)=۱۰f(\sqrt{۵})+۴f(۵)$ باشد، حاصل $f(۸)-f(۶)$ کدام است؟

۱) ۴

۲) ۳

۳) ۲

۴) ۱

۷۳- محدودهٔ تغییرات x کدام باشد تا $[۳x]=۴$ شود؟ ([ ]، نماد جزء صحیح است.)

۱) $۴\leq x<۵$

۲) $۲\leq x<۳$

۳) $\frac{۴}{۳}\leq x<\frac{۵}{۳}$

۴) $\frac{۲}{۳}\leq x<\frac{۷}{۳}$

۷۴- اگر $f(x)=\text{sign}(x)$ باشد، حاصل عبارت $A=\frac{f(\pi)+f(-\sqrt{۳})+f(۱۰۱)}{۲f(-۱)+f(\sqrt{۲})+f(-۴۲)}$ کدام است؟

۱) -۱

۲) $-\frac{۱}{۲}$

۳) $-\frac{۱}{۳}$

۴) $\frac{۱}{۲}$

۷۵- اگر $f(x)=\begin{cases}(k+۸)x-۳ & , \quad x\geq ۴\\ (m-۱)x^{۲}+۱ & , \quad x<۴\end{cases}$، تابعی پلکانی باشد، حاصل $f(mk)$ کدام است؟

۱) ۱

۲) -۳

۳) ۴

۴) -۸

محل انجام محاسبات

Konkur.in

forum.konkur.in

www.konkur.in

۷۶- نمودار تابع $f(x)=[x]$ و خط $y=۱/۵$ در محدودهٔ $-۱۰\le x\le ۱۰$ چند نقطهٔ برخورد دارند؟ ([ ]، نماد جزء صحیح است.)

۱) صفر ۲) یک ۳) دو ۴) بی‌شمار

۷۷-

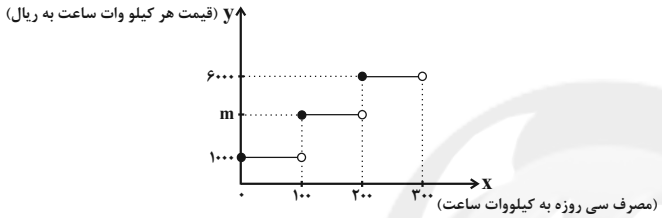

هزینهٔ برق مصرفی ساختمان‌های مسکونی در یک شهر مطابق نمودار زیر محاسبه می‌شود. اگر یک واحد مسکونی در ماه (سی‌روز) با مصرف ۱۱۰ کیلووات ساعت برق مبلغ ۱۳۰,۰۰۰ ریال پرداخته باشد، مقدار m کدام است؟

۱) ۲۰۰۰

۲) ۲۵۰۰

۳) ۳۰۰۰

۴) ۴۰۰۰

۷۸- اگر $f(x)=[-x]$، $g(x)=[۳x]$ و $h(x)=-۲[x]$ باشد، کدام گزینه نادرست است؟ ([ ]، نماد جزء صحیح است.)

۱) $f(-۱/۵)=g(۰/۶)=h(-۰/۶)-۱$

۲) $f(-۰/۶)+g(-۰/۶)+h(۰/۶)=-۲$

۳) $f(۱/۵)+g(۱/۵)=h(۱/۵)$

۴) $g(-۱/۵)=f(۰/۶)-h(-۱/۵)$

۷۹- اگر $sign(x^۲+۲x-۳)=۰$ و $[۱-\frac{x}{۲}]=۲$ باشد، حاصل $[x+۲]$ کدام است؟ ([ ]، نماد جزء صحیح است.)

۱) -۳ ۲) -۲ ۳) -۱ ۴) ۱

۸۰- اگر $sign(۲x+۱)+۲sign(۸-۲x)=۳$ باشد، x چند مقدار صحیح می‌تواند داشته باشد؟

۱) ۶ ۲) ۴ ۳) ۲ ۴) هیچ مقدار

forum.konkur.in

www.konkur.in

هدف‌گذاری قبل از شروع هر درس در دفترچهٔ سؤال

لطفاً قبل از شروع پاسخ‌گویی به سؤال‌های درس **علوم و فنون ادبی (۲)**، هدف‌گذاری چند از ۱۰ خود را بنویسید:
از هر ۱۰ سؤال به چند سؤال می‌توانید پاسخ صحیح بدهید؟
عملکرد شما در آزمون قبل چند از ۱۰ بوده است؟
هدف‌گذاری شما برای آزمون امروز چیست؟

چند از ۱۰ آزمون قبل	هدف‌گذاری چند از ۱۰ برای آزمون امروز

علوم و فنون ادبی [۲]
تاریخ‌ادبیات فارسی در قرن‌های دهم و یازدهم، پایه‌های آوایی همسان (۲)
صفحهٔ ۵۸ تا ۷۰
وقت پیشنهادی: ۲۰ دقیقه

۸۱- دربارهٔ تاریخ ادبیات قرن دهم، چند اشتباه در متن زیر وجود دارد؟

«در این قرن حکومت در دست جانشینان محمود غزنوی بود. اوضاع اجتماعی و سیاسی ایران در این دوره به‌طورکلی و وضع ادبیات نیز، به تبع آن آشفته شده بود. شاعران این دوره تشخیص داده بودند که سبک هندی از واقعیت دور شده و کاملاً جنبهٔ ذهنی و تخیّلی یافته است. شاعران برای این کار نیازمند پرداختن به مسائل اجتماعی و انتقادهای سیاسی بودند و قالب قصیده با توجّه به نقش و سابقهٔ کاربردش، اجازهٔ جولان بیشتر در این میدان را نمی‌داد.»

۱) سه ۲) چهار ۳) دو ۴) یک

۸۲- جاهای خالی عبارات زیر به‌ترتیب با واژگان کدام گزینه، دربارهٔ تاریخ ادبیات قرن دهم، پر می‌شوند؟

الف) بهزاد در دورهٔ ... و رضا عباسی در دورهٔ ... از مفاخر هنرند.

ب) در این دوره، به‌جز اصفهان، مناطق دیگر ایران هم رشد و توسعه و شور و جنبشی یافت؛ مثلاً خراسان، آذربایجان و ... به کانون‌های مهمی برای شاعران، هنرمندان و دانشمندان تبدیل شد.

پ) از جریان‌های شعری قرن دهم، یکی شعر لطیف و فصیحی بود که به طور طبیعی و به شیوهٔ کسانی مثل حافظ و ... در جریان بود.

۱) شاه عباس ـ شاه اسماعیل ـ نواحی مرکزی ایران ـ مولوی
۲) شاه اسماعیل ـ شاه عباس ـ نواحی مرکزی ایران ـ سعدی
۳) شاه عباس ـ شاه اسماعیل ـ نواحی شرقی ایران ـ سعدی
۴) شاه اسماعیل ـ شاه عباس ـ نواحی شرقی ایران ـ مولوی

۸۳- کدام‌یک از عوامل زیر در قرن یازدهم باعث شد تا طبقات و گروه‌های بیشتری مدعی شعر و شاعری شوند؟

۱) وابسته نبودن شعر به دربار ـ از بین رفتن طبقهٔ مدیحه‌سرایان
۲) بها ندادن به شعر ستایشی ـ نزدیکی حکومت با رؤسای مذاهب
۳) نبود رفاه اقتصادی ـ به‌وجود آمدن مراکز تجمعی مثل قهوه‌خانه‌ها
۴) آشنایی ایرانیان با اروپا ـ رواج بازار قصیده

۸۴- ویژگی اصلی شعر کدام شاعر در داخل کمانک به‌درستی ذکر نشده است؟

۱) بابافغانی شیرازی (دقت، ظرافت و رقّت معانی)
۲) وحشی بافقی (واقع‌گرایی)
۳) بیدل دهلوی (حدّ واسط شعر سبک عراقی و سبک هندی)
۴) محتشم کاشانی (سرودن اشعار مذهبی)

۸۵- کلید واژه‌های زیر به‌ترتیب مختص کدام‌یک از شاعران ادب فارسی است؟

«ابداع معانی و خیال‌های رنگین / به‌کار بردن مضمون‌های بدیع و دور از ذهن / استعاره‌های رنگین و سرشار از ابهام / سرودن تک‌بیت‌های ضرب‌المثل‌شده»

۱) کلیم کاشانی ـ کلیم کاشانی ـ بیدل دهلوی ـ بیدل دهلوی
۲) بیدل دهلوی ـ بیدل دهلوی ـ کلیم کاشانی ـ صائب تبریزی
۳) کلیم کاشانی ـ بیدل دهلوی ـ بیدل دهلوی ـ صائب تبریزی
۴) بیدل دهلوی ـ کلیم کاشانی ـ کلیم کاشانی ـ بیدل دهلوی

پیام مشاوره‌ای: شاعران بزرگ هر یک ویژگی شعری خاص خود را دارند. این ویژگی‌ها را با یک کد، به خاطر بسپارید. این روش هم در سؤالات تاریخ ادبیات و هم در سؤالات سبک‌شناسی به شما کمک می‌کند.

forum.konkur.in

www.konkur.in

۸۶- وزن کدام دو بیت دقیقاً یک‌سان است؟

الف) بداندیش نادان که مطرود باد / ندانم چه می‌خواهد از طرد من

ب) چه کارَت به سیمرغ و پروازگاهش / تو را گر پری باشد ای مور نادان

پ) ز من باور کند زاهد زهی عقل / که کردم توبه وز میخانه رفتم

ت) وجودم به تنگ آمد از جور تنگی / شدم در سفر روزگاری درنگی

۱) الف ـ پ ۲) پ ـ ب ۳) ب ـ ت ۴) الف ـ ت

۸۷- نشانه‌های هجایی کدام گزینه نادرست آمده است؟

۱) گفت مرا خواجه فرج صبر رهاند ز حرج / هیچ مگو کز فرج است این‌که گرفتار شدم **(–U – / – UU – / – UU – / – UU–)**

۲) انگبین‌رویان نترسند از مگس / نوش می‌گیرند و نشتر می‌زنند **(–U – / – – U – / – – U–)**

۳) چون در کنار آرم تو را از دست نگذارم تو را / چون جان و دل دارم تو را این آرزویم نیست بس **(–U – – / –U – – / –U – – / –U – –)**

۴) مرا گوید به عشق اندر چرا چندین همی‌نالی / نگار من چو بیند چشم گوهربار من هر شب **(– – –U / – – –U / – – –U / – – –U)**

۸۸- وزن همهٔ بیت‌های زیر، به‌جز بیت گزینهٔ ... از تکرار چهار «مستفعلن» شکل گرفته است.

۱) مجنون صاحب درد را لیلی عیادت می‌کند / فرهاد شورانگیز را شیرین به مهمان می‌رسد

۲) گفتم چو طاووسی مگر عضوی ز عضوی خوب‌تر / می‌بینمت چون نیشکر شیرینی از سر تا قدم

۳) نور چو فوّاره زند بوسه بر این باره زند / رشک سلیمان نگر و غیرت جمشید مرا

۴) چندان بنالم ناله‌ها، چندان برآرم رنگ‌ها / تا برکنم از آینه، هر منکری من زنگ‌ها

۸۹- وزن کدام مصراع در برابر آن کاملاً درست آمده است؟

۱) خوان زیبایی به نعمت‌های ناز آراست، حُسن (فاعلاتن فاعلاتن فاعلاتن فاعلاتن)

۲) فرامش تو را مهتران چون کنند (فعولن فعولن فعولن فعل)

۳) دریغ این چشم بیدارم که خوابی هم نمی‌ارزد (مفاعیلن مفاعیلن مفاعیلن فعولن)

۴) ای که جمالت ز بهشت آیتی‌ست (مفتعلن مفتعلن مفتعلن)

۹۰- با توجه به شعر زیر کدام گزینه نادرست است؟

«پیری رسید و موسم طبع جوان گذشت / ضعف تن از تحمّل رطل گران گذشت

وضع زمانه قابل دیدن دوبار نیست / رو پس نکرد هر که ازین خاکدان گذشت

از دستبرد حُسن تو بر لشکر بهار / یک نیزه خون گل ز سر ارغوان گذشت

طبعی به هم رسان که بسازی به عالمی / یا همّتی که از سر عالم توان گذشت»

۱) به کار بردن مضمون ابداعی ۲) استفاده از شبکهٔ معنایی واژگان

۳) «خاکدان» استعاره از دنیاست. ۴) استفاده از آرایهٔ تشخیص در بیت دوم و سوم

forum.konkur.in

www.konkur.in

سؤالات آشنا

پاسخ دادن به این سؤالات اجباری است و در تراز کل شما تأثیر دارد.

۹۱- در عصر صفویّه علاوه بر شعر و شاعری چه هنرها و کارهای دیگری مورد توجّه قرار گرفت؟

۱) منبّت‌کاری، تذهیب، کشاورزی، دامداری، داستان‌نویسی، تاریخ، نویسندگی

۲) خطّاطی، نقاشی، نویسندگی، تاریخ‌نگاری، تذهیب، گل‌کاری، دوزندگی

۳) معماری، قالی‌بافی، سفالگری، شیشه‌سازی، نقّاشی، تذهیب، خوش‌نویسی

۴) سفالگری، خطّاطی، دوزندگی، شیشه‌سازی، کاشی‌کاری، داستان‌نویسی، تاریخ‌نگاری

۹۲- شاعران عصر صفوی در شعر به چه موضوعاتی گرایش بیش‌تر نشان می‌دادند؟

۱) شعر ستایشی و مدحی، تبدیل موضوعات کهن به جدید، اجتناب از صراحت بیان

۲) توصیف امور طبیعی، تبدیل موضوعات کهن به مضامین تازه، همراه کردن سروده‌ها با مضامین پند و اندرز

۳) گرایش به شعر عاشقانه زمینی، پرهیز از عارفانه‌سرایی، پند و اندرز در مضامین جدید، واقع‌گویی و حقیقت‌یابی

۴) اشعار ستایشی، اندرزی، عاشقانه‌سرایی، واقع‌گرایی، پرهیز از تقلید و نظیره‌گویی و روی آوردن به مضامین جدید

۹۳- کدام بیت در وزن «مفتعلن مفتعلن فاعلن» سروده شده است؟

۱) توان گفتن به مه مانی ولی ماه / نپندارم چنین شیرین‌دهان هست

۲) بسط کن بر همه‌کس خوان کرم / بذل کن بر همه همیان درم

۳) چون شبروان پوید همی در تیره‌شب / تا کس مباد از رفتنش گردد خبر

۴) بار مذلّت بتوانم کشید / عهد محبّت نتوانم شکست

۹۴- وزن کدام بیت با سایر ابیات متفاوت است؟

۱) گل ز بلبل روی می‌پوشد هنوز / ای صبا برخیز و بردار این حجاب

۲) حاصل عمرم سه سخن بیش نیست / خام بدم پخته شدم سوختم

۳) وقت ضرورت چو نماند گریز / دست بگیرد سر شمشیر تیز

۴) هر که در او جوهر دانایی است / بر همه کاریش توانایی است

۹۵- نشانه‌های هجایی بیت «ای همه هستی ز تو پیدا شده / خاک ضعیف از تو توانا شده» در کدام گزینه به‌درستی آمده است؟

۱) **−U − −U − −UU − −**

۲) **−UU − −UU − −UU**

۳) **−U − −UU − −UU −**

۴) **−U − −U − U − UU −**

forum.konkur.in

www.konkur.in

۹۶- وزن کدام مصراع در مقابل آن نادرست آمده است؟

۱) ره این است، روی از طریقت متاب: فعولن فعولن فعولن فعولن

۲) همه اسمند و تو جسمی همه جسمند و تو روحی: فعلاتن فعلاتن فعلاتن فعلاتن

۳) پروا مکن بشتاب همّت چاره‌ساز است: مستفعلن مستفعلن مستفعلن فع

۴) سر نتوانم که برآرم چو چنگ: مفتعلن مفتعلن فاعلن

۹۷- نشانه‌های هجایی کدام مصراع در مقابل آن درست آمده است؟

۱) که شنیدی که در این بزم دمی خوش بنشست **(– – UU – –UU – –UU – –UU)**

۲) عَلَم شد حافظ اندر نظم اشعار **(– – U – – – U – – – U)**

۳) یک نیمه نرگس باز کرد از خواب جنبانید سر **(– – –U – – – U – – – U – –)**

۴) لطف خدا بیشتر از جرم ماست **(–UU – –UU – –UU–)**

۹۸- با توجه به وزن مصراع‌های زیر، به‌ترتیب پایه‌های آوایی کدام گزینه، برای جاهای خالی مناسب است؟

الف) به لشکرگاه دارم روی و بر سلطان ...

ب) ... کافتابی در نهان آورده‌ام

پ) ... تر است این پریشان ما

ت) رنگ خمار تو مگر این دو قدح ...

۱) شوم غلام ـ عاشقان را ـ عزیز ـ شکسته‌اند
۲) کنم قربان ـ آسمانی ـ قدیمی ـ را ببرد
۳) جمشیدم ـ مستانه‌ای ـ آرام ـ درشکند
۴) جهان رانم ـ نسیمی ـ آسمانی ـ مست کند

۹۹- ابیات همهٔ گزینه‌ها به‌جز بیت گزینهٔ ... از نظر مضمون ویژگی‌های شعر شاعران قرن یازدهم (سبک هندی) را دارند.

۱) نه زنگم کز گران‌جانی به خاطرها گران باشم / سبک چون عکس از آیینهٔ ادراک برخیزم

۲) به سبک‌دستی سیلاب فنا ممکن نیست / کز سر راه تو چون سنگ نشان برخیزم

۳) خیز و بالا بنما ای بت شیرین‌حرکات / کز سر جان و جهان دست‌فشان برخیزم

۴) مغز را پوست حجاب است ز آمیزش قند/ کی بود که ز سر هر دو جهان برخیزم

۱۰۰- کدام بیت سرودهٔ یکی از شاعران سبک هندی است؟

۱) گفتم به نیرنگ و فسون پنهان کنم ریش درون / پنهان نمی‌ماند که خون بر آستانم می‌رود

۲) روی جانان طلبی آینه را قابل ساز / ورنه هرگز گل و نسرین ندمد ز آهن و روی

۳) پیشانی عفو تو را پرچین نسازد جرم ما / آیینه کی برهم خورد از زشتی تمثال‌ها

۴) بدان کوش تا زود دانا شوی / چو دانا شوی زود والا شوی

forum.konkur.in

www.konkur.in

هدف‌گذاری قبل از شروع هر درس در دفترچهٔ سؤال

لطفاً قبل از شروع پاسخ‌گویی به سؤال‌های درس **تاریخ (۲)**، هدف‌گذاری چند از ۱۰ خود را بنویسید:
از هر ۱۰ سؤال به چند سؤال می‌توانید پاسخ صحیح بدهید؟
عملکرد شما در آزمون قبل چند از ۱۰ بوده است؟
هدف‌گذاری شما برای آزمون امروز چیست؟

چند از ۱۰ آزمون قبل	هدف‌گذاری چند از ۱۰ برای آزمون امروز

تاریخ [۲]
ایران از ورود اسلام تا پایان صفویه
(ظهور و گسترش تمدن ایرانی ـ اسلامی، ایران در دوران غزنوی، سلجوقی و خوارزمشاهی)
صفحهٔ ۸۹ تا ۱۱۳
وقت پیشنهادی: ۱۰ دقیقه

۱۰۱- فعالیت‌ها و مبارزات سیاسی، اجتماعی و فرهنگی ایرانیان در دو قرن نخست هجری، زمینه را برای چه رویدادی به‌وجود آورد و کدام خلیفهٔ عباسی، حکومت خراسان را به طاهر سپرد؟

۱) شکل‌گیری سلسله‌های ایرانی و تغییر اوضاع سیاسی ایران در سده‌های سوم و چهارم هجری ـ هارون
۲) شکل‌گیری نهضت‌هایی در گوشه و کنار ایران در سده‌های سوم و چهارم هجری ـ مأمون
۳) شکل‌گیری سلسله‌های ایرانی و تغییر اوضاع سیاسی ایران در سده‌های سوم و چهارم هجری ـ مأمون
۴) شکل‌گیری نهضت‌هایی در گوشه و کنار ایران در سده‌های سوم و چهارم هجری ـ هارون

۱۰۲- صحیح یا غلط بودن عبارت‌های زیر به‌ترتیب در کدام گزینه بیان شده است؟

الف) امیران شیعه مذهب سلسلهٔ علویان طبرستان، از سادات علوی به‌شمار می‌رفتند و در این دوران مراسم عزاداری امام حسین (ع) در عاشورا و جشن عید غدیر خم با شکوه و عظمت برگزار می‌شد.

ب) سلسله‌های ایرانی به‌ویژه سامانیان و آل‌بویه، سهم بسزایی در رونق و شکوفایی علمی و فرهنگی عصر خود داشتند.

ج) دائرةالمعارف پزشکی ابن‌سینا با عنوان شفا، نه فقط در ایران و جهان اسلام، که در اروپا نیز تا چندین قرن به‌عنوان یک منبع و مرجع معتبر پزشکی باقی ماند.

۱) ص ـ غ ـ ص ۲) غ ـ غ ـ ص ۳) ص ـ غ ـ غ ۴) غ ـ ص ـ غ

۱۰۳- کدام گزینه با توجه به متن زیر دربارهٔ رابطهٔ «یعقوب لیث صفاری» با خلافت عباسی صحیح است؟

«یعقوب بسیار گفتی که دولت عباسیان بر غدر و مکر بنا کرده اند؛ نبینی که با بوسلمه، آل برامکه و فضل‌بن سهل چه کردند؟ کسی مبادا که بر ایشان اعتماد کند.»

۱) حفظ حرمت و شأن خلیفه و وانمود کردن به تبعیت از آنان ۲) بی اعتمادی نسبت به خلافت عباسی
۳) اظهار اطاعت ظاهری نسبت به خلفای عباسی ۴) خصومت دائمی نسبت به عباسیان

۱۰۴- کدام‌یک از عبارت‌های زیر، مربوط به سلسلهٔ آل‌بویه نمی‌باشد؟

۱) در دورهٔ آل‌بویه، حرم امامان شیعه در عراق مرمت و بازسازی شد و سنت زیارت رو به گسترش نهاد.
۲) امیران شیعه مذهب آل‌بویه خود مدعی خلافت بودند و عباسیان را غاصب خلافت می‌شمردند.
۳) روابط آل‌بویه با خلافت عباسی با روابط سایر سلسله‌های ایرانی با عباسیان متفاوت بود.
۴) امیران آل‌بویه حرمت و شأن خلافت عباسیان را نگه می‌داشتند و چنین وانمود می‌کردند که تابع خلیفه هستند.

۱۰۵- در فاصلهٔ سده‌های سوم تا پنجم هجری، چه حکومت‌هایی فعالیت‌های اقتصادی پررونقی داشتند؟

۱) طاهریان، علویان طبرستان و ساسانیان ۲) ساسانیان، سامانیان و علویان طبرستان
۳) طاهریان، سامانیان و آل‌بویه ۴) صفاریان، آل‌بویه و ساسانیان

forum.konkur.in

www.konkur.in

۱۰۶- چه کسی در دربار سامانیان به مقام سپهسالاری رسید و محمود غزنوی، بسیاری از اقدامات سیاسی ـ مذهبی خود را در چه پوششی انجام داد؟

۱) الپتگین ـ دستیابی به ثروت سایر نواحی
۲) سبکتگین ـ جهاد در راه خدا و مبارزه با مخالفان خلافت عباسی
۳) سبکتگین ـ دستیابی به ثروت سایر نواحی
۴) الپتگین ـ جهاد در راه خدا و مبارزه با مخالفان خلافت عباسی

۱۰۷- هر یک از عبارت‌های زیر، به‌ترتیب مربوط به کدام فرمانروای سلجوقیان است؟

الف) پس از تصرف نیشابور، این شهر را به عنوان مرکز حکومت خود برگزید.

ب) وسیع‌ترین قلمرو یک حکومت در ایران دوران اسلامی، مربوط به این فرمانروا بود.

پ) در زمان وی، سلسلهٔ سلجوقی به اوج قدرت خود رسید و بیشتر خاندان‌ها و حکومت‌های محلی از بین رفتند یا به اطاعت سلطان سلجوقی گردن نهادند.

۱) ملکشاه ـ اتسز ـ مسعود
۲) طغرل ـ آلب‌ارسلان ـ ملکشاه
۳) طغرل ـ تکش ـ اتسز
۴) آلب‌ارسلان ـ ملکشاه ـ محمود

۱۰۸- پاسخ پرسش‌های زیر به‌ترتیب در کدام گزینه آمده است؟

الف) امیران کدام سلسله‌های ایرانی از خلفای بنی‌عباس اظهار اطاعت ظاهری می‌کردند؟

ب) روابط کدام سلسلهٔ ایرانی با خلافت عباسیان همواره خصومت‌آمیز بود؟

ج) روابط کدام سلسلهٔ ایرانی با خلافت عباسی فراز و نشیب زیادی داشت؟

۱) علویان طبرستان ـ آل‌بویه ـ زیاریان
۲) طاهریان و سامانیان ـ علویان طبرستان ـ زیاریان
۳) علویان طبرستان ـ زیاریان ـ آل‌بویه
۴) آل‌بویه ـ زیاریان ـ علویان طبرستان

۱۰۹- کدام گزینه به‌ترتیب پاسخ صحیح سؤال‌های زیر است؟

الف) نبرد ملازگرد در زمان کدام حاکم سلجوقی رخ داد؟

ب) در نتیجهٔ حملات قراختائیان و غزها کدام ناحیه از دست سلجوقیان خارج شد؟

ج) در دورهٔ سلجوقی به «شهر بیرونی» چه می‌گفتند؟

د) زمین‌های «اقطاع» در دورهٔ کدام حکومت رایج بود؟

۱) الف) آلب‌ارسلان ب) ماوراءالنهر ج) ربض د) آل‌بویه
۲) الف) طغرل ب) خراسان ج) ارگ د) سلجوقیان
۳) الف) ملکشاه ب) ماوراءالنهر ج) ربض د) غزنویان
۴) الف) آلب‌ارسلان ب) خراسان ج) کهندژ د) خوارزمشاهیان

۱۱۰- مهم‌ترین مخالفان خلافت عباسی و دو حکومت غزنوی و سلجوقی چه کسانی بودند و چه عواملی باعث رشد تجارت در دورهٔ سلجوقی شد؟

۱) پیروان ادیان مسیحی ـ برقراری نظم و امنیت و وجود نظام دیوانی کارآمد
۲) پیروان مذهب اسماعیلیه ـ رونق شهر و شهرنشینی
۳) سادات علوی ـ رونق شهر و شهرنشینی
۴) پیروان مذهب اسماعیلیه ـ برقراری نظم و امنیت و وجود نظام دیوانی کارآمد

forum.konkur.in

www.konkur.in

جغرافیا [۲]

نواحی انسانی

(نواحی اقتصادی «کشاورزی و صنعتی»، نواحی اقتصادی «تجارت و اقتصاد جهانی» تا ابتدای نابرابری اقتصادی، نابرابری فضایی)

صفحهٔ ۸۳ تا ۱۰۴

وقت پیشنهادی: ۱۰ دقیقه

هدف‌گذاری قبل از شروع هر درس در دفترچهٔ سؤال

لطفاً قبل از شروع پاسخ‌گویی به سؤال‌های درس **جغرافیا (۲)**، هدف‌گذاری چند از ۱۰ خود را بنویسید:
از هر ۱۰ سؤال به چند سؤال می‌توانید پاسخ صحیح بدهید؟
عملکرد شما در آزمون قبل چند از ۱۰ بوده است؟
هدف‌گذاری شما برای آزمون امروز چیست؟

چند از ۱۰ آزمون قبل	هدف‌گذاری چند از ۱۰ برای آزمون امروز

۱۱۱- کدام گزینه به‌ترتیب پاسخ صحیح سؤال‌های زیر می‌باشد؟

الف) کدام کشور ۴۰ درصد ذرت جهان را تولید می‌کند؟

ب) در کدام‌یک از انواع کشت معمولاً از بقایای برداشت غلات برای خوراک دام استفاده می‌شود؟

ج) با انقلاب سبز کدام کشورها توانستند در زمینهٔ تولید برنج به خودکفایی برسند؟

۱) الف) برزیل ب) کشت معیشتی ج) برمه و پاکستان
۲) الف) آمریکا ب) کشت و صنعت ج) بنگلادش و هند
۳) الف) آمریکا ب) کشت و صنعت ج) فیلیپین و پاکستان
۴) الف) روسیه ب) کشت تجاری ج) کامبوج و فیلیپین

۱۱۲- برای طبقه‌بندی نواحی کشاورزی در جهان از چه معیارهایی استفاده می‌شود و در کدام نوع کشاورزی تولید و سود اقتصادی کم است؟

۱) اندازه و وسعت زمین، میزان سرمایه ـ معیشتی
۲) کمیت و کیفیت محصولات، سود حاصل از آن ـ معیشتی
۳) مالکیت زمین، کاربرد ماشین‌آلات و فناوری ـ تجاری
۴) نیروی انسانی، تجاری یا صنعتی بودن ـ تجاری

۱۱۳- به‌ترتیب هر یک از اشتغالات زیر در کدام گروه از طبقه‌بندی‌های «فعالیت‌های اقتصادی» قرار می‌گیرند؟

ـ صنعت

ـ بانکداری

ـ جنگل‌داری

ـ استخراج معدن

ـ حمل و نقل

۱) اول ـ اول ـ دوم ـ دوم ـ سوم
۲) دوم ـ سوم ـ اول ـ اول ـ سوم
۳) دوم ـ سوم ـ دوم ـ اول ـ چهارم
۴) چهارم ـ اول ـ اول ـ سوم ـ سوم

۱۱۴- علت ورود آمریکا و کشورهای صنعتی به مرحلهٔ صدور سرمایه علاوه بر صدور کالا چه بود؟

۱) بهره‌برداری از منابع سرزمین‌های دیگر و جلوگیری از گسترش کمونیسم
۲) خسارت‌های زیاد ناشی از جنگ‌های جهانی اول و دوم
۳) وارد کردن فشارهای سیاسی به حکومت‌ها برای اعمال نفوذ و ورود به کشورها
۴) ایجاد کارخانه‌های مونتاژ در سایر کشورها به منظور رشد اقتصادی و صنعتی آنها

۱۱۵- کدام عبارت بیانگر «اقتصاد جهانی» است؟

۱) خرید و فروش کالاها و خدماتی است که نیازها یا خواسته‌های مار را برآورده می‌کنند.
۲) تجارت بین‌المللی کالاها و خدمات است که بر مبنای ارزش پول هر کشور صورت می‌گیرد.
۳) خرید و فروش کالاها و خدماتی است که مازاد بر نیاز ما در سطح بین‌المللی است.
۴) تجارت بین‌المللی کالاها و خدمات است که بر مبنای ارزش یک پول معین صورت می‌گیرد.

forum.konkur.in

www.konkur.in

۱۱۶- چه رویدادی باعث ایجاد مستعمرات در سطح جهان شد و کشور هلند کدام سرزمین را در سیطرهٔ خود گرفته بود؟

۱) ورود به عصر اکتشافات جغرافیایی و پیشرفت در دریانوردی ـ کنگو

۲) وقوع انقلاب صنعتی در انگلستان ـ اندونزی

۳) وقوع انقلاب صنعتی در انگلستان ـ کنگو

۴) ورود به عصر اکتشافات جغرافیایی و پیشرفت در دریانوردی ـ اندونزی

۱۱۷- مهم‌ترین نواحی صنعتی اروپا در کدام قسمت این قاره قرار دارند و کدام کشور آسیایی در دو دههٔ اخیر به یک قدرت صنعتی جهانی تبدیل شده است و پیشرفت صنایع نو بر چه مبنایی است؟

۱) غرب ـ ژاپن ـ فناوری و اختراع
۲) شرق ـ ژاپن ـ نوآوری و رقابت
۳) غرب ـ چین ـ نوآوری و رقابت
۴) شرق ـ چین ـ فناوری و اختراع

۱۱۸- پاسخ پرسش‌های زیر در کدام گزینه به‌ترتیب آمده است؟

الف) دامداری تجاری برای تغذیهٔ دام‌ها از چه محصولاتی استفاده می‌کنند؟

ب) مزارع محصولات پلانتیشن در چه کشورهایی قرار دارند؟

پ) شرکت‌های چندملیتی عمدتاً مربوط به کدام کشورها هستند؟

۱) ذرت و جو ـ کشورهای قاره‌های امریکا و افریقا ـ امریکایی و اروپایی

۲) ذرت و جو ـ کشورهای مجاور استوا در آسیا، آفریقا و امریکای جنوبی ـ اروپایی و آسیایی

۳) بقایای محصولات کشاورزی ـ کشورهای مجاور استوا در آسیا، آفریقا و امریکای جنوبی ـ امریکایی و اروپایی

۴) بقایای محصولات کشاورزی ـ کشورهای قاره‌های امریکا و افریقا ـ اروپایی و آسیایی

۱۱۹- «های‌تک‌ها» با چه صنایعی سر و کار دارند و پارک‌های علم و فناوری در چه نواحی ایجاد می‌شوند؟

۱) صنایع فضایی و هسته‌ای ـ نزدیکی قطب‌های اقتصادی
۲) میکروالکترونیک‌ها و ریزپردازنده‌ها ـ نزدیکی قطب‌های صنعتی
۳) صنایع فضایی و هسته‌ای ـ در کارگاه‌ها و نیروگاه‌های هسته‌ای
۴) میکروالکترونیک‌ها و ریزپردازنده‌ها ـ نزدیکی قطب‌های تجاری

۱۲۰- نواحی جهان از چه نظر یکسان نیستند و مهم‌ترین نواحی صنعتی ایالات متحدهٔ امریکا بیشتر در چه نواحی گسترده شده‌اند؟

۱) صنایع کارخانه‌ای ـ شمال شرقی و از کوه‌های آپالاش تا دریاچه‌های پنج‌گانه

۲) کیفیت تولیدات کارخانه‌ای و سود حاصل از واردات کالاها ـ شمال شرق و از کوه‌های جوان تا دریاچه‌های پنج‌گانه

۳) صنایع کارخانه‌ای ـ شمال غرب و از کوه‌های آپالاش تا دریاچه‌های پنج‌گانه

۴) تعداد صنایع و سودی که از صدور کالاهای صنعتی به‌دست می‌آید ـ شمال شرق و از کوه‌های آپالاش تا دریاچه‌های پنج‌گانه

forum.konkur.in

www.konkur.in

هدف‌گذاری قبل از شروع هر درس در دفترچهٔ سؤال

لطفاً قبل از شروع پاسخ‌گویی به سؤال‌های درس **جامعه‌شناسی (۲)**، هدف‌گذاری چند از ۱۰ خود را بنویسید:
از هر ۱۰ سؤال به چند سؤال می‌توانید پاسخ صحیح بدهید؟
عملکرد شما در آزمون قبل چند از ۱۰ بوده است؟
هدف‌گذاری شما برای آزمون امروز چیست؟

چند از ۱۰ آزمون قبل	هدف‌گذاری چند از ۱۰ برای آزمون امروز

جامعه‌شناسی [۲]
چالش‌های جهانی
(جهان دوقطبی، جنگ‌ها و تقابل‌های جهانی)
صفحهٔ ۷۳ تا ۹۰
وقت پیشنهادی: ۱۵ دقیقه

۱۲۱- هر یک از عبارت‌های زیر به‌ترتیب مرتبط با نظر کدام‌یک از افراد شاخص تفکر لیبرالیسم است؟

الف) افزایش دستمزد کارگران و رفاه آنان را موجب افزایش تولید نسل آنها و پیدایش مشکلات بعدی می‌داند.

ب) اگر انسانی در فقر متولد شده باشد، بر سر سفرهٔ گستردهٔ طبیعت جایی برای او وجود ندارد، طبیعت حکم به رفتن او می‌دهد و این حکم را اجرا می‌کند.

ج) اگر استعداد و تلاش به پاداش طبیعی خود برسد و بلاهت و حماقت نیز، مجازات طبیعی خود را ببینند، پیشرفت کشور را به بهترین وجه تأمین خواهند کرد.

۱) ریکاردو ـ مالتوس ـ ریکاردو
۲) ریکاردو ـ مالتوس ـ مالتوس
۳) مالتوس ـ ریکاردو ـ ریکاردو
۴) مالتوس ـ ریکاردو ـ مالتوس

۱۲۲- از نظر مارکس حل چالش‌های جامعهٔ سرمایه‌داری، تنها از چه طریقی میسر بود و جوامع سوسیالیستی با انتقاد از لیبرالیسم اولیه، چه چیزی را شعار خود قرار دادند؟

۱) اصلاح ساختارها ـ توزیع مناسب ثروت و بازگشت آزادی معنوی به جامعه
۲) انقلاب ـ عدالت اجتماعی و توزیع مناسب ثروت
۳) انقلاب ـ توزیع مناسب ثروت و بازگشت آزادی معنوی به جامعه
۴) اصلاح ساختارها ـ عدالت اجتماعی و توزیع مناسب ثروت

۱۲۳- لیبرالیسم اولیه با تکیه بر شعار ...، راه استثمار را برای صاحبان ثروت باز کرد و عدالت را نادیده گرفت. بدین ترتیب ...، به‌عنوان نخستین چالش در کشورهای غربی، شکل گرفت.

۱) آزادی و به‌ویژه آزادی اجتماعی و فرهنگی ـ چالش نزاع بلوک شرق و غرب
۲) آزادی و به‌ویژه آزادی اجتماعی و فرهنگی ـ چالش فقر و غنا
۳) آزادی و به‌ویژه آزادی اقتصادی ـ چالش نزاع بلوک شرق و غرب
۴) آزادی و به‌ویژه آزادی اقتصادی ـ چالش فقر و غنا

۱۲۴- کدام گزینه به‌ترتیب صحیح یا غلط بودن عبارت‌های زیر را به‌درستی بیان می‌کند؟

الف) بعد از انقلاب فرانسه، طرفداران نظریه‌های لیبرالیستی، در طرف راست و منتقدان این نظریه در طرف چپ مجلس فرانسه قرار می‌گرفتند.

ب) نظریه‌پردازان لیبرال، آزادی فعالیت صاحبان سرمایه را ضامن پیشرفت جامعه می‌دانستند.

ج) لیبرالیسم قرن‌های نوزدهم و بیستم را لیبرالیسم اولیه می‌نامند.

د) اگر جهان غرب با حل کردن چالش‌های پیشین، نیازهای دنیوی و معنوی آدمیان را برطرف می‌کرد، با چالش‌های بنیادین جدید مواجه نمی‌شد.

۱) غ ـ ص ـ ص ـ غ
۲) ص ـ غ ـ ص ـ غ
۳) ص ـ ص ـ غ ـ ص
۴) ص ـ غ ـ غ ـ ص

forum.konkur.in

www.konkur.in

۱۲۵- به‌ترتیب چالش بلوک شرق و غرب از کدام نوع چالش‌ها بود و رویکرد مارکس نسبت به عالم، چه رویکردی بود؟

۱) چالش‌هایی که بین فرهنگ‌های مختلف شکل می‌گیرد. ـ اومانیستی

۲) چالش‌هایی که درون یک فرهنگ و تمدن پدید می‌آید. ـ سکولار

۳) چالش‌هایی که بین فرهنگ‌های مختلف شکل می‌گیرد. ـ سکولار

۴) چالش‌هایی که درون یک فرهنگ و تمدن پدید می‌آید. ـ اومانیستی

۱۲۶- نظریهٔ جنگ تمدن‌ها توسط چه کسی مطرح شد و در این نظریه عملیات نظامی قدرت‌های غربی در مقابله با چه مسئله‌ای توجیه شده است و در این دیدگاه آخرین مرحلهٔ درگیری‌ها در جهان معاصر بین چه کسانی خواهد بود؟

۱) اگوست کنت ـ گسترش کمونیسم ـ فرهنگ‌ها و تمدن‌های بزرگ

۲) هانتینگتون ـ مقاومت کشورهای غیرغربی ـ فرهنگ‌ها و تمدن‌های بزرگ

۳) اگوست کنت ـ مقاومت کشورهای غیرغربی ـ دولت، ملت‌ها

۴) هانتینگتون ـ گسترش کمونیسم ـ دولت، ملت‌ها

۱۲۷- همهٔ موارد زیر در مورد دیدگاه اگوست کنت درست است؛ به‌جز:

۱) جنگ در جامعهٔ جدید غربی، امری عارضی نیست، بلکه امری ذاتی و تحمیلی است.

۲) فاتحان در گذشتهٔ تاریخ، با غنایم جنگی بر ثروت خود می‌افزودند.

۳) با رشد علم تجربی و صنعت، ثروت از طریق غلبه بر طبیعت به‌دست می‌آید.

۴) بعد از انقلاب صنعتی، جنگ از زندگی بشر رخت بر می‌بندد.

۱۲۸- نظریه‌پردازان غربی، پس از ... جنگ را از ... به فرهنگ‌ها و تمدن‌هایی منتقل کرده‌اند که در دوران استعمار، ...

۱) فروپاشی بلوک شرق ـ مستعمرات ـ علیه سلطهٔ جهان غرب جنگیدند.

۲) پایان جنگ جهانی دوم ـ مستعمرات ـ تحت سلطهٔ جهان غرب قرار گرفته بودند.

۳) فروپاشی بلوک شرق ـ کشورهای غربی ـ تحت سلطهٔ جهان غرب قرار گرفته بودند.

۴) پایان جنگ جهانی دوم ـ کشورهای غربی ـ علیه سلطهٔ جهان غرب جنگیدند.

۱۲۹- کدام‌یک از گزینه‌های زیر نادرست است؟

۱) مفاهیم شمال و جنوب، عمدتاً بعد از جنگ جهانی دوم به‌کار گرفته شد.

۲) اصطلاح مرکز و پیرامون را کسانی به‌کار می‌برند که معتقدند کشورهای توسعه‌یافته، الگوی کشورهای دیگرند.

۳) منظور از جهان دوم، کشورهایی است که در کانون بلوک شرق قرار دارند.

۴) از تقابل کشورهای فقیر و غنی به تقابل جنوب و شمال یاد می‌کنند.

۱۳۰- چند مورد از عبارت‌های زیر در مورد دو جنگ جهانی بزرگ نادرست است؟

الف) از مهم‌ترین عوامل وقوع این دو جنگ، رقابت کشورهای اروپایی بر سر مناطق استعماری بود.

ب) هیچ یک از این دو جنگ، منشأ دینی نداشت ولی ظاهر مذهبی و دینی به خود گرفت.

پ) این دو جنگ، ریشه در فرهنگ غرب داشتند.

ت) بعد از جنگ جهانی دوم، در همهٔ جهان صلحی پایدار برقرار شد.

ث) تا زمان فروپاشی اتحاد جماهیر شوروی، جنگ گرم بین این دو بلوک (بلوک شرق و غرب)، به همراه جنگ سرد بین مناطق پیرامونی این دو، ادامه یافت.

۱) چهار ۲) یک ۳) دو ۴) سه

forum.konkur.in

www.konkur.in

فلسفه

ابزارهای شناخت، نگاهی به تاریخچهٔ معرفت

تا پایان دورهٔ جدید اروپا

صفحهٔ ۵۰ تا ۶۳

وقت پیشنهادی: ۱۰ دقیقه

هدف‌گذاری قبل از شروع هر درس در دفترچهٔ سؤال

لطفاً قبل از شروع پاسخ‌گویی به سؤال‌های درس **فلسفه**، هدف‌گذاری چند از ۱۰ خود را بنویسید:
از هر ۱۰ سؤال به چند سؤال می‌توانید پاسخ صحیح بدهید؟
عملکرد شما در آزمون قبل چند از ۱۰ بوده است؟
هدف‌گذاری شما برای آزمون امروز چیست؟

چند از ۱۰ آزمون قبل	هدف‌گذاری چند از ۱۰ برای آزمون امروز

۱۳۱- کدام‌یک از گزینه‌های زیر، در مورد شناخت حسی نادرست است؟

۱) بر پایهٔ آن زندگی می‌کنیم و از اشیای طبیعی بهره می‌بریم و نیازهایمان را برطرف می‌سازیم.

۲) به کمک حواس پنج‌گانه با عالم طبیعت آشنا می‌شویم.

۳) اعتبار شناخت حسی به قدری است که خطایی در آن رخ نمی‌دهد.

۴) استفاده مختلف از اشیای متفاوت با کمک عقل و شناخت حسی صورت می‌گیرد.

۱۳۲- در کدام گزینه، گزاره کاملاً صحیحی پیرامون قوه عقل بیان شده است؟

۱) با کمک حواس و تحلیل عقلانی یافته‌های حسی می‌تواند به همهٔ رموز و اسرار طبیعت دست یابد.

۲) شناخت حاصل از آن بر چند قاعدهٔ حسی مهم هم‌چون علیت استوار است.

۳) قادر است بدون استفاده از یافته‌های تجربی و صرفاً با تفکر و چینش استدلال، به حقایقی برسد.

۴) توانایی آن محدود به شناخت امور حسی و ملموس است و شناخت امور غیرطبیعی را به وحی سپرده است.

۱۳۳- کدام گزینه نادرست است؟

۱) افلاطون فقط به عقل معتقد بود و شهود قلبی را باور نداشت.

۲) ارسطو با تدوین منطق مانع رشد سفسطه در جامعه شد.

۳) افلاطون معتقد بود که شناخت عقلی بسیار مطمئن‌تر از شناخت حسی است.

۴) افلاطون جهان برتر از جهان طبیعت را عالم مثل می‌نامید.

۱۳۴- کدام گزینه، بیانگر دیدگاه پارمنیدس در باب مسئلهٔ شناخت است؟

۱) او به شناخت حسی بیشتر از شناخت عقلی اهمیت می‌داد.

۲) او علاوه بر حس به عقل هم اهمیت می‌داد.

۳) او معتقد بود که حرکت را از طریق حس درک می‌کنیم.

۴) او شناخت حسی را به دلیل خطاهایش معتبر نمی‌دانست.

۱۳۵- شهاب‌الدین سهروردی مشهور به ... نظام فلسفی خود را بر پایه ... بنا کرد و سعی کرد آن‌ها را ... کند.

۱) شیخ اشراق ـ تبیین‌های استدلالی ـ شهود معرفتی

۲) ملاصدرا ـ تبیین‌های استدلالی ـ شهود معرفتی

۳) شیخ اشراق ـ الهامات شهودی ـ تبیین استدلالی

۴) ملاصدرا ـ الهامات شهودی ـ تبیین استدلالی

پیام مشاوره‌ای: ابزارهای شناخت و تعریف آنها جزء مباحث مهم فصل هفتم می‌باشد و باید با دقت مطالعه شوند و به تفاوت‌های هر کدام دقت کنیم.

forum.konkur.in

www.konkur.in

۱۳۶- کدام فیلسوف موفق شد پیوند عملی بین معرفت وحیانی و فلسفه برقرار کند؟

۱) ملاصدرا ۲) شیخ اشراق ۳) ابن‌سینا ۴) فارابی

۱۳۷- کدام گزینه دربارهٔ دیدگاه سوفسطائیان درست نیست؟

۱) حس و عقل، طریق رسیدن به حقیقت نیست.

۲) اگر چیزی را حس کنیم، حس ما از یک واقعیت بیرونی خبر می‌دهد.

۳) ما چیزی جز احساس در اختیار نداریم.

۴) پروتاگوراس آنچه حواس افراد به آن گواهی می‌دهد را حقیقت می‌دانست.

۱۳۸- کدام‌یک از گزینه‌های زیر به همهٔ ابزار شناخت معتبر در دورهٔ شکوفایی فلسفه در جهان اسلام، اشاره کرده است؟

۱) حس ـ عقل ـ تجربه ۲) وحی ـ حس ـ قلب

۳) عقل ـ حس ـ قلب ۴) قلب ـ وحی ـ عقل

۱۳۹- سوفسطائیان به سبب اختلاف نظرها و مغالطه‌هایی که داشتند، اصل ... را زیر سؤال بردند و عبارت «حقیقت امری یکسان نیست و نسبت به هر کسی می‌تواند متفاوت باشد» مربوط ... است.

۱) عدم امکان شناخت واقعیت ـ پروتاگوراس ۲) واقعیتی هست ـ پارمنیدس

۳) امکان شناخت واقعیت ـ پروتاگوراس ۴) واقعیتی هست ـ گرگیاس

۱۴۰- چه کسی توانست یک دستگاه منسجم فلسفی بنا کند که در این عین که کاملاً هویت فلسفی دارد از شهود و اشراق نیز بهره‌مند است و معتقد بود ...

۱) ملاصدرا ـ عقل و وحی در تضاد با یکدیگرند. ۲) شیخ سهروردی ـ عقل و وحی در تضاد با یکدیگرند.

۳) ملاصدرا ـ عقل و وحی تأییدکنندهٔ یکدیگر هستند. ۴) شیخ سهروردی ـ عقل و وحی تأییدکنندهٔ یکدیگر هستند.

forum.konkur.in

www.konkur.in

هدف‌گذاری قبل از شروع هر درس در دفترچهٔ سؤال

لطفاً قبل از شروع پاسخ‌گویی به سؤال‌های درس **روان‌شناسی**، هدف‌گذاری چند از ۱۰ خود را بنویسید:
از هر ۱۰ سؤال به چند سؤال می‌توانید پاسخ صحیح بدهید؟
عملکرد شما در آزمون قبل چند از ۱۰ بوده است؟
هدف‌گذاری شما برای آزمون امروز چیست؟

چند از ۱۰ آزمون قبل	هدف‌گذاری چند از ۱۰ برای آزمون امروز

روان‌شناسی

تفکر (۱) حل مسئله

صفحهٔ ۱۱۲ تا ۱۳۳

وقت پیشنهادی: ۱۰ دقیقه

۱۴۱- گزارهٔ «کسی که صرفاً با خوردن قرص لاغری می‌خواهد کاهش وزن داشته باشد و از راه‌های درست مثل ورزش کردن و پرهیز غذایی استفاده نمی‌کند»، مرتبط با کدام‌یک از ویژگی‌های مسئله است؟

۱) مسئله هدفمند است.
۲) مسئله یک فرایند و جریان تحت کنترل است.
۳) در مسئله توانمندی‌های ما محدود است.
۴) در مسئله موقعیت فعلی یا مبدأ باید مشخص باشد.

۱۴۲- با توجه به عبارت‌های زیر، هر دو مورد کدام گزینه نادرست است؟

الف) در صورت استفادهٔ انسان‌ها از روش‌های درست، مسئله به جای تهدید به یک موضوع خوشایند و فرصت پیشرفت تبدیل می‌شود.

ب) برخورداری از حافظهٔ قوی لزوماً به معنای داشتن تفکر قوی است.

پ) بسیاری از مردم به‌دلیل اینکه راه‌حل مسئله را نمی‌دانند، از واژهٔ مسئله تصور مثبتی ندارند.

ت) تفکر، لزوماً آگاهانه نیست و فردی که مشغول اندیشیدن است از دانش گذشتهٔ خود نیز استفاده می‌کند.

۱) الف و ب
۲) پ و ت
۳) ب و ت
۴) ب و پ

۱۴۳- در کدام گزینه، به علت اهمیت «حل مسئله» به درستی اشاره شده است؟

۱) پرورش دادن افراد در انکار کردن مسائل و مشکلات خود
۲) دستیابی به راه‌حل تمارین مختلف آموزشی
۳) دستیابی به اصول و قوانین قابل تعمیم به سایر موقعیت‌ها
۴) رسیدن به منبع و روش‌هایی در شناخت موانع

۱۴۴- هر یک از موارد زیر، به‌ترتیب به کدام‌یک از ویژگی‌های حل مسئله اشاره دارد؟

الف) آقای کریمی برای بهبود وضعیت مالی کارخانه و گذر از مشکلات جدی خط تولید از تمامی کارمندان بخش تولید، گزارش کامل تعداد کالاهای ارائه شده به بازار را می‌خواهد.

ب) آقای اسدی که به تازگی مسئولیت مدیریت اجرایی شرکت را برعهده گرفته است، به صورت جدی درگیر مسئلهٔ کمبود میز، صندلی و کالاهای پذیرایی جلسات شرکت است و از شمار کامل تجهیزات آگاهی دارد.

۱) محدودیت توانمندی‌ها ـ هدفمندی
۲) مشخص بودن مبدأ ـ محدودیت توانمندی‌ها
۳) هدفمندی ـ تحت کنترل بودن مسئله
۴) مشخص بودن مبدأ ـ تحت کنترل بودن مسئله

۱۴۵- چند مورد از عبارت‌های زیر در رابطه با «عوامل مؤثر در حل مسئله» نادرست است؟

الف) تأثیر یادگیری‌های گذشته برحل مسئله را انتقال می‌گویند که اثر آن همیشه دشوارکردن راه‌حل نیست.

ب) پیروی صرف از تجربه‌های گذشته در صورت عدم بازبینی، مهم‌ترین دلیل عدم موفقیت برخی افراد در حل مسئله است.

ج) راه خروج از بن‌بست ذهنی، تغییر نگاه فرد و تغییر بازنمایی آن مسئله می‌باشد.

د) وقتی سماجت بر حل مسئله برای مدت زمانی نادیده گرفته می‌شود عواملی که باعث حل کردن مسئله می‌شوند به حافظهٔ انسان برمی‌گردد.

۱) دو
۲) یک
۳) سه
۴) چهار

پیام مشاوره‌ای: دانش‌آموزان عزیز باید دقت داشته باشید که توجه به مثال‌های کتاب در فهم بهتر این مبحث و حل سؤالات کمک بسیاری می‌کند.

forum.konkur.in

www.konkur.in

۱۴۶- هر یک از موارد زیر مرتبط با کدام‌یک از مراحل حل مسئله می‌باشد؟

الف) بهتر است دیگران نقش راهنما داشته باشند.

ب) باعث می‌شود تا ملاک روشنی برای فهم موقعیت داشته باشیم.

ج) تصور مبهم از یک مسئله به راه‌حل‌های درست و منطقی منجر نمی‌شود.

۱) بازبینی و اصلاح راه‌حل ـ به‌کارگیری راه‌حل مناسب ـ ارزیابی راه‌حل

۲) تشخیص دقیق مسئله ـ ارزیابی راه‌حل ـ به‌کارگیری راه‌حل مناسب

۳) تشخیص دقیق مسئله ـ ارزیابی راه‌حل ـ تشخیص دقیق مسئله

۴) بازبینی و اصلاح راه‌حل ـ تشخیص دقیق مسئله ـ به‌کارگیری راه‌حل مناسب

۱۴۷- کدام‌یک از روش‌های اکتشافی حل مسئله بیشتر در حل مسائل ریاضی کاربرد دارد؟

۱) روش بارش مغزی
۲) روش شروع از آخر
۳) روش خرد کردن مسئله
۴) روش کاهش تفاوت وضعیت موجود با وضعیت مطلوب

۱۴۸- برای کاهش ترافیک شهر تهران، چهار روش مختلف پیش‌بینی شده است؛ کدام‌یک از روش‌های زیر جزء «روش‌های تحلیلی» می‌باشد؟

۱) با توجه به تعداد ماشین‌های مختلف، باید ظرفیت خیابان‌های شهر را گسترش دهند.

۲) کم کردن تردد ماشین‌های تک‌سرنشین در داخل سطح شهر

۳) جلوگیری از واردات خودرو به داخل کشور

۴) ساماندهی کردن حمل و نقل عمومی و متناسب‌سازی جاده‌ها در داخل شهر

۱۴۹- کدام گزینه در مورد «پیامدهای ناتوانی در حل مسئله» نادرست است؟

۱) ناآگاهی از مهارت‌های حل مسئله به فشار روانی ختم می‌شود.

۲) ناکامی، وضعیت عاطفی ناخوشایندی است که معلول ناتوانی در حل مسئله است.

۳) پرخاشگری، معلول ناکامی است و آگاهی از مهارت‌های حل مسئله استفاده از روش‌های تهاجمی را کاهش می‌دهد.

۴) همهٔ افرادی که احساس شکست می‌کنند، علاوه بر اینکه روش‌های حل مسئله را نمی‌دانند، از مشکلات عاطفی جدی نیز برخوردار هستند.

۱۵۰- کدام گزینه نادرست است؟

۱) روش شروع از آخر، از انواع روش مهندسی معکوس است.

۲) اگر امکان استفاده از روش‌های تحلیلی نباشد، می‌توانیم از روش‌های اکتشافی استفاده کنیم.

۳) بعد از استفاده از روش‌های اکتشافی، برای اطمینان صددرصدی، بهتر است از روش‌های تحلیلی استفاده نماییم.

۴) در اثبات تشابه مثلث‌ها، از روش شروع از آخر استفاده می‌شود.

forum.konkur.in