www.konkur.in

اداره کل آموزش و پرورش استان اصفهان
معاونت آموزش متوسطه
اداره آموزش دوره دوم متوسطه

آموزش دوره‌ی دوم متوسطه نظری استان اصفهان

آزمون پیشرفت تحصیلی

دوازدهم انسانی

مرحله‌ی اول آزمون نمره‌ی منفی دارد زمان : ۱۳۶ دقیقه

نام درس	تعداد سوال	از شماره	تا شماره	زمان پیشنهادی
دینی، اخلاق و قرآن	۱۰	۱	۱۰	۱۰ دقیقه
عربی تخصصی	۱۲	۱۱	۲۲	۱۵ دقیقه
فارسی	۱۲	۲۳	۳۴	۱۲ دقیقه
علوم و فنون ادبی	۱۲	۳۵	۴۶	۱۵ دقیقه
زبان خارجی	۱۰	۴۷	۵۶	۱۰ دقیقه
ریاضی و آمار	۱۰	۵۷	۶۶	۱۵ دقیقه
تاریخ	۱۲	۶۷	۷۸	۱۲ دقیقه
جغرافیا	۱۲	۷۹	۹۰	۱۲ دقیقه
جامعه شناسی	۱۲	۹۱	۱۰۲	۱۰ دقیقه
فلسفه	۱۲	۱۰۳	۱۱۴	۱۵ دقیقه
سلامت و بهداشت	۱۰	۱۱۵	۱۲۴	۱۰ دقیقه

آذرماه ۱۳۹۷

forum.konkur.in

www.konkur.in

دینی، اخلاق و قرآن **زمان پیشنهادی : ۱۰ دقیقه**

۱- شعر "دلی کز معرفت نور وصفا دید به هر چیزی که دید اول خدا دید"با مفهوم کدام آیه مرتبط است ؟

الف) کل یوم هو فی شأن
ب) والله هو الغنی الحمید
ج) یا ایهّاالناس انتم الفقراءالی الله
د) الله نور السماوت والارض

۲- محدودیت ذهن انسان موجب می شود که ما نتوانیم .....خدا را بشناسیم زیرا لازمه شناخت هر چیزی .....است .

الف) صفات –محدودیت
ب) اسماء –احاطه ودسترسی به آن
ج) چیستی – احاطه ودسترسی به آن
د) هستی – محدویت آن

۳- استمداد از حقیقت روحانی ومعنوی پیامبر اسلام (ص)در بر آوردن حاجات ،مخالف با توحید در .....نیست زیرا این توانایی پیامبر (ص).....است.

الف) ربوبیت – با اذن خداوند
ب) ربوبیت –مستقل از اراده خداوند
ج) ولایت –در طول اراده خداوند
د) ولایت –با اسباب وعلل معنوی

۴- کدام یک از آیات زیر از نظر مفهوم با آیات دیگر فرق دارد ؟

الف) قل هوالله احد
ب) هوالواحد القهار
ج) لم یکن له کفوا احد
د) رب السموات والارض

۵- طاغوت آنگاه می توانند بر مردم سلطه پیدا کنند وآنها را از صراط مستقیم خارج کنند که انسانها پیام آیه .....را فراموش کرده باشند و دچار شرک .....شده باشند.

الف) افانت تکون علیه وکیلا –عملی در بعد فردی
ب) وقد کفروا بما جا ءکم من الحق – در خالقیت
ج) ان الله ربی وربکم فاعبدوه –عملی در بعد اجتماعی
د) ومن الناس من یعبد الله علی حرف –در مالکیت

۶- مهم ترین شرط برای آنکه یک نظام را توحیدی بدانیم این است که :

الف) از تفرقه وتضاد دوری کند وبه سوی وحدت حرکت کند.
ب) در مقابل ستمگران ودشمنان سکوت نکند واز محرومان حمایت کند.
ج) حاکمش با شرایط دین الهی به حکومت رسیده باشد ومجری قوانین الهی در جامعه باشد.
د) اقتصاد وفرهنگ در آن جامعه رو به سوی عدالت گستری داشته باشد.

۷- آیه ی "ومن الناس من یعبد الله علی حرف "شرح حال چه کسانی را به تصویر می کشدواز نظر قرآن عاقبت آنها چگونه خواهد بود ؟

الف) افرادی که ایمانشان کامل نیست وگاهگاهی عبد خدا هستند –دچار خسران در دنیا وآخرت می شوند.
ب) کسانی بر حرف خود بر توحید ثابت قدم هستند –پاداشی بزرگ وآشکار در آخرت دارند.
ج) افرادی که فقط با حرف ایمان دارند –آنها بهره ی کمی از آخرت دارند.
د) کسانی که هنگام بلاها دلشان آرامش دارد وبه سخن خدا امید دارند –از زیان آخرت در امان هستند.

۸- درک حضور خداوند نزد خویش به وسیله ی ..... به وقوع می پیوندد اما قرآن مارا به .....فرا می خواند که آیه ی .....به یکی از راه‌های آن اشاره دارد؟

الف) عقل – تفکر بیشتر – تفکرو فی کل شی ء
ب) اراده‌واختیار –مطالعه‌بیشتر– یساله‌من‌فی‌السماوات والارض
ج) فطرت – تفکر در اسما الهی – قل الله خالق کل شی ء
د) فطرت – معرفت بیشتر – یا ایّها النّاس انتم الفقراء الی الله

forum.konkur.in

www.konkur.in

۹- تسلیم امر خدا بودن وبندگی او ،کدام نوع از توحید را بیان می کند واین پیام در کدام آیه آمده است ؟

الف) ربوبیت – انّ الله ربیّ وربکم
ب) اصل توحید – قل هوالله احد
ج) عملی –فاعبدوه هذا صراط مستقیم
د) خالقیت –الله خالق کلّ شیء

۱۰- شعر : «برو این دام بر مرغی دگر نه که عنقا را بلند است آشیانه » به کدام میوه اخلاص در بندگی خدا اشاره دارد واین میوه معلول کدام عامل است ؟

الف) دست یافتن به روحیه حق پذیری– داشتن معرفت
ب) نفوذ ناپذیری در برابر شیطان- اخلاص در ایمان
ج) دریافت پاداش های وصف ناشدنی – رسیدن به حکمت
د) دستیابی به حکمت – شناخت حق از باطل

عربی (زبان تخصصی رشته) ۳ — زمان پیشنهادی : ۱۵ دقیقه

۱۱- عَیِّن الصَحیحَ فی التَّرجِمة: لَیتَ السَّماءَ تُمْطِرُ عَلینا.

الف)کاش آسمان‌بر ما می‌بارید. ب) ای کاش آسمان بر ما ببارد. ج) کاش آسمان‌بر ما باریده‌بود. د) کاش آسمانها بر ما می بارید.

۱۲- عَیِّن الصَحیحَ فی التَّرجِمة:

الف) کانَ والدُ آلفرد نُوبل قَدْ اَقامَ مَصنعاً. (پدرآلفرد نوبل کارخانه ای می ساخت)
ب) تَمَّتْ تَفجیرُ قناةِ بَنما بِمقدارِ اَربَعین طُنّاً. (شکافتن کانال پاناما با ۴ تن پایان یافت)
ج) لا تُعْطَی الجَوائزُ لأَهلِها الیَومَ . (امروزه جایزه ها به شایستگان آن داده نمی شود.)
د) علی الإنسانِ اَنْ لا یَستَفیدَ مِن وَجهِ المُضرِّ. (انسان باید ازشکل زیانبار دوری کند)

۱۳- عیِّن " لا " النافیة للجنس:

الف) قَرَاتُ فی آیاتِ القُرآنِ اَنْ لا یُنْتَصَرَ الباطلُ.
ب) لا تَنظُروا الی مَنْ قالَ فَاَنْظُروا الی ما قالَ.
ج) لا فَرقَ بَینی و بَینَ الاخَرینَ فی بَیتِ المالِ.
د) لایَتَّخِذِ المُومِنونَ الکافِرینَ اَولیاء.

۱۴- عیِّن الصحیحَ فی " لا " النافیة للجنس:

الف) لا الکِتابَ علی المِنضَدةِ ب) لا رجلاً فی البَیتِ. ج) لا خیرُ فی انسانٍ متلَوِّنٍ. د) لا خَیرَ فی اِنسانٍ مُتَلوِّنٍ.

۱۵- عیِّن الخَطَأَ فی بیانِ نوع " لا " :

الف) لا تَجْعَلْ یَدَکَ مَغلولةً الی عنُقک. (النافیه)
ب) لاحَولَ ولا قُوةَ الا بِاللهِ. (النافیة للجنس)
ج) لا تُفسِدوا فی الاَرضِ بَعدَ اِصلاحِها .(ناهیه) .
د) لا شَکَّ اَنَّ اللهَ هُو الواحِدُ القَهّارُ. (النافیة للجنس)

۱۶- عیِّن العبارة التی ماجاءَتْ فیها الحروفُ المُشَبَّهةُ بالفعلِ:

الف) أَصلِحوا دُنیاکُم وَ اعمَلوا لِآخِرَتِکمْ کأَنَّکُم تَموتونَ غَداً.
ب) اِنَّ الإنسانَ لِربِّه لَکنودٌ.
ج) فَهِمْتُ اَنَّ السَّعادَةَ لَیْستْ فی جَمعِ المالِ
د) اِنْ تَدرُسوا جَیداً تَنجَحوا فی النِّهایةِ

۱۷- عَیِّن ما لَیستْ فیهِ الحروف المُشَبَّهة بالفعلِ:

الف) کَأَنَّ ب) کانَ ج) لیتَ د) لَعلَّ

۱۸- عَیِّن العبارةَ التی ما جاء فیها الحال :

الف) علی التّلمیذِ اَنْ یَکونَ نَشیطاً.
ب) کُنْ مِنَ النّاهِینَ عَن المُنکرِ داعِیاً الی المَعروفِ .
ج) کانَ المُسلِمونَ یُشَجِّعونَ التَّلامیذَ آملینَ لِفوزِهم.
د) یا أَیُّها المُسلِمونَ لا تَقربوا الصّلاة و أَنتم سُکاری.

۱۹- عَیِّن ما فیه الحال :

الف) هُم کانوا مُشتاقینَ لِلفوزِ فی الحَیاةِ.
ب) شاهَدْتُ فی المَدرسةِ تلمیذاً یَجتهدُ فی الدروسِ .
ج) لا تکنْ کمنْ یَتَکلَّمونَ مَعَ النّاسِ کاذبینَ.
د) کانَتْ المَراةُ قَویةً بَعدَ اَنْ واجَهَتْ المَشاکل.

forum.konkur.in

www.konkur.in

۲۰- عیِّن الخَطأَ فی المحلِّ الإعرابیّ لِما تَحْتَهُ خَطٌّ :

الف) «إنَّ اللهَ لایُضیعُ أَجْرَ المُحسنینَ.»(خبر إنَّ -مضاف‌إلیه)
ب) یَقُولُ الکافِرُ یا لیتنی کُنتُ تُراباً . (خبر لیت - خبر کنتُ)
ج) لا عِلمَ لنا الّا ما عَلَّمتَنا (اسم لای نفی جنس - مفعول)
د) کَأَنَّ الجُنُودَ بُنیانٌ مَرصوصٌ .(اسم کأنَّ- صفت)

۲۱- عَیِّن الصَّحیح فی مَعانی الافعال:

الف) مَا انْقَطَعَ : بریده نشد. - لِیَنْقَطِعْ: تا بریده شود.
ب) لَیْتَهُ یَغْفِرُ: کاش او بیامرزد- لا یُغْفَرُ: آمرزیده نمی شود
ج) لا یَستَغفِرونَ : طلب آمرزش‌نمی کنند- فَهِّمتِ: فهمیدی.
د) لم یُجلِسوا: ننشستند- لایَکتُبوا : نمی نویسند.

۲۲- أَیُّ المَحلِّ الإعرابیّ لیس فی هذه الجملة: کانَ النّاسُ اُمّةً واحدةً فَبَعثَ اللهُ النَّبیّین مُبَشِّرینَ

الف) صفت
ب) مضافٌ إلیه
ج) حال
د) مفعول

فارسی ۳ — زمان پیشنهادی : ۱۲ دقیقه

۲۳- معنی چند واژه درست است ؟ (وجه : ذات)- (مدام : نهایت)-(مزید : فراوان)- (اورند : سریر)-(تاب : پرتو) (عطا:دهش)-(شرزه : ارغند)- (معجر : سرپوش)- (مأوا : ساکن) - (اعراض:گسترده)

الف) ۵
ب) ۶
ج) ۷
د) ۸

۲۴- در کدام گزینه بعضی معانی انتخاب شده برای واژه درست نیست؟

الف) حسب : اندازه، برابر، برطبق
ب) سامان : میسّر، درخور، مشخّص
ج) دستور : اجازه ، وزیر ، راهنما
د) روی: چاره، امکان ، راه

۲۵- در کدام گزینه غلط املایی دیده می شود؟

الف) جماعتی که به اصرار جهل منسوب اند / مثال شب پره از آفتاب محجوب اند.
ب) هست و خواهد بود از مدح و ثنای تو مرا / اندر این گیتی بزرگی واندر آن گیتی ثواب
ج) مگر به بحر فراقت به بادبان تضرّع / رسد هر آیینه این کشتی امید به ساحل
د) اهل تمیز خار و حقیرند نزد خلق / جاهل به نزد خویش به غایت مسلّم است

۲۶- مصراع اول « بالله کز آفتاب فلک خوبتر شوی » کدام گزینه است ؟

الف) بنیاد هستی تو چو زیر و زبر شود
ب) وجه خدا اگرشودت منظر نظر
ج) گر نور عشق حق به دل و جانت اوفتد
د) در راه ذوالجلال چو بی پا و سر شوی

۲۷- با توجه به‌عبارت مقابل چند ترکیب‌وصفی و اضافی وجود دارد؟«با توجّه به‌تسلّط دشمن‌بر ارتفاعات، امکان زیر آتش گرفتن بچه‌ها وجود دارد. به‌همین دلیل مرحله‌ی‌دوم کار را شروع‌کرد و خاکریزی دیگر در پشت‌خاکریز اول‌احداث نمود»

الف) چهاروصفی – پنج اضافی
ب) شش وصفی – چهار اضافی
ج) پنج وصفی – چهار اضافی
د) پنج وصفی – پنج اضافی

۲۸- کدام‌گزینه‌درباره‌ی بیت‌مقابل‌درست‌است؟ «مرا ز سیر چمن‌غم، تورا نشاط رسد/ توخنده‌ی گل‌و من‌داغ‌لاله می‌بینم»

الف) دو مورد حذف به قرینهٔ معنوی دارد
ب) واو مصراع دوم « واو عطف » است
ج) حرف « را » نشانهٔ مفعول است
د) « غم و « نشاط » دارای نقش دستوری یکسان هستند

۲۹- کدام گزینه در مورد بیت زیر درست است ؟

« نیست ما را وحشتی از برگریزان حواس این زیان‌ها را سراسر سود می‌دانیم ما»

الف) کارکرد « را » در دوجمله یکسان است
ب) جملهٔدوم را می‌توان به ساختار(نهاد+ مسند+ فعل) تبدیل کرد
ج) در ساخت جملهٔ اول« مفعول » به کار نرفته است .
د) دو ترکیب وصفی در بیت دیده می شود

forum.konkur.in

www.konkur.in

۳۰- کدام آرایه در بیت مقابل نیست؟ «با تهی چشمان چه سازد نعمت روی زمین / سیری از خرمن‌نباشد دیدهٔ غربال را»

الف) حسن تعلیل ب) تشخیص ج) کنایه د) اسلوب معادله

۳۱- آرایه های بیت زیر در کدام گزینه تماماً درست است ؟

« طاق کرد از هردو عالم طاق آن ابرو مرا ساخت وحشی از جهان آن نرگس جادو مرا »

الف) استعاره ، حسن تعلیل ، جناس همسان ب) جناس همسان ، تشبیه ، مجاز

ج) استعاره ، تشخیص ، اسلوب معادله د) مجاز ، تکرار ، متناقض نما

۳۲- مفهوم کدام عبارت درست است ؟

الف) هرگز دلم‌برای کم‌وبیش‌غم‌نداشت : (بی‌اعتنایی‌به مادیات) ب) باید که خاک درگه اهل هنر شوی : (متعالی شدن)

ج) پنهان مکن آتش درون را : (توصیه به رازداری) د) محرم‌این هوش‌جز بی‌هوش‌نیست : (فناشدن، شرط عاشقی)

۳۳- مفهوم کدام مصراع به معنای عارفانهٔ « مکاشفه » نزدیک است ؟

الف) گفت بهر غرامت جامه ات بیرون کنم

ب) پرده هایش پرده های ما درید

ج) سرّ من از نالهٔ من دور نیست

د) برکش زسر این سپید معجر

۳۴- در کدام گزینه مفاهیم نظم و نثر نامطابق است؟

الف) عشق هرکسی را به خود راه ندهد : (در حریم عشق نتوان زد دم از گفت و شنید زان که آنجا جمله اعضا چشم باید بود و گوش)

ب) در عشق قدم نهادن کسی را مسلّم شود که با خود نباشد : (تو تهی از حق از آنی کز خودی خود پری پر زحق آن دم شوی کز خویشتن گردی تهی)

ج) ممات بی عشق می یاب : (زنده شود هرکه پیش دوست بمیرد مرده دل است هرکه هیچ دوست نگیرد)

د) دیوانگی‌عشق بر همهٔ عقل‌ها افزون آید : (حریم عشق را درگه بسی بالاتر از عقل‌است کسی آن آستان بوسد که جان راستین دارد)

علوم و فنون ادبی ۲ — زمان پیشنهادی : ۱۵ دقیقه

۳۵- همهٔ گزینه‌ها از عوامل « ایجاد نهضت بازگشت ادبی » است به جز گزینهٔ .....

الف) مدح شاهان قاجار

ب) روی آوردن به دانش و فنون نوین

ج) تضعیف جامعه بر اثر شکست ایران از روسیهٔ تزاری

د) تاراج کتابخانهٔ اصفهان وارتباط اهل ذوق به ادب کهن با دسترسی به بعضی از این کتاب‌ها

۳۶- مؤلّف آثار «شمس و طغرا - سبک شناسی - منشآت - تاریخ بیداری ایرانیان - داستان باستان» به ترتیب در کدام گزینه درست آمده است ؟

الف) میرزا حسن‌خان بدیع - ناظم‌الاسلام کرمانی- محمدباقر میرزا خسروی - قائم‌مقام‌فراهانی - میرزا حبیب اصفهانی

ب) محمدباقر میرزا خسروی - محمّد تقی بهار- قائم مقام فراهانی - ناظم الاسلام کرمانی - میرزا حسن خان بدیع

ج) میرزا آقا تبریزی – علی اکبر دهخدا - ادیب الممالک فراهانی – میرزا آقاخان کرمانی - محمدباقر میرزا خسروی

د) میرزا حسن خان بدیع - علی اکبر دهخدا - میرزا حبیب اصفهانی - میرزا رضا کرمانی - محمدباقر میرزا خسروی

forum.konkur.in

www.konkur.in

۳۷- شاعران دورهٔ بازگشت، که در قصیده‌سرایی به سبک خراسانی شهرت دارند ، در کدام گزینه کاملاً درست آمده‌است ؟

الف) صبای کاشانی، نشاط اصفهانی ، قاآنی شیرازی
ب) قاآنی شیرازی، سروش اصفهانی ، صبای کاشانی
ج) سروش اصفهانی، نشاط اصفهانی ، فروغی بسطامی
د) مجمر اصفهانی، فروغی بسطامی ، ملک‌الشعرا بهار

۳۸- در کدام گزینه نام سرایندهٔ بیت ، درست آمده است ؟

الف) غلغلی انداختی در شهر تهران ای قلم — خوش حمایت می‌کنی از شرع قرآن ای قلم(عارف قزوینی)
ب) جنگ ننگ است در شریعت من — جز پی پاس دین و حفظ وطن(قائم مقام فراهانی)
ج) از خون جوانان وطن لاله دمیده — از ماتم سرو قدشان سرو خمیده(محمّد تقی بهار)
د) آن زمان که بنهادم سر به پای آزادی — دست خود زجان شستم از برای آزادی(فرّخی یزدی)

۳۹- عبارت کدام گزینه از جنبهٔ سبک شناسی «دورهٔ بیداری»، درست نیست؟

الف) گروهی مانند ادیب الممالک فراهانی به زبان پرصلابت گذشته وفادار ماندند و گروهی مانند عارف قزوینی به زبان ساده کوچه و بازار روی آوردند.
ب) عبارت‌های وصفی دور و دراز و لفظ‌پردازی‌های بی‌جا در نامه‌ها و نوشته‌ها کاهشی آشکار می‌یابد.
ج) از ضعف‌های تکنیکی در اغلب داستان‌های این دوره ، حضور راوی سوم شخص در بعضی صحنه‌های داستان و سخن گفتن او با خواننده است که امروزه کاربرد چندانی ندارد.
د) نگرش‌شاعران و نویسندگان‌نسبت به جهان بیرون از جزئی‌نگری و عینیت‌گرایی به کلی نگری و ذهنیت‌گرایی تغییر کرد.

۴۰- وزن کدام مصراع ناهمسان است ؟

الف) صنما با غم عشق تو چه تدبیر کنم
ب) عاقبت گرگ زاده گرگ شود
ج) خوشا شیراز و وضع بی‌مثالش
د) من که ملول گشتمی از نفس فرشتگان

۴۱- با توجّه به اختیارات زبانی بیت زیر در چینش نشانه های هجایی کدام گزینه ارجحیّت دارد ؟

« چون غرق خیالت شدم ای جان و خرد دور — آن به که کنون پهلوی اغیار نباشم»

الف) (- - / - U - - / - U - - / - U)
ب) (- - U / U - - U / U - - U / U - -)
ج) (- - U / U - - / - - - U / U - -)
د) (- - / U U - - / U U - - / U U - -)

۴۲- کدام اختیارات شاعری زبانی در بیت زیر به کارنرفته است ؟

« ابروی دوست کی شود دست‌کش خیال من — کس نزده است ازاین کمان تیر مراد بر هدف »

الف) کوتاه تلفظ ّ کردن مصوت های بلند
ب) بلند تلفظ کردن کسرهٔ اضافه
ج) بلند تلفظ کردن مصوت کوتاه پایان کلمه
د) حذف همزه

۴۳- در کدام گزینه هر دو آرایهٔ « تلمیح و تضمین » به کار رفته است ؟

الف) آتش «حبّ الوطن » چو شعله فروزد — از دل مؤمن کند به مجمره اسپند
ب) که یکی هست ونیست جز او — «وحدهٗ لااله الّا هو»
ج) ایّوب با چندین بلا کاندر بلا شد مبتلا — پیوسته بودش این دعا : « الصّبرٌ مفتاح الفَرج »
د) پس از دشواری آسانی است ناچار — ولیکن آدمی را صبر باید

forum.konkur.in

www.konkur.in

۴۴- در کدام گزینه آرایه‌های« لف و نشر – تضاد – جناس» به کار رفته است؟

الف) فرورفت و بررفت روز نبرد — به ماهی نم خون و بر ماه گرد

ب) پروانه زمن شمع زمن گل زمن آموخت — افروختن و سوختن و جامه دریدن

ج) گر دهدت روزگار دست و زبان زینهار — هرچه بدانی مگوی هرچه توانی مکن

د) نباشد چون لب و رخسار و گیسوی و برت هرگز — شکر شیرین و گل رنگین و شب مشکین و صبح انور

۴۵- کدام گزینه دربردارندهٔ درست آرایه‌های بیت زیر است ؟

«می خورم جام غمی هردم به شادی رخت — خرم آن کس کاو بدین غم شادمانی می‌کند»

الف) تضاد – مراعات نظیر - تشخیص — ب) متناقض نما – کنایه – تلمیح

ج) کنایه – جناس - تضمین — د) تضاد – مجاز - متناقض نما

۴۶- در همهٔ گزینه ها متناقض نما به کاررفته‌است مگر گزینهٔ .....

الف) زآب دیده چنان‌آتشم کشید زبانه — که خاک غم به سر افشان چو گردباد دویدم

ب) ما زآغاز و زانجام جهان بی خبریم — اوّل و آخر این کهنه کتاب افتاده است

ج) حرص نابیناست بیند مو به مو — عیب خلقان و بگوید کو به کو

د) پیش که نالیم داد از که خواهیم — عمری است با خویش از خود جداییم

زبان خارجی ۳ — **زمان پیشنهادی : ۱۰ دقیقه**

47-A.student : Which level of dictionary do you suggest?
B. Teacher: A(n)---------- one is better for you.
a) monolingual b) pocket c) intermediate d) compiled

48- I didn't read the ---------- of the book and jumped into the main part.
a) conjunction b) combination c) introduction d) action

49- A . Are they going to develop the new product in their factory next month?
B . No, actually it ----------since last week.
a) was developing b) is being developed
c) were developed d) has been developed

50- Nobody knows the reason for the serious damage of that home in the earthquake,.....?
a) does he b) do they c) don't they d) doesn't he

51- Who taught you English? ----------English by Mr. Razavi.
a) I was taught b) You were taught c) I taught you d) You taught him

52- You should help elderly people, ----------
a) or you have to expect their hopelessness b) but you should donate what they need
c) so you are not able to take care of them d) and you can't make them happy

➢ **Read the passage and answer the questions:**

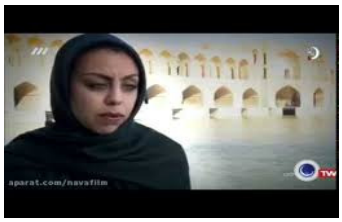

Narges Kalbasi was born in Isfahan. Her parents moved to UK when she was 4 years old. Losing both parents due to deadly diseases, Narges decided to dedicate her life to orphans, who had suffered the same problem as hers. So she opened a children's home in India through foreign helps.

forum.konkur.in

www.konkur.in

In 2011, she established Prishan Foundation in Rayagada for girls. It was the reason to found another home for blind children in Mukudapur. Both of them were done through generosity of foreign donors. Now she is in Kermanshah and helps those who were involved in the earthquake

53- Based on the text, we can understand that ----------.

a) she first established a foundation for blind children
b) she established a children's home with her own money
c) foreign donors helped her to establish foundations
d) orphans helped her to establish children's home

54- The word '*orphans*' in the text means ----------

a) educated children
b) children with no parents
c) sick children
d) children with old parents

55- Which option is not correctly used?

Mary didn't feel well (a) and suddenly burst on the tears (b) when she found out that her close friend who was hard of hearing (c) had gone abroad. (d)

56-"Respect and cares for elders start with our parents as they are our first teachers." The word '*they*' refers to ----------.

a) elders
b) teachers
c) cares
d) parents

ریاضی و آمار ۳ — **زمان پیشنهادی : ۱۵ دقیقه**

۵۷- با ارقام ۰، ۱، ۲، ۳،۴و۵ چند عدد ۵ رقمی و مضرب ۵ (بدون تکرار ارقام)می توان نوشت؟

الف) ۷۲۱ ب) ۲۱۶ ج) ۱۹۲ د)۳۱۲

۵۸- مجموعه $A=\{a\,،\,b\,،c\,،d\,،e\,،f\}$ چه تعداد زیرمجموعه سه عضوی شامل عضو a دارد؟

الف) ۲۰ ب) ۱۵ ج) ۱۰ د) ۶

۵۹- در جعبه ای ۷ لامپ سالم و ۳ لامپ معیوب داریم.به چند طریق می توان سه لامپ از جعبه به تصادف خارج کنیم که دقیقا دو لامپ آن سالم باشد؟

الف) ۶۳ ب) ۴۴ ج) ۲۱ د) ۱۲۰

۶۰-

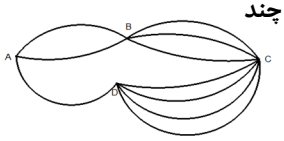

بین ۴ شهر AوBوCوD مطابق شکل زیر راه هایی وجود دارد که همه دو طرفه‌اند. به چند طریق می توان از شهر Bبه شهر A مسافرت کرد به طوری که از شهر D حتما بگذرد؟

الف) ۸ ب) ۱۰ ج) ۱۲ د) ۱۴

۶۱- کدام یک از جملات زیر درست است؟

الف) در پدیده های تصادفی از همه نتیجه های ممکن اطلاع نداریم.

ب) احتمال اینکه در یک خانواده۴ فرزندی دقیقا دو فرزند پسر باشد $\frac{۴}{۳}$ است.

ج) به هر یک از نتایج ممکن برای یک آزمایش تصادفی برآمد می گوییم.

د) مشاهده یک‌مهره سیاه پس‌از خارج کردن مهره از جعبه‌ای که در آن فقط ۵ مهره سیاه وجود دارد یک پدیده تصادفی است.

forum.konkur.in

www.konkur.in

۶۲- هرگاه Aو B دو پیشامد ناتهی در فضای نمونه S باشند به طوری که A-B=A و B-A=B کدام یک از گزینه ها برای دو پیشامد Aو B همواره صحیح است؟

الف) $A \cup B = S$ ب) Aو B ناسازگارند

ج) Aو B متمم یکدیگرند د) دو مجموعه Aو B یکی زیر مجموعه دیگری است

۶۳- از جعبه ای که شامل ۴ مهره قرمز، ۴مهره آبی و دو مهره زرد است سه مهره به تصادف خارج می کنیم احتمال اینکه هر سه مهره آبی نباشند کدام است؟

الف) $\frac{۲۹}{۳۰}$ ب) $\frac{۱}{۶}$ ج) $\frac{۲۳}{۳۰}$ د) $\frac{۵}{۶}$

۶۴- خانواده ای دارای ۶ فرزند است، احتمال اینکه تعداد فرزندان دختر بیشتر از پسر باشد کدام است؟

الف) $\frac{۱۵}{۳۲}$ ب) $\frac{۱}{۲}$ ج) $\frac{۳۱}{۶۴}$ د) $\frac{۱۱}{۳۲}$

۶۵- از بین ۲ دانش آموز رشته ریاضی و ۳ دانش آموز رشته تجربی و ۴ دانش آموز رشته انسانی یک گروه سه نفره به تصادف انتخاب شده است. احتمال اینکه حداقل یک دانش آموز انسانی در این گروه باشد کدام است؟

الف) $\frac{۳۷}{۴۲}$ ب) $\frac{۳۵}{۴۲}$ ج) $\frac{۷}{۴۲}$ د) $\frac{۴۳}{۸۴}$

۶۶- در پرتاب دو تاس احتمال اینکه جمع اعداد ظاهر شده کمتر از ۷ باشد و هر دو عدد ظاهر شده فرد باشند کدام است؟

الف) $\frac{۱۹}{۳۶}$ ب) $\frac{۷}{۱۸}$ ج) $\frac{۱}{۶}$ د) $\frac{۵}{۱۲}$

تاریخ ۳ — زمان پیشنهادی : ۱۲ دقیقه

۶۷- این توضیحات در موردکیست؟ او به حقیقت نویسی و مختصرنویسی علاقه نشان داد و تملق گویی را نکوهش کرد؛ چنانکه در این باره نوشته است: «تاریخ نگار را هم لازم است که راست گفتاری پیشه کند ... فرشته را دیو نخواند و دیو را فرشته نداند .»...البته او خود همه جا پایبند به این نظر نبوده است.

الف) محمدجعفر خورموجی ب) امیرکبیر ج) اعتمادالسلطنه د) خاوری شیرازی

۶۸- تذکره‌ها، روزنامه‌ها و گزارشات مالی واداری به ترتیب جز ءکدام دسته از منابع تاریخ نگاری دوره معاصر می‌باشد؟

الف) کتاب،منابع آرشیوی،اسناد ب) کتاب ها ،نشریات،اسناد

ج) زندگی نامه علما،نشریات،کتاب د) تذکره ،خاطرات ،منابع آرشیوی

۶۹- اساس کار تاریخ نگاری سنتی بر چه استوار بود؟

الف) تاکید بر مصنوع‌و متکلف‌نویسی‌و پرهیز از ساده‌نویسی ب) بی توجهی به علل و نتایج رویدادها و تحولات تاریخی

ج) تاکید بر تاریخ‌سیاسی‌و نظامی‌و شرح‌طولانی زندگی‌شاهان د) بی توجهی به سنجش و نقد منابع و ارزیابی واعتبار سنجی

۷۰- مهم ترین عاملی که موجب شد نادرشاه افشار با همه رشادتها در حفظ موجودیت ایران به عنوان پادشاه مملکت توفیقی نیابد چیست؟

الف) اشتغال پیوسته او به جنگ های داخلی و خارجی ب) بدگمانی وی به نزدیکان وبزرگان و برخورد خشن با آنان

ج) دریافت مالیاتها و هزینه ها و مخارج سپاه د) سرکوب شورش های مکرر در آذربایجان وخراسان

۷۱- کاخ خورشید و باغ دلگشا به ترتیب از بناهای کدام دوره های تاریخی ایران است؟

الف) زندیه،افشاریه ب) صفویه، قاجاریه

ج) افشاریه،زندیه د) قاجاریه،زندیه

forum.konkur.in

www.konkur.in

۷۲- بزرگترین دستاورد انقلاب باشکوه سال ۱۶۸۸.م انگلستان چه بود؟

الف) منشأ الهی سلطنت نفی و مجلس منشأ قدرت و اختیارات پادشاه شناخته شد.

ب) منشا الهی مجلس حذف و پادشاه منشا قدرت شناخته شد.

ج) اصلاحاتی برای جامعه و احیای اصول دموکراسی نوین صورت گرفت.

د) کرامول پیروزشد و نظام جمهوری در انگلستان برپا گردید.

۷۳- آقامحمدخان پس از مرگ کریم خان زند با چه هدفی از شیراز به استرآباد رفت؟

الف) سرکوب فتحعلی خان ب) سرکوب شاهرخ افشار ج) اتحاد ایل قاجار د) تصرف شمال ایران

۷۴- کدام گزینه درمورد والیان و حاکمان ایالات و ولایات دوره قاجار نادرست است؟

الف) حاکمان ایالات و ولایات تا حدودی خودمختار بودند.

ب) بخش اعظمی از درآمد منطقه تحت امرشان را برای خود برمی داشتند.

ج) والیان و حکام با زیردستان خود رفتاری مهربانانه داشتند.

د) آنان عمدتا از میان خاندان های زمین دار، اعیان و ...برگزیده می شدند.

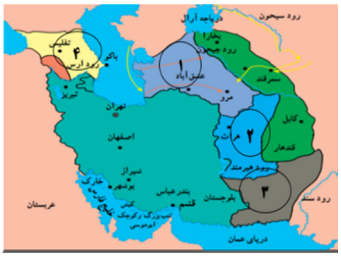

۷۵- با توجه به نقشه ایران کدام شماره طبق قراردادآخال از ایران جدا شد؟

الف) شماره یک

ب) شماره دو

ج) شماره سه

د) شماره چهار

۷۶- در دوره ناصرالدین شاه، سنت نگارگری ایرانی تحت تأثیرکدام عامل زیرقرار گرفت؟

الف) هنر نقاشی مغولی ب) هنر نقاشی گورکانی-مغولی

ج) هنر ترکیبی ایرانی-اسلامی د) هنر نقاشی مدرن اروپایی

۷۷- کدام گزینه نتیجه تجاری شدن کشاورزی ایران در عهد قاجار نبود؟

الف) افزایش درآمدمالکانه ب) تغییر در فنون کشاورزی ایران

ج) مشارکت تجار ایرانی در صدور تولیدات کشاورزی د) مشارکت تجار خارجی در صدور تولیدات کشاورزی

۷۸- خانه بروجردی ها در کاشان بیانگر کدام سبک معماری در دوره قاجار است؟

الف) معماری سنتی ب) معماری فرنگی ج) معماری کارت پستالی د) معماری ایرانی-اروپایی

جغرافیا ۳ — زمان پیشنهادی : ۱۲ دقیقه

۷۹- کدام یک از اشکال زیر رابطه میان مقر و هسته اولیه آن را به طور صحیح به نمایش می گذارد؟

الف) 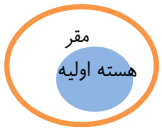

ب) 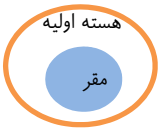

ج) 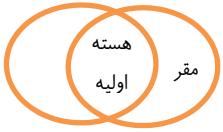

د) 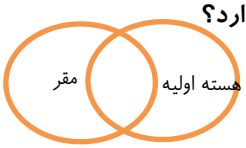

۸۰- کدام عامل زیر در سکونت گزینی انسان ها و هسته اولیه روستاها و شهر ها درکشورمان نقش داشته است؟

الف) دسترسی به زمین های حاصلخیز ب) آب و هوای ملایم

ج) دسترسی به آب د) میزان ارتفاع

forum.konkur.in

www.konkur.in

۸۱- موقعیت یک شهر یا روستا ..... .

الف) مکانی است که مردم برحسب نیاز، آن را برای زندگی انتخاب کرده اند.

ب) مکان اصلی و دقیق یک سکونتگاه و محل استقرار آن روی کره زمین است.

ج) موقعیت ریاضی آن سکونتگاه در سطح زمین است.

د) موقعیت آن سکونتگاه نسبت به پدیده های پیرامون خود در سطح زمین است.

۸۲- متداول ترین ملاک تشخیص شهر و روستا چیست؟

الف) فرهنگ و مناسبات اجتماعی
ب) فعالیت های اقتصادی
ج) میزان جمعیت
د) دسترسی به خدمات

۸۳- منظور از آستانه نفوذ یک سکونتگاه چیست؟

الف) حداقل جمعیتی که تقاضای کالا یا خدمات از سکونتگاه دارند.

ب) حداکثر جمعیتی که تقاضای کالا یا خدمات از سکونتگاه دارند.

ج) بیشترین مسافتی است که مردم برای دریافت خدمات از سکونتگاه طی می کنند.

د) کمترین مسافتی است که مردم برای دریافت خدمات از سکونتگاه طی می کنند.

۸۴- اصطلاح شهر نشینی به معنای : ..... .

الف) افزایش توسعه یافتگی شهرها به روستاها
ب) افزایش نسبت جمعیت شهرها به روستاها
ج) افزایش مهاجرت روستا به شهرها
د) افزایش شهرهای چند میلیونی

۸۵- مگالاپلیس ها همان ..... می باشند.

الف) مادر شهرها
ب) مگاسیتی‌ها
ج) جهان شهرها
د) ابر شهرها

۸۶- کدام عامل باعث افزایش شهر گرایی در روستائیان شده است؟

الف) بروز پدیده شهرگریزی
ب) بروز تحولات صنعتی و ورود به عصر نوسازی
ج) جاذبه های شهری و خدمات ویژه شهرها
د) افزایش مهاجرت روستائیان به شهرها

۸۷- می توان گفت، .....تنظیم رابطه انسان ، فضای جغرافیایی و فعالیت های انسان است.

الف) مدیریت منابع
ب) توسعه پایدار
ج) آمایش سرزمین
د) مدیریت شهری

۸۸- همه گزینه ها به جز ،.....از جمله راهکارهای حل مشکلات اقتصادی روستاست.

الف) اجرای اصلاحات ارضی
ب) گسترش انقلاب سبز
ج) حذف صنایع کوچک روستایی
د) توسعه خدمات فراغتی

۸۹- وندالیسم شهری به چه معنایی است؟

الف) گسترش اسکان غیرقانونی در شهرها
ب) بیکاری و درآمد کم و حاشیه نشینی
ج) رشد اشتغال غیر رسمی در شهرها
د) خسارت به اموال عمومی ، بناها و آثار فرهنگی

۹۰- کدام گزینه از ارکان تحقق روستای پایدار نیست؟

الف) فعال کردن اقتصاد روستا
ب) خدمات اجتماعی و فرهنگی
ج) حفظ منابع انسانی روستاها
د) حفظ محیط زیست روستا

forum.konkur.in

www.konkur.in

جامعه شناسی ۲ **زمان پیشنهادی : ۱۰ دقیقه**

۹۱- کدام گزینه از ویژگی های ذخیره دانشی نیست؟

الف) ذخیره دانشی صرفاً از تجربه های فردی و اجتماعی افراد به دست می آید.

ب) هر گروه یک ذخیره آگاهی دارد .

ج) ذخیره دانشی، راهنمای زندگی هر امتی است .

د) مطالعات مدرسه ای و دانشگاهی جز ذخیره دانشی هستند.

۹۲- در خصوص دانش عمومی کدام گزینه صحیح است.

الف) شناخت عمومی موجب درک عمیقی از دانش علمی می‌شود .

ب) دانش عمومی با بروز مشکلات و مسائل زندگی شکل یافته و گسترش می یابد.

ج) دانش عمومی بخش گسترده تر و عمیق تر ذخیره دانشی است.

د) از دانش عمومی بیشتر استفاده می کنیم و کمتر به آن می اندیشیم.

۹۳- در چه شرایطی ارتباط دوسویه دانش عمومی و دانش علمی قطع می شود ؟

الف) دانش علمی توان لازم برای حل مشکلات دانش عمومی را از دست بدهد.

ب) بین دانش عمومی و دانش علمی تعارض هایی پدید آید .

ج) سرایت تعریف دانش علمی جهان متجدد، به جوامعی که علوم وحیانی را نیز معتبر می دانند.

د) دست برداشتن از بخشی از ذخیره دانشی به نفع بخشی دیگر از آن.

۹۴- کدام گزینه نشان دهنده پیچیده‌تر بودن پیش بینی در علوم اجتماعی نسبت به علوم طبیعی است ؟

الف) ظرفیت داوری درباره ارزش ها ب) فرصت موضع‌گیری اجتماعی مناسب

ج) تنوع پدیده های اجتماعی د) آسیب های احتمالی کنش هاو زندگی اجتماعی

۹۵- پدیده های زیر به ترتیب در کدام نوع جامعه شناسی مورد مطالعه قرار می‌گیرند؟ "شرکت در انتخابات " ، "تاثیر سیاست های اقتصادی بر آموزش و پرورش" ،" دستمزد پزشکان" ،" روابط بین احزاب"

الف) خرد -کلان -خرد - کلان ب) کلان- خرد -خرد -کلان

ج) کلان- کلان -خرد -کلان د) خرد -خرد -خرد- کلان

۹۶- در امتحان درسی "دو دانش آموز هر دو برای اولین بار نمره ۱۸ گرفته اند ،یکی از آنها بسیار خوشحال است و دیگری بسیار ناراحت است ."بررسی این پدیده نیازمند چه رویکردی است؟

الف) رویکرد طبیعی ب) رویکرد پوزیتیویستی ج) رویکرد تفهمی د) رویکرد انتقادی

۹۷- هر یک از پدیده های زیر با کدام یک از مفاهیم بیان شده مرتبط است ؟

امکان پیش بینی رفتار ، نگاه از دید دیگران ، روابط میان اعضا، قواعد زندگی اجتماعی ، رابطه بیکاری و رکود اقتصادی

الف) نظم ،آشنایی زدایی، ساختار اجتماعی ، نظم ،هم تغییر ب) نظم، آشنایی زدایی ،نظم، ساختار اجتماعی ،هم تغییر

ج) نظام اجتماعی، ساختار اجتماعی ،نظم، نظم ،آشنایی زدایی د) نظم، هم‌تغییر، ساختاراجتماعی، نظام‌اجتماعی، ساختار اجتماعی

۹۸- کدام یک از موارد زیر از نقدهای وارد بر جامعه شناسی پوزیتیویستی نیست؟

الف) جامعه را به موجود زنده تشبیه کردن ب) علوم طبیعی را الگوی خود قرار دادن

ج) به دنبال اصلاح و تغییر جامعه بودن د) نگاه طولی و تک خطی به پیشرفت جوامع

forum.konkur.in

www.konkur.in

۹۹- مصرف بی رویه آب و خشک شدن محیط نشان دهنده کدام ویژگی نظام اجتماعی است ؟

الف) متغیر بودن ب) پویا بودن ج) منظم بودن د) نامنظم بودن

۱۰۰- تمرکز بر مشاهده از ویژگی‌های این رویکرد است؟

الف) رویکرد پوزیتیویستی ب) رویکرد تفسیری ج) رویکرد انتقادی د) رویکرد تفهمی

۱۰۱- قابل فهم نبودن کینه‌توزی در جامعه شناسی پوزیتیویستی مربوط به کدام یک از پیامدهای نادیده گرفتن کنش در زندگی اجتماعی است؟

الف) خلاقیت زدایی ب) ارزش زدایی ج) معنا زدایی د) آشنایی زدایی

۱۰۲- کدام گزینه را می توان با استفاده از روش‌های پوزیتیویستی بررسی کرد؟

الف) انگیزه جوانان ب) نظم آشکار ج) شور زندگی د) کنش‌های هنری

فلسفه ۲ — زمان پیشنهادی : ۱۵ دقیقه

۱۰۳- قلمرو، روش وهدف مابعدالطبیعه به ترتیب عبارتند از:

الف) مطلق وجود – تعقل- شناخت جهان مادی

ب) کل هستی- برهان عقلی- معرفت کل جهان هستی

ج) کل هستی – مطالعه ی اشیا وموجودات- رسیدن به تصویر جامعی از هستی

د) وجود مطلق – تعقل- رسیدن به یک تصویر جامعی از هستی

۱۰۴- طرح مباحث وجود شناسی در معارف الهی ..... .

الف) به دگرگونی ماهیت آن مباحث نمی انجامد و بیانگر مواضع عملی دین درباره ی هستی است.

ب) به دگرگونی ماهیت آن مباحث می انجامد و بیانگر مواضع نظری دین درباره ی هستی است.

ج) به تعطیل اندیشه ی بشر در تفکرعمیق آن مسائل نمی انجامد و تفسیر فلسفی را می طلبد.

د) به تعطیل اندیشه ی بشر در تفکرعمیق آن مسائل می انجامد و تفسیر دینی می طلبد.

۱۰۵- خاستگاه فلسفه ی اسلامی را باید در کجا جست وجو کرد وحرمت بحث وتعمق وتجزیه وتحلیل در مسائل عقلی از سوی چه گروهی از مسلمانان مطرح شد؟

الف) در متن وبطن خود اسلام – معتزله واشاعره ب) در متن وبطن خود اسلام – اهل حدیث

ج) در برخورد تاریخی با فلسفه های دیگر – اهل حدیث د) در برخورد تاریخی با فلسفه های دیگر– معتزله واشاعره

۱۰۶- کتاب " محاکمات" از کیست وموضوع آن چیست؟

الف) قطب الدین رازی – مقایسه ی آرای افلاطون وارسطو

ب) قطب الدین شیرازی – مقایسه ی مبانی حکمای شرق وغرب

ج) قطب الدین رازی – ارزیابی شرح خواجه نصیر وفخررازی بر "اشارات"

د) قطب الدین شیرازی – ارزیابی شرح خواجه نصیر وفخررازی بر"اشارات"

۱۰۷- دو واقعه ی مهم دوره ی خلافت عباسی که در تحول فرهنگ اسلامی و ترجمه ی کتب فلسفی موثرافتاد، کدامند؟

الف) فلاسفه از اسکندریه به جندی شاپور منتقل شدند - بغداد مرکز خلافت شد.

ب) ایرانیان به مرکز خلافت راه یافتند – هارون الرشید، بیت الحکمه را تاسیس کرد.

ج) عباسیان به ترجمه‌ی کتب علاقه داشتند - هارون الرشید،بیت الحکمه را تاسیس کرد.

د) ایرانیان به مرکز خلافت راه یافتند - بغداد مرکز خلافت شد.

forum.konkur.in

www.konkur.in

۱۰۸- آموزش عالی ترین معارف توحیدی و عمیق ترین دیدگاه های جهان شناسانه در پرتو ..... میسرگردید و خواجه‌نصیر با توجه به ..... به احیای فلسفه‌ی فارابی و بوعلی سینا پرداخت

الف) دین اسلام – حکمت اشراق
ب) دین اسلام – حکمت مشاء
ج) فلسفه ی اسلامی – حکمت مشاء
د) فلسفه ی اسلامی – حکمت اشراق

۱۰۹- نخستین و مهم ترین اصلی که مبدا تحقیق فلسفی قرار می گیرد، ..... وتقدم ..... است.

الف) تسلیم در برابرمغایرت وجود وماهیت – ماهیت بروجود
ب) قبول اصل استقلال واقعیت از ادراک آدمی – ماهیت بروجود
ج) تسلیم در برابرمغایرت وجود وماهیت - وجود برماهیت
د) قبول اصل استقلال واقعیت از ادراک آدمی - وجود برماهیت

۱۱۰- "چیستی"هر شی را..... گویند که با وجود ، به طور ..... مغایرت دارد.

الف) وجود، مفهوماً وذهنی
ب) ماهیت، مفهوماً وذهنی
ج) ماهیت، مصداقاً وعینی
د) وجود، مصدقاً وعینی

۱۱۱- کدام گزینه مصداق "ممکن الوجود" است واین بحث به جهت تناظربا کدام بحث منطقی به "مواد ثلاث" معروف شده است واز ابداعات کیست؟

الف) عددهفت فرداست، مواد قیاس، مشائیون
ب) عدد صد نماینده‌ی یک قرن است، مواد قضایا، متکلمان
ج) عدد هفت که نماینده‌ی هفت روز می‌باشد، موجود است، مواد قضایا، مشائیون
د) عدد هفت زوج است ، مواد قیاس، متکلمان

۱۱۲- مهم ترین عاملی که انسان را در مسیر تفکر می اندازد . . . . . واستفهامی که ذهن را متوجه . . . . . می کند، مفهوم . . . . . می باشد.

الف) مساله ی علیت – علت – چیستی
ب) ادراک قانون علت ومعلول – علت – چرا
ج) ادراک قانون علت ومعلول - مساله ی علیت – چرا
د) مساله ی علیت - ادراک قانون علت ومعلول – چیستی

۱۱۳- درختی که صد هزار سال عمر دارد در فلسفه وکلام ..... است یعنی .....تقدم دارد.

الف) حادث – نیستی اش بر هستی اش
ب) حادث – هستی اش بر نیستی اش
ج) قدیم - نیستی اش بر هستی اش
د) قدیم - هستی اش بر نیستی اش

۱۱۴- با توجه به برهان فارابی کدام عبارت درست نیست؟

الف) در آن از اصل تقدم علت بر معلول استفاده شده است.
ب) بیش تر حلقه های زنجیر در آن، هم علت اند وهم معلول
ج) وجود علت همواره مشروط است واین شرط با لفظ "تا" بیان می شود.
د) وجود معلول همواره مشروط است واین شرط با لفظ "تا" بیان می شود.

forum.konkur.in

www.konkur.in

سلامت و بهداشت **زمان پیشنهادی : ۱۰ دقیقه**

۱۱۵- داشتن قدرت تطابق با شرایط محیطی و بروز عکس العمل مناسب از فرد در برابر مشکلات و حوادث زندگی به معنای . . . . . است.

الف) سلامت جسمانی ب) سلامت روانی

ج) سلامت اجتماعی د) سلامت معنوی

۱۱۶- نقش پروتئین ها در بدن چیست؟

الف) ترمیم و حفظ بافت های عضلانی

ب) حفظ گرما – ذخیره سازی انرژی

ج) تنظیم عملکرد های شیمیایی بدن

د) انتقال مواد مغذی و مواد دفعی در بدن

۱۱۷- ترتیب قرار گرفتن مواد غذایی در هرم غذایی از پایین به بالا به چه صورت است؟

الف) نان و غلات – میوه ها و سبزیجات – چربی ها – گوشت و تخم مرغ و شیر و فرآورده های ان

ب) نان و غلات – چربی ها – گوشت و تخم مرغ و شیر و فرآورده های ان – میوه جات و سبزیجات

ج) گوشت و تخم مرغ و شیر فرآورده های ان – نان و غلات – میوه ها و سبزیجات – چربی ها

د) نان و غلات –میوه ها و سبزیجات –گوشت و تخم مرغ و فراورده های آن –چربی ها

۱۱۸- تجمع غیر طبیعی و بیش از اندازه توده چربی در بدن به طوری که سلامتی افراد را به خطر بیاندازد . . . . . نامیده می شود.

الف) وزن مطلوب ب) اضافه‌وزن

ج) وزن ایده‌آل د) چاقی

۱۱۹- ضربه دیدن در حین برداشت و انتقال و نگهداری مواد غذایی جزو کدامیک از عوامل فساد ان مواد می باشد ؟

الف) فیزیکی ب) شیمیایی

ج) مکانیکی د) بیولوژیکی

۱۲۰- بیماریهای . . . . . به مجموعه ای از بیماریها گفته می شود که اساسا عامل مشخصی ندارند و چند عامل خطر در ابتلای آن نقش دارند .

الف) مشترک بین انسان و دام ب) غیر واگیردار

ج) واگیردار د) باکتریایی

۱۲۱- ایسکمی قلب عبارتست از :

الف) نرسیدن خون کافی به عضله قلب

ب) ضعیف شدن عضله قلب

ج) زخم شدن عضله قلب

د) منعقد شدن خون در رگهای قلب

۱۲۲- پرخوری ، پرنوشی و پرادرای از علائم بارز کدام بیماری است ؟

الف) سرطان ب) دیابت ج) سکته قلبی د) اختلالات چربی خون

forum.konkur.in

www.konkur.in

۱۲۳- میزان کالری، انرژی تولیده شده توسط کدام یک از گروههای مواد غذایی بیشتر است ؟

الف) کربوهیدرات ها
ب) پروتئینها
ج) ویتامین ها
د) چربیها

۱۲۴- ..... چربی است که باعث می شود، کلسترول از جدار داخلی شریان ها جدا شود و به همین دلیل به آن کلسترول خوب هم می گویند.

الف) LDL
ب) HDL
ج) تری گلیسرید
د) چربی های اشباع

** دانش آموز عزیز!*
شماره‌ی‌داوطلبی و رمز کارنامه‌ی‌خود را از روی‌پاسخنامه ببینید و در جدول‌روبه‌رو یادداشت کنید!
شما می‌توانید با داشتن این دو کد، و مراجعه به سامانه‌ی اینترنتی **www.natije.ir** *نتیجه‌ی آزمون خود را مشاهده کنید! همچنین دریافت دفترچه سوالات و کلید آزمون به زودی بر روی همین سامانه امکان‌پذیر می‌باشد.*

شماره داوطلبی	
رمز کارنامه	

سایت کنکور
Konkur.in

forum.konkur.in

www.konkur.in

آزمون پیشرفت تحصیلی دانش‌آموزان دوره دوم متوسطه استان اصفهان - مرحله اول - آذرماه ۱۳۹۷

کلید دوازدهم انسانی

هرگونه نظر، انتقاد یا پیشنهادی درباره سوالات و کلید ارائه شده آنها دارید، می توانید از طریق آدرس ایمیل modir1700 @ isfedu.ir با ما در میان بگذارید تا پس از بررسی داوران محترم، در صورت تایید، در نتایج اعمال گردد.

- اگر پاسخنامه متعلق به شما نیست، مسئول جلسه را مطلع نمایید.
- پاسخ صحیح را با مداد مشکی نرم پررنگ مانند نمونه کاملاً سیاه نمایید
- در نگهداری از پاسخنامه، دقت کنید تا به هیچ عنوان تا و کثیف نشود.
- در هنگام پاک کردن، سعی کنید اثر مداد کاملاً برطرف شود.

غلط ✓ ⊗ ⊗ ⊗ ⊗

صحیح ●

۱	د	ج	ب	الف
۲	د	ج	ب	الف
۳	د	ج	ب	الف
۴	د	ج	ب	الف
۵	د	ج	ب	الف
۶	د	ج	ب	الف
۷	د	ج	ب	الف
۸	د	ج	ب	الف
۹	د	ج	ب	الف
۱۰	د	ج	ب	الف
۱۱	د	ج	ب	الف
۱۲	د	ج	ب	الف
۱۳	د	ج	ب	الف
۱۴	د	ج	ب	الف
۱۵	د	ج	ب	الف
۱۶	د	ج	ب	الف
۱۷	د	ج	ب	الف
۱۸	د	ج	ب	الف
۱۹	د	ج	ب	الف
۲۰	د	ج	ب	الف
۲۱	د	ج	ب	الف
۲۲	د	ج	ب	الف
۲۳	د	ج	ب	الف
۲۴	د	ج	ب	الف
۲۵	د	ج	ب	الف
۲۶	د	ج	ب	الف
۲۷	د	ج	ب	الف
۲۸	د	ج	ب	الف
۲۹	د	ج	ب	الف
۳۰	د	ج	ب	الف
۳۱	د	ج	ب	الف
۳۲	د	ج	ب	الف
۳۳	د	ج	ب	الف
۳۴	د	ج	ب	الف
۳۵	د	ج	ب	الف
۳۶	د	ج	ب	الف
۳۷	د	ج	ب	الف
۳۸	د	ج	ب	الف
۳۹	د	ج	ب	الف
۴۰	د	ج	ب	الف
۴۱	د	ج	ب	الف
۴۲	د	ج	ب	الف
۴۳	د	ج	ب	الف
۴۴	د	ج	ب	الف
۴۵	د	ج	ب	الف
۴۶	د	ج	ب	الف
۴۷	د	ج	ب	الف
۴۸	د	ج	ب	الف
۴۹	د	ج	ب	الف
۵۰	د	ج	ب	الف
۵۱	د	ج	ب	الف
۵۲	د	ج	ب	الف
۵۳	د	ج	ب	الف
۵۴	د	ج	ب	الف
۵۵	د	ج	ب	الف
۵۶	د	ج	ب	الف
۵۷	د	ج	ب	الف
۵۸	د	ج	ب	الف
۵۹	د	ج	ب	الف
۶۰	د	ج	ب	الف
۶۱	د	ج	ب	الف
۶۲	د	ج	ب	الف
۶۳	د	ج	ب	الف
۶۴	د	ج	ب	الف
۶۵	د	ج	ب	الف
۶۶	د	ج	ب	الف
۶۷	د	ج	ب	الف
۶۸	د	ج	ب	الف
۶۹	د	ج	ب	الف
۷۰	د	ج	ب	الف
۷۱	د	ج	ب	الف
۷۲	د	ج	ب	الف
۷۳	د	ج	ب	الف
۷۴	د	ج	ب	الف
۷۵	د	ج	ب	الف
۷۶	د	ج	ب	الف
۷۷	د	ج	ب	الف
۷۸	د	ج	ب	الف
۷۹	د	ج	ب	الف
۸۰	د	ج	ب	الف
۸۱	د	ج	ب	الف
۸۲	د	ج	ب	الف
۸۳	د	ج	ب	الف
۸۴	د	ج	ب	الف
۸۵	د	ج	ب	الف
۸۶	د	ج	ب	الف
۸۷	د	ج	ب	الف
۸۸	د	ج	ب	الف
۸۹	د	ج	ب	الف
۹۰	د	ج	ب	الف
۹۱	د	ج	ب	الف
۹۲	د	ج	ب	الف
۹۳	د	ج	ب	الف
۹۴	د	ج	ب	الف
۹۵	د	ج	ب	الف
۹۶	د	ج	ب	الف
۹۷	د	ج	ب	الف
۹۸	د	ج	ب	الف
۹۹	د	ج	ب	الف
۱۰۰	د	ج	ب	الف
۱۰۱	د	ج	ب	الف
۱۰۲	د	ج	ب	الف
۱۰۳	د	ج	ب	الف
۱۰۴	د	ج	ب	الف
۱۰۵	د	ج	ب	الف
۱۰۶	د	ج	ب	الف
۱۰۷	د	ج	ب	الف
۱۰۸	د	ج	ب	الف
۱۰۹	د	ج	ب	الف
۱۱۰	د	ج	ب	الف
۱۱۱	د	ج	ب	الف
۱۱۲	د	ج	ب	الف
۱۱۳	د	ج	ب	الف
۱۱۴	د	ج	ب	الف
۱۱۵	د	ج	ب	الف
۱۱۶	د	ج	ب	الف
۱۱۷	د	ج	ب	الف
۱۱۸	د	ج	ب	الف
۱۱۹	د	ج	ب	الف
۱۲۰	د	ج	ب	الف
۱۲۱	د	ج	ب	الف
۱۲۲	د	ج	ب	الف
۱۲۳	د	ج	ب	الف
۱۲۴	د	ج	ب	الف
۱۲۵	د	ج	ب	الف
۱۲۶	د	ج	ب	الف
۱۲۷	د	ج	ب	الف
۱۲۸	د	ج	ب	الف
۱۲۹	د	ج	ب	الف
۱۳۰	د	ج	ب	الف
۱۳۱	د	ج	ب	الف
۱۳۲	د	ج	ب	الف
۱۳۳	د	ج	ب	الف
۱۳۴	د	ج	ب	الف
۱۳۵	د	ج	ب	الف
۱۳۶	د	ج	ب	الف
۱۳۷	د	ج	ب	الف
۱۳۸	د	ج	ب	الف
۱۳۹	د	ج	ب	الف
۱۴۰	د	ج	ب	الف
۱۴۱	د	ج	ب	الف
۱۴۲	د	ج	ب	الف
۱۴۳	د	ج	ب	الف
۱۴۴	د	ج	ب	الف
۱۴۵	د	ج	ب	الف
۱۴۶	د	ج	ب	الف
۱۴۷	د	ج	ب	الف
۱۴۸	د	ج	ب	الف
۱۴۹	د	ج	ب	الف
۱۵۰	د	ج	ب	الف
۱۵۱	د	ج	ب	الف
۱۵۲	د	ج	ب	الف
۱۵۳	د	ج	ب	الف
۱۵۴	د	ج	ب	الف
۱۵۵	د	ج	ب	الف
۱۵۶	د	ج	ب	الف
۱۵۷	د	ج	ب	الف
۱۵۸	د	ج	ب	الف
۱۵۹	د	ج	ب	الف
۱۶۰	د	ج	ب	الف
۱۶۱	د	ج	ب	الف
۱۶۲	د	ج	ب	الف
۱۶۳	د	ج	ب	الف
۱۶۴	د	ج	ب	الف
۱۶۵	د	ج	ب	الف
۱۶۶	د	ج	ب	الف
۱۶۷	د	ج	ب	الف
۱۶۸	د	ج	ب	الف
۱۶۹	د	ج	ب	الف
۱۷۰	د	ج	ب	الف
۱۷۱	د	ج	ب	الف
۱۷۲	د	ج	ب	الف
۱۷۳	د	ج	ب	الف
۱۷۴	د	ج	ب	الف
۱۷۵	د	ج	ب	الف

دیدپردازان www.didepardaz.ir

forum.konkur.in