www.konkur.in

بنیاد علمی آموزشی قلم‌چی

دفترچهٔ سؤال

سال یازدهم انسانی

دوره متوسطه دوم (پایه یازدهم)

۱۵ اردیبهشت ماه ۱۴۰۲

مدت پاسخ‌گویی به آزمون: ۱۲۰ دقیقه

تعداد کل سؤالات: ۱۰۰ سؤال علمی

نام درس	تعداد سؤال	شمارهٔ سؤال	شمارهٔ صفحه	زمان پاسخ‌گویی
عربی زبان قرآن (۲)	۱۰	۱-۱۰	۴-۵	۱۵ دقیقه
ریاضی و آمار (۲)	۲۰	۱۱-۳۰	۶-۹	۲۵ دقیقه
علوم و فنون ادبی (۲)	۱۰	۳۱-۴۰	۱۰-۱۱	۱۵ دقیقه
تاریخ (۲)	۱۰	۴۱-۵۰	۱۲-۱۳	۱۰ دقیقه
جغرافیا (۲)	۱۰	۵۱-۶۰	۱۴-۱۵	۱۰ دقیقه
جامعه‌شناسی (۲)	۱۰	۶۱-۷۰	۱۶-۱۷	۱۵ دقیقه
فلسفه	۱۰	۷۱-۸۰	۱۸-۱۹	۱۵ دقیقه
فلسفه «آشنا»	۱۰	۸۱-۹۰	۲۰-۲۱	
روان‌شناسی	۱۰	۹۱-۱۰۰	۲۲-۲۳	۱۵ دقیقه
جمع کل	**۱۰۰**	—	—	**۱۲۰ دقیقه**

برای دیدن تحلیل آزمون امروز و آگاهی یافتن از ویژگی‌ها و نکات آموزشی آزمون بعدی همین امروز به سایت www.kanoon.ir مراجعه نمایید.

forum.konkur.in

www.konkur.in

پدیدآورندگان آزمون

گزینشگران و ویراستاران

نام درس	گزینشگر	مسئول درس	ویراستار استاد	ویراستار دانشجو	مسئول درس مستندسازی
عربی زبان قرآن (۲)	مریم آقایاری	مریم آقایاری	درویشعلی ابراهیمی اسماعیل یونس‌پور	احسان کلاته‌عربی	لیلا ایزدی
ریاضی و آمار (۲)	ایمان چینی‌فروشان	ایمان چینی‌فروشان	محمد بحیرایی امیرحسین ابومحبوب	ـــــ	سمیه اسکندری
علوم و فنون ادبی (۲)	اعظم نوری‌نیا	اعظم نوری‌نیا	ـــــ	احسان کلاته‌عربی	الناز معتمدی
تاریخ (۲)	سجاد رضیان	سجاد رضیان	ـــــ	امیرحسین کاروین سارا معصوم‌زاده سیدمحمد مدنی دینانی	فاطمه فوقانی
جغرافیا (۲)	سجاد رضیان	سجاد رضیان	ـــــ	امیرحسین کاروین سارا معصوم‌زاده سیدمحمد مدنی دینانی	فاطمه فوقانی
جامعه‌شناسی (۲)	کوثر شاه‌حسینی	کوثر شاه‌حسینی	ـــــ	امیرحسین کاروین سیدمحمد مدنی دینانی	زهره قموشی
فلسفه	محمد آقاصالح	محمد آقاصالح	ـــــ	احسان کلاته عربی کوثر شاه‌حسینی سیدمحمد مدنی دینانی	زهره قموشی
روان‌شناسی	ریحانه خدابخشی	ریحانه خدابخشی	ـــــ	امیرمهدی افشار آیدا علی‌بخشی	زهره قموشی

طراحان:

عربی زبان قرآن (۲):
منیژه خسروی، محمود عاشوری‌دوجی، ولی‌الله نوروزی، مجید همایی

ریاضی و آمار (۲):
هادی پلاور، مهدیس حمزه‌ای، محمد حمیدی، علی حسینی‌نوه، امیر زراندوز، احسان غنی‌زاده، فرشید کریمی، امیر محمودیان

علوم و فنون ادبی (۲):
سعید جعفری، سیدعلیرضا علویان، افشین کیانی، محمد نورانی

تاریخ (۲):
سجاد رضیان، مهدی کاردان، علی‌محمد کریمی

جغرافیا (۲):
سجاد رضیان، علی‌محمد کریمی، مهدی کاردان

جامعه‌شناسی (۲):
کوثر شاه‌حسینی، آزاده میرزائی، سیدمحمد مدنی‌دینانی، بهروز یحیی

فلسفه:
محمد آقاصالح، محمد رضایی‌بقا، موسی سپاهی، فیروز نژادنجف، آشنا

روان‌شناسی:
امیرمهدی افشار، ریحانه خدابخشی، فاطمه صفری، آیدا علی‌بخشی

گروه فنی و تولید

مدیر گروه: لیلا فیروزی
حروف‌نگاری و صفحه‌آرایی: مهین علی‌محمدی جلالی
مدیر واحد مستندسازی و مطابقت با مصوبات: محیا اصفری
مسئول دفترچه مستندسازی: لیلا ایزدی
نظارت چاپ: سوران نعیمی

از شما خواهش می‌کنیم، از این آزمون و نتایج آن فقط برای تثبیت و تقویت روش‌های صحیح مطالعه و برای تصحیح روش‌های اشتباه خود بهره بگیرید. یعنی **به‌جنبه‌ی آموزشی و مشاوره‌ای آزمون بیش از جنبه‌ی سنجشی یا رقابتی آن توجه کنید.** اگر هم‌اکنون و در هر گام مسیر خود را تصحیح کنید، اشتباه کم‌تری مرتکب خواهید شد و با آرامش و اعتماد به نفس کار را تا پایان ادامه خواهید داد. لطفاً نظرات خود را با ما در میان بگذارید.

مدیر گروه پایهٔ یازدهم انسانی ـ لیلا فیروزی **leilaffirozii@gmail.com**

forum.konkur.in

www.konkur.in

هدف‌گذاری قبل از شروع هر درس در دفترچهٔ سؤال

لطفاً قبل از شروع پاسخ‌گویی به سؤال‌های درس **عربی زبان قرآن (۲)**، هدف‌گذاری چند از ۱۰ خود را بنویسید:
از هر ۱۰ سؤال به چند سؤال می‌توانید پاسخ صحیح بدهید؟
عملکرد شما در آزمون قبل چند از ۱۰ بوده است؟
هدف‌گذاری شما برای آزمون امروز چیست؟

چند از ۱۰ آزمون قبل	هدف‌گذاری چند از ۱۰ برای آزمون امروز

عربی زبان قرآن [۲]

ارحموا ثلاثةً / ترجمة الفعل المضارع (۲) / تمارین

درس ۶ / لا تقنَطوا / معانی الأفعال الناقصة

صفحهٔ ۷۷ تا ۹۷

وقت پیشنهادی: ۱۵ دقیقه

■ عیِّن الأصحّ و الأدقّ فی الجواب للتّرجمة أو التّعریب للعبارات التّالیة: (۱–۵)

۱- «رأیت فیه خصالاً جَعَلَتْنی خائباً لذلک قرّرت أن أردّه إلی قبیلته.»:

۱) در او ویژگی‌ای دیده می‌شد که مرا ناامید می‌کرد به‌این‌دلیل قرار گذاشتم که نزد قبیله‌اش بازگردد.

۲) در او ویژگی‌هایی دیدم که مرا ناامید کرده بود بنابراین تصمیم گرفتم او را به قبیله‌اش بازگردانم.

۳) در او یک ویژگی دیده شد که مرا از او ناامید کرد به این دلیل قرار گذاشته شد که نزد قبیله‌اش برگردانده شود.

۴) در او ویژگی‌هایی دیدم که مرا ناامید کرده بود بنابراین تصمیم گرفتم که به قبیله‌اش بازگردانده شود.

۲- عیّن الخطأ:

۱) ذو السَّعة یؤتی الآخرین من سعته نعماً لا تُحصی: توانمند از توانایی‌اش به دیگران نعمت‌هایی را می‌دهد که قابل شمارش نیستند.

۲) لم یطلق الأسری بعد الحرب ولکنّنا نَحمیهم حتّی الحریّة: اسیران بعد از جنگ رها نشدند ولی ما تا آزادی از آنان پشتیبانی می‌کنیم.

۳) لم یترک العمّال نشر التفرقة بین صفوف المسلمین: مزدوران گسترش تفرقه میان صف‌های مسلمانان را رها نکردند.

۴) لِنساعِدْ زملاءنا فی فهم الدّروس لینجحوا فی اِمتحانات نهایة السّنة: هم شاگردی‌هایمان را در فهم درس‌ها یاری می‌دهیم تا در امتحانات پایان سال موفق شوند.

۳- عیّن الصّحیح:

۱) أعرِف امرأة أُسرت فی الحرب المفروضة و أُستشهدت بشجاعة: زنی را می‌شناسم که در جنگ تحمیلی اسیر شده بود و با شجاعت به شهادت رسیده بود.

۲) کان لی شهادة فی الحاسوب لا أجد مهنة ترتبط بها: در رایانه مدرکی دارم که شغلی را که با آن مرتبط باشد، نمی‌یابم.

۳) ذهبت إلی متجرٍ فی السّوق لأشتری بطّاریة لجوّالی: به مغازه‌ای در بازار رفتم تا یک باتری برای تلفن‌همراهم بخرم.

۴) البناء خَرب فجأة ولکنّ البانی لم یُفتّش عمّن قصّر فی بناءه: ساختمان ناگهان ویران شد ولی سازنده به‌دنبال کسی که در ساختنش کوتاهی کرده بود، نمی‌گردد.

۴- عَیّن الصّحیحَ:

۱) لَم یَیأس الأسرَی مِن مساعَدَةِ المُواطِنینَ!: اسیران از کمک هم‌وطنان خود ناامید نمی‌شوند!

۲) اَلقُرآنُ یَکونُ مِصباحَ الهِدایَةِ لمُسلِمی العالَمِ!: قرآن چراغ هدایتی برای مسلمانان در جهان می‌باشد!

۳) لا تَخافوا مِن الشَّدائِد لِأنّ اللّهَ مَعَکُم!: از گرفتاری‌ها نمی‌ترسید؛ زیرا خداوند دائماً با شما است!

۴) کنتُ اُفَکِّرُ عَنِ الأصفیاءِ وَ خِصالِهِم!: در مورد برگزیده‌ها و ویژگی‌های آنان فکر می‌کردم!

سایت کنکور

forum.konkur.in

www.konkur.in

۵- «برادرکوچکترم دوست دارد که در آینده نقاش بزرگی بشود.»:

۱) یُحبّ أخی الأصغَرُ أن یَصیرَ رَسّاماً کبیراً فی القادِمِ!
۲) یُحبّ أخی الأصغر أن یَکونَ رَسّاماً کبیراً فی المستقبلِ!
۳) کانَ یُحبّ الأخ الصَّغیر أن یُصبحَ رسّاماً کبیراً فی القادِمِ!
۴) یُحبّ أخی الأصغَرُ أن یُصبِحَ الرسّامَ الکبیرَ فی القادِمِ!

۶- عیِّن الخطأ فی المتّضادات أو المترادفات:

۱) یُسری ≠ یَسار
۲) سَلام = صُلح
۳) مَسرور ≠ محزون
۴) أُسرَة = أهل

۷- عَیّن الخطأ عَن توضیح المفردات:

۱) اَلطَّباشیرُ: یُستَخدَمُ للکتابة عَلَی السَّبّورَةِ وَ مثلِها!
۲) الأعمَی: قادِرٌ عَلَی التَّکَلُّمِ وَ رؤیَةِ الأشیاءِ!
۳) الحِزام: آلةٌ یُغلِقُها السّائقون لِمحافظة أنفسهم.
۴) اَلـمَکروبُ: اَلّذی لَیسَ فَرحاً و حُزنُهُ کثیرٌ جِدّاً!

۸- عیِّن خبرالفعل الناقص فی‌العبارة التّالیة: «صارَ کلّ مکانٍ مملوءً بالأزهار الجمیلة.»

۱) مکان
۲) مملوء
۳) بالأزهار
۴) الجمیلة

۹- عیِّن عبارة یختلف فیها حرف «لِـ» عن البقیّة:

۱) بعثَ اللهُ النَّبیُّ لِیَهدی النّاس إلی الصّراطِ المُستَقیم!
۲) یَقرأ الطّالبُ المجدّ درسه جیّداً لِیَنْجَح فی الامتحانِ!
۳) ذهبتُ إلی متجر صدیقی لأشتَری حَقیبةَ السَّفر!
۴) قالَ الْمُدیر فی الإصْطفافِ الصّباحیِّ؛ لیستمعِ الطّلّاب کلامَ مُعَلّمهم!

۱۰- فی أیّ عبارة ماجاءَ فعلٌ مِن الأفعال النّاقصة؟

۱) الجنودُ کانوا واقفینَ للحراسة.
۲) ﴿یقولُ الکافِر یا لیتنی کنتُ تراباً﴾
۳) أصبَح الجوّ حارّاً جدّاً.
۴) یُکوّنُ الرجلُ مُستقبلاً ناجحاً لأُسرته.

forum.konkur.in

www.konkur.in

ریاضی و آمار [۲]

آمار

(شاخص‌های آماری، سری‌های زمانی)

صفحهٔ ۵۶ تا ۶۶

وقت پیشنهادی: ۲۵ دقیقه

هدف‌گذاری قبل از شروع هر درس در دفترچهٔ سؤال

لطفاً قبل از شروع پاسخ‌گویی به سؤال‌های درس **ریاضی و آمار (۲)**، هدف‌گذاری چند از ۱۰ خود را بنویسید:

از هر ۱۰ سؤال به چند سؤال می‌توانید پاسخ صحیح بدهید؟

عملکرد شما در آزمون قبل چند از ۱۰ بوده است؟

هدف‌گذاری شما برای آزمون امروز چیست؟

چند از ۱۰ آزمون قبل	هدف‌گذاری چند از ۱۰ برای آزمون امروز

۱۱- کدام گزینه نادرست است؟

۱) به مجموعهٔ داده‌هایی که در طی زمان با فواصل منظم گردآوری می‌شوند، سری زمانی می‌گویند.

۲) نمودار پراکنش نگاشت سری زمانی، داده‌ها را با پاره‌خط‌هایی در طول زمان به هم وصل می‌کند.

۳) تکرار یک داده در برخی زمان‌های یک نمودار سری زمانی را الگو می‌نامند.

۴) میزان بارش در هر ماه از سال سری زمانی به حساب می‌آید.

۱۲- اگر میزان فروش یک فروشگاه در ۵ سال متوالی برحسب میلیارد تومان به‌صورت زیر باشد، نمودار سری زمانی این داده‌ها شبیه کدام نمودار است؟

سال (x)	۱	۲	۳	۴	۵
فروش (y)	۱۷	۱۴	۲۰	۵	۶

۱)
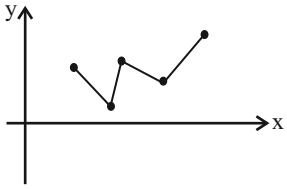

۲)
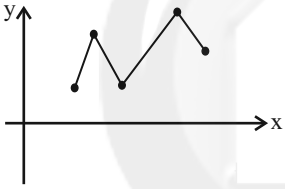

۳)
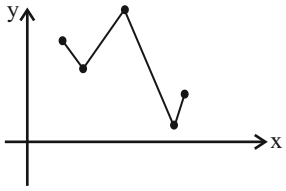

۴)
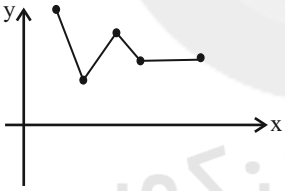

محل انجام محاسبات

سایت کنکور

forum.konkur.in

www.konkur.in

۱۳- کدام یک از نمودارهای زیر، نمودار سری زمانی متناوب است؟

۱) 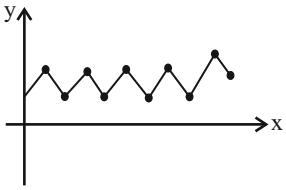

۲) 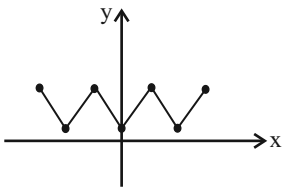

۳) 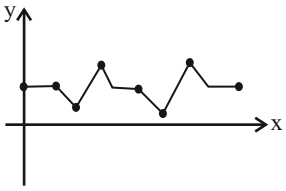

۴) 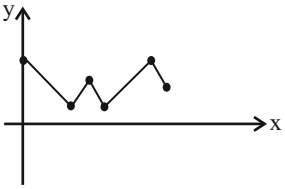

۱۴- در یک جامعه آماری، خط فقر به کمک میانگین برابر ۲ و به کمک میانه برابر ۳ میلیون تومان می‌باشد. تفاضل میانگین درآمدها از میانهٔ درآمدها برحسب میلیون تومان کدام است؟

۱) صفر ۲) ۱ ۳) ۲ ۴) ۴

۱۵- درآمد ماهانهٔ اعضای جامعه‌ای برحسب میلیون تومان به صورت ۲/۸، ۳/۵، ۰/۷، m، ۲/۴، ۰/۹، ۴/۹، ۱، n، ۱/۴، ۴/۲ است. حداکثر $m+n$ کدام باشد تا به روش میانه فقط یک نفر زیر خط فقر باشد؟

۱) ۲/۸ ۲) ۳/۶ ۳) ۲/۷ ۴) ۴/۸

۱۶- اگردرآمد افراد یک جامعه به‌صورت {۱/۱، ۹/۸، ۸/۱، ۷/۴، ۴/۳، ۳/۴، ۲/۲، ۶/۸، ۵/۲a، ۷/۱} و خط فقر بـه روش میـانگین برابـر ۲/۵ میلیون تومان باشد، خط فقر افراد این جامعه به روش میانه برحسب میلیون کدام است؟

۱) ۲/۵ ۲) ۵ ۳) ۱/۸۵ ۴) ۲/۷۵

۱۷- با توجه به داده‌های زیر چند درصد آن‌ها با روش میانه زیر خط فقر هستند؟

۴,۷,۷,۳,۱۲,۱۱,۱۷,۱۵,۱۴,۱۷,۱۴,۱۰,۹,۵

۱) ۲۳/۴۶ ۲) ۲۱/۴۲ ۳) ۲۰/۳۱ ۴) ۱۸/۴۲

۱۸- چه تعداد از موارد زیر در مورد شاخص سلامت (BMI) درست است؟

الف) مقدار BMI، متغیری کیفی و ترتیبی است.

ب) مقدار BMI، متغیری کمّی با مقیاس فاصله‌ای است.

ج) با جرم ثابت، هر چقدر قد افراد بلندتر باشد، BMI آن‌ها بیشتر است.

د) با قد ثابت، هر چقدر جرم افراد بیشتر باشد، BMI آن‌ها بیشتر است.

۱) ۱ ۲) ۲ ۳) ۳ ۴) ۴

forum.konkur.in

www.konkur.in

۱۹- فردی با قد ۱۹۰ سانتی‌متر اگر بخواهد نماتوپی برابر ۲۵ $(BMI = ۲۵)$ داشته باشد، باید جرم او چند کیلوگرم باشد؟

۱) ۹۰/۰۵ ۲) ۹۰/۲۵ ۳) ۹۰/۱۲ ۴) ۹۱/۲۵

۲۰- علی دارای قد ۱/۶ متر و جرم ۸۰ کیلوگرم است. اگر بعد از چند ماه با ثابت ماندن قد آن، توده بدنی او ۱۱/۲۵ واحد کاهش یابد، جرم فعلی علی کدام است؟

۱) ۵۲/۲ ۲) ۵۱/۲ ۳) ۵۳ ۴) ۵۱

۲۱- شاخص نرخ بیکاری در یک کشور، ۳۶ درصد است. اگر جمعیت فعال این کشور ۲۵ میلیون نفر باشد، نسبت تعداد بیکاران به شاغلین چقدر است؟

۱) $\frac{۳}{۴}$ ۲) $\frac{۴}{۳}$ ۳) $\frac{۱۶}{۹}$ ۴) $\frac{۹}{۱۶}$

۲۲- نرخ بیکاری در سال ۱۴۰۲برابر ۲۶ درصد است. روند تغییرات این نرخ حاکی از آن است که این شاخص نسبت به سال گذشته به اندازهٔ ۶ واحد (درصد) افزایش داشته است. اگر جمعیت فعال کشور در سال گذشته ۳۲ میلیون نفر باشد، تعداد بیکاران در سال گذشته چند نفر بوده است؟

۱) ۶۰۰,۰۰۰ نفر ۲) ۱,۹۲۰,۰۰۰ نفر ۳) ۸,۳۲۰,۰۰۰ نفر ۴) ۶,۴۰۰,۰۰۰ نفر

۲۳- اگر اختلاف درآمد فقیرترین و غنی‌ترین فرد یک جامعه خیلی زیاد باشد، کدام روش برای یافتن خط فقر معتبرتر و واقعی‌تر است؟

۱) نصف میانه ۲) نصف میانگین ۳) نصف واریانس ۴) نصف مد

۲۴- جامعه‌ای را به سه بخش تقسیم کرده‌ایم. خط فقر به روش میانگین در این سه بخش به‌ترتیب ۸۰۰ هزار تومان، ۱/۵ میلیون تومان و ۲/۵ میلیون تومان است. اگر جمعیت این سه بخش به‌ترتیب ۱۰، ۸ و ۷ نفر باشد، خط فقر به روش میانگین برای کل جامعه چند میلیون تومان است؟

۱) ۱/۵ ۲) ۱/۲ ۳) ۲ ۴) ۱

۲۵- روستایی دارای ۱۰۰۰ نفر جمعیت است که ۸۰ درصد آن‌ها بالای ۱۶ سال هستند و از بین این افراد، ۵۰ درصد شاغلند. اگر بخواهیم نرخ بیکاری نسبت به حالت اولیه حداقل به اندازهٔ ۳۰ واحد (درصد) کاهش یابد، حداقل چند شغل باید ایجاد شود؟

۱) ۲۴۰ ۲) ۱۶۰ ۳) ۱۸۰ ۴) ۲۵۰

forum.konkur.in

www.konkur.in

۲۶- اگر تورم قیمت مسکن بین سال‌های ۹۱ تا ۹۵، برابر با ۴۰ درصد بوده باشد و شاخص بهای مسکن در سال ۹۱ برابر ۱۵۰ باشد، اختلاف شاخص بهای مسکن در سال ۹۱ و ۹۵ کدام است؟

۱) ۶۰ ۲) ۵۰ ۳) ۷۰ ۴) ۴۰

۲۷- اگر شاخص بهای اتومبیل در سال ۱۴۰۱ برابر ۳۰۰ و در سال ۱۳۹۵ برابر ۱۰۰ باشد، تورم قیمت اتومبیل بین این دو سال چند درصد است؟

۱) ۱۰۰ ۲) ۱۹۷ ۳) ۲۰۰ ۴) ۲۴۵

۲۸-

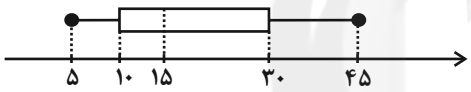

با توجه به نمودار جعبه‌ای زیر مقدار خط فقر به روش میانه کدام است؟ (اعداد برحسب میلیون تومان هستند.)

۱) ۲۰

۲) ۱۵

۳) ۱۲/۵

۴) ۷/۵

۲۹- در یک کتاب لاتین هر جمله به‌طور متوسط دارای ۱۲ کلمه است و ۲۰ درصد کلمات آن دشوار هستند. شاخص پایهٔ آموزش این کتاب کدام است؟

۱) ۹ ۲) ۱۰ ۳) ۱۱ ۴) ۱۲

۳۰- قد مبینا ۱۵۰ سانتی‌متر و جرمش ۷۵ کیلوگرم و قد ستاره ۱۶۰ سانتی‌متر و جرمش ۶۰ کیلوگرم است. اگر هر دو سن‌شان ۲۰ سال باشد، کدام یک از نظر شاخص سلامتی، جرم طبیعی داشته و در محدوده سلامت جرمی قرار دارد؟ (اگر شاخص تودهٔ بدنی شخص در محدودهٔ $19 \le BMI < 25$ باشد، جرم مطلوب دارد.)

۱) مبینا ۲) ستاره ۳) هر دو ۴) هیچ کدام

forum.konkur.in

www.konkur.in

هدف‌گذاری قبل از شروع هر درس در دفترچهٔ سؤال

لطفاً قبل از شروع پاسخ‌گویی به سؤال‌های درس **علوم و فنون ادبی (۲)**، هدف‌گذاری چند از ۱۰ خود را بنویسید:
از هر ۱۰ سؤال به چند سؤال می‌توانید پاسخ صحیح بدهید؟
عملکرد شما در آزمون قبل چند از ۱۰ بوده است؟
هدف‌گذاری شما برای آزمون امروز چیست؟

چند از ۱۰ آزمون قبل	هدف‌گذاری چند از ۱۰ برای آزمون امروز

علوم و فنون ادبی [۲]
پایه‌های آوایی همسان دولختی / کنایه
صفحهٔ ۸۸ تا ۱۰۷
وقت پیشنهادی: ۱۵ دقیقه

۳۱- مفاهیم کنایی «توقع داشتن ـ شتابان رفتن ـ کثرت ـ شاد شدن» به‌ترتیب، در ابیات کدام گزینه دیده می‌شود؟

الف) با ما خبر خاک کف پای تو گفتند / دامن بگرفت اشک به دندان و روان شد

ب) یوسف گل رسید و شد روشن / چشم نرگس به بوی پیرهنش

ج) چون تیر مدارید ز ما چشم اقامت / کز قامت خم گشته در آغوش کمانیم

د) عاشق بکشی به تیر غمزه / چندان که به دست چپ شماری

۱) الف ـ ج ـ ب ـ د ۲) ج ـ الف ـ د ـ ب ۳) ج ـ د ـ الف ـ ب ۴) الف ـ ب ـ ج ـ د

۳۲- مفهوم کنایی بخش مشخص‌شدهٔ کدام بیت در برابر آن نادرست آمده است؟

۱) آن‌جا که نور عارض او پرده برگرفت / تر دامنی بود که دم از صبحدم زند (آشکار شدن)

۲) سخن گفت و دامان گوهر فشاند / به نطقی که شه آستین برفشاند (اشک ریختن)

۳) سعدیا دم درکش ار دیوانه خوانندت که عشق / گرچه از صاحبدلی خیزد، به شیدایی کشد (سکوت کردن)

۴) هر چه در زیر چرخ، نیک و بَدند / خوشه‌چینان خرمن خردند (فقیران)

۳۳- به‌ترتیب، آرایه‌های «تشبیه فشرده ـ جناس ناهمسان ـ کنایه ـ تلمیح ـ استعارهٔ مکنیه» در ابیات کدام گزینه آمده است؟

الف) بگفتا دل ز مهرش کی کنی پاک / بگفت آنگه که باشم خفته در خاک

ب) نمیرم از این پس که من زنده‌ام / که تخم سخن را پراکنده‌ام

ج) من از آن حسن روزافزون که یوسف داشت دانستم / که عشق از پردهٔ عصمت برون آرد زلیخا را

د) هر دم از این باغ بری می‌رسد / تازه‌تر از تازه‌تری می‌رسد

هـ) اختیارم نیست چون گرداب در سرگشتگی / نبض موجم، در تپیدن بی‌قرار افتاده‌ام

۱) ب ـ د ـ ج ـ هـ ـ الف ۲) هـ ـ الف ـ د ـ ج ـ ب ۳) ب ـ د ـ الف ـ ج ـ هـ ۴) هـ ـ الف ـ ب ـ د ـ ج

۳۴- از کدام گزینه مفهوم کنایی «کار بیهوده کردن» یافت نمی‌شود؟

۱) خطا باشد چنان‌ها با چنین‌ها / به کرمان زیره بردن باشد این‌ها

۲) می‌کنی ز ابلهی و خود رایی / صبح تا شام باد پیمایی

۳) تن فرو ده آب در هاون مکوب / در قفس تا کی کنی باد ای پسر

۴) نتوان به قول زاهد بیهوده‌گوی شهر / برداشت دل ز شاهد پاکیره‌خوی خویش

۳۵- آرایهٔ مقابل تمام گزینه‌ها به‌جز گزینهٔ ... درست است.

۱) هر نسیمی که به من بوی خراسان آرد / چون دم عیسی در کالبدم جان آرد (تلمیح ـ تشبیه)

۲) ماه را زرد شود روی چو در وی نگری / روز را خیره شود چشم چو رخ بنمایی (تشبیه گسترده ـ استعاره)

۳) می‌خورد از جـام لعلش باده خون / می‌برد ز افعی زلفش موی موی (کنایه ـ استعاره)

۴) همت مردانه می‌خواهد گذشتن از جهان / یوسفی باید که بازار زلیخا بشکند (تلمیح ـ کنایه)

forum.konkur.in

www.konkur.in

۳۶- کدام یک از ابیات زیر وزن دو لختی ندارد؟

۱) با همه می‌رسد غمت قسمت بنده هم بده / خاص به دیگران مکن رحمت عام خویش را

۲) تیر تو افتاد دور جان من افگار کرد / بر هدف آمد ولی بر دل من کار کرد

۳) چهره برافروخته‌ای جان کسان سوخته‌ای / ماه کدامین فلکی شمع کدام انجمنی

۴) ای پیکر روحانی از زلف بنه دامی / در قید تعلق کش ارواح مجرّد را

۳۷- وزن کدام بیت دو لختی(دوری) است و می‌توان آن را به دو صورت دسته‌بندی هجایی کرد؟

۱) برگشت یار سرکشم بگذاشت عیش ناخوشم/ چون مجمری بر آتشم کز سر دخانم می‌رود

۲) تو جهان پاک داری نه وطن نه خاک داری/ چه شود اگر زمانی به جهان ما در آیی

۳) تو مست خواب نوشین تا بامداد و بر من/ شب‌ها رود که گویی هرگز سحر نباشد

۴) بستهٔ زلف اوست دل، ای دل از آن کیست او/ خستهٔ چشم اوست جان، مرهم جان کیست او

۳۸- بیت «مست است از آن باده با قامت خم داده/ این چرخ بر این بالا ناقوس صلا کوبد» با کدام گزینه هم‌وزن نیست؟

۱) ای عاشق پنهانی آن یار قرینت باد / ای طالب بالایی بالات مبارک باد

۲) ور سخت شود بندش در خون بزند نقبی / عمری برود در خون موییش نیالاید

۳) دل‌ها به خروش آید چون زلف برافشاند/ جان‌ها به سجود آید چون پرده براندازد

۴) بیا و بزم سلطان بین ز جرعه خاک خندان بین /که یاغی رفت و از نصرت نسیم مشک‌بیز آمد

۳۹- کدام گزینه با نشانه‌های هجایی «-U-/-UU-//-U-/-UU-» همخوان نیست؟

۱) نرگس دستان گرش دست دل از حیله برد / هرچه کند چشم او ور ببرد جان خوش است

۲) جان که فرو شد به عشق زندهٔ جاوید گشت / دل که بدانست حال ماتم جان درگرفت

۳) دل به امید وصل تو باد به دست می‌رود / جان ز شراب شوق تو باده‌پرست می‌رود

۴) تا تو تویی عاشقی از تو نیاید درست/ خویش بباید فروخت عشق بباید خرید

۴۰- مفهوم مقابل کدام بیت درست است؟

۱) جهان را سر به سر آیینه می‌دان / به هر یک ذرّه‌ای صد مهر تابان (بازتاب خورشید در طبیعت)

۲) ای که پنجاه رفت و در خوابی / مگر این پنج روز دریابی (سریع گذشتن عمر)

۳) غمناک نباید بود، از طعن حسود ای دل / شاید که چو وابینی، خیر تو در این باشد (عدو شود سبب خیر)

۴) بگفتا دل ز مهرش کی کنی پاک / بگفت آنگه که باشم خفته در خاک (سرزنش عاشقان)

forum.konkur.in

www.konkur.in

هدف‌گذاری قبل از شروع هر درس در دفترچهٔ سؤال

لطفاً قبل از شروع پاسخ‌گویی به سؤال‌های درس **تاریخ (۲)**، هدف‌گذاری چند از ۱۰ خود را بنویسید:
از هر ۱۰ سؤال به چند سؤال می‌توانید پاسخ صحیح بدهید؟
عملکرد شما در آزمون قبل چند از ۱۰ بوده است؟
هدف‌گذاری شما برای آزمون امروز چیست؟

چند از ۱۰ آزمون قبل	هدف‌گذاری چند از ۱۰ برای آزمون امروز

تاریخ [۲]

ایران؛ از ورود اسلام تا پایان صفویه / اروپا در قرون وسطا و عصر جدید

(تحولات سیاسی و اقتصادی ایران در دورهٔ صفوی، فرهنگ و تمدن در عصر صفوی، قرون وسطا)

صفحهٔ ۱۳۵ تا ۱۷۲

وقت پیشنهادی: ۱۰ دقیقه

۴۱- کدام گزینهٔ زیر عبارت تاریخی مورد نظر را کامل می‌کند؟

«طریقت صفوی که در دورهٔ ..... شکل گرفت به‌تدریج در سرتاسر ایران و ..... گسترش یافت و مریدان بسیاری را به‌ویژه از میان قبایل..... جذب کرد.»

۱) ایلخانان ـ آسیای میانه ـ عرب
۲) تیموریان ـ آسیای صغیر ـ عرب
۳) ایلخانان ـ آسیای صغیر ـ ترک
۴) تیموریان ـ آسیای میانه ـ ترک

۴۲- چه چیزی تجربهٔ مفید و مناسبی برای صفویان در راه کسب قدرت سیاسی ایجاد کرد؟

۱) درگیری با امپراتوری عثمانی در غرب و ازبکان در شرق
۲) درگیری و رقابت سیاسی و دشمنی با حاکمان قراقویونلو و آق‌قویونلو
۳) درگیری با بازماندگان تیموریان و ازبکان در شرق
۴) درگیری با بزرگان، مشایخ و طوایف مختلف قزلباش

۴۳- چرا تأسیس حکومت صفوی از منظر روابط خارجی، نقطهٔ عطفی در تاریخ ایران اسلامی به شمار می‌آید و دولت صفوی و گورکانیان هند بر سر چه مسئله‌ای با یکدیگر اختلاف داشتند؟

۱) چون تنها دورانی بود که کشورهای اروپایی به هیچ عنوان قدرت استثمار ایران را نداشتند. ـ هرات
۲) چون هم‌زمان با پیشرفت‌های صنعتی و علمی کشورهای اروپایی بود. ـ هرات
۳) زیرا قبل از آن هرگز شاهد چنین دیپلماسی فعالی در عرصهٔ بین‌الملل نبودیم. ـ قندهار
۴) چون در آن زمان کشورهای اروپایی پیش از زمان‌های دیگر به دنبال رابطه با ایران بودند. ـ قندهار

۴۴- کدام عبارت در مورد وضعیت علوم رایج در عصر صفوی نادرست است و کدام یک از شعرای زیر جزو شاعران شاخص عصر صفوی نیست؟

۱) برخی از متون کهن پزشکی مانند قانون ابن‌سینا و برخی متون قدیمی ریاضی و نجوم در مدارس تدریس می‌شد. ـ وحشی بافقی
۲) نجوم و ستاره‌شناسی با خرافات آمیخته شد و اعتقاد به سعد و نحس در میان عام و خاص رایج بود. ـ صائب تبریزی
۳) در عصر صفوی علوم تجربی و ریاضیات در ایران رو به افول گذاشت. ـ محتشم کاشانی
۴) شعر و ادبیات در دورهٔ صفوی با دوران افول خود مواجه شد. ـ کلیم کاشانی

۴۵- کدام گزینه دربارهٔ مسجد جامع عباسی در اصفهان درست است؟

۱) این مسجد به‌عنوان نماد قدرت سیاسی بر میدان نقش جهان اشراف دارد.
۲) این مسجد به لحاظ وسعت و ابعاد، کوچک است اما از نظر فنی، معماری و زیباشناسی از آثار بی‌نظیر معماری ایران به‌شمار می‌رود.
۳) این مسجد در عهد شاه‌عباس به عنوان بخشی از مجموعهٔ میدان نقش جهان طراحی و ساخته شد.
۴) این مسجد بین میدان نقش جهان و بازار و مراکز پررفت و آمد شهر ارتباط برقرار می‌کرد.

forum.konkur.in

www.konkur.in

۴۶- همهٔ گزینه‌ها دربارهٔ مکتب نقاشی تبریز درست است؛ به‌جز:

۱) این مکتب را کمال‌الدین بهزاد و شاگردانش در زمان شاه اسماعیل صفوی پایه‌گذاری کردند.

۲) این مکتب را کمال‌الدین بهزاد با خلق آثار بی‌نظیر و ترکیب مکتب هرات با عناصر جدید پایه‌گذاری کرد.

۳) یکی از شاهکارهای این مکتب، کتابت و تصویرگری شاهنامه‌ای بود که در زمان شاه تهماسب به پایان رسید.

۴) مکتب نقاشی تبریز در دورهٔ شاه عباس در قزوین و اصفهان به اوج و شکوفایی رسید.

۴۷- فرش اردبیل به سفارش چه کسی و برای چه منظوری و توسط هنرمندان چه شهری بافته شده است؟

۱) شاه اسماعیل ـ پیشکش به مقبرهٔ شیخ صفی‌الدین ـ تبریز
۲) شاه تهماسب ـ پیشکش به مقبرهٔ شیخ صفی‌الدین ـ کاشان
۳) شاه عباس ـ استفاده در مسجد جامع عباسی ـ تبریز
۴) شاه سلطان حسین ـ استفاده در کاخ عالی‌قاپو ـ کاشان

۴۸- کدام یک از گزینه‌های زیر پیامد حملهٔ ژرمن‌ها به امپراتوری روم غربی نمی‌باشد؟

۱) رکود تجارت و گسترش روستانشینی
۲) انحطاط شهرهای تجاری اروپای شرقی
۳) تعطیلی مدارس و از رونق افتادن تعلیم و تربیت
۴) رها کردن بازرگانی و صنعتگری

۴۹- چه تعداد از موارد زیر درست می‌باشد؟

- فرانک‌ها با تصرف سرزمین گل، حکومت خود را بنیان نهادند.

- فرانک‌ها به دین مسیحیت گرویدند.

- فرانک‌ها با کلیسای قسطنطنیه متحد شدند.

- پادشاهی فرانک‌ها در زمان شارلمانی به اوج قدرت رسید.

۱) ۴ ۲) ۲ ۳) ۱ ۴) ۳

۵۰- پاسخ صحیح سؤالات زیر در کدام گزینه قرار دارد؟

الف) امپراتوری بیزانس در چه تاریخی و توسط چه کسی متلاشی شد؟

ب) آخرین پایگاه صلیبیان در چه منطقه‌ای قرار داشت؟

ج) نخستین مراکز آموزش‌های اروپایی کدام مدارس را شامل می‌شد؟

۱) قرن نهم قمری، توسط ترکان عثمانی ـ فلسطین ـ اقتصاد و طب

۲) قرن هشتم قمری، توسط سلجوقیان ـ مصر ـ حقوق و فلسفه

۳) قرن پانزدهم میلادی، توسط ترکان عثمانی ـ شام ـ حقوق و طب

۴) قرن چهاردهم میلادی، توسط ترکان عثمانی ـ مصر ـ طب و فلسفه

forum.konkur.in

www.konkur.in

جغرافیا [۲]

نواحی سیاسی

(کشور، یک نامیهٔ سیاسی، ژئوپلیتیک)

صفحهٔ ۱۲۷ تا ۱۵۲

وقت پیشنهادی: ۱۰ دقیقه

هدف‌گذاری قبل از شروع هر درس در دفترچهٔ سؤال

لطفاً قبل از شروع پاسخ‌گویی به سؤال‌های درس **جغرافیا (۲)**، هدف‌گذاری چند از ۱۰ خود را بنویسید:

از هر ۱۰ سؤال به چند سؤال می‌توانید پاسخ صحیح بدهید؟

عملکرد شما در آزمون قبل چند از ۱۰ بوده است؟

هدف‌گذاری شما برای آزمون امروز چیست؟

چند از ۱۰ آزمون قبل	هدف‌گذاری چند از ۱۰ برای آزمون امروز

۵۱- به کدام دلیل، امروزه مرزهای کشورها ارزش حقوقی و بین‌المللی دارند؟

۱) چون محدوده‌های کشورهای هم‌مرز در اسناد سازمان ملل متحد ثبت می‌شود.

۲) چون مهم‌ترین عامل تشخیص و جدایی کشورها از یکدیگرند.

۳) چون فضا و قلمرو جغرافیایی یک کشور را تعیین می‌کنند.

۴) چون کشورها برای تعیین خطوط مرزی مذاکره می‌کنند و به توافق می‌رسند.

۵۲- در رودهای قابل کشتیرانی چرا تالوگ بهترین خط مرزی است؟

۱) چون از وسط رودخانه می‌گذرد.

۲) چون عمیق‌ترین نقطهٔ رودخانه است.

۳) چون هر دو کشور حق کشتیرانی در دو طرف آن را دارند.

۴) چون خط مبنا در رودخانه‌های قابل کشتیرانی معین می‌شوند.

۵۳- عوامل مختلفی در انتخاب یک مکان به عنوان پایتخت مؤثرند، کدام مورد جزو آن‌ها نیست؟ و پایتخت برزیل از کدام شهر به برازیلیا منتقل شد؟

۱) داشتن قابلیت‌های محیطی مناسب ـ سائوپائولو

۲) حاشیهٔ جمعیت نسبی ـ ریو دو ژانیرو

۳) داشتن قابلیت دفاعی مناسب و دور بودن از مرزها ـ ریو دو ژانیرو

۴) در تقاطع راه‌های ارتباطی قرار داشتن ـ سائوپائولو

۵۴- به‌ترتیب، کدام گزینه دربارهٔ مفاهیم زیر صحیح می‌باشد؟

الف) عنصر بنیادین یک کشور که به دلیل اشتراکات هویتی با یکدیگر احساس هم بستگی دارند.

ب) نظام مدیریت کشورند و انواع مختلفی دارند.

پ) نوعی نظام سیاسی که در آن حکومت مرکزی نقش هماهنگ کننده و ارتباط دهندهٔ ایالت‌ها را برعهده دارد.

۱) حکومت ـ ملت ـ نظام سیاسی یکپارچه

۲) ملت ـ حکومت ـ نظام سیاسی فدرال

۳) سرزمین ـ نظام سیاسی ـ نظام سیاسی ناحیه‌ای

۴) ملت ـ نظام سیاسی ـ نظام سیاسی فدرال

۵۵- در کدام نظام سیاسی، حفظ همبستگی و وحدت ملی در شرایط بحرانی آسان‌تر است و کانادا از نظر الگوی مدیریت سیاسی فضا چگونه است؟

۱) تک ساخت ـ فدرال

۲) ترکیبی ـ ناحیه‌ای و ترکیبی

۳) ترکیبی ـ فدرال

۴) تک ساخت ـ ناحیه‌ای و ترکیبی

forum.konkur.in

www.konkur.in

۵۶- کدام گزینه به‌ترتیب، پاسخ صحیح سؤالات زیر می‌باشد؟

الف) «سَمَن، NGO» مربوط به چه چیزی می‌باشد؟

ب) جوهرهٔ ژئوپلیتیک را چه چیزی تشکیل می‌دهد؟

۱) الف) سازمان‌های مردم نهاد و غیرحکومتی ـ ب) قدرت
۲) الف) سازمان‌های مردم نهاد و غیرحکومتی ـ ب) سیاست
۳) الف) نهادهای اقتصادی و تجاری بین‌المللی ـ ب) قدرت
۴) الف) نهادهای اقتصادی و تجاری بین‌المللی ـ ب) سیاست

۵۷- برخی معتقدند نظریهٔ هارتلند در سیاست‌های جنگ‌طلبانهٔ آلمان، هجوم این کشور به کشورهای مجاور و ..... بی‌تأثیر نبوده است و عبارت «موقعیت یک کشور در مجاورت یک دولت قوی یا ضعیف، بر سیاست و قدرت آن تأثیر می‌گذارد.» گفتهٔ چه کسی می‌باشد؟

۱) انقلاب صنعتی ـ مکیندر
۲) بروز جنگ‌های جهانی اول و دوم ـ راتزل
۳) انقلاب صنعتی ـ راتزل
۴) بروز جنگ‌های جهانی اول و دوم ـ مکیندر

۵۸- هر کدام از موارد زیر مربوط به کدام یک از شروط آلفرد ماهان برای تبدیل شدن یک کشور به یک قدرت دریایی است؟

الف) داشتن سواحل مناسب و دارای پناهگاه برای ایجاد بندرگاه

ب) طول سواحل یک کشور و دسترسی به آب‌های آزاد

ج) مجاورت کشور با یک یا چند دریا برای حمل و نقل و کنترل راه‌های آبی مهم

۱) وضعیت طبیعی سواحل ـ گسترش سواحل ـ موقعیت جغرافیایی
۲) وضعیت طبیعی سواحل ـ موقعیت جغرافیایی ـ خط‌مشی سیاست و حکومت
۳) گسترش سواحل ـ موقعیت جغرافیایی ـ خط‌مشی سیاست و حکومت
۴) گسترش سواحل ـ گسترش سواحل ـ موقعیت جغرافیایی

۵۹- کشورهای «نروژ، تایلند، شیلی، لسوتو» به‌ترتیب به چه شکلی هستند؟

۱) طویل ـ چندتکه ـ محاطی ـ جمع و جور
۲) جمع و جور ـ چند تکه ـ محاطی ـ محاطی
۳) طویل ـ دنباله‌دار ـ طویل ـ محاطی
۴) جمع و جور ـ دنباله‌دار ـ طویل ـ جمع و جور

۶۰- کدام گزینه دربارهٔ منطقهٔ ژئوپلیتیکی نادرست است؟

۱) بخشی از سطح زمین یا تعدادی کشور هم‌جوار که به دلیل داشتن ارزش‌های جغرافیایی، بازیگران سیاسی آن با یکدیگر کنش و واکنش دارند.

۲) تعامل آن‌ها در زمینهٔ مذاکره، همکاری و هم‌بستگی یا رقابت و کشمکش و جنگ است.

۳) سه عامل جغرافیا، سیاست و جمعیت در آن حائز اهمیت است.

۴) خلیج‌فارس، اتحادیهٔ اروپا، دریای خزر و قفقاز از مناطق ژئوپلیتیکی جهان امروز به‌شمار می‌روند.

forum.konkur.in

www.konkur.in

جامعه‌شناسی [۲]
بیداری اسلامی و جهان جدید
(سرآغاز بیداری اسلامی، انقلاب اسلامی ایران، نقطهٔ عطف بیداری اسلامی)
صفحهٔ ۱۰۵ تا ۱۲۲
وقت پیشنهادی: ۱۵ دقیقه

هدف‌گذاری قبل از شروع هر درس در دفترچهٔ سؤال

لطفاً قبل از شروع پاسخ‌گویی به سؤال‌های درس **جامعه‌شناسی (۲)**، هدف‌گذاری چند از ۱۰ خود را بنویسید:
از هر ۱۰ سؤال به چند سؤال می‌توانید پاسخ صحیح بدهید؟
عملکرد شما در آزمون قبل چند از ۱۰ بوده است؟
هدف‌گذاری شما برای آزمون امروز چیست؟

چند از ۱۰ آزمون قبل	هدف‌گذاری چند از ۱۰ برای آزمون امروز

۶۱- به‌ترتیب، هر یک از عبارت‌های زیر مربوط به کدام مورد از جدول می‌باشد؟

- معلول شفاف بودن سرآغاز یک پدیدهٔ اجتماعی
- وجوه نظامی، سیاسی، اقتصادی و فناورانهٔ جهان غرب
- قدرت‌های سیاسی جهان اسلام در زمان مواجههٔ اولیهٔ با غرب متجدد

الف) استبدادهای قومی و قبیله‌ای
ب) مرعوب و شیفته ساختن دولت‌مردان اسلامی
ج) وجود اطلاعات قابل توجه
د) لایه‌های سطحی و ظاهری
هـ) هیجان‌انگیزترین لحظهٔ آن

۱) هـ ـ ب ـ د ۲) هـ ـ الف ـ ب ۳) ج ـ د ـ الف ۴) ج ـ الف ـ د

۶۲- کدام یک از گزینه‌های زیر، از ویژگی‌های منورالفکران غرب‌گرا نمی‌باشد؟

۱) با کمک دولت‌های استعمارگر از موفقیت بیدارگران اسلامی جلوگیری می‌کردند.
۲) خواستار اصلاح رفتار دولت‌ها در کشورهای اسلامی بودند.
۳) به شیوهٔ برخورد دولت‌های اسلامی در برابر غرب توجه می‌کردند.
۴) مفهوم امت و ملت اسلامی برای آن‌ها بی‌معنا بود.

۶۳- صحیح یا غلط بودن عبارت‌های زیر، در کدام گزینه به‌درستی بیان شده است؟

الف) لژ آدمیت و لژ بیداری ایرانیان از اولین لژهایی بود که نخستین بیدارگران اسلامی در ایران تأسیس کردند.
ب) قدرت حاکمان سکولار در کشورهای مسلمان، ریشه در اعتقادات و پیشینهٔ تاریخی این کشورها داشت.
پ) اعتراض روشنفکران چپ به روشنفکران نسل اول، به‌دلیل گریز آن‌ها از اسلام یا اسلام‌ستیزی آنان نبود.
ت) منورالفکران غرب‌گرا، بیداری را در عبور از فرهنگ اسلامی و پیوستن به فرهنگ غرب معنا می‌کردند.

۱) غ ـ ص ـ غ ـ ص ۲) غ ـ غ ـ ص ـ ص ۳) ص ـ غ ـ ص ـ غ ۴) ص ـ ص ـ غ ـ غ

۶۴- چند مورد از جملات زیر، صحیح نمی‌باشند؟

- اصلاحات سید جمال‌الدین اسدآبادی، نمونه‌ایی از حرکت‌های نخستین بیدارگران اسلامی در ایران است.
- فقاهت و عدالت که دو عنصر برتر در فرهنگ اسلامی هستند، اغلب در حاشیهٔ مناسبات قدرت‌های استعماری باقی‌مانده بودند.
- دولت‌های کشورهای مسلمان، به میزان دوری از سنت‌های دینی و اسلامی، آسیب‌پذیری بیشتری در برابر کشورهای غربی پیدا می‌کردند.
- عالمان دینی، اغلب براساس ضرورت حفظ امنیت با غرب متجدد تعامل می‌کردند.

۱) ۴ ۲) ۳ ۳) ۲ ۴) ۱

۶۵- منظور از روشنفکری التقاطی چپ در کشورهای اسلامی چیست و این اندیشه تا چه زمانی در کشورهای اسلامی دارای جاذبه بود و پس از آن به چه گرایشی روی آوردند؟

۱) بیان اندیشه‌های روشنفکرانه در پوشش دینی ـ فروپاشی بلوک شرق ـ اندیشه‌های لیبرالیستی غربی
۲) بیان اندیشه‌های روشنفکرانه در مخالفت با دین ـ انقلاب اسلامی ایران ـ اندیشه‌های سکولار غربی
۳) بیان اندیشه‌های روشنفکرانه در مخالفت با دین ـ فروپاشی بلوک شرق ـ اندیشه‌های سکولار غربی
۴) بیان اندیشه‌های روشنفکرانه در پوشش دینی ـ انقلاب اسلامی ایران ـ اندیشه‌های لیبرالیستی غربی

forum.konkur.in

www.konkur.in

۶۶- کدام گزینه جاهای خالی زیر را به‌درستی کامل می‌کند؟

- تعامل عالمان شیعی با قاجار، براساس ... بود.

- منظور از واجبات نظامیه ... است.

- جنبش ... توسط نخستین بیدارگران اسلامی در ایران شکل گرفت.

۱) فعالیت رقابت‌آمیز ـ امور مربوط به مسائل نظامی و دفاعی ـ مشروطه

۲) مقاومت منفی ـ امور مربوط به بقای زندگی اجتماعی ـ تنباکو

۳) فعالیت رقابت‌آمیز ـ امور مربوط به بقای زندگی اجتماعی ـ مشروطه

۴) مقاومت منفی ـ امور مربوط به مسائل نظامی و دفاعی ـ تنباکو

۶۷- کدام گزینه به‌ترتیب، منظور عالمان مسلمان و منورالفکران از مشروطه را به‌درستی بیان می‌کند؟

۱) شکل‌گیری قوانین بر مدار اراده و خواست بشر ـ نوعی از حاکمیت سکولار نظیر حاکمیت دولت انگلستان

۲) اصلاح رفتار در جهت اصلاح ساختار ـ نوعی از حاکمیت براساس اندیشه‌های ملی‌گرایانه

۳) تشکیل مجلسی برای تنظیم قوانین بر مدار احکام شریعت الهی ـ نوعی از حاکمیت بر اساس اندیشه‌های ملی‌گرایانه

۴) مشروط کردن حاکمیت به احکام عادلانهٔ الهی ـ نوعی از حاکمیت سکولار نظیر حاکمیت دولت انگلستان

۶۸- به‌ترتیب، پاسخ صحیح سؤالات زیر کدام است؟

- چرا جنبش عدالتخانه یک انقلاب اجتماعی بود؟

- کدام‌یک نمونه‌ای تاریخی از مقاومت منفی است؟

- آخرین انقلاب قرن بیستم کدام است؟

۱) حاکمیت را از مدار استبداد به مدار عدالت منتقل می‌کرد. ـ رساله‌های جهادیه ـ انقلاب مشروطه

۲) ساختار سیاسی جامعه را تغییر می‌داد. ـ رساله‌های جهادیه ـ انقلاب اسلامی ایران

۳) حاکمیت را از مدار استبداد به مدار عدالت منتقل می‌کرد. ـ انقلاب مشروطه ـ انقلاب اسلامی ایران

۴) ساختار سیاسی جامعه را تغییر می‌داد. ـ انقلاب مشروطه ـ انقلاب مشروطه

۶۹- پاسخ درست پرسش‌های زیر کدام است؟ (به‌ترتیب)

الف) هدف از جنبش عدالتخانه چه بود؟

ب) در نتیجهٔ حاکمیت منورالفکران در ایران، چه اتفاقی رخ داد؟

ج) موضع مقاومت منفی، تا چه زمانی ادامه پیدا کرد؟

۱) اصلاح رفتار پادشاه ـ استبداد استعماری رضاخان ـ پایان انقلاب اسلامی

۲) تأسیس مجلس بر بنیاد قوانین الهی ـ استبداد استعماری رضاخان ـ شروع انقلاب اسلامی

۳) اصلاح رفتار پادشاه ـ حضور قدرت‌های استعماری ـ شروع انقلاب اسلامی

۴) تأسیس مجلس بر بنیاد قوانین الهی ـ حضور قدرت‌های استعماری ـ پایان انقلاب اسلامی

۷۰- کدام عبارات، از ویژگی‌های انقلاب‌های آزادی‌بخش می‌باشند؟

الف) در قطع وابستگی اقتصادی و فرهنگی، توفیقی نداشتند.

ب) اغلب مورد حمایت بلوک غرب بودند.

پ) در چارچوب نظریه‌ها و مکاتب چپ شکل می‌گرفتند.

ت) جهت‌گیری ضد آمریکایی و ضد صهیونیستی داشتند.

۱) الف ـ ب ۲) ب ـ پ ۳) الف ـ پ ۴) پ ـ ت

forum.konkur.in

www.konkur.in

هدف‌گذاری قبل از شروع هر درس در دفترچهٔ سؤال

لطفاً قبل از شروع پاسخ‌گویی به سؤال‌های درس **فلسفه**، هدف‌گذاری چند از ۱۰ خود را بنویسید:
از هر ۱۰ سؤال به چند سؤال می‌توانید پاسخ صحیح بدهید؟
عملکرد شما در آزمون قبل چند از ۱۰ بوده است؟
هدف‌گذاری شما برای آزمون امروز چیست؟

چند از ۱۰ آزمون قبل	هدف‌گذاری چند از ۱۰ برای آزمون امروز

فلسفه
چیستی انسان (۲)، انسان، موجود اخلاق‌گرا
صفحهٔ ۷۶ تا ۹۳
وقت پیشنهادی: ۱۵ دقیقه

۷۱- دربارهٔ حقیقت نفس از دیدگاه شیخ اشراق کدام مورد به‌درستی بیان شده است؟

۱) او با بهره‌مندی از الهامات و اشراقات معنوی خود تمام حقایق را از طریق شهود درونی به‌دست می‌آورد.

۲) به جز خداوند، هر چیزی که هست و نیست، چون کامل نیست، وجود خود را از خداوند می‌گیرد.

۳) با این‌که نفس انسان از مشرق دور شده است اما متعلق به مشرق است و می‌تواند با کسب شایستگی به کمال برسد.

۴) جسم همان جنبهٔ ظلمانی انسان است اما با کسب نورانیت بیشتر، می‌تواند حقایق هستی را بهتر رؤیت کند.

۷۲- در خصوص دیدگاه فیلسوفان مسلمان دربارهٔ حقیقت انسان کدام تعبیر صحیح است؟

۱) این‌که خداوند آسمان‌ها و زمین را برای انسان آفرید سبب ارزشمندی انسان شد و مسجود فرشتگان گردید.

۲) تأکید می‌کردند که در همان حال که برای انسان ویژگی‌هایی متعالی و ارزشمند قائل هستند، می‌توان او را به موجودی صرفاً زمینی توصیف کرد.

۳) از عوامل عقیده به نفس مجرد را عارفانی می‌دانستند که مراتب هستی را شهود می‌کردند.

۴) چون همگی عارفانی بودند که مراتب مجرد هستی را شهود می‌کردند، چنین شهودی را در توان بدن مادی انسان نمی‌دانستند.

۷۳- مقصود از «عقل عملی» در کلام فلاسفهٔ اسلامی و یونان باستان چیست؟

۱) سودمند دانستن هرگزاره‌ای که در عمل انسان سودمند باشد.

۲) تشخیص رفتارهای خوب و بد انسان

۳) اصالت دادن به رفتار انسان

۴) مصلحت عمل یا پراگماتیسم

۷۴- نظر ابن‌سینا، سهرودی و ملاصدرا درکدام مورد با یکدیگر متفاوت است؟

۱) بی‌قراری روح در رسیدن به جایگاه اصلی‌اش
۲) جایگاه بُعد جسمانی
۳) جنس روح انسان
۴) ظرفیت بی‌نهایت روح انسان

۷۵- برمبنای انسان‌شناسی صدرایی، کدام عبارت درست است؟

۱) مراحل تکاملی انسان، در طبیعت به پایان می‌رسد.
۲) روح نتیجهٔ رشد و تکامل جسم و بدن است.
۳) انسان ضرورتاً در حال طی مسیر تکاملی خود به سوی خدا است.
۴) روح و بدن وحدتی حقیقی دارند، به‌گونه‌ای که روح درون بدن است.

سایت کنکور

forum.konkur.in

www.konkur.in

۷۶- کدام سؤال قابل طرح در فلسفهٔ اخلاق است؟

۱) آیا ترور، عملی اخلاقی یا ضداخلاقی است؟

۲) بایدها و نبایدهای اخلاقی یک جامعه کدام‌اند؟

۳) تأثیر رعایت اخلاق در زندگی فردی و اجتماعی چیست؟

۴) وجه تمایز افعال طبیعی و اخلاقی چیست؟

۷۷- شاگرد افلاطون چه کسی است و چه نظری دربارهٔ سعادت و نیک‌بختی دارد؟

۱) سقراط ـ اگر انسان به اعتدال در قوا برسد، به سعادت می‌رسد.

۲) ارسطو ـ اگر انسان به اعتدال در قوا برسد، به سعادت می‌رسد.

۳) سقراط ـ اگر افعال انسان در جهت شقاوت نباشد به سعادت دست می‌یابد.

۴) ارسطو ـ اگر افعال انسان در جهت شقاوت نباشد به سعادت دست می‌یابد.

۷۸- کدام عبارت درست است؟

۱) از نظر کانت معیار فعل اخلاقی، نهفته در نیت انجام‌دهندهٔ آن است نه تأثیر آن بر زندگی.

۲) فیلسوفان طبیعت‌گرا و کانت در مورد فعل اخلاقی به نتایج کاملاً متفاوت از یکدیگر رسیده‌اند.

۳) هرکاری که سبب منفعت انسان شود از نظر کانت فعل طبیعی است.

۴) ماتریالیست‌ها ریشه‌های فعل اخلاقی را در سعادت زندگی اجتماعی جست‌وجو می‌کنند.

۷۹- کدام عبارت به نظریهٔ افلاطون دربارهٔ معیار فضیلت مربوط می‌شود؟

۱) فضیلت مساوی با سعادت است.

۲) آن‌چه که باعث سعادت آدمی شود.

۳) فعل اخلاقی نتیجهٔ سعادتمندی انسان است.

۴) کاری که برای رسیدن به سعادت انجام شود.

۸۰- معیار فعل اخلاقی از نظر کانت کدام است؟

۱) هر گاه انسان کار نیکی را برای رسیدن به سعادت انجام دهد.

۲) هدف انسان از دوری از رذائل، رسیدن به فضیلت باشد.

۳) آن‌چه را برای خود می‌پسندد برای دیگران هم بپسندد.

۴) عملی را فقط بدان جهت که وجدان به آن دعوت می‌کند، انجام دهد.

forum.konkur.in

www.konkur.in

سؤالات آشنا

پاسخ دادن به این سؤالات اجباری است و در تراز کل شما تأثیر دارد.

۸۱- کدام عبارت در مورد دیدگاه ابن‌سینا درباره نفس نادرست است؟

۱) دیدگاه ابن‌سینا دربارهٔ نفس در ادامهٔ سنت ارسطویی مطرح شده است.

۲) روح از نظر ابن‌سینا، جزء موجودات جهان مادی قرار نمی‌گیرد.

۳) علت اصلی پیدایش روح در انسان این است که انسان صاحب تمام اندام‌های بدنی شود.

۴) کسب دانش توسط روح و بعد مجرد آدمی صورت می‌گیرد.

۸۲- روش کسب حقایق و شیوهٔ بیان آن‌ها برای سهروردی چگونه بود؟

۱) قرآن و مفاهیم معنوی ـ بیان از طریق زبان فلسفه و استدلال
۲) فلسفه و استدلال ـ بهره‌مندی از الهامات و اشراقات معنوی
۳) سیر و سلوک معنوی ـ استفاده از مفهوم نور
۴) شهود درونی ـ بیان از طریق زبان فلسفه و استدلال

۸۳- بیت زیر، ناظر به کدام دیدگاه فیلسوفان مسلمان است؟

«مرغ باغ ملکوتم، نیم از عالم خاک / چند روزی قفسی ساخته‌اند از بدنم»

۱) انسان می‌تواند طی الارض کند.
۲) انسان تحت تأثیر طبیعت است.
۳) حقیقت انسان بدن مادی نیست.
۴) انسان دوباره به بهشت باز می‌گردد.

۸۴- علت مشخص نبودن هویت انسان در ابتدای زندگی چیست؟

۱) روح انسانی آخرین درجهٔ تکامل است و روح می‌تواند به هر مرتبه از کمال نائل شود.

۲) روح ضمیمهٔ بدن نیست بلکه نتیجهٔ رشد و تکامل خود جسم و بدن است.

۳) انسان باید با اختیار و ارادهٔ خود ظرفیت روح را به فعلیت برساند.

۴) هر اتفاقی در روح بیفتد در بدن ظاهر می‌شود و هر اتفاقی در بدن می‌افتد بر روح تأثیر می‌گذارد.

۸۵- مفهوم کدام عبارت با دیدگاه اشراق به درستی سازگار نیست؟

۱) مشرق عالم = نور محض و بدون ظلمت
۲) مغرب عالم = پایین‌ترین حد نور وجود
۳) موجودات جهان = ترکیبی از نور و ظلمت
۴) انسان = حقیقتی مربوط به مشرق عالم

forum.konkur.in

www.konkur.in

۸۶- کدام گزینه به‌ترتیب حروف الفبا تکمیل‌کنندهٔ جاهای خالی در جدول زیر می‌باشد؟

قوا	حالت افراط	حد وسط و اعتدال	حالت تفریط
قوهٔ غضب	د	شجاعت	ج
قوهٔ شهوت	شَرَه	ب	خمودی
عقل	الف	حکمت	سفاهت

۱) جربزه ـ ترس ـ تهوّر ـ خویشتن‌داری
۲) جربزه ـ تهوّر ـ ترس ـ خویشتن‌داری
۳) خویشتن‌داری ـ ترس ـ تهوّر ـ جربزه
۴) جربزه ـ خویشتن‌داری ـ ترس ـ تهوّر

۸۷- در مورد کسی که در هنگام نیاز دیگران، تمایلی به یاری آنها ندارد ماتریالیست‌ها کدام مورد از گزینه‌های زیر را نمی‌پسندند؟

۱) انسان هر کاری را برای منافع طبیعی خود انجام می‌دهد و منافع طبیعی فرد بر منافع دیگران ترجیح دارد.

۲) برای حفظ منافع فردی باید به دیگران یاری رساند تا در موقع مقتضی دیگران هم او را یاری کنند.

۳) برای انسانی که ناگزیر از زندگی اجتماعی است، رعایت منافع و مصالح دیگران لازم و ضروری است.

۴) خوب و بد عناوینی هستند که ما به هر کار می‌دهیم، کمک به دیگران بسته به اینکه به سود ما باشد یا به ضررمان خوب یا بد خواهد بود و ارزش حقیقی دارد.

۸۸- با در نظر گرفتن عقاید فیلسوفان مسلمان کدام گزینه صحیح است؟

۱) فعل اخلاقی به فرمان و راهنمایی عقل انجام می‌پذیرد و انسان را به دور از افراط و تفریط به نیک بختی می‌رساند.

۲) شناخت و تمایل ذاتی به فضایل نمی‌تواند به تنهایی موجب ترک رذایل اخلاقی شود.

۳) دلیل عمل به فضایل و ترک رذایل و رسیدن به نیک‌بختی علاقه فطری انسان به آن‌ها است.

۴) اعتقاد به خداوند هر زمان می‌تواند انسان‌ها را به کسب فضایل ترغیب و از رذایل منع نماید.

۸۹- کدام یک از موارد زیر فعل طبیعی نیست؟

۱) استراحت کردن
۲) ورزش کردن
۳) گذشت کردن
۴) آشپزی کردن

۹۰- کدام گزینه دربارهٔ انسان به عنوان یک موجود اخلاقی درست است؟

۱) انسان همهٔ افعالش را بر مبنای حسن و قبح انجام می‌دهد.
۲) انسان بر خلاف سایر موجودات توانایی شناخت خوب و بد را دارد.
۳) از آنجا که انسان یک موجود اجتماعی است، نیاز به اخلاق دارد.
۴) ذات انسان گرایش به فضیلت‌ها دارد و از رذیلت‌ها گریزان است.

forum.konkur.in

www.konkur.in

روان‌شناسی
انگیزه و نگرش
روان شناسی سلامت
(تا پایان روش‌های مقابله با فشار روانی)
صفحهٔ ۵۸ تا ۹۷
وقت پیشنهادی: ۱۵ دقیقه

هدف‌گذاری قبل از شروع هر درس در دفترچهٔ سؤال

لطفاً قبل از شروع پاسخ‌گویی به سؤال‌های درس **روان‌شناسی**، هدف‌گذاری چند از ۱۰ خود را بنویسید:
از هر ۱۰ سؤال به چند سؤال می‌توانید پاسخ صحیح بدهید؟
عملکرد شما در آزمون قبل چند از ۱۰ بوده است؟
هدف‌گذاری شما برای آزمون امروز چیست؟

چند از ۱۰ آزمون قبل	هدف‌گذاری چند از ۱۰ برای آزمون امروز

۹۱- به‌ترتیب، پاسخ سؤالات زیر در کدام گزینه به‌درستی آمده است؟

الف) نگرش‌های دوران کودکی هماهنگ با نگرش‌های کدام گروه است؟

ب) نگرش‌ها پس از شکل‌گیری، تابع کدام اصل هستند؟

پ) یک نگرش شامل کدام یک از عناصر زیر نمی‌شود؟

۱) خانواده ـ هماهنگی ادراکی ـ عنصر شناختی
۲) دوستان ـ هماهنگی شناختی ـ عنصر آمادگی برای عمل
۳) خانواده ـ هماهنگی شناختی ـ عنصر هیجانی
۴) دوستان ـ هماهنگی ادراکی ـ عنصر شناختی

۹۲- کدام گزینه به افراد دارای درماندگی آموخته شده اشاره نمی‌کند؟

۱) این افراد کوشش را با پیشرفت مرتبط نمی‌دانند.
۲) پیامدهای رفتار را مستقل از رفتار می‌دانند.
۳) افراد وقتی رابطه‌ای بین کار خود با پیامد آن ببینند، دست از تلاش می‌کشند.
۴) این افراد یاد گرفته‌اند که ناتوان هستند.

۹۳- کدام‌یک از عوامل نگرشی زیر به‌صورت منفی عمل نمی‌کند و علاقه به والیبال برای کسب موفقیت و شهرت مربوط به کدام نوع انگیزه است؟

۱) اسناد ـ انگیزهٔ بیرونی
۲) درماندگی آموخته شده ـ انگیزهٔ بیرونی
۳) ناهماهنگی شناختی ـ انگیزهٔ درونی
۴) هدفمندی ـ انگیزهٔ بیرونی

۹۴- به‌ترتیب، صحیح و غلط بودن موارد زیر را بررسی نمایید.

- نگرش، مجموعه عوامل زیستی در به حرکت درآوردن رفتار و شناخت ما می‌باشد.

- انگیزه‌ها می‌توانند، از نظر جهت و شدت، در افراد متفاوت باشند.

- بزرگسالان و کودکان برخلاف حیوانات، علت رفتار خود را فراتر از نیازهای زیستی می‌دانند.

- نظام باورهای همهٔ افراد در نهایت به وسیلهٔ خانواده ساخته می‌شود.

۱) غ ـ ص ـ ص ـ غ
۲) ص ـ ص ـ غ ـ ص
۳) غ ـ ص ـ غ ـ غ
۴) ص ـ غ ـ ص ـ ص

forum.konkur.in

www.konkur.in

۹۵- به موقعیت زیر توجه کرده، سپس گزینهٔ نادرست را دربارهٔ این موقعیت انتخاب نمایید.

رضا می‌گوید «من به سلامت جسمانی خود بسیار اهمیت می‌دهم و از آن مراقبت می‌کنم» و «من بعد از هر وعدهٔ غذایی خود، باید سیگار بکشم». این برای رضا و برای ما عجیب است که اگر او به سلامتی خود اهمیت می‌دهد، پس چرا باید بعد از هر وعدهٔ غذایی خود، سیگار بکشد؟ و اگر سیگار می‌کشد آیا او برای سلامتی خود اهمیت قائل است؟ رضا برای این‌که دچار ناهماهنگی شناختی نشود، ممکن است ...

۱) بگوید سیگار کشیدن، آن هم فقط سه بار در روز، چندان ضرری برای سلامتی ندارد.

۲) بگوید من هر صبح ورزش می‌کنم، رژیم غذایی مناسب دارم و در کل به سلامتی خود اهمیت می‌دهم.

۳) بر نگرش خود پابرجا مانده، به رفتار خود ادامه دهد و تلاش نماید که نسبت به ناهماهنگی شناختی بی‌توجه باشد.

۴) نگرش خود را تغییر دهد و بگوید «من به‌طور کامل به سلامتی خود اهمیت نمی‌دهم و صرفاً به بعضی موارد توجه می‌کنم.»

۹۶- دو دانش‌آموز در امتحان کلاسی نمرهٔ بدی می‌گیرند. یکی از آن‌ها می‌گوید: «نمی‌دانم چرا هر چه می‌خوانم، چیزی یاد نمی‌گیرم.» دیگری می‌گوید: «معلم به من نمرهٔ بد داد.» این دو دانش‌آموز، به‌ترتیب، شکست خود را به کدام عوامل نسبت می‌دهند؟

۱) درونی ـ درونی ۲) درونی ـ بیرونی ۳) بیرونی ـ درونی ۴) بیرونی ـ بیرونی

۹۷- کدام یک از گزینه‌های زیر، از اثرات انتخاب هدف نیست؟

۱) انسجام در رفتار ۲) ایجاد توانمندی

۳) امید به موفقیت ۴) جلوگیری از بیراهه رفتن

۹۸- تأثیرپذیری سلامت جسمانی از رویدادهایی که در زندگی رخ می‌دهد، در کدام حیطه بررسی می‌شود؟

۱) روان‌شناسی شناختی ۲) روان‌شناسی رشد

۳) روان‌شناسی رفتاری ۴) روان‌شناسی سلامت

۹۹- هر یک از موقعیت‌های «زودرنج بودن به دلیل ابتلا به بیماری تیروئید» و «چاقی مفرط به دلیل افسردگی»، به کدام یک از نقش‌های عوامل جسمانی و روانی در سلامت روان اشاره دارد؟

۱) پیامد بیماری جسمانی ـ پیامد بیماری جسمانی ۲) پیامد بیماری جسمانی ـ عامل ایجاد بیماری جسمانی

۳) پیامد بیماری روانی ـ عامل ایجاد بیماری جسمانی ۴) عامل بیماری جسمانی ـ پیامد بیماری جسمانی

۱۰۰- افسردگی فرد مبتلا به ام اس، به کدام نقش متغیرهای روان‌شناختی اشاره دارد؟

۱) پیامد بیماری‌های روانی ۲) عامل ایجاد بیماری روانی

۳) پیامد بیماری جسمانی ۴) عامل ایجاد بیماری جسمانی

forum.konkur.in

www.konkur.in

آزمون آمادگی شناختی ۱۵ اردیبهشت ۱۴۰۲

دانش آموز عزیز!

یادگیری فرایندی است که نیازمند پشتیبانی ساز و کارهای شناختی مغز است. آگاهی از این ساز و کارها می‌تواند توانایی یادگیری شما را توسعه دهد. آمادگی شناختی توانایی بهره‌مندی از کارکردهای شناختی مغز در موقعیت های مختلف است.

آمادگی شناختی					
توجه و حافظه	فراشناخت	حل مساله	تصمیم‌گیری	سازگاری	خلاقیت

بنیاد علمی آموزشی قلم چی در راستای حمایت از فراگیران با همکاری اساتید علوم اعصاب شناختی دانشگاه شهید بهشتی در مرکز پژوهشی علوم اعصاب شناختی از دی ماه ، آمادگی شناختی داوطلبان را به صورت دوره‌ای مورد سنجش قرار داده است و توصیه هایی را در قالب راهکارهای آنلاین ، و پاسخ تشریحی سوالات دانش شناختی در اختیار دانش آموزان قرار داده است. سوالات این بخش پاسخ درست و یا غلط ندارد و هدف این سوالات آگاهی شما از میزان آمادگی شناختی خود است. هدف این بخش حمایت شرکت‌کنندگان برای استفاده بهتر از توانایی‌های شناختی خود در فرایند یادگیری است. کارنامه این آزمون را در صفحه شخصی دریافت خواهید کرد.

سوالات را به دقت بخوانید و نزدیکترین پاسخ مرتبط با خود را انتخاب و در پاسخبرگ علامت بزنید. دقت داشته باشید که سوال ها از شماره ۲۶۱ شروع می شود .

۲۶۱. درهنگام مطالعه می‌توانم زیر مطالب مهم تر خط بکشم.

۱. هرگز ۲. به ندرت ۳. گاهی اوقات ۴. همیشه

۲۶۲. روخوانی برایم دشوار است و نمی‌توانم سریع بخوانم.

۱. هرگز ۲. به ندرت ۳. گاهی اوقات ۴. همیشه

۲۶۳. نمی‌توانم از مطالب درسی نکته‌برداری کنم.

۱. هرگز ۲. به ندرت ۳. گاهی اوقات ۴. همیشه

۲۶۴. من از روش‌های مطالعه خود آگاهم.

۱. هرگز ۲. به ندرت ۳. گاهی اوقات ۴. همیشه

۲۶۵. من می‌دانم چه مطالبی برای یادگیری مهم‌تر است.

۱. هرگز ۲. به ندرت ۳. گاهی اوقات ۴. همیشه

۲۶۶. من ارتباط بین تلاش و هدفم را می‌دانم.

۱. هرگز ۲. به ندرت ۳. گاهی اوقات ۴. همیشه

۲۶۷. موانع برنامه‌ریزی ام را پیش‌بینی می‌کنم.

۱. هرگز ۲. به ندرت ۳. گاهی اوقات ۴. همیشه

forum.konkur.in

www.konkur.in

۲۶۸. می‌توانم موانع پیش‌آمده در حین برنامه را مدیریت کنم.

۱. هرگز ۲. به ندرت ۳. گاهی اوقات ۴. همیشه

۲۶۹. در برنامه‌ریزی وقت کم می‌آورم.

۱. هرگز ۲. به ندرت ۳. گاهی اوقات ۴. همیشه

۲۷۰. نمی‌توانم پیامدهای مختلف انتخابم را در نظر بگیرم.

۱. هرگز ۲. به ندرت ۳. گاهی اوقات ۴. همیشه

۲۷۱. در تصمیم‌گیری یک گزینه مانع فکرکردن من به سایر گزینه‌ها می‌شود.

۱. هرگز ۲. به ندرت ۳. گاهی اوقات ۴. همیشه

۲۷۲. به خاطر برنامه‌ام از یک فعالیت تفریحی صرف‌نظر می‌کنم.

۱. هرگز ۲. به ندرت ۳. گاهی اوقات ۴. همیشه

۲۷۳. کتاب‌های کمک درسی و آموزشی جدید را دوست دارم.

۱. هرگز ۲. به ندرت ۳. گاهی اوقات ۴. همیشه

۲۷۴. اگر قبلا یک موضوع را اشتباه یاد گرفته باشم، تصحیح آن برایم سخت است.

۱. هرگز ۲. به ندرت ۳. گاهی اوقات ۴. همیشه

۲۷۵. عضویت در یک گروه جدید مرا نگران می‌کند.

۱. هرگز ۲. به ندرت ۳. گاهی اوقات ۴. همیشه

۲۷۶. برای یادگیری مطالب درسی از مثال‌های عجیب مخصوص خودم استفاده می‌کنم.

۱. هرگز ۲. به ندرت ۳. گاهی اوقات ۴. همیشه

۲۷۷. دوست دارم راه حل های متفاوت برای حل یک مساله را پیدا کنم.

۱. هرگز ۲. به ندرت ۳. گاهی اوقات ۴. همیشه

۲۷۸. دوست دارم مطالب مختلف ظاهرا غیرمرتبط را به هم ربط دهم.

۱. هرگز ۲. به ندرت ۳. گاهی اوقات ۴. همیشه

۲۷۹. چه میزان مایل به دریافت توصیه‌های بیشتر مرتبط با بهبود آمادگی شناختی خود هستید؟

۱. بسیار زیاد ۲. زیاد ۳. کم ۴. مایل نیستم

۲۸۰. تاچه میزان توصیه‌ها و آزمون های شناختی در بهبود آمادگی شناختی شما موثر بوده اند؟

۱. بسیار زیاد ۲. زیاد ۳. کم ۴. تاثیری نداشته اند

forum.konkur.in

www.konkur.in

پاسخ‌نامه

فهرست آزمون

۱۵ اردیبهشت ماه ۱۴۰۲

ردیف	مواد امتحانی	صفحهٔ
۱	عربی زبان قرآن (۲)	۳
۲	ریاضی و آمار (۲)	۴
۳	علوم و فنون ادبی (۲)	۷
۴	تاریخ (۲)	۸
۵	جغرافیا (۲)	۹
۶	جامعه‌شناسی (۲)	۱۰
۷	فلسفه	۱۲
۸	فلسفه «آشنا»	۱۳
۹	روان‌شناسی	۱۴

بنیاد علمی آموزشی قلم‌چی (وقف عام)

دفتر مرکزی: خیابان انقلاب بین صبا و فلسطین پلاک ۹۲۳ ـ تلفن چهار رقمی ۶۴۶۳-۰۲۱ داخلی ۱۱۶۵

«تمام دارایی‌ها و درآمدهای بنیاد علمی آموزشی قلم‌چی وقف عام است بر گسترش دانش و آموزش»

forum.konkur.in

www.konkur.in

عربی زبان قرآن (۲)

۱- گزینهٔ «۲» *(منیژه خسروی، **ترجمه**، صفحهٔ ۷۸)*

رأیت: دیدم / خصالاً: ویژگی‌هایی / جَعَلَتْنی خائباً: مرا ناامید کرده بود / قرّرت: تصمیم گرفتم / أن أردّه: او را بازگردانم

۲- گزینهٔ «۴» *(منیژه خسروی، **ترجمه**، ترکیبی)*

لِنساعِدْ: باید یاری دهیم، لام در این‌جا، در ابتدای فعل مضارع متکلّم مع‌الغیر به معنای «باید» می‌باشد.

۳- گزینهٔ «۳» *(منیژه خسروی، **ترجمه**، ترکیبی)*

تشریح گزینه‌های دیگر:

گزینه «۱»: زنی را می‌شناسم که در جنگ تحمیلی اسیر شد و با شجاعت به شهادت رسید.

گزینه «۲»: در رایانه مدرکی داشتم که شغلی را که با آن مرتبط می‌شد، نمی‌یافتم.

گزینه «۴»: ساختمان ناگهان ویران شد ولی سازنده به‌دنبال کسی‌که در ساختنش کوتاهی کرده بود، نگشت.

۴- گزینهٔ «۴» *(محمودعاشوری‌دوبی، **ترجمه**، ترکیبی)*

کُنتُ أُفَکِّرُ: فکر می‌کردم / عَنِ الأصفیاءِ: در مورد برگزیده‌ها / وَ خِصالِهِم: و ویژگی‌های آنان

تشریح گزینه‌های دیگر:

گزینه «۱»: مساعَدَةِ المُواطِنینَ: کمک هم‌وطنان / لَم یَیأس: ناامید نشدند یا ناامید نشده‌اند. (در همین گزینه کلمه «خود» اضافه است و فعل نادرست ترجمه شده است.)

گزینه «۲»: مِصباحَ الهِدایَةِ: چراغ هدایت / لِمُسلمی العالَمِ: برای مسلمانان جهان

گزینه «۳»: لا تَخافوا: نترسید / کلمه «دائماً» در عبارت عربی وجود ندارد. (اضافه است.)

۵- گزینهٔ «۱» *(محمودعاشوری‌دوبی، **تعریب**، ترکیبی)*

برادر کوچکترم: أخی الأصغَرُ / دوست دارد: یُحِبّ / در آینده: فی القادِمِ / نقاش بزرگی: رَسّاماً کبیراً / که بشود: أن یَصیرَ، أن یُصبِحَ

۶- گزینهٔ «۱» *(ولی‌الله نوروزی، **لغت**، ترکیبی)*

ترجمه گزینه‌ها:

گزینه «۱»: «یُسری = یَسار (چپ) (با هم مترادف‌اند نه متضاد.)

گزینه «۲»: سَلام = صُلحٌ (آشتی)

گزینه «۳»: مَسرور (خوشحال) ≠ مَحزون (اندوهگین)

گزینه «۴»: أُسرة = أهل (خانواده)

۷- گزینهٔ «۲» *(محمود عاشوری‌دوبی، **لغت و مفهوم**، ترکیبی)*

معنای عبارت: «نابینا قادر است بر سخن گفتن و دیدن چیزها!»

(در حالی‌که نابینا نمی‌تواند چیزها را ببیند) مفهوم گزینه «۲» نادرست است.

ترجمه گزینه‌های دیگر:

گزینه «۱»: گچ: برای نوشتن بر روی تخته سیاه و مانند آن به‌کارگرفته می‌شود!

گزینه «۳»: کمربند: وسیله‌ای است که رانندگان برای مراقبت از جان‌هایشان، آن را می‌بندند.

گزینه «۴»: اندوهگین: کسی که شاد نیست و ناراحتی او واقعاً زیاد است.

۸- گزینهٔ «۲» *(مجید همایی، **قواعد**، صفحهٔ ۹۶ و ۹۷)*

مملوءً: خبر«صار» و منصوب است و اسم آن «کلٌّ» می‌باشد.

۹- گزینهٔ «۴» *(ولی‌الله نوروزی، **قواعد**، صفحهٔ ۸۳)*

در فعل «لِیَستَمِع» حرف «لام» به‌عنوان «لام» امری است، ولی در سایر گزینه‌ها به‌ترتیب: «لِیَهدی / لِیَنجح / لأشتری» همگی «لام» نتیجه (تعلیل) می‌باشند.

۱۰- گزینهٔ «۴» *(مجید همایی، **قواعد**، صفحهٔ ۹۶ و ۹۷)*

«یُکوِّنُ» در باب «تفعیل» قرار دارد و دیگر نمی‌تواند از افعال ناقصه باشد، چون با «یَکونُ» فرق دارد.

سایت کنکور

forum.konkur.in

www.konkur.in

ریاضی و آمار (۲)

۱۱- گزینهٔ «۳» *(محمد حمیدی، **سری‌های زمانی**، صفحهٔ ۶۳ تا ۶۶)*

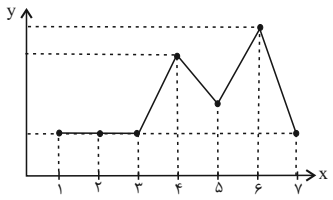

تکرار یک ویژگی در نمودار سری زمانی را الگو می‌نامند اما تنها با تکرار یک داده نمی‌توان به یک الگو دست پیدا کرد. مانند نمودار زیر:

در زمان‌های ۱، ۲، ۳ و ۷ مقدار داده‌ها برابرند و یک داده تکرار شده است اما در زمان‌های بعدی مقادیر داده‌ها نامنظم هستند.

۱۲- گزینهٔ «۳» *(محمد حمیدی، **سری‌های زمانی**، صفحهٔ ۶۳ تا ۶۶)*

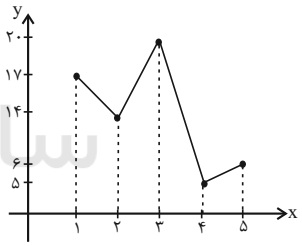

اگر نمودار این داده‌ها را رسم کنیم خواهیم داشت:

۱۳- گزینهٔ «۳» *(فرشید کریمی، **سری‌های زمانی**، صفحهٔ ۶۳ تا ۶۶)*

نمودار گزینهٔ «۳»، مربوط به یک سری زمانی متناوب است.

تشریح گزینه‌های دیگر:

گزینهٔ «۱»: نمودار به‌صورت تناوبی تکرار نشده است.

گزینهٔ «۲»: نمودار تناوبی است ولی چون x از قسمت منفی شروع می‌شود اصلاً نمودار سری زمانی نیست.

گزینهٔ «۴»: این نمودار اصلاً تناوبی نیست.

۱۴- گزینهٔ «۳» *(امیر زراندوز، **شاخص‌های آماری**، صفحهٔ ۵۶ تا ۵۸)*

$$\text{خط فقر به روش میانگین} = \frac{\bar{x}}{۲} \Rightarrow ۲ = \frac{\bar{x}}{۲} \Rightarrow \bar{x} = ۴$$

$$\text{خط فقر به روش میانه} = \frac{M}{۲} \Rightarrow ۳ = \frac{M}{۲} \Rightarrow M = ۶$$

$$\xrightarrow{\text{تفاضل}} M - \bar{x} = ۲$$

۱۵- گزینهٔ «۲» *(امیر محمودیان، **شاخص‌های آماری**، صفحهٔ ۵۶ تا ۵۸)*

بدون در نظر گرفتن m و n، داده‌های دیگر را مرتب می‌کنیم:

۰/۷, ۰/۹ , ۱, ۱/۴, ۲/۴, ۲/۸, ۳/۵, ۴/۲, ۴/۹

برای آن‌که فقط یک نفر زیر خط فقر (به روش میانه) باشد، خط فقر باید بزرگتر از ۰/۷ و حداکثر ۰/۹ میلیون تومان باشد یا به بیان ریاضی:

$$۰/۷ < \text{خط فقر(به روش میانه)} \le ۰/۹$$

بنابراین میانه به صورت زیر خواهد شد:

$$۱/۴ < \text{میانه} \le ۱/۸$$

چون ۱۱ داده داریم، پس دادهٔ وسط برابر با میانه است. چون می‌خواهیم $(m+n)$ حداکثر باشد هم m و هم n را برابر با ۱/۸ در نظر می‌گیریم:

$$m+n \text{ حداکثر} = ۱/۸ + ۱/۸ = ۳/۶$$

داده‌ها: ۰/۷, ۰/۹, ۱, ۱/۴, ۱/۸, $\boxed{۱/۸}$, ۲/۴, ۲/۸, ۳/۵, ۴/۲, ۴/۹

۱۶- گزینهٔ «۱» *(فرشید کریمی، **شاخص‌های آماری**، صفحهٔ ۵۶ تا ۵۸)*

$$\text{خط فقر به روش نصف میانگین} = \frac{\text{میانگین}}{۲}$$

$$\Rightarrow \text{میانگین} = \text{خط فقر به روش نصف میانگین} \times ۲ = \frac{۵}{۲} \times ۲ = ۵$$

$$\text{میانگین} = \frac{\text{مجموع داده‌ها}}{\text{تعداد کل داده‌ها}} \Rightarrow ۵ = \frac{۴۳ + ۲a}{۱۰} \Rightarrow ۵۰ = ۴۳ + ۲a \Rightarrow ۲a = ۷$$

با توجه به دادهٔ مجهول $۲a = ۷$ داده‌ها را مرتب می‌کنیم، میانه را به دست می‌آوریم و خط فقر به روش نصف میانه را محاسبه می‌کنیم:

$$\xrightarrow{\text{داده‌های مرتب شده}} ۱/۷, ۱/۹, ۲/۳, ۳, \underbrace{۴/۴, ۵/۶}_{\text{میانه} = \frac{۱۰}{۲} = ۵}, ۷, ۷/۸, ۸/۱, ۸/۲$$

$$\text{خط فقر به روش نصف میانه}: \frac{۵}{۲} = ۲/۵$$

forum.konkur.in

www.konkur.in

۱۷- گزینهٔ «۲» *(مهریس حمزه‌ای، **شاخص‌های آماری**، صفحهٔ ۵۶ تا ۵۸)*

داده‌ها را به ترتیب از کوچک به بزرگ مرتب می‌کنیم از آن‌جا که تعداد داده‌ها زوج است میانگین دو دادهٔ وسط را میانه را می‌نامیم.

۳,۴,۵,۷,۷,۹,۱۰,۱۱,۱۲,۱۴,۱۴,۱۵,۱۷,۱۷

$$\frac{۱۰+۱۱}{۲}=۱۰/۵$$

$$\text{خط فقر به روش میانه}=\frac{\text{میانه}}{۲}=\frac{۱۰/۵}{۲}=۵/۲۵$$

اعداد ۳، ۴ و ۵ قبل از شاخص خط فقر به‌روش میانه هستند، اکنون باید دید این ۳ عدد چه درصدی از کل داده‌ها هستند.

$$\frac{۳}{۱۴}\times۱۰۰\simeq۲۱/۴۲$$

۱۸- گزینهٔ «۱» *(احسان غنی‌زاده، **شاخص‌های آماری**، صفحهٔ ۶۱)*

با توجه به فرمول $BMI=\frac{\text{جرم}}{\text{مربع قد}}$، اگر جرم ثابت باشد، هر چقدر اندازهٔ قد افراد بیشتر باشد مقدار مخرج هم بزرگ‌تر می‌شود، پس کل کسر کوچک‌تر می‌شود و اگر قد ثابت باشد، هر چه جرم بیشتر شود آن‌گاه مقدار کل کسر هم افزایش می‌یابد. باید توجه داشت که BMI، متغیر کمّی نسبتی است.

۱۹- گزینهٔ «۲» *(محمد حمیری، **شاخص‌های آماری**، صفحهٔ ۶۱)*

$$BMI=\frac{\text{جرم برحسب کیلوگرم}}{(\text{قد برحسب متر})^{۲}}$$

$$۲۵=\frac{M}{(۱/۹)^{۲}}\Rightarrow M=۲۵\times(۱/۹)^{۲}$$

$$\Rightarrow M=۲۵\times۳/۶۱=۹۰/۲۵kg$$

۲۰- گزینهٔ «۲» *(علی حسینی‌نوه، **شاخص‌های آماری**، صفحهٔ ۶۱)*

ابتدا باید توده ابتدایی بدنی علی را محاسبه کنیم تا ۱۱/۲۵ از آن کم کنیم و بعد با داشتن توده بدنی جدید او، جرمش را در حالت جدید محاسبه کنیم، بنابراین:

$$BMI=\frac{\text{جرم}}{(\text{قد})^{۲}}=\frac{۸۰}{(۱/۶)^{۲}}\Rightarrow BMI=۳۱/۲۵$$

توده بدنی علی در حالت جدید برابر است با:

$$۳۱/۲۵-۱۱/۲۵=۲۰$$

پس جرم فعلی علی:

$$۲۰=\frac{x}{(۱/۶)^{۲}}\Rightarrow x=۲/۵۶\times۲۰\Rightarrow x=\boxed{۵۱/۲}\ \text{کیلوگرم}$$

۲۱- گزینهٔ «۴» *(احسان غنی‌زاده، **شاخص‌های آماری**، صفحهٔ ۶۰ و ۶۱)*

$$\text{نرخ بیکاری}=\frac{\text{جمعیت بیکار}}{\text{جمعیت فعال}}\times۱۰۰$$

$$\Rightarrow ۳۶=\frac{x}{۲۵}\times۱۰۰\Rightarrow ۴x=۳۶\Rightarrow x=\frac{۳۶}{۴}=۹\ \text{(میلیون نفر)}$$

(تعداد شاغلین (y)) + (تعداد بیکاران (x)) = جمعیت فعال

$$\Rightarrow ۲۵=۹+y\Rightarrow y=۲۵-۹=۱۶\ \text{(میلیون نفر)}$$

$$\Rightarrow\frac{\text{بیکاران}}{\text{شاغلین}}=\frac{x}{y}=\frac{۹}{۱۶}$$

۲۲- گزینهٔ «۴» *(محمد حمیری، **شاخص‌های آماری**، صفحهٔ ۶۰ و ۶۱)*

نرخ بیکاری سال گذشته برابر است با:

$$۲۶-۶=۲۰\%$$

$$\text{تعداد بیکاران در سال گذشته}=\frac{۲۰}{۱۰۰}\times۳۲,۰۰۰,۰۰۰=۶,۴۰۰,۰۰۰$$

۲۳- گزینهٔ «۱» *(مهریس حمزه‌ای، **شاخص‌های آماری**، صفحهٔ ۵۶ تا ۵۸)*

اگر اختلاف درآمد فقیرترین و غنی‌ترین فرد خیلی زیاد باشد، روش نصف میانه مناسب‌تر است ولی اگر اختلاف درآمد خیلی زیاد نباشد، از روش نصف میانگین استفاده می‌کنیم.

forum.konkur.in

www.konkur.in

۲۴- گزینهٔ «۱» *(امیر محمودیان، **شاخص‌های آماری**، صفحهٔ ۵۶ تا ۵۸)*

اگر خط فقر را به روش میانگین در اختیار داشته باشیم، با دو برابر کردن خط فقر مقدار میانگین درآمد به‌دست می‌آید پس:

میانگین سه بخش جامعه به‌ترتیب ۱/۶، ۳ و ۵ میلیون تومان است. حال مجموع درآمد افراد هر بخش را حساب می‌کنیم.

مجموع درآمد افراد بخش ۱ = ۱/۶×۱۰ = ۱۶ میلیون تومان

مجموع درآمد افراد بخش ۲ = ۳×۸ = ۲۴ میلیون تومان

مجموع درآمد افراد بخش ۳ = ۵×۷ = ۳۵ میلیون تومان

مجموع درآمدهای افراد جامعه = ۱۶+۲۴+۳۵ = ۷۵ میلیون تومان

میانگین درآمد افراد جامعه = $\frac{۷۵}{۲۵}$ = ۳ میلیون تومان

خط فقر به کمک میانگین برای کل جامعه = $\frac{۳}{۲}$ = ۱/۵ میلیون تومان

۲۵- گزینهٔ «۱» *(علی حسینی‌نوه، **شاخص‌های آماری**، صفحهٔ ۶۰ و ۶۱)*

جمعیت فعال: ۱۰۰۰×$\frac{۸۰}{۱۰۰}$ ⇒ جمعیت فعال = ۸۰۰

با توجه به سؤال از ۸۰۰ نفر، ۵۰ درصد شاغل هستند، پس:

۸۰۰×$\frac{۵۰}{۱۰۰}$ = $\boxed{\text{افراد شاغل} = ۴۰۰}$

نرخ بیکاری = $\frac{\text{جمعیت بیکار}}{\text{جمعیت فعال}}$×۱۰۰ ⇒ $\frac{۴۰۰}{۸۰۰}$×۱۰۰ = ۵۰

در حالت ثانویه گفته است چند شغل باید ایجاد شود تا نرخ بیکاری ۳۰ درصد کاهش یابد،

یعنی نرخ بیکاری ۲۰ درصد شود، پس:

۲۰ = $\frac{۴۰۰-x}{۸۰۰}$×۱۰۰ ⇒ ۱۶۰ = ۴۰۰ − x ⇒ $\boxed{x = ۲۴۰}$

۲۶- گزینهٔ «۱» *(احسان غنی‌زاده، **شاخص‌های آماری**، صفحهٔ ۵۸ تا ۶۲)*

تورم = $\frac{\text{(شاخص بهای مسکن در سال ۹۱) - (شاخص بهای مسکن در سال ۹۵)}}{\text{شاخص بهای مسکن در سال ۹۱}}$×۱۰۰

⇒ ۴۰ = $\frac{x-۱۵۰}{۱۵۰}$×۱۰۰ ⇒ ۶۰ = x − ۱۵۰ ⇒ x = ۲۱۰

اختلاف شاخص بهای مسکن در سال ۹۱ و ۹۵ = ۲۱۰ − ۱۵۰ = ۶۰

۲۷- گزینهٔ «۳» *(محمد حمیری، **شاخص‌های آماری**، صفحهٔ ۵۸ تا ۶۲)*

تورم = $\frac{\text{شاخص بهای اولیه - شاخص بهای جدید}}{\text{شاخص بهای اولیه}}$×۱۰۰

درصد تورم = $\frac{۳۰۰-۱۰۰}{۱۰۰}$×۱۰۰ = $\frac{۲۰۰}{۱۰۰}$×۱۰۰ = ۲۰۰

۲۸- گزینهٔ «۴» *(مهریس حمزه‌ای، **شاخص‌های آماری**، صفحهٔ ۵۶ تا ۵۸)*

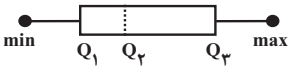

خط فقر به کمک میانه = $\frac{Q_۲}{۲}$ = $\frac{۱۵}{۲}$ = ۷/۵

باید دقت کرد که در نمودار جعبه‌ای میانه $Q_۲$ لزوماً همیشه در وسط جعبه قرار ندارد.

۲۹- گزینهٔ «۴» *(امیر زرانروز، **شاخص‌های آماری**، صفحهٔ ۶۲)*

شاخص پایهٔ آموزش از رابطهٔ زیر به‌دست می‌آید:

شاخص پایهٔ آموزش = [(میانگین تعداد کلمات هر جمله + درصد کلمات دشوار)×۰/۴]

= [(۲۰+۱۲)×۰/۴] = [۳۲×۰/۴] = [۱۲/۸] = ۱۲

۳۰- گزینهٔ «۲» *(هادی پلاور، **شاخص‌های آماری**، صفحهٔ ۶۱)*

با توجه به جرم و قد هر یک، شاخص تودهٔ بدنی (BMI) آن‌ها را می‌یابیم:

مبینا BMI = $\frac{۷۵}{(۱/۵)^۲}$ ≃ ۳۳/۳

ستاره BMI = $\frac{۶۰}{(۱/۶)^۲}$ ≃ ۲۳/۴

با توجه به شاخص تودهٔ بدنی (BMI) بدست آمده برای هر دو می‌فهمیم که ستاره جرم مطلوب را دارد.

forum.konkur.in

www.konkur.in

علوم و فنون ادبی (۲)

۳۱- گزینهٔ «۲» *(افشین کیانی، **کنایه**، صفحهٔ ۹۵ تا ۹۷)*

ج) چشم داشتن، کنایه از «توقع داشتن»

الف) دامن به دندان گرفتن، کنایه از «شتابان رفتن»

د) به دست چپ شمردن، کنایه از «کثرت»

ب) روشن شدن چشم، کنایه از «شادن شدن»

۳۲- گزینهٔ «۲» *(افشین کیانی، **کنایه**، صفحهٔ ۹۵ تا ۹۷)*

دامان گوهر فشاندن ← کنایه از «سخن گفتن»

۳۳- گزینهٔ «۳» *(سیدعلیرضا علویان، **ترکیبی**)*

ب) تخم سخن: تشبیه فشرده / د) بر، هر: جناس ناهمسان اختلافی / الف) در خاک خفتن کنایه از مردن / ج) به داستان یوسف و زلیخا تلمیح دارد / هـ) نبض موج: اضافهٔ استعاری و استعارهٔ مکنیه

۳۴- گزینهٔ «۴» *(سیدعلیرضا علویان، **کنایه**، صفحهٔ ۹۵ تا ۹۷)*

«دل برداشتن» در این گزینه کنایه از «قطع علاقه کردن» است.

«زیره به کرمان بردن» در گزینهٔ «۱»، «باد پیمودن» در گزینهٔ «۲» و «آب در هاون کوبیدن» و «باد در قفس کردن» در گزینهٔ «۳» کنایه از کار بیهوده و بی‌فایده کردن است.

۳۵- گزینهٔ «۲» *(محمد نورانی، **کنایه**، ترکیبی)*

واژهٔ «چو» ادات تشبیه نیست؛ بلکه در معنای «هنگامی که» در نقش قید به کار رفته است.

روی ماه و چشم روز؛ استعاره هستند.

تشریح گزینه‌های دیگر:

گزینهٔ «۱»: تشبیه: بوی خراسان چون دم عیسی است. / تلمیح: بیت اشاره دارد به داستان حضرت عیسی (ع) که نفس او مردگان را زنده می‌کرد.

گزینهٔ «۳»: کنایه: خون خوردن: کنایه از شدت ناراحتی است. / استعاره: لعل، استعاره از لب است.

گزینهٔ «۴»: تلمیح: بیت اشاره دارد به داستان حضرت یوسف (ع) و زلیخا / کنایه: بازار کسی را شکستن، کنایه از بی‌ارزش کردن کسی.

۳۶- گزینهٔ «۳» *(سیدعلیرضا علویان، **پایه‌های آوایی همسان دولختی**، ترکیبی)*

وزن این بیت «مفتعلن مفتعلن مفتعلن مفتعلن» است.

وزن سایر گزینه‌ها:

گزینهٔ «۱»: مفتعلن مفاعلن / مفتعلن مفاعلن

گزینهٔ «۲»: مفتعلن فاعلن / مفتعلن فاعلن

گزینهٔ «۴»: مفعول مفاعیلن / مفعول مفاعیلن

۳۷- گزینهٔ «۳» *(محمد نورانی، **پایه‌های آوایی همسان دولختی**، صفحهٔ ۸۹)*

بیت این گزینه را می‌توان به دو صورت دسته‌بندی هجایی کرد:

مفعول فاعلاتن / مفعول فاعلاتن (مستفعلن فعولن/ مستفعلن فعولن)

تُ	مَس	تِ	خا	بِ	نو	شین
-	-	U	-	U	-	-
مفعول			فاعلاتن			

تا	با	م	دا	دُ	بَر	مَن
-	-	U	-	U	-	-
مفعول			فاعلاتن			

وزن سایر ابیات:

گزینهٔ «۱»: مستفعلن مستفعلن مستفعلن مستفعلن

گزینهٔ «۲»: فعلات فاعلاتن/ فعلات فاعلاتن

گزینهٔ «۴» مفتعلن مفاعلن/ مفتعلن مفاعلن

۳۸- گزینهٔ «۴» *(محمد نورانی، **پایه‌های آوایی همسان دولختی**، صفحهٔ ۹۱)*

وزن بیت گزینهٔ «۴»: مفاعیلن مفاعیلن مفاعیلن مفاعیلن

وزن بیت صورت سؤال و ابیات گزینه‌های «۱»، «۲» و «۳»: مفعول مفاعیلن / مفعول مفاعیلن

۳۹- گزینهٔ «۳» *(سعید جعفری، **پایه‌های آوایی همسان دولختی**، صفحهٔ ۹۰ و ۹۲)*

دِل	بِ	اُ	می	دِ	وَص	لِ	تُ
-	U	U	-	U	-	U	-

با	دِ	بِ	دَس	ت	می	رَ	وَد
-	U	U	-	U	-	U	-

۴۰- گزینهٔ «۳» *(سعید جعفری، **مفهوم**، ترکیبی)*

تشریح دیگر گزینه‌ها:

گزینهٔ «۱»: بازتاب خدا در جهان هستی

گزینهٔ «۲»: سفارش به غنیمت شمردن عمر

گزینهٔ «۴»: ثابت قدم بودن در عشق تا دم مرگ

forum.konkur.in

www.konkur.in

تاریخ (۲)

۴۱- گزینهٔ «۳» (علی‌محمد کریمی، **تحولات سیاسی و اقتصادی ایران در دورهٔ صفوی**، صفحهٔ ۱۳۵)

یکی از طریقت‌های صوفیانه که در دورهٔ ایلخانان شکل گرفت، طریقت صفوی بود که در زمان جانشینان شیخ صفی در سرتاسر ایران و آسیای صغیر گسترش یافت و مریدان بسیاری را به‌ویژه از میان قبایل ترک جذب کرد.

۴۲- گزینهٔ «۲» (علی‌محمد کریمی، **تحولات سیاسی و اقتصادی ایران در دورهٔ صفوی**، صفحهٔ ۱۳۶)

پس از این‌که رهبران طریقت صفوی به فعالیت‌های سیاسی و نظامی روی آوردند، درگیر رقابت سیاسی و دشمنی با حاکمان سلسله‌های قراقویونلو و آق‌قویونلو شدند و تجربهٔ مفید و مناسبی برای صفویان در راه کسب قدرت سیاسی به‌دست آمد.

۴۳- گزینهٔ «۳» (مهری کاردان، **تحولات سیاسی و اقتصادی ایران در دورهٔ صفوی**، صفحهٔ ۱۴۵)

- تأسیس حکومت صفوی از منظر روابط خارجی، نقطهٔ عطفی در تاریخ ایران اسلامی به‌شمار می‌آید؛ زیرا قبل از آن هرگز در ایران شاهد چنین دیپلماسی فعالی در عرصهٔ بین‌الملل نبود.

- هم‌زمان با قدرت‌گیری دولت صفوی در ایران، یکی از نوادگان تیمور گورکانی در هندوستان قدرت را به دست گرفت و با وجود این که دو دولت برسر مسئلهٔ قندهار با یکدیگر اختلاف داشتند اما، در مجموع، روابط آن‌ها دوستانه بود.

۴۴- گزینهٔ «۴» (مهری کاردان، **فرهنگ و تمدن در عصر صفوی**، صفحهٔ ۱۴۸)

- برخی از محققان ایرانی و اروپایی، عصر صفوی را دوران افول شعر و ادبیات فارسی دانسته‌اند، اما تحقیقات جدید، قطعیت این نظر را مورد تردید قرار داده است. بنابراین نمی‌توان به‌طور قطع بخش اول را نادرست دانست.

- از شاعران شاخص عصر صفوی می‌توان به وحشی بافقی (۹۹۱ ق)، محتشم کاشانی (۹۹۶ق) و صائب تبریزی (۱۰۸۶ق) اشاره کرد.

۴۵- گزینهٔ «۳» (علی‌محمد کریمی، **فرهنگ و تمدن در عصر صفوی**، صفحهٔ ۱۵۳)

مسجد جامع عباسی یکی از زیباترین و مهم‌ترین مساجدی است که در عهد شاه عباس، به‌عنوان بخشی از مجموعهٔ میدان نقش جهان طراحی و ساخته شد.

نکته: هماهنگی در رنگ‌ها و نقش‌های کاشی‌ها و طراحی و معماری بی‌نظیر، این مسجد را به یکی از مجموعه‌های عالی معماری صفوی بدل کرده است.

۴۶- گزینهٔ «۴» (علی‌محمد کریمی، **فرهنگ و تمدن در عصر صفوی**، صفحهٔ ۱۵۴)

مکتب نقاشی تبریز به وسیلهٔ کمال‌الدین بهزاد و شاگردانش در زمان شاه اسماعیل با خلق آثار بی‌نظیر و ترکیب مکتب هرات با عناصر جدید، پایه‌گذاری شد و مکتب نگارگری اصفهان در دورهٔ شاه عباس اول در اصفهان به اوج شکوفایی خود رسید.

۴۷- گزینهٔ «۲» (علی‌محمد کریمی، **فرهنگ و تمدن در عصر صفوی**، صفحهٔ ۱۵۵)

فرش اردبیل به سفارش شاه تهماسب اول برای پیشکش به مقبرهٔ شیخ صفی‌الدین اردبیلی، توسط هنرمندان کاشانی بافته شده و یکی از شاهکارهای هنری جهان به‌شمار می‌رود.

۴۸- گزینهٔ «۲» (سجاد رضیان، **قرون وسطا**، صفحهٔ ۱۶۱)

تهاجم ژرمن‌ها به امپراتوری روم غربی موجب افول شهرنشینی، رکود تجارت و گسترش زندگی روستانشینی شد. بیشتر شهرهای اروپای غربی که بر پایهٔ تجارت رونق گرفته بودند به سرعت رو به انحطاط نهادند و متروکه شدند. بازرگانان و صنعتگران، شغل خود را رها کردند و به مکان‌های امن گریختند. تعلیم و تربیت و فعالیت‌های فرهنگی از رونق افتاد و بیشتر مدارس تعطیل شد.

forum.konkur.in

www.konkur.in

۴۹- گزینهٔ «۴» *(سیار رضیان، **قرون وسطا**، صفحهٔ ۱۶۲)*

فرانک‌ها دسته‌ای از ژرمن‌ها بودند که با تصرف سرزمین گل، حکومت خود را بنیان نهادند. آنان پس از گرویدن به دین مسیحیت و اتحاد با کلیسای رم، قلمرو خود را گسترش دادند. پادشاهی فرانک ها در زمان شارل بزرگ، مشهور به شارلمانی به اوج قدرت رسید.

۵۰- گزینهٔ «۳» *(سیار رضیان، **قرون وسطا**، صفحه‌های ۱۶۰، ۱۶۷ و ۱۷۲)*

الف) امپراتوری روم شرقی، سرانجام با فتح قسطنطنیه (۱۴۵۳م/ ۸۵۷ق) توسط ترکان مسلمان عثمانی متلاشی شد.

ب) جنگ‌های صلیبی سرانجام با پیروزی مسلمانان و بیرون راندن صلیبیان از آخرین پایگاهشان در سواحل شام به پایان رسید.

ج) مدرسه‌های حقوق و طب از نخستین مراکز آموزش عالی اروپایی بودند که در ایتالیا گشایش یافتند.

جغرافیا (۲)

۵۱- گزینهٔ «۱» *(علی‌محمد کریمی، **کشور، یک ناحیهٔ سیاسی**، صفحهٔ ۱۲۹)*

امروزه خطوط مرزی کشورها ارزش حقوقی و بین‌المللی دارند؛ زیرا محدوده‌های کشورهای هم‌مرز در اسناد سازمان ملل متحد ثبت می‌شود.

۵۲- گزینهٔ «۳» *(علی‌محمد کریمی، **کشور، یک ناحیهٔ سیاسی**، صفحهٔ ۱۳۰)*

در رودهای قابل کشتیرانی، تالوگ بهترین خط مرزی است؛ چون هر دو کشور حق کشتیرانی در دو طرف آن را دارند.

نکته: اگر یک رود مرز بین دو کشور باشد، برای تعیین مرز از خط مُنَصِف یا تالوگ استفاده می‌کنند.

۵۳- گزینهٔ «۲» *(مهدی کاردان، **کشور، یک ناحیهٔ سیاسی**، صفحهٔ ۱۳۶ و ۱۳۷)*

از جمله مهم‌ترین عوامل مؤثر در انتخاب پایتخت؛ عبارت‌اند از:

۱- داشتن قابلیت‌های محیطی مناسب؛ مانند دسترسی به آب و اراضی حاصلخیز

۲- داشتن جمعیت قابل توجه

۳- در تقاطع راه‌های ارتباطی قرار داشتن، دسترسی آسان به سرتاسر کشور به ویژه مرزها

۴- داشتن قابلیت دفاعی مناسب و دور بودن از مرزها.

پایتخت برزیل از ریو دو ژانیرو به برازیلیا انتقال یافت.

۵۴- گزینهٔ «۲» *(مهدی کاردان، **کشور، یک ناحیهٔ سیاسی**، صفحهٔ ۱۳۷ تا ۱۳۹)*

الف) ملت، عنصر بنیادین یک کشور است و بدون آن کشور معنا و مفهومی ندارد. هویت یک ملت ریشه در تاریخ و فرهنگ مشترک آن دارد و این هویت طی نسل‌های متوالی پدید آمده است. افراد یک ملت به دلیل همین اشتراکات با یکدیگر احساس هم‌بستگی می‌کنند.

ب) حکومت‌ها، نظام مدیریت کشورند و انواع مختلفی دارند.

پ) در نظام سیاسی فدرال، حکومت مرکزی نقش هماهنگ کننده و ارتباط دهندهٔ ایالت‌ها را بر عهده دارد.

۵۵- گزینهٔ «۱» *(مهدی کاردان، **کشور یک ناحیهٔ سیاسی**، صفحهٔ ۱۳۸ و ۱۳۹)*

- در نظام سیاسی تک ساخت (یکپارچه) حفظ همبستگی و وحدت ملی در شرایط بحرانی آسان‌تر است.

- کانادا دارای نظام سیاسی فدرالی است.

۵۶- گزینهٔ «۱» *(مهدی کاردان، **ژئوپلیتیک**، صفحهٔ ۱۴۱ و ۱۴۲)*

الف) سازمان‌های مردم نهاد و غیر حکومتی

ب) قدرت

forum.konkur.in

www.konkur.in

۵۷- گزینهٔ «۲» *(مهدی کاردان، **ژئوپلیتیک**، صفحهٔ ۱۴۳ و ۱۴۴)*

- برخی معتقدند نظریهٔ هارتلند یا قدرت خشکی در سیاست‌های جنگ‌طلبانهٔ آلمان، هجوم این کشور به کشورهای مجاور و بروز جنگ‌های‌جهانی اول و دوم بی‌تأثیر نبوده است.

- راتزل

۵۸- گزینهٔ «۱» *(سجاد رضیان، **ژئوپلیتیک**، صفحهٔ ۱۴۵)*

الف) وضع طبیعی سواحل = داشتن سواحل مناسب و دارای پناهگاه برای ایجاد بندرگاه

ب) گسترش سواحل = طول سواحل یک کشور و دسترسی به آب‌های آزاد

ج) موقعیت جغرافیایی = مجاورت کشور با یک یا چند دریا برای حمل و نقل و کنترل راه‌های آبی مهم.

۵۹- گزینهٔ «۳» *(سجاد رضیان، **ژئوپلیتیک**، صفحهٔ ۱۵۰)*

کشورهای نروژ و شیلی جزء کشورهای طویل محسوب می‌شوند. تایلند یک کشور دنباله‌دار است و لسوتو از جمله کشورهای محاطی می‌باشد.

۶۰- گزینهٔ «۳» *(کتاب جامع، **ژئوپلیتیک**، صفحهٔ ۱۵۱ کتاب درسی)*

منطقهٔ ژئوپلیتیکی منطقه‌ای است که در آن سه عامل جغرافیا، سیاست و قدرت بر یکدیگر تأثیر می‌گذارند.

جامعه‌شناسی (۲)

۶۱- گزینهٔ «۳» *(سیدمحمد مدنی‌دینانی، **سرآغاز بیداری اسلامی**، صفحهٔ ۱۰۷ و ۱۰۸)*

- سرآغاز پدیدهٔ اجتماعی، شفاف‌ترین لحظهٔ آن هم به‌شمار می‌رود. به همین دلیل اطلاعات قابل توجهی از آن پدیده در اختیار ما می‌گذارد. (ج)

- سطحی‌ترین و ظاهری‌ترین لایه‌های هویتی غرب همان وجوه نظامی، سیاسی، اقتصادی، فناورانه و ... آن است. (د)

- غرب متجدد، زمانی با جهان اسلام روبه‌رو شد که قدرت‌های سیاسی جهان اسلام، استبدادهای قومی و قبیله‌ای بودند. (الف)

۶۲- گزینهٔ «۳» *(کوثر شاه‌حسینی، **سرآغاز بیداری اسلامی**، صفحهٔ ۱۱۰ و ۱۱۱)*

نخستین بیدارگران اسلامی، کسانی بودند که به خطر جوامع غربی و شیوهٔ برخورد دولت‌های اسلامی در برابر غرب توجه کردند.

۶۳- گزینهٔ «۲» *(آزاده میرزائی، **سرآغاز بیداری اسلامی**، صفحهٔ ۱۱۰ تا ۱۱۲)*

تشریح عبارت‌های نادرست:

الف) این دو لژ را منورالفکران در ایران تأسیس کردند.

ب) قدرت حاکمان سکولار در کشورهای مسلمان، ریشه در اعتقادات و پیشینهٔ تاریخی این کشورها نداشت بلکه قدرت آن‌ها وابسته به قدرت جهانی استعمار بود.

forum.konkur.in

www.konkur.in

۶۴- گزینهٔ «۲» *(کوثر شاه‌حسینی، **سرآغاز بیداری اسلامی**، صفحهٔ ۱۰۸ و ۱۰۹)*

- حضور فعال عالمان دینی در مقابله با روسیه تزاری و تدوین رساله‌های جهادیه، اصلاحات امیرکبیر و حکم میرزای شیرازی در تحریم تنباکو، نمونه‌هایی از حرکت‌های نخستین بیدارگران اسلامی در ایران و اقدامات سیدجمال الدین اسدآبادی و شاگردان او در دیگر کشورهای اسلامی، نمونه‌هایی از این حرکت‌ها در جهان اسلام است.

- فقاهت و عدالت که دو عنصر برتر در فرهنگ اسلامی هستند، اغلب در حاشیهٔ مناسبات قدرت‌های قومی، باقی‌مانده بودند.

- غرب متجدد، زمانی با جهان اسلام روبه رو شد که قدرت‌های سیاسی جهان اسلام، با وجود رعایت ظواهر اسلامی، استبدادهای قومی و قبیله‌ای بودند و عالمان دینی، اغلب براساس ضرورت حفظ امنیت با آن‌ها (قدرت‌های سیاسی جهان اسلام) تعامل می‌کردند.

۶۵- گزینهٔ «۱» *(بهروز یحیی، **سرآغاز بیداری اسلامی**، صفحهٔ ۱۱۳)*

روشنفکران چپ، گاهی اندیشه‌های خود را در پوشش دینی بیان می‌داشتند. به این‌ترتیب، روشنفکری التقاطی چپ در کشورهای اسلامی پدید آمد. با فروپاشی بلوک شرق، این اندیشه جاذبهٔ خود را در کشورهای اسلامی از دست داد و غرب‌گرایان این جوامع، دیگر بار به اندیشه‌های لیبرالیستی غربی روی آوردند.

۶۶- گزینهٔ «۲» *(بهروز یحیی، **انقلاب اسلامی ایران، نقطه عطف بیداری اسلامی**، صفحهٔ ۱۱۶)*

- تعامل عالمان شیعی با قاجار براساس «مقاومت منفی» بود.

- منظور از واجبات نظامیه اموری است که برای بقای زندگی اجتماعی لازم است.

- جنبش تنباکو، نمونه‌ای از نخستین حرکت بیدارگران اسلامی است.

۶۷- گزینهٔ «۴» *(بهروز یحیی، **انقلاب اسلامی ایران، نقطه عطف بیداری اسلامی**، صفحهٔ ۱۱۷)*

منظور عالمان مسلمان از مشروطه، مشروط کردن حاکمیت به احکام عادلانهٔ الهی بود اما منورالفکران، مشروطه را نوعی از حاکمیت سکولار مانند دولت انگلستان می‌دانستند.

۶۸- گزینهٔ «۲»

*(کوثر شاه‌حسینی، **انقلاب اسلامی ایران، نقطه عطف بیداری اسلامی**، صفحهٔ ۱۱۷ تا ۱۱۹)*

- جنبش عدالتخانه از آن جهت که ساختار سیاسی جامعه را تغییر می‌داد، یک انقلاب اجتماعی بود.

- تدوین رساله‌های جهادیه، نمونهٔ تاریخی مقاومت منفی است.

- انقلاب اسلامی آخرین انقلاب قرن بیستم است.

۶۹- گزینهٔ «۲»

*(کوثر شاه‌حسینی، **انقلاب اسلامی ایران، نقطهٔ عطف بیداری اسلامی**، صفحهٔ ۱۱۷ و ۱۱۸)*

الف) جنبش عدالتخانه فقط به دنبال اصلاح کار یا رفتار خاصی از پادشاه نبود بلکه اصلاح شیوهٔ زمامداری او را هدف قرار داده بود. این جنبش ـ با توجه به شرایط داخلی و خارجی ـ در پی تأسیس مجلسی بود که قوانین عادلانهٔ الهی را تدوین کند و شاه را ملزم سازد که در چارچوب این قوانین عمل کند.

ب) حاکمیت منورالفکران در ایران به استبداد استعماری رضاخان ختم شد.

ج) رهبران دینی پس از شکست در مشروطه، از موضع فعالیت رقابت‌آمیز به موضع مقاومت منفی بازگشتند. این موضع در مرجعیت شیعه تا شروع انقلاب اسلامی ادامه یافت.

۷۰- گزینهٔ «۳»

*(آزاره میرزائی، **انقلاب اسلامی ایران، نقطهٔ عطف بیداری اسلامی**، صفحهٔ ۱۲۰)*

موارد «الف» و«پ»؛ از ویژگی‌های انقلاب‌های آزادی‌بخش است.

مورد «ب» نادرست است؛ چون انقلاب‌های آزادی‌بخش اغلب در مقابل بلوک غرب شکل می‌گرفتند.

مورد «ت» نادرست است؛ چون این جهت‌گیری‌ها مربوط به انقلاب اسلامی ایران بود.

forum.konkur.in

www.konkur.in

فلسفه

۷۱- گزینهٔ «۳» *(فیروز نژادنجف، **چیستی انسان (۲)**، صفحهٔ ۸۰)*

رد سایر گزینه‌ها:

گزینهٔ «۱»: او با بهره‌مندی از الهامات و اشرافات معنوی خود بسیاری از حقایق را از طریق شهود درونی به‌دست می‌آورد.

گزینهٔ «۲»: به‌جز خداوند، هر چیزی که هست، چون کامل نیست، وجود خود را از خداوند می‌گیرد.

گزینهٔ «۴»: نفس انسان همان جنبهٔ نورانی انسان است اما با کسب نورانیت بیشتر، می‌تواند حقایق هستی را بهتر رؤیت کند.

۷۲- گزینهٔ «۳» *(محمد رضایی‌بقا، **چیستی انسان (۲)**، صفحهٔ ۷۸)*

فیلسوفان اسلامی یا خود عارف بودند یا عارفانی را می‌شناختند که با قدم سلوک و پاکی نفس، به مرحله‌ای رسیده بودند که مراتب برتر و مجرد هستی را شهود می‌کردند و می‌دانستند که چنین شهودی در توان بدن مادی انسان نیست. (پس وجود نفس مجرد برای انسان را معتقد بودند.)

۷۳- گزینهٔ «۲» *(محمد رضایی‌بقا، **انسان، موجود اخلاق‌گرا**، صفحهٔ ۹۰ و ۹۱)*

ابن‌سینا و دیگر فلاسفهٔ مسلمان، دیدگاهی نزدیک به افلاطون و ارسطو دارند. آنان عقل را منبع شناخت فضیلت‌ها و رذیلت‌ها می‌دانند و این عقل را از آن جهت که رفتار خوب و بد انسان را تشخیص می‌دهد، عقل عملی می‌نامند.

۷۴- گزینهٔ «۲» *(محمد آقاصالح، **چیستی انسان (۲)**، صفحهٔ ۷۹ تا ۸۱)*

ابن‌سینا بدن (بعد جسمانی) را محل اعطای روح، سهروردی آن را جنبهٔ ظلمانی و مغرب انسان و ملاصدرا آن را مبدأ پیدایش روح می‌داند. بنابراین هر سه در این مورد نظرات متفاوتی دارند.

تشریح گزینه‌های دیگر:

گزینهٔ «۱»: مشترک میان ابن‌سینا و سهروردی است.

گزینه «۳»: از نظر همهٔ فلاسفهٔ مسلمان، جنس روح، مجرد و غیر مادی است.

گزینهٔ «۴»: ملاصدرا به ظرفیت بی‌نهایت روح اعتقاد دارد اما سهروردی و ابن‌سینا مشترکاً جایگاهی خاص برای روح قائل هستند نه ظرفیت بی‌نهایت.

۷۵- گزینهٔ «۲» *(محمد رضایی‌بقا، **چیستی انسان (۲)**، صفحهٔ ۸۱)*

از دیدگاه ملاصدرا، روح چیزی ضمیمه شده به بدن نیست، بلکه نتیجهٔ رشد و تکامل خود جسم و بدن است. از نظر ملاصدرا، روح و بدن دو چیز مجزّا نیستند که کنار هم قرار گرفته باشند، بلکه این‌ها وحدتی دارند به گونه‌ای که یکی (روح) باطن دیگری (بدن) است.

۷۶- گزینهٔ «۴» *(محمد آقاصالح، **انسان، موجود اخلاق‌گرا**، صفحهٔ ۸۵ و ۸۶)*

پرسش اصلی در فلسفهٔ اخلاق این است که وجه‌تمایز افعال طبیعی و اخلاقی چیست؟

تشریح گزینه‌های دیگر:

گزینه‌های «۱»، «۲» و «۳»: همگی در علم اخلاق مطرح می‌شوند نه در فلسفهٔ اخلاق.

۷۷- گزینهٔ «۲» *(موسی سپاهی، **انسان، موجود اخلاق‌گرا**، صفحهٔ ۸۷)*

ارسطو، شاگرد افلاطون است و معتقد است که اگر عقل بر قوای دیگر حاکم شود، انسان به اعتدال در قوا می‌رسد و همین اعتدال، عامل سعادت و نیک‌بختی انسان است.

forum.konkur.in

www.konkur.in

۷۸- گزینهٔ «۱» *(محمد آقاصالح، **انسان، موجود اخلاق‌گرا**، صفحهٔ ۸۸ و ۸۹)*

از نظر کانت اگر کاری صرفاً برای اطاعت از وجدان باشد (وابسته به نیت نه تأثیر) فعل اخلاقی است.

تشریح گزینه‌های دیگر:

گزینهٔ «۲»: نتیجهٔ مشترک کانت و فیلسوفان طبیعت‌گرا، عمدی و کلی بودن قواعد اخلاقی است.

گزینهٔ «۳»: اگر انسان در کاری هدفش منفعت شخصی نباشد اما باعث منفعت شخصی هم شود می‌تواند اخلاقی باشد.

گزینهٔ «۴»: ماتریالیست‌ها ریشه‌های فعل اخلاقی را در رفتار طبیعی انسان جست‌وجو می‌کنند.

۷۹- گزینهٔ «۲» *(فیروز نژادنجف، **انسان، موجود اخلاق‌گرا**، صفحهٔ ۸۶)*

رد سایر گزینه‌ها:

گزینهٔ «۱»: فضیلت شرط سعادت است.

گزینهٔ «۳»: سعادتمندی نتیجهٔ فعل اخلاقی است.

گزینهٔ «۴»: سعادت همان خیر اعلا است، هدف رسیدن به آن نیست.

۸۰- گزینهٔ «۴» *(فیروز نژادنجف، **انسان، موجود اخلاق‌گرا**، صفحهٔ ۸۸)*

هر کاری که انسان آن را صرفاً برای اطاعت از وجدان خود انجام دهد و هیچ‌گونه هدف و منفعت شخصی در آن نداشته باشد، خیر اخلاقی شمرده می‌شود. مثلاً اگر انسان عدل را نه به خاطر تشویق و تمجید دیگران و نه حتی برای رسیدن به سعادت، بلکه فقط بدان جهت که وجدان بدان دعوت می‌کند، انجام دهد فضیلت شمرده می‌شود. او می‌گوید: «بر طبق قاعده‌ای عمل کنید که بتوانید اراده کنید که قاعده مزبور، قانون کلی و عمومی شود.» مقصود کانت این است که عمل هر انسانی باید به گونه‌ای باشد که اگر دیگران هم همان کار را در مورد وی انجام دادند، او آن کار را بپسندد و عاملین آن را تحسین کند.

فلسفه «آشنا»

۸۱- گزینهٔ «۳» *(کتاب جامع، **چیستی انسان (۲)**، صفحهٔ ۷۹ کتاب درسی)*

دقت شود این که بگوییم پیدایش کامل اندام‌های بدنی باعث اهدا روح به انسان است، سخن نادرستی است. بلکه این تکامل اندام تنها زمینه‌ساز اهدای روح است و علت اصلی پیدایش روح در انسان همان خداوند است.

۸۲- گزینهٔ «۴» *(کتاب جامع، **چیستی انسان (۲)**، صفحهٔ ۸۰ کتاب درسی)*

سهروردی با بهره‌مندی از الهامات و اشرافات معنوی خود بسیاری از حقایق را از طریق شهود درونی به دست می‌آورد و آن‌ها را به زبان فلسفه و استدلال بیان می‌کرد.

۸۳- گزینهٔ «۳» *(کتاب جامع، **چیستی انسان (۲)**، صفحهٔ ۷۸ کتاب درسی)*

فیلسوفان مسلمان، انسان را موجودی صرفاً بدنی و مادی نمی‌دانند، از این‌رو با بیت مذکور از مولوی هم نظر هستند.

۸۴- گزینهٔ «۳» *(کتاب جامع، **چیستی انسان (۲)**، صفحهٔ ۸۱ کتاب درسی)*

انسان اختیار دارد مسیرهای دیگری غیر از تکامل را برگزیند، بنابراین در ابتدای زندگی هر انسانی معلوم نیست وی چه هویتی خواهد داشت.

۸۵- گزینهٔ «۴» *(کتاب جامع، **چیستی انسان (۲)**، صفحهٔ ۸۰ کتاب درسی)*

انسان موجودی دو بعدی است: روح انسان از مشرق عالم، اما جسم و بدن او به مغرب و تاریکی تعلق دارد.

forum.konkur.in

www.konkur.in

۸۶- گزینهٔ «۴» *(کتاب جامع، **انسان، موجود اخلاق‌گرا**، صفحهٔ ۸۷ کتاب درسی)*

به‌ترتیب حالت‌های افراط قوهٔ عقل، حد وسط قوهٔ شهوت، تفریط قوهٔ غضب و افراط آن می‌شود؛ جربزه، خویشتن‌داری، ترس و تهور.

۸۷- گزینهٔ «۴» *(کتاب جامع، **انسان، موجود اخلاق‌گرا**، صفحهٔ ۸۹ کتاب درسی)*

در نظر ماتریالیست‌ها و طبیعت‌گراها، انسان هر کاری را برای منافع طبیعی خود انجام می‌دهد؛ اما انسان‌ها وقتی وارد زیست اجتماعی شده‌اند، برای اینکه بتوانند با هم زندگی کنند ناچار به رعایت منافع و مصالح دیگران در یاری رساندن به دیگران می‌باشند.

۸۸- گزینهٔ «۲» *(کتاب جامع، **انسان، موجود اخلاق‌گرا**، صفحهٔ ۹۱ کتاب درسی)*

انسان به دلیل مختار بودن و تمایلات قوی و شدید ممکن است برای رسیدن به تمایلات فرمان خدا را سرپیچی نماید و حتی شناخت و تمایل ذاتی به فضائل نمی‌تواند موجب ترک رذایل اخلاقی شود.

۸۹- گزینهٔ «۳» *(کتاب جامع، **انسان، موجود اخلاق‌گرا**، صفحهٔ ۸۵ کتاب درسی)*

موارد «۱، ۲ و ۴» را انسان برای رفع نیازهای خود انجام می‌دهد. پس طبیعی هستند ولی گزینهٔ «۳» جزء کارهایی است که مورد ستایش یا تحسین قرار می‌گیرد جزء فعل اخلاقی محسوب می‌شود.

۹۰- گزینهٔ «۲» *(کتاب جامع، **انسان، موجود اخلاق‌گرا**، صفحهٔ ۸۳ کتاب درسی)*

«انسان با مفهوم اخلاق» آشناست و می‌تواند خوب و بد اخلاقی را درک کند. همین مسئله را می‌توان یکی از وجوه تمایز انسان از سایر موجودات دانست. انسان موجودی است اخلاقی که خوبی و بدی را درک می‌کند و کارهایی براساس این درک انجام می‌دهد. در تعریف انسان به موجود اخلاقی صرفاً توانایی ادراک خوب و بد در نظر گرفته می‌شود و سایر عوامل از قبیل منشأ پیدایش اخلاق (رد گزینهٔ «۳») یا گرایش ذاتی انسان به خوبی و عدم گرایشش به بدی (رد گزینهٔ «۴») در نظر گرفته نمی‌شود. اینها مسائلی هستند که در فلسفهٔ اخلاق بحث می‌شوند. هم‌چنین باید توجه داشت که بعضی از افعال انسان بر پایهٔ حسن و قبح است (رد گزینهٔ «۱»)

روان‌شناسی

۹۱- گزینهٔ «۳» *(ریحانه خرابخشی، **انگیزه و نگرش**، صفحهٔ ۱۷۲)*

الف) نگرش‌های دوران کودکی هماهنگ با نگرش‌های خانواده است.

ب) نگرش‌ها پس از شکل‌گیری تابع اصل هماهنگی شناختی هستند.

پ) هر نگرش دارای یک عنصر شناختی، یک عنصر احساسی و یک عنصر آمادگی برای عمل است.

۹۲- گزینهٔ «۳» *(ریحانه خرابخشی، **انگیزه و نگرش**، صفحهٔ ۱۷۶ تا ۱۷۹)*

اگر بین کار خود و پیامدهای آن رابطه‌ای نبینیم، دست از کار می‌کشیم.

۹۳- گزینهٔ «۴» *(فاطمه صفری، **انگیزه و نگرش**، صفحهٔ ۱۶۳ تا ۱۶۵)*

درماندگی آموخته شده و ناهماهنگی شناختی به‌صورت منفی و هدفمندی به‌صورت مثبت عمل می‌کند. اسناد می‌تواند هم به‌صورت منفی و هم به‌صورت مثبت در رفتار ما مؤثر باشد. علاقه به والیبال برای کسب موفقیت و شهرت اشاره به انگیزهٔ بیرونی دارد؛ زیرا عامل خارجی فرد را به انجام دادن کاری خاص بر می‌انگیزد.

۹۴- گزینهٔ «۳» *(فاطمه صفری، **انگیزه و نگرش**، صفحه‌های ۱۶۰، ۱۶۲ و ۱۶۵)*

ـ به مجموعه عوامل فرازیستی که باعث به حرکت درآوردن رفتار و شناخت ما می‌شود، نگرش می‌گویند.

ـ بزرگسالان برخلاف کودکان و حیوانات، علت رفتار خود را فراتر از نیازهای زیستی می‌دانند.

ـ نظام باورهای همهٔ افراد به وسیلهٔ ارکانی همچون خانواده، مدرسه، اجتماع و در نهایت به‌وسیلهٔ خود فرد ساخته می‌شود.

forum.konkur.in

www.konkur.in

۹۵- گزینهٔ «۳» *(آیدا علی‌بخشی، **انگیزه و نگرش**، صفحهٔ ۱۶۹ تا ۱۷۰)*

فرد برای این‌که دچار ناهماهنگی شناختی نشود، به رفتارها و توجیهاتی روی می‌آورد تا بین رفتار و شناخت ناهماهنگی حاصل شود؛ زیرا ناهماهنگی، ناخوشایند و تنش زاست. ممکن است بگوید سیگار کشیدن، آن هم فقط سه‌بار در روز، چندان ضرری برای سلامتی ندارد. (بی اهمیت جلوه دادن سیگار کشیدن). و یا بگوید من هر صبح ورزش می‌کنم، رژیم غذایی مناسب دارم و در کل به سلامتی خود اهمیت می‌دهم. (تأیید این‌که به سلامتی‌ام اهمیت می‌دهم). و یا ممکن است نگرش خود را تغییر دهد و بگوید من به‌طور کامل به سلامتی خود اهمیت نمی‌دهم و صرفاً به بعضی موارد توجه می‌کنم.

۹۶- گزینهٔ «۲» *(آیدا علی‌بخشی، **انگیزه و نگرش**، صفحهٔ ۱۷۴)*

نمی‌دانم که چرا هر چه می‌خوانم، چیزی یاد نمی‌گیرم ← (اشاره به توانایی شخصی دارد)

← عامل درونی معلم به من نمرهٔ بد داده است ← تأثیر فرد دیگر ← عامل بیرونی

۹۷- گزینهٔ «۴» *(آیدا علی‌بخشی، **انگیزه و نگرش**، صفحهٔ ۱۶۸ و ۱۶۹)*

انتخاب هدف، علاوه بر ایجاد توانمندی، باعث انسجام در رفتار می‌شود. همچنین، امید به موفقیت را به همراه می‌آورد.

هدف معین، فرد را از بیراهه رفتن و اتلاف منابع انرژی خود مصون می‌دارد.

۹۸- گزینهٔ «۴» *(امیرمهدی افشار، **روان‌شناسی سلامت**، صفحهٔ ۱۸۹)*

روان‌شناسی سلامت به بررسی تأثیر رویدادهای زندگی بر سلامت جسمانی می‌پردازد.

۹۹- گزینهٔ «۲» *(امیرمهدی افشار، **روان‌شناسی سلامت**، صفحهٔ ۱۹۱)*

در موقعیت اول، فرد به دلیل ابتلا به بیماری جسمانی، دچار زودرنجی شده است، یعنی بیماری روانی پیامد بیماری جسمانی می‌باشد. در موقعیت دوم، افسردگی فرد باعث چاقی شده است، یعنی یک بیماری روانی عامل ایجاد بیماری جسمانی شده است.

۱۰۰- گزینهٔ «۳» *(امیرمهدی افشار، **روان‌شناسی سلامت**، صفحهٔ ۱۹۱)*

برای پاسخ دادن به این سؤال، ابتدا باید عبارت «افسردگی فرد مبتلا به بیماری ام اس» را تجزیه کنیم. این عبارت به معنی ایجاد افسردگی در فرد مبتلا به بیماری ام اس است. یعنی نقش متغیر روان‌شناختی در این مورد پیامد بیماری جسمانی است.

سایت کنکور

forum.konkur.in